CarGeek.Live

بسم الله الرحمن الرحیم

اَللّٰهُمَّ صَلِّ عَلىٰ مُحَمَّدٍ وَ آلِ مُحَمَّدٍ وَ عَجِّلْ فَرَجَهُمْ

کتاب همراه هنرجو

رشتهٔ الکترونیک

گروه برق و رایانه

شاخهٔ فنی و حرفه‌ای

پایه‌های دهم، یازدهم و دوازدهم

دورهٔ دوم متوسطه

CarGeek.Live

CarGeek.Live

وزارت آموزش و پرورش
سازمان پژوهش و برنامه‌ریزی آموزشی

نام کتاب: کتاب همراه هنرجو (رشتهٔ الکترونیک) ـ ۲۱۰۲۷۷

پدیدآورنده: سازمان پژوهش و برنامه‌ریزی آموزشی

مدیریت برنامه‌ریزی درسی و تألیف: دفتر تألیف کتاب‌های درسی فنی و حرفه‌ای و کاردانش

شناسه افزوده برنامه‌ریزی و تألیف: سید محمود صموتی، رسول ملک‌محمد، شهرام نصیری سوادکوهی، محمود شبانی، مهین ظریفیان جولایی، سهیلا ذوالفقاری، فرشته داودی لعل‌آبادی، احمد توکلی و مونا گودرزی (اعضای شورای برنامه‌ریزی)

مرتضی کرمی، هادی بیدختی، اکبر نورمحمدی، محمد مرسلی، مجید مکرم نجف‌آباد، محمد خیجی، عبدالرضا گنجه‌خور دزفولی، زانکو طهماسبی، احمد توکلی، سید علی صموتی، سارا ساویی، جلال فرجی، سعیده توتونچیان، سید محمود صموتی، شهرام نصیری سوادکوهی، محمود شبانی و مهین ظریفیان جولایی (اعضای گروه تألیف فصل‌های ۲، ۳، ۴ و بخش‌های تخصصی فصل‌های ۱، ۵، ۶) ـ احمدرضا دوراندیش، ابراهیم آزاد ، مهدی اسماعیلی، حسن آقا بابایی، محمد کفاشان و افشار بهمنی (بخش‌های مشترک مربوط به فصل‌های ۱، ۵، ۶)

مدیریت آماده‌سازی هنری: ادارهٔ کلّ نظارت بر نشر و توزیع مواد آموزشی

شناسه افزوده آماده‌سازی: جوادصفری (مدیر هنری) ـ شهرزاد قنبری (صفحه‌آرا) ـ فاطمه رئیسیان فیروزآباد (رسام)

نشانی سازمان: تهران: خیابان ایرانشهر شمالی ـ ساختمان شمارهٔ ۴ آموزش و پرورش (شهیدموسوی)
تلفن: ۹ـ۸۸۸۳۱۱۶۱، دورنگار: ۸۸۳۰۹۲۶۶، کد پستی: ۱۵۸۴۷۴۷۳۵۹
وبگاه: www.chap.sch.ir و www.irtextbook.ir

ناشر: شرکت چاپ و نشر کتاب‌های درسی ایران: تهران ـ کیلومتر ۱۷ جادهٔ مخصوص کرج ـ خیابان ۶۱ (داروپخش) تلفن: ۵ـ۴۴۹۸۵۱۶۱، دورنگار: ۴۴۹۸۵۱۶۰، صندوق پستی: ۱۳۹ـ ۳۷۵۱۵

چاپخانه: شرکت چاپ و نشر کتاب های درسی ایران «سهامی خاص»

سال انتشار و نوبت چاپ: چاپ سوم ۱۳۹۹

کلیه حقوق مادی و معنوی این کتاب متعلق به سازمان پژوهش و برنامه‌ریزی آموزشی وزارت آموزش و پرورش است و هرگونه استفاده از کتاب و اجزای آن به‌صورت چاپی و الکترونیکی و ارائه در پایگاه‌های مجازی، نمایش، اقتباس، تلخیص، تبدیل، ترجمه، عکس‌برداری، نقاشی، تهیه فیلم و تکثیر به هر شکل و نوع، بدون کسب مجوز از این سازمان ممنوع است و متخلفان تحت پیگرد قانونی قرار می‌گیرند.

ISBN 978 – 964 – 05 – 3176 – 1 شابک ۹۷۸-۹۶۴-۰۵-۳۱۷۶-۱

CarGeek.Live

CarGeek.Live

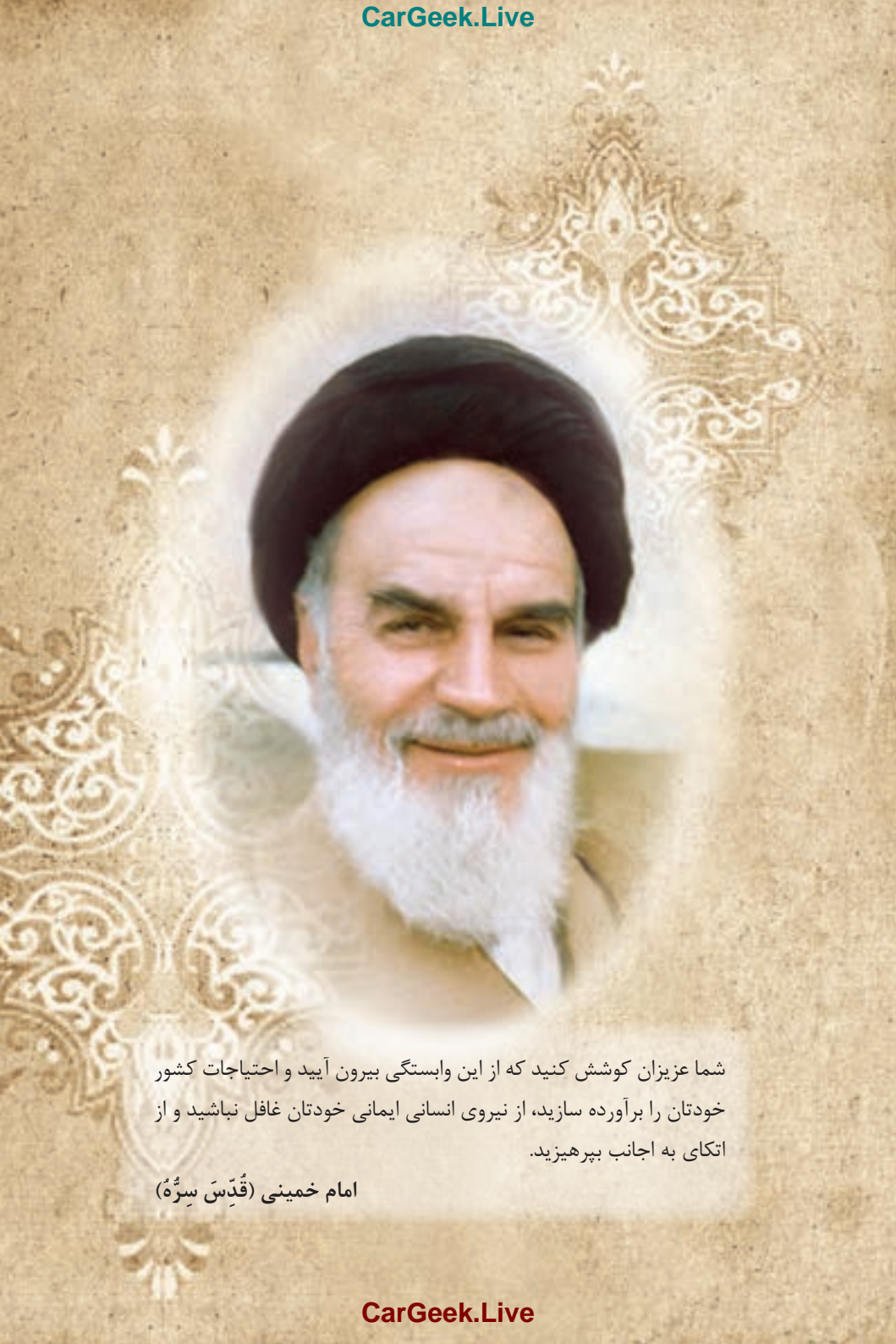

شما عزیزان کوشش کنید که از این وابستگی بیرون آیید و احتیاجات کشور خودتان را برآورده سازید، از نیروی انسانی ایمانی خودتان غافل نباشید و از اتکای به اجانب بپرهیزید.

امام خمینی (قُدِّسَ سِرُّهُ)

CarGeek.Live

CarGeek.Live

فهرست

فصل ۱ : شایستگی‌ها ۱

یادگیری ۱ـ شایستگی‌های پایه ۲

یادگیری ۲ـ شایستگی‌های تخصصی رشته الکترونیک ۳۱

فصل۲ : یادگیری مادام‌العمر فنی‌وحرفه‌ای و فناوری اطلاعات و ارتباطات ۴۳

یادگیری ۱ـ واژه‌نامه ۴۴

یادگیری ۲ـ نرم‌افزارها ۵۸

فصل۳ : دانش فنی، اصول،قواعد،قوانین و مقررات ۸۷

یادگیری ۱ـ مبانی الکتریسیته ۸۸

یادگیری ۲ـ مبانی و مدارهای الکترونیک ۱۰۷

یادگیری ۳ـ دیجیتال و میکروکنترلر ۱۳۰

یادگیری ۴ـ لحیم‌کاری و طراحی مدار چاپی ۱۴۱

یادگیری ۵ـ مدارهای الکتریکی ۱۵۳

فصل۴ : فناوری‌ها، استانداردها و تجهیزات ۱۶۱

یادگیری ۱ـ قطعات ۱۶۲

یادگیری ۲ـ دستگاه‌ها و تجهیزات آزمایشگاهی ۱۷۶

یادگیری ۳ـ تجهیزات کنترلی و حفاظتی ۲۰۴

فصل ۵ : ایمنی، بهداشت و ارگونومی ۲۳۱

فصل ۶ : شایستگی‌های غیرفنی ۲۵۱

یادگیری ۱ـ شایستگی غیرفنی ۱ ..... ۲۵۲

یادگیری ۲ـ شایستگی غیرفنی ۲ ..... ۲۸۳

منابع و مأخذ ۳۰۷

CarGeek.Live

CarGeek.Live

سخنی با هنرجویان عزیز

هنرجوی گرامی؛ کتاب همراه از اجزای بستهٔ آموزشی می‌باشد که در نظام جدید آموزشی طراحی، تألیف و در جهت تقویت اعتماد به‌نفس و ایجاد انگیزه و کاهش حافظه محوری در نظر گرفته شده است. این کتاب شامل بخش‌های:

۱ شایستگی‌های پایه
۲ یادگیری مادام‌العمر حرفه‌ای و فناوری اطلاعات
۳ دانش فنی، اصول، قواعد، قوانین و مقررات
۴ فناوری‌ها، استانداردها و تجهیزات
۵ ایمنی، بهداشت و ارگونومی
۶ شایستگی‌های غیرفنی است.

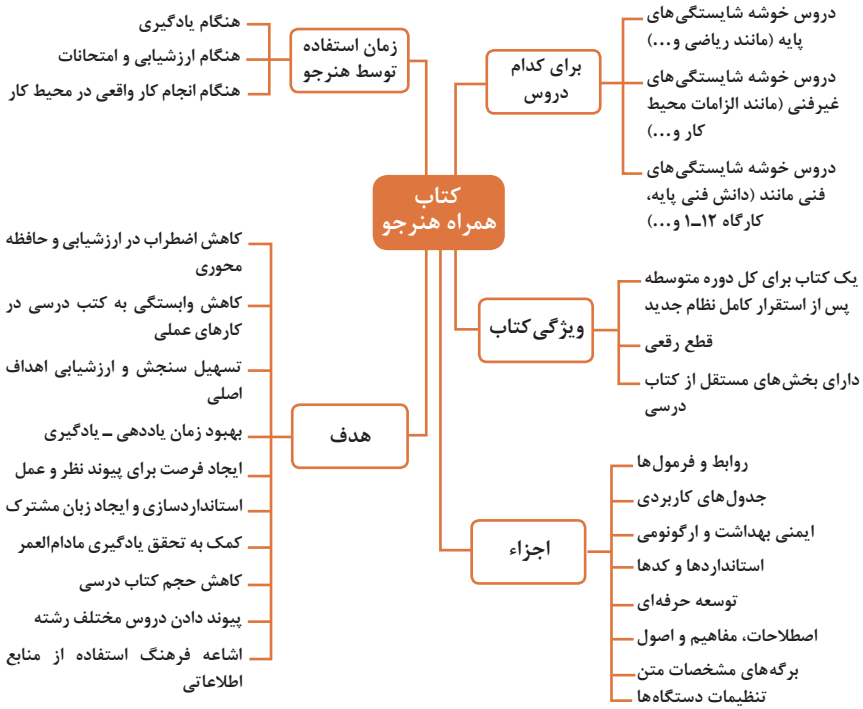

تصویر زیر اطلاعات مناسبی در خصوص این کتاب به شما ارائه می‌دهد:

استفاده از محتوای کتاب همراه هنرجو در هنگام امتحان و ارزشیابی از تمامی دروس شایستگی ضروری است.

سازماندهی محتوای کتاب حاضر به‌صورت یکپارچه برای سه سال هنرستان تدوین شده است. بنابراین تا پایان دوره متوسطه و برای استفاده در محیط کار واقعی، در حفظ و نگهداری آن کوشا باشید.

دفتر تألیف کتاب‌های درسی فنی و حرفه‌ای و کاردانش

CarGeek.Live

CarGeek.Live

دروس شایستگی در رشته‌های فنی و حرفه‌ای

عناوین دروس شایستگی در رشته‌های فنی و حرفه‌ای

- **دروس شایستگی پایه:**
  - ۱ ریاضی ۱و۲و۳
  - ۴ زیست‌شناسی
  - ۵ شیمی
  - ۶ فیزیک
- **دروس شایستگی غیرفنی:**
  - ۱ الزامات محیط کار
  - ۲ کارگاه نوآوری و کارآفرینی
  - ۳ کاربرد فناوری‌های نوین
  - ۴ مدیریت تولید
  - ۵ اخلاق حرفه‌ای
- **دروس شایستگی‌های فنی:**
  - ۱ دانش فنی پایه
  - ۲ دانش فنی تخصصی
  - ۳ شش کارگاه تخصصی ۸ ساعته در پایه‌های ۱۰و۱۱و۱۲
  - ۹ کارآموزی
  - ۱۰ درس مشترک گروه

ساختار دروس فنی و حرفه‌ای

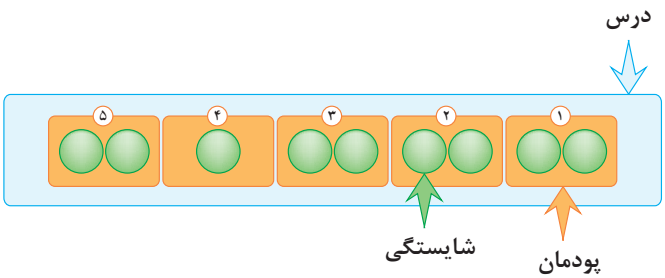

- هر درس شایستگی، شامل ۵ پودمان است که هر پودمان نیز شامل ۱ یا ۲ شایستگی (واحد یادگیری) می‌باشد.
- در دروس کارگاهی هر پودمان معرف یک شغل در محیط کار است.
- ارزشیابی هر پودمان به‌صورت مستقل انجام می‌شود و اگر در پودمانی نمره قبولی کسب نگردد تنها همان پودمان مجدداً ارزشیابی می‌شود.

CarGeek.Live

CarGeek.Live

آموزش و تربیت بر اساس شایستگی

- انجام دادن درست کار در زمان درست با روش درست را شایستگی گویند.
- به توانایی انجام کار بر اساس استاندارد نیز شایستگی گویند.
- شایستگی بایستی بر اساس تفکر، ایمان ، علم، عمل و اخلاق باشد.
- در انجام کارها به صورت شایسته بایستی به خدا، خود، خلق و خلقت همزمان توجه داشت.
- انواع شایستگی عبارتست از: عمومی ، غیرفنی و فنی (پایه و تخصصی)
- هدف آموزش و تربیت کسب شایستگی ها است.
- جهت درک و عمل برای بهبود مستمر موقعیت خود، باید شایستگی‌ها را کسب کرد.
- همواره در هدف‌گذاری، یادگیری و ارزشیابی، تأکید بر کسب شایستگی است.

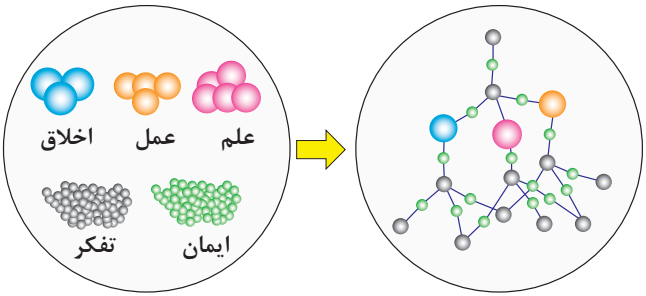

شایستگی ترکیبی از عناصر و اجزا است

اجزا و عناصر به صورت جداگانه شایستگی نیست

CarGeek.Live

CarGeek.Live

CarGeek.Live

CarGeek.Live

فصل ۱

شایستگی‌ها

۱ شایستگی‌های پایه

۲ شایستگی‌های تخصصی رشته الکترونیک

CarGeek.Live

CarGeek.Live

یادگیری ۱ : شایستگی‌های پایه

ریاضی

مجموعه‌ها

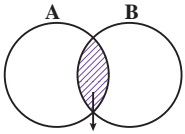

$A \cap B$

اشتراک دو مجموعه

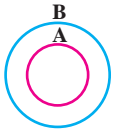

$A \subseteq B, B \not\subset A$

زیر مجموعه

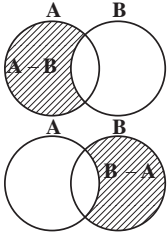

تفاضل دو مجموعه

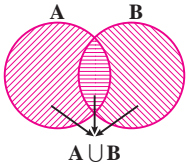

$A \cup B$

اجتماع دو مجموعه

اتحادها

$(x+y)^2=x^2+2xy+y^2$

$(x-y)^2=x^2-2xy+y^2$

$(x+a)(x+b)=x^2+(a+b)x+ab$

$(x+y)^3=x^3+3x^2y+3xy^2+y^3$

$(x-y)^3=x^3-3x^2y+3xy^2-y^3$

$x^2-y^2=(x-y)(x+y)$

$x^3-y^3=(x-y)(x^2+xy+y^2)$

$x^3+y^3=(x+y)(x^2-xy+y^2)$

نمایش مجموعه به صورت بازه

نمایش بازه	نمایش روی محور	نمایش مجموعه
$[a,b]$	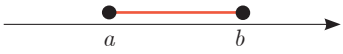	$\{x \in \mathbb{R} \mid a \le x \le b\}$
$(a,b]$	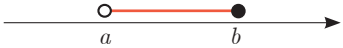	$\{x \in \mathbb{R} \mid a < x \le b\}$
$[a,b)$	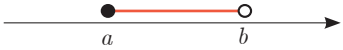	$\{x \in \mathbb{R} \mid a \le x < b\}$
(a,b)	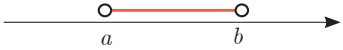	$\{x \in \mathbb{R} \mid a < x < b\}$
$(a,+\infty)$	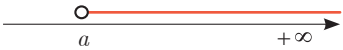	$\{x \in \mathbb{R} \mid a < x\}$
$(-\infty,b]$	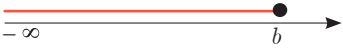	$\{x \in \mathbb{R} \mid x \le b\}$

CarGeek.Live

CarGeek.Live

مربع 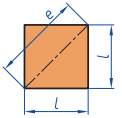	L طول ضلع e قطر A مساحت	$A=L^{۲}$ $e=\sqrt{۲}.L$
لوزی 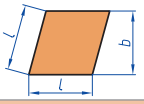	b ارتفاع L طول ضلع A مساحت	$A=L.b$
مستطیل 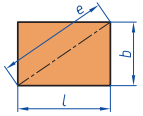	e قطر b عرض L طول A مساحت	$e=\sqrt{L^{۲}+b^{۲}}$ $A=L.b$
متوازی الاضلاع 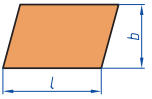	l طول b عرض A مساحت	$A=L.b$
ذوزنقه 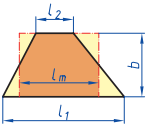	A مساحت $L_{۱}$ طول قاعده بزرگ $L_{۲}$ طول قاعده کوچک L_m طول متوسط b عرض	$L_m=\frac{L_{۱}+L_{۲}}{۲}$ $A=l_m.b$ $A=\frac{L_{۱}+L_{۲}}{۲}.b$
مثلث 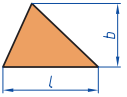	A مساحت L طول قاعده b ارتفاع	$A=\frac{L.b}{۲}$
حلقه دایره‌ای 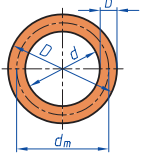	A مساحت D قطر خارجی d قطر داخلی d_m قطر متوسط b عرض	$d_m=\frac{D+d}{۲}$ $A=\pi.d_m.b$ $A=\frac{\pi}{۴}(D^{۲}-d^{۲})$
بیضی 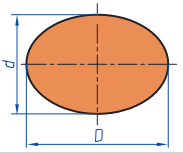	A مساحت D قطر بزرگ d قطر کوچک U محیط	$U=\frac{\pi}{۲}.(D+d)$ $A=\frac{\pi.D.d}{۴}$

CarGeek.Live

CarGeek.Live

مکعب 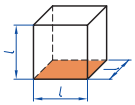	A_O مساحت L طول ضلع V حجم	$A_O=۶L^۲$ $V=L^۳$
مکعب مستطیل 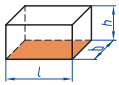	b عرض h ارتفاع A_O مساحت L طول قاعده V حجم	$V=L.b.h$ $A_O=۲.(L.b + L.h + b.h)$
استوانه 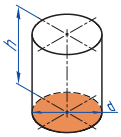	A_m مساحت جانبی h ارتفاع V حجم A_O مساحت	$A_u=\pi.d.h$ $V=\frac{\pi.d^۲}{۲}.h$ $A_\circ=\pi.d.h+۲\frac{\pi.d^۲}{۴}$
هرم منتظم 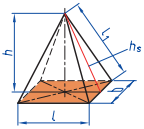	h ارتفاع h_s ارتفاع وجه b عرض قاعده $L_۱$ طول یال L طول قاعده V حجم	$V=\frac{L.b.h}{۳}$ $L_۱=\sqrt{h_s^۲+\frac{b^۲}{۴}}$ $h_s=\sqrt{h^۲+\frac{L^۲}{۴}}$
مخروط 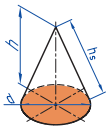	V حجم d قطر h ارتفاع h_s طول یال A_M مساحت جانبی	$h_s=\sqrt{\frac{d^۲}{۴}+h^۲}$ $A_M=\frac{\pi.d.h_s}{۲}$ $V=\frac{\pi.d^۲}{۴}.\frac{h}{۳}$
کره 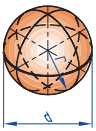	A_O مساحت V حجم d قطر کره	$A_\circ=\pi.d^۲$ $V=\frac{\pi.d^۳}{۶}$

CarGeek.Live

CarGeek.Live

نسبت و تناسب

۱ در حالت کلی، دو نسبت a به b و c به d مساوی‌اند، هرگاه برای یک عدد مانند k داشته باشیم:

$\frac{a}{b}=\frac{c}{d}=k$ یا $a=kb$ و $c=kd$

۲ اگر a و b مقادیر متناظر دو کمیت باشند که با هم رابطه معکوس دارند، مقدار $k=a\times b$ ثابت است و اگر c و d دو مقدار متناظر دیگر از همین کمیت باشند، داریم:

$k=a\times b=c\times d$ یا $c=\frac{k}{d}$ و $a=\frac{k}{b}$

۳ خواص عملیات

در عبارت‌های زیر، فرض بر آن است که مخرج‌ها مخالف صفر هستند.

$\frac{a}{b}=\frac{ca}{cb}\ (c\neq 0)$	$c\times\frac{a}{b}=\frac{ca}{b}$	$\frac{a}{b}=a\times\frac{1}{b}$
$\frac{a+b}{c}=\frac{a}{c}+\frac{b}{c}$	$-\frac{a}{b}=\frac{-a}{b}=\frac{a}{-b}$	
$\frac{\frac{a}{b}}{\frac{c}{d}}=\frac{ad}{bc}$	$\frac{a}{b}\times\frac{c}{d}=\frac{ac}{bd}$	

تساوی $\frac{a}{b}=\frac{c}{d}$ معادل است با $a\times d=b\times c$

درصد و کاربردهای آن

۱ **معادله درصد:** رابطهٔ بین مقدار اولیه، درصدی از مقدار اولیه و مقدار نهایی را نشان می‌دهد.

$b=x\times a$

مقدار نهایی ← b ، مقدار اولیه ← a ، x ← درصد به صورت عدد اعشاری / کسری

۲ **درصد تغییر:** برای هر کمیتی مقدار

$$\frac{\text{مقدار نهایی} - \text{مقدار اولیه}}{\text{مقدار اولیه}}\times 100=\frac{\text{میزان تفاوت در مقدار}}{\text{مقدار اولیه}}\times 100=\text{نسبت تغییر}\times 100$$

را درصد تغییر آن کمیت می‌نامند.

درصد تغییر می‌تواند منفی هم باشد که به معنای کاهش است.

CarGeek.Live

CarGeek.Live

معادله درجه دوم

$$ax^2 + bx + c = 0$$

$$\Delta = b^2 - 4ac \begin{cases} \Delta > 0 \Rightarrow x_1, x_2 = \dfrac{-b \pm \sqrt{\Delta}}{2a} \\ \Delta = 0 \Rightarrow x_1, x_2 = \dfrac{-b}{2a} \\ \Delta < 0 \Rightarrow \text{معادله ریشه ندارد} \end{cases}$$

نامعادله درجه دوم

نامساوی‌هایی به‌صورت $ax^2+bx+c \leq 0$ یا $ax^2+bx+c \geq 0$ که در آن a ، b ، c اعداد داده حقیقی هستند $(a \neq 0)$ را نامعادله درجه دوم می‌نامند. مقدارهایی از x که نامعادله را به یک نامساوی درست تبدیل می‌کنند، جواب‌های نامعادله می‌نامند.

توان و ریشه‌یابی

$$a^m \times a^n = a^{m+n}$$

$$\frac{a^m}{a^n} = a^{m-n} \qquad \frac{a^m}{a^n} = \frac{1}{a^{n-m}} \qquad (a \neq 0)$$

$$(a^m)^n = a^{mn}$$

$$(ab)^n = a^n b^n, \qquad \left(\frac{a}{b}\right)^n = \frac{a^n}{b^n} \quad (b \neq 0)$$

$$a^0 = 1 \quad (a \neq 0)$$

$$a^{-n} = \frac{1}{a^n} \quad (a \neq 0)$$

$$a^{1/n} = \sqrt[n]{a}$$

$$a^{m/n} = \sqrt[n]{a^m} = (\sqrt[n]{a})^m$$

$$\sqrt[n]{a^n} = (\sqrt[n]{a})^n = a$$

$$\sqrt[n]{a}\sqrt[n]{b} = \sqrt[n]{ab}$$

$$\sqrt[m]{\sqrt[n]{a}} = \sqrt[mn]{a}$$

$$\frac{\sqrt[n]{a}}{\sqrt[n]{b}} = \sqrt[n]{\frac{a}{b}} \qquad (b \neq 0)$$

مثلثات

۱ **یکی از حالات تشابه دو مثلث، تساوی زاویه‌های آن دو مثلث می‌باشد.**

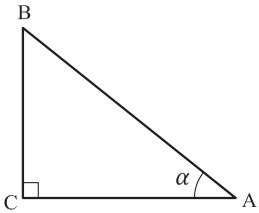

۲ **رابطه فیثاغورس:** در مثلث قائم‌الزاویهٔ ABC داریم:

$$(AB)^2 = (AC)^2 + (BC)^2$$

CarGeek.Live

CarGeek.Live

۳ نسبت‌های مثلثاتی یک زاویه تند:

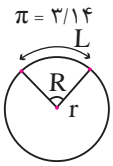

در مثلث قائم‌الزاویه ABC زاویه تند α را در نظر بگیرید. بنا به تعریف داریم:

$$\tan\alpha = \frac{\text{طول ضلع روبه‌روی زاویه } \alpha}{\text{طول ضلع مجاور زاویه } \alpha} = \frac{BC}{AC}$$

$$\sin\alpha = \frac{\text{طول ضلع روبه‌روی زاویه } \alpha}{\text{وتر}} = \frac{BC}{AB}$$

$$\cos\alpha = \frac{\text{طول ضلع مجاور زاویه } \alpha}{\text{وتر}} = \frac{AC}{AB}$$

$$R = \frac{L}{r} \quad \text{(رادیان)}$$

$$\frac{L}{r} = \frac{\pi}{۱۸۰}D \quad \text{(درجه)}$$

$$D = \frac{۱۸۰}{\pi}R \quad \text{(درجه)}$$

۴ روابط بین نسبت‌های مثلثاتی:

الف) $\sin^۲\alpha + \cos^۲\alpha = ۱$

ب) $\tan\alpha = \frac{\sin\alpha}{\cos\alpha}$

$\sin(\pi-\theta) = \sin\theta$	$\cos(\pi-\theta) = -\cos\theta$	$\tan(\pi-\theta) = -\tan\theta$
$\sin(\pi+\theta) = -\sin\theta$	$\cos(\pi+\theta) = -\cos\theta$	$\tan(\pi+\theta) = \tan\theta$
$\sin(-\theta) = -\sin\theta$	$\cos(-\theta) = \cos\theta$	$\tan(-\theta) = -\tan\theta$
$\sin(۲\pi+\theta) = \sin\theta$	$\cos(۲\pi+\theta) = \cos\theta$	$\tan(۲\pi+\theta) = \tan\theta$
$\sin(۲\pi-\theta) = -\sin\theta$	$\cos(۲\pi-\theta) = \cos\theta$	$\tan(۲\pi-\theta) = -\tan\theta$

Angle A in degrees	Angle A in radians	sin A	cos A	tan A	cot A
۰°	۰	۰	۱	۰	∞
۱۵°	$\frac{\pi}{۲}$	$\frac{۱}{۴}(\sqrt{۶}-\sqrt{۲})$	$\frac{۱}{۴}(\sqrt{۶}+\sqrt{۲})$	$۲-\sqrt{۳}$	$۲+\sqrt{۳}$
۳۰°	$\frac{\pi}{۶}$	$\frac{۱}{۲}$	$\frac{۱}{۲}\sqrt{۳}$	$\frac{۱}{۳}\sqrt{۳}$	$\sqrt{۳}$
۴۵°	$\frac{\pi}{۴}$	$\frac{۱}{۲}\sqrt{۲}$	$\frac{۱}{۲}\sqrt{۲}$	۱	۱
۶۰°	$\frac{\pi}{۳}$	$\frac{۱}{۲}\sqrt{۳}$	$\frac{۱}{۲}$	$\sqrt{۳}$	$\frac{۱}{۳}\sqrt{۳}$
۷۵°	$\frac{۵\pi}{۱۲}$	$\frac{۱}{۴}(\sqrt{۶}+\sqrt{۲})$	$\frac{۱}{۴}(\sqrt{۶}-\sqrt{۲})$	$۲+\sqrt{۳}$	$۲-\sqrt{۳}$
۹۰°	$\frac{\pi}{۲}$	۱	۰	$\mp\infty$	۰

CarGeek.Live

CarGeek.Live

Angle A in degrees	Angle A in radians	sin A	cos A	tan A	cot A
۱۰۵°	$\frac{۷\pi}{۱۲}$	$\frac{۱}{۴}(\sqrt{۶}+\sqrt{۲})$	$-\frac{۱}{۴}(\sqrt{۶}-\sqrt{۲})$	$-(۲+\sqrt{۳})$	$-(۲-\sqrt{۳})$
۱۲۰°	$\frac{۲\pi}{۳}$	$\frac{۱}{۲}\sqrt{۳}$	$-\frac{۱}{۲}$	$-\sqrt{۳}$	$-\frac{۱}{۳}\sqrt{۳}$
۱۳۵°	$\frac{۳\pi}{۴}$	$\frac{۱}{۲}\sqrt{۲}$	$-\frac{۱}{۲}\sqrt{۲}$	-۱	-۱
۱۵۰°	$\frac{۵\pi}{۶}$	$\frac{۱}{۲}$	$-\frac{۱}{۲}\sqrt{۳}$	$-\frac{۱}{۳}\sqrt{۳}$	$-\sqrt{۳}$
۱۶۵°	$\frac{۱۱\pi}{۱۲}$	$\frac{۱}{۴}(\sqrt{۶}-\sqrt{۲})$	$-\frac{۱}{۴}(\sqrt{۶}+\sqrt{۲})$	$-(۲-\sqrt{۳})$	$-(۲+\sqrt{۳})$
۱۸۰°	π	۰	-۱	۰	$\mp\infty$

✓ لگاریتم و خواص آن:

اگر a یک عدد حقیقی مثبت مخالف ۱ باشد و اعداد حقیقی b و c به‌گونه‌ای باشند که: $b=a^c$ آنگاه c را لگاریتم b در مبنای a می‌نامند و با $\log_a b$ نشان می‌دهند. به عبارت دیگر داریم:

$$\log_a b = c$$

- فقط اعداد مثبت لگاریتم دارند، یعنی عبارت $\log_a b$ فقط برای $b>۰$ تعریف می‌شود.
- برای $b, c>۰$ داریم:

$$\log(bc) = \log b + \log c$$

- در حالت کلی: برای هر $a, b>۰$ داریم:

$$\log(a+b) \neq \log a + \log b$$

- برای $b, c>۰$ داریم:

$$\log\frac{b}{c} = \log b - \log c$$

- در حالت کلی: برای هر $a, b>۰$ داریم:

$$\log(a-b) \neq \log a - \log b$$

- برای $b>۰$ و هر عدد حقیقی x داریم:

$$\log b^x = x\log b$$

- برای $a, b>۰$ و $a\neq۱$ داریم:

$$\log_a b = \frac{\log b}{\log a}$$

CarGeek.Live

CarGeek.Live

✓ آمار توصیفی:

■ **نمودار پراکنش دو کمیت، مجموعه‌ای از نقاط در صفحه مختصات است که طول و عرض هر نقطه، داده‌های مربوط به اندازه‌گیری‌های متناظر دو کمیت است.**

■ x و y دو کمیت مرتبط هستند. اگر مقادیر این دو کمیت برای برخی از xها در یک بازه، مشخص باشد، پیش‌بینی مقادیر y به ازای xهای مشخص در این بازه به کمک خط برازش را **درون‌یابی** و پیش‌بینی مقادیر y به ازای xهای مشخص در خارج از این بازه را **برون‌یابی** می‌نامند.

■ پس از مرتب کردن مقادیر داده‌ها، عددی را که تعداد داده‌های قبل از آن با تعداد داده‌های بعد از آن برابر است را **میانه** می‌نامند.

■ نمودار جعبه‌ای

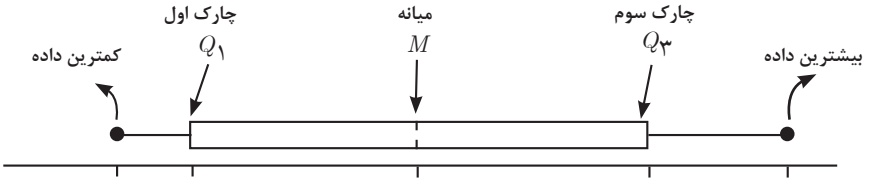

■ نمودارها و منحنی‌ها

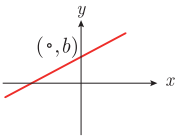

$y = mx + b$

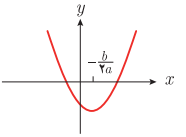

$y = ax^2 + bx + c \quad (a>0)$

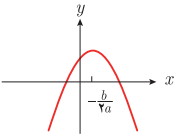

$y = ax^2 + bx + c \quad (a<0)$

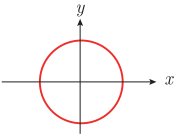

$x^2 + y^2 = a^2$

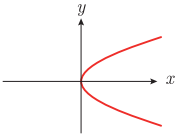

$y^2 = 4px \quad (p>0)$

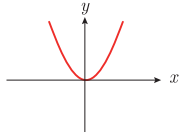

$x^2 = 4py \quad (p>0)$

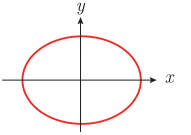

$\frac{x^2}{a^2} + \frac{y^2}{b^2} = 1$

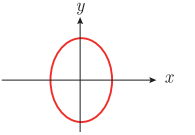

$\frac{y^2}{a^2} + \frac{x^2}{b^2} = 1$

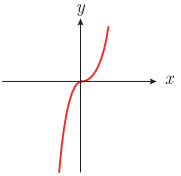

$y = ax^3 \quad (a>0)$

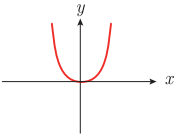

$y = ax^4 \quad (a>0)$

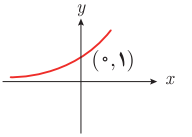

$y = b^x \quad (b>1)$

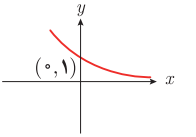

$y = b^{-x} \quad (b>1)$

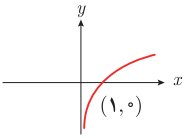

$y = \log_b^x$

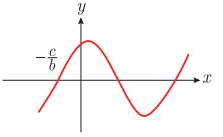

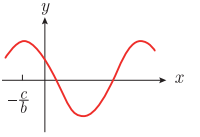

$y = a\sin(bx + c)$

$(a>0\ ,\ c>0)$

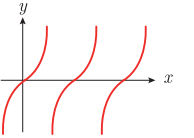

$y = a\cos(bx + c)$

$(a>0\ ,\ c>0)$

$y = a\tan x$

$(a>0)$

CarGeek.Live

CarGeek.Live

حد تابع

اگر $\lim_{x\to a} f(x) = A \quad \lim_{x\to a} g(x) = B \Leftarrow$

$\lim_{x\to a} k = k$ و $\lim_{x\to a}[k.f(x)] = k.\lim_{x\to a} f(x) = k.A$

$$\lim_{x\to a}[f(x) \pm g(x)] = \lim_{x\to a} f(x) \pm \lim_{x\to a} g(x) = A \pm B$$

$$\lim_{x\to a}[f(x).g(x)] = [\lim_{x\to a} f(x)].[\lim_{x\to a} g(x)] = A.B$$

$$\lim_{x\to a} \frac{f(x)}{g(x)} = \frac{\lim_{x\to a} f(x)}{\lim_{x\to a} g(x)} = \frac{A}{B} \quad B \neq 0$$

$p(x)$ چند جمله‌ای باشد $\Rightarrow \quad \lim_{x\to a} p(x) = p(a)$

$$\lim_{x\to a}[f(x)]^k = [\lim_{x\to a} f(x)]^k = A^k$$

پیوستگی و ناپیوستگی تابع‌ها

تابع f و یک نقطهٔ a از دامنهٔ آن را درنظر بگیرید. گوییم تابع f در نقطهٔ a پیوسته است، هرگاه حد f در a موجود باشد و

$$\lim_{x\to a} f(x) = f(a)$$

در غیر این‌صورت گوییم تابع f در نقطهٔ a ناپیوسته است. اگر تابعی در همه نقاط دامنهٔ خود پیوسته باشد، آن را تابعی پیوسته می‌نامند.

CarGeek.Live

CarGeek.Live

✓ مشتق و شیب خط مماس بر نمودار تابع

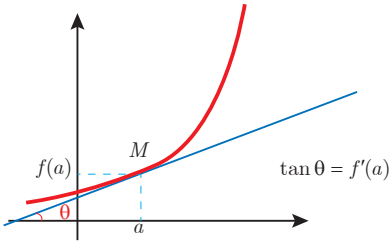

فرض کنید تابع f در نقطهٔ a از دامنهٔ خود مشتق‌پذیر باشد. در این‌صورت، $f'(a)$ نشان‌دهندهٔ شیب خط مماس بر نمودار این تابع در نقطهٔ $M = \begin{bmatrix} a \\ f(a) \end{bmatrix}$ است.

مشتق تابع

$$m_{tan} = \lim_{h \to 0} \frac{f(x_1 + h) - f(x_1)}{h}$$

$$f'(x) = \lim_{h \to 0} \frac{f(x+h) - f(x)}{h}$$

$f(x) = k \qquad f'(x) = 0.$

$f(x) = x^n \qquad f'(x) = nx^{n-1}$

$f(x) = k.g(x) \qquad f'(x) = k.g'(x)$

$f(x) = u(x) \pm v(x) \qquad f'(x) = u'(x) \pm v'(x).$

$f(x) = u(x).v(x) \qquad f'(x) = u(x).v'(x) + v(x).u'(x).$

$f(x) = u(x)/v(x) \qquad f'(x) = \dfrac{v(x).u'(x) - u(x).v'(x)}{[v(x)]^2}.$

$y = f[g(x)] \qquad \dfrac{dy}{dx} = f'[g(x)].g'(x).$

CarGeek.Live

CarGeek.Live

اندازه‌گیری و دستگاه بین‌المللی یکاها

کمیت‌های اصلی و یکای آنها

کمیت	نام یکا	نماد یکا
طول	متر	m
جرم	کیلوگرم	kg
زمان	ثانیه	s
دما	کلوین	K
مقدار ماده	مول	mol
جریان الکتریکی	آمپر	A
شدت روشنایی	کندلا (شمع)	cd

یکای فرعی

کمیت	یکای SI	یکای فرعی
تندی و سرعت	m/s	m/s
شتاب	m/s^2	m/s^2
نیرو	نیوتون (N)	$kg.m/s^2$
فشار	پاسکال (Pa)	kg/ms^2
انرژی	ژول (J)	kgm^2/s^2

مقادیر تقریبی برخی طول‌های اندازه‌گیری‌شده

جسم	طول m	جسم	طول m
فاصله منظومه شمسی تا نزدیک‌ترین کهکشان	$2/8\times10^{21}$	طول زمین فوتبال	9×10^{1}
فاصله منظومه شمسی تا نزدیک‌ترین ستاره	4×10^{16}	طول بدن نوعی مگس	5×10^{-3}
یک سال نوری	9×10^{15}	اندازه ذرات کوچک گردوخاک	1×10^{-4}
شعاع مدار میانگین زمین به دور خورشید	$1/50\times10^{11}$	اندازه یاخته‌های بیشتر موجودات زنده	1×10^{-5}
فاصله میانگین ماه از زمین	$3/84\times10^{8}$	اندازه بیشتر میکروب‌ها	$0/2-2\times10^{-6}$
فاصله میانگین زمین	$6/40\times10^{6}$	قطر اتم هیدروژن	$1/06\times10^{-10}$
فاصله ماهواره‌های مخابراتی از زمین	$3/6\times10^{7}$	قطر هسته اتم هیدروژن (قطر پروتون)	$1/75\times10^{-15}$

CarGeek.Live

CarGeek.Live

مقادیر تقریبی برخی جرم‌های اندازه‌گیری‌شده

جسم	جرم (kg)	جسم	جرم (kg)
عالم قابل مشاهده	1×10^{52}	انسان	7×10^{1}
کهکشان راه شیری	7×10^{41}	قورباغه	1×10^{-1}
خورشید	2×10^{30}	پشه	1×10^{-5}
زمین	6×10^{24}	باکتری	1×10^{-15}
ماه	$7/34\times10^{22}$	اتم هیدروژن	$1/6\times10^{-27}$
کوسه	1×10^{3}	الکترون	$9/11\times10^{-31}$

مقادیر تقریبی برخی از بازه‌های اندازه‌گیری‌شده

بازهٔ زمانی	ثانیه
سن عالم	5×10^{17}
سن زمین	$1/43\times10^{17}$
میانگین عمر یک انسان	2×10^{9}
یک سال	$3/15\times10^{7}$
یک روز	$8/6\times10^{4}$
زمان بین دو ضربان عادی قلب	8×10^{-1}

واحدهای اندازه‌گیری انگلیسی

۱ واحدهای اندازه‌گیری طول

۱ اینچ (in) =۲/۵۴ سانتی‌متر (cm)=۲۵/۴ میلی‌متر(mm)

۱ فوت(ft) =۱۲ اینچ (in)

۱ یارد (yd) =۳ فوت (ft)=۳۶ اینچ (in) ≅ ۹۰ سانتی‌متر (cm)

۱ مایل خشکی (mil) =۵۲۸۰ فوت (ft)=۶۳۳۶۰ اینچ (in) =۱۶۰۹/۳۴۴ متر (m)

۱ مایل دریایی ≅ ۶۰۸۰ فوت ≅ ۱۸۵۳ متر (m)

۱ مایل دریایی ≅ ۱/۱۵ مایل خشکی

CarGeek.Live

CarGeek.Live

برای تبدیل از	به	ضریب تبدیل (با تقریب کمتر از ۰/۰۱)
مایل	کیلومتر	۱/۶۱
اینچ	سانتی‌متر	۲/۵۴
فوت	متر	۰/۳۱
یارد	متر	۰/۹۱
کیلومتر	مایل	۰/۶۲
سانتی‌متر	اینچ	۰/۳۹
متر	فوت	۳/۲۸
متر	یارد	۱/۰۹

۲ واحدهای اندازه‌گیری جرم

۱ اونس (oz) ≅ ۲۸ گرم (g)

۱ گرم (g) = ۰/۰۳۵ اونس (oz)

۱ پوند (lb) = ۱۶ اونس (oz) ≅ ۴۵۰ (g)

۱ کیلوگرم (kg) ≅ ۳۵/۲۷ اونس (oz)

۱ تن (T) ≅ ۲۲۰۰ پوند (lb)

۱ پوند (lb) ≅ ۰/۴۵ کیلوگرم (kg)

۳ واحدهای اندازه‌گیری حجم

۱ قاشق چایخوری (tsp) = ۵ میلی‌لیتر (ml)

۱ قاشق سوپ‌خوری (tbsp) = ۱۵ میلی‌لیتر (ml)

۱ فنجان (c) = ۲۴۰ میلی‌لیتر (ml)

پیشوندهای مورد استفاده در دستگاه SI

ضریب	پیشوند	نماد	ضریب	پیشوند	نماد
10^{24}	یوتا	Y	10^{-24}	یوکتو	y
10^{21}	زِتا	Z	10^{-21}	زِپتو	z
10^{18}	اِگزا	E	10^{-18}	اَتو	a
10^{15}	پِتا	P	10^{-15}	فِمتو	f
10^{12}	تِرا	T	10^{-12}	پیکو	p
10^{9}	گیگا (جیگا)	G	10^{-9}	نانو	n
10^{6}	مِگا	M	10^{-6}	میکرو	μ
10^{3}	کیلو	k	10^{-3}	میلی	m
10^{2}	هِکتو	h	10^{-2}	سانتی	c
10^{1}	دِکا	da	10^{-1}	دِسی	d

CarGeek.Live

CarGeek.Live

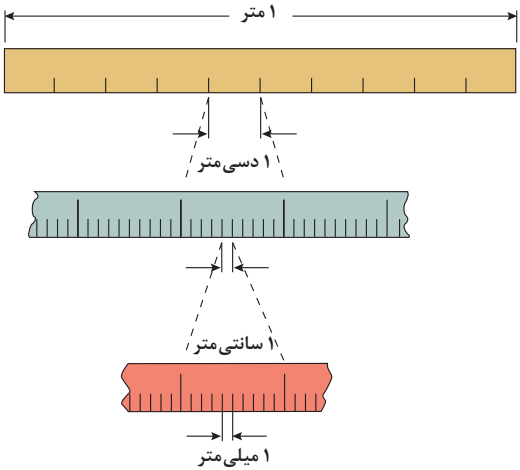

پیشوندهای کوچک‌کننده یکای متر

اهرم‌ها

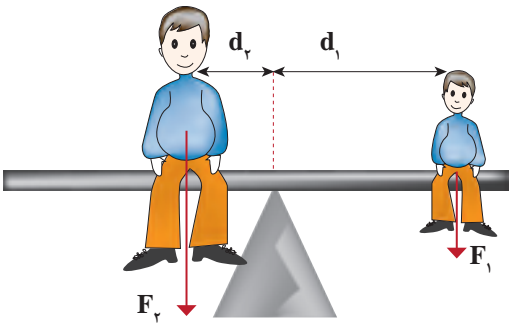

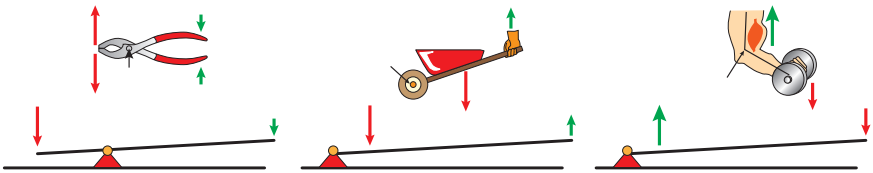

گشتاور نیروی ساعتگرد = گشتاور نیروی پاد ساعتگرد

$$d_2 \times f_2 = d_1 \times f_1$$

مزیت مکانیکی

$$\text{مزیت مکانیکی} = \frac{\text{بازوی محرک}}{\text{بازوی مقاوم}} = \frac{\text{اندازه نیروی مقاوم}}{\text{اندازه نیروی محرک}}$$

CarGeek.Live

CarGeek.Live

فرمول (معادله، رابطه)	کاربرد
$I_1 + I_2 + I_3 = I_{eq}$	جریان مقاومت‌های موازی
$V_1 = V_2 = V_3 = V_{eq}$	ولتاژ مقاومت‌های موازی
$\frac{1}{R_1} + \frac{1}{R_2} + \frac{1}{R_3} = \frac{1}{R_{eq}}$	مقاومت معادل مقاومت‌های موازی
$P = \frac{F}{A}$	فشار و ارتباط آن با نیروی عمودی و سطح تماس
$P_2 - P_1 = +\rho g \Delta h$	اختلاف فشار دو نقطه شاره ساکن
$p = \rho g \Delta h + p_{atm}$	فشار یک نقطه شاره ساکن
$P_2 = P_1 \quad \Rightarrow \quad \frac{F_1}{A_1} = \frac{F_2}{A_2}$	اصل پاسکال
$\rho = \frac{m}{v}$	چگالی
$d = \frac{\rho_2}{\rho_1}$	چگالی نسبی
$F = \frac{9}{5}\theta + 32$	رابطه دما در مقیاس سلسیوس و مقیاس فارنهایت
$T = \theta + 273$	رابطه دما در مقیاس سلسیوس و مقیاس کلوین
$T = (F + 459) \div 1.8$	رابطه دما در مقیاس فارنهایت و مقیاس کلوین
$Q = mC(\theta_2 - \theta_1) = mC\Delta\theta$	مقدار گرمای داده شده به یک جسم
$Q_1 + Q_2 + Q_3 + \ldots = 0$	تعادل گرمایی
$Q = \frac{KAt(T_2 - T_1)}{L} = \frac{KAt\Delta T}{L}$	گرمای منتقل شده از طریق رسانش
$L_2 - L_1 = \alpha L_1 \Delta\theta$ $L_2 = L_1(1 + \alpha\Delta\theta)$	انبساط خطی
$A_2 - A_1 = 2\alpha A_1 \Delta\theta$ $A_2 = A_1(1 + 2\alpha\Delta\theta)$	انبساط سطحی
$V_2 - V_1 = 3\alpha V_1 \Delta\theta$ $V_2 = V_1(1 + 3\alpha\Delta\theta)$	انبساط حجمی

CarGeek.Live

CarGeek.Live

فرمول (معادله، رابطه)	کاربرد
$\Delta t = t_f - t_i$	بازه زمانی
$\Delta x = x_f - x_i$	جابجایی
$\bar{v} = \frac{x_f - x_i}{t_f - t_i} = \frac{\Delta x}{\Delta t}$	سرعت متوسط
$x = vt + x_0$	رابطهٔ مکان زمان حرکت یکنواخت
$\bar{a} = \frac{\Delta v}{\Delta t}$	شتاب متوسط
$a = \bar{a} = \frac{\Delta v}{\Delta t}$	شتاب لحظه‌ای حرکت با شتاب ثابت
$v = v_0 + at$	رابطه سرعت زمان حرکت با شتاب ثابت
$\bar{v} = \frac{v_f + v_i}{2}$	سرعت متوسط در حرکت با شتاب ثابت
$v_f^2 - v_i^2 = 2a(x - x_0)$	رابطه مستقل از زمان در حرکت با شتاب ثابت
$\Delta x = x_f - x_i = \frac{1}{2}at^2 + v_0 t$	رابطه جابه‌جایی در حرکت با شتاب ثابت
$\vec{a} = \frac{\vec{F}}{m}$	قانون دوم نیوتن

فرمول (معادله، رابطه)	کاربرد
$g = \frac{w}{m} \rightarrow w = mg$	نیروی وزن
$f_{s(max)} = \mu_s N$	بیشینه نیروی اصطکاک ایستایی
$f_k = \mu_k N$	نیروی اصطکاک جنبشی
$I = \frac{\Delta q}{\Delta t}$	شدت جریان الکتریکی متوسط
$R = \frac{V}{I}$	قانون اهم
$R = \frac{\rho L}{A}$	مقاومت رساناهای فلزی در دمای ثابت
$U = I^2 Rt$	انرژی الکتریکی مصرفی
$P = \frac{U}{t}$ و $P = I^2 R$ و $P = \frac{V^2}{R}$ و $P = VI$	توان مصرفی
$I_1 = I_2 = I_3 = I_{eq}$	جریان مقاومت‌های متوالی (سری)
$V_1 + V_2 + V_3 = V_{eq}$	ولتاژ مقاومت‌های متوالی (سری)
$R_1 + R_2 + R_3 = R_{eq}$	مقاومت معادل مقاومت‌های متوالی (سری)

CarGeek.Live

CarGeek.Live

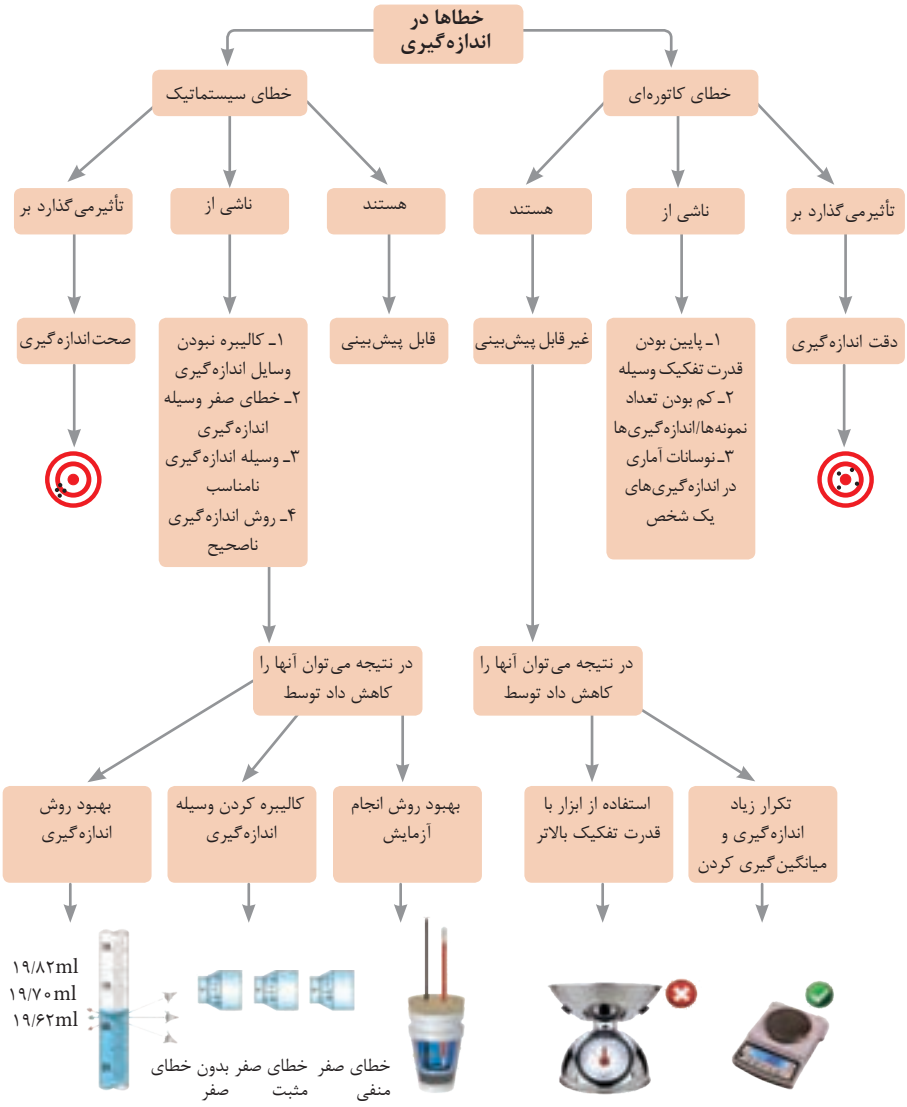

CarGeek.Live

CarGeek.Live

کدهای رنگی مقاومت

رنگ	کد رنگ	درصد خطا
سیاه	۰	-
قهوه‌ای	۱	۱ درصد
قرمز	۲	۲ درصد
نارنجی	۳	۳ درصد
زرد	۴	۴ درصد
سبز	۵	-
آبی	۶	-
بنفش	۷	-
خاکستری	۸	-
سفید	۹	-
طلایی	-	۵ درصد
نقره‌ای	-	۱۰ درصد

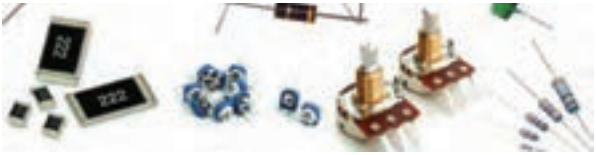

انواع مقاومت ثابت

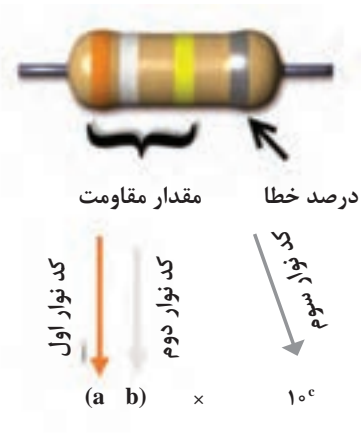

نحوه خواندن مقاومت رنگی

ضریب انبساط طولی برخی اجسام

ماده	ضریب انبساط طولی $\frac{1}{k}$	ماده	ضریب انبساط طولی $\frac{1}{k}$
الماس	$1/2\times10^{-6}$	مس	17×10^{-6}
شیشه پیرکس	$3/2\times10^{-6}$	برنج	19×10^{-6}
شیشه معمولی	$9-12\times10^{-6}$	آلومینیوم	23×10^{-6}
فولاد	$11-13\times10^{-6}$	سرب	29×10^{-6}
بتون	$10-14\times10^{-6}$	یخ (در $0^{\circ}C$)	51×10^{-6}

CarGeek.Live

CarGeek.Live

ضریب انبساط حجمی چند مایع در دمای حدود $20^\circ C$

ماده	ضریب انبساط طولی $\frac{1}{k}$
جیوه	$0/18 \times 10^{-3}$
آب	$0/27 \times 10^{-3}$
گلیسیرین	$0/49 \times 10^{-3}$
روغن زیتون	$0/70 \times 10^{-3}$
پارافین	$0/76 \times 10^{-3}$
بنزین	$1/00 \times 10^{-3}$
اتانول	$1/09 \times 10^{-3}$
استیک اسید	$11/0 \times 10^{-3}$
بنزن	$12/5 \times 10^{-3}$
کلروفرم	$12/7 \times 10^{-3}$
استون	$14/3 \times 10^{-3}$
اتر	$16/0 \times 10^{-3}$
آمونیاک	$24/5 \times 10^{-3}$

گرمای ویژهٔ برخی از مواد *

	ماده	گرمای ویژه J/kg.K
عناصر جامد	سرب	۱۲۸
	تنگستن	۱۳۴
	نقره	۲۳۶
	مس	۳۸۶
	آلومینیوم	۹۰۰
جامدهای دیگر	برنج	۳۸۰
	نوعی فولاد (آلیاژ آهن با ۲٪ کربن)	۴۵۰
	فولاد زنگ‌نزن	۴۹۰
	چوب	۱۳۵۶
	گرانیت	۷۹۰
	بتون	۸۰۰
	شیشه	۸۴۰
	یخ	۲۲۲۰
مایعات	جیوه	۱۴۰
	اتانول	۲۴۳۰
	آب دریا	۳۹۰۰
	آب	۴۱۸۷

* تمام نقاط غیر از یخ در دمای $20^\circ C$

چگالی برخی مواد متداول

ماده	$\rho(kg/m^3)$	ماده	$\rho(kg/m^3)$
یخ	$0/917 \times 10^3$	آب	$1/00 \times 10^3$
آلومینیوم	$2/70 \times 10^3$	گلیسیرین	$1/26 \times 10^3$
آهن	$7/86 \times 10^3$	اتیل الکل	$0/806 \times 10^3$
مس	$8/92 \times 10^3$	بنزن	$0/879 \times 10^3$
نقره	$10/5 \times 10^3$	جیوه	$13/6 \times 10^3$
سرب	$11/3 \times 10^3$	هوا	$1/29$
اورانیوم	$19/1 \times 10^3$	هلیم	$1/79 \times 10^{-1}$
طلا	$19/3 \times 10^3$	اکسیژن	$1/43$
پلاتین	$21/4 \times 10^3$	هیدروژن	$8/99 \times 10^{-2}$

داده‌های این جدول در دمای صفر درجه ($0^\circ C$) سلسیوس و فشار یک اتمسفر اندازه‌گیری و گزارش شده‌اند.

CarGeek.Live

CarGeek.Live

جدول تناوبی عنصرها

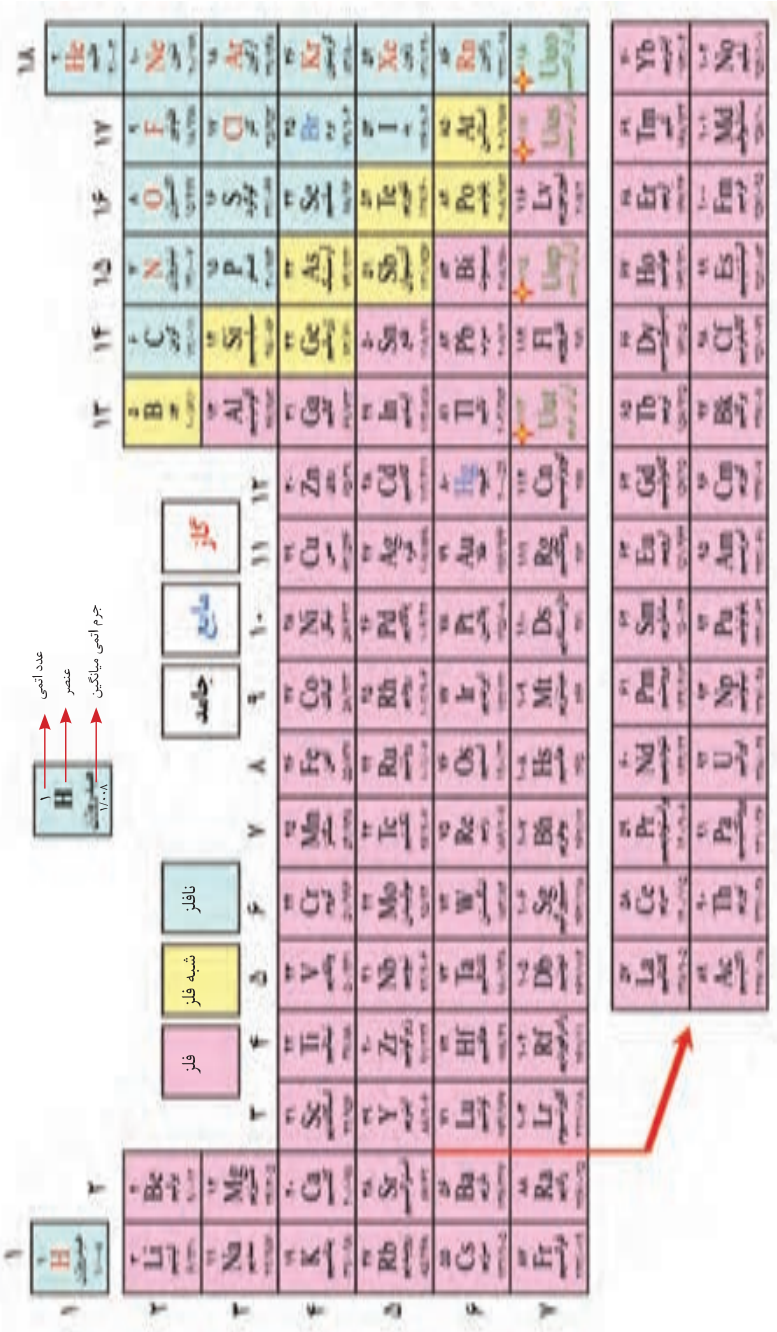

CarGeek.Live

CarGeek.Live

ثابت تفکیک اسیدها (Ka) و بازها (Kb)

توجه: در شرایط یکسان (دما و غلظت) هر چه ثابت تفکیک اسید یا بازی بزرگ‌تر باشد، آن اسید یا باز قوی‌تر است.

نام اسید	فرمول شیمیایی	ثابت تفکیک (K_a)
پرکلریک اسید	$HClO_4$	اسید قوی
سولفوریک اسید	H_2SO_4	اسید قوی
هیدرویدیک اسید	HI	اسید قوی
هیدروکلریک اسید	HCl	اسید قوی
نیتریک اسید	HNO_3	اسید قوی
تری کلرواستیک اسید	CCl_3CO_2H	$۲/۲\times۱۰^{-۱}$
کرومیک اسید	H_2CrO_4	$۱/۸\times۱۰^{-۱}$
یدیک اسید	HIO_3	$۱/۷\times۱۰^{-۱}$
اگزالیک اسید	$C_2H_2O_4$	$۵/۶\times۱۰^{-۱}$
فسفرو اسید	H_3PO_3	۵×۱۰^{-۲}
دی کلرواستیک اسید	$CHCl_2CO_2H$	$۴/۵\times۱۰^{-۲}$
سولفورو اسید	H_2SO_3	$۱/۴\times۱۰^{-۲}$

نام باز	فرمول شیمیایی	ثابت تفکیک (k_b)
پتاسیم هیدروکسید	KOH	باز قوی
سدیم هیدروکسید	$NaOH$	باز قوی
باریم هیدروکسید	$Ba(OH)_2$	باز قوی
کلسیم هیدروکسید	$Ca(OH)_2$	باز قوی
دی متیل آمین	$(CH_3)_2NH$	$۵/۴\times۱۰^{-۴}$
اتیل آمین	$C_2H_5NH_2$	$۴/۵\times۱۰^{-۴}$

نام اسید	فرمول شیمیایی	ثابت تفکیک (K_a)
فسفریک اسید	H_3PO_4	$۶/۹\times۱۰^{-۲}$
کلرو استیک اسید	CH_2ClCO_2H	$۱/۳\times۱۰^{-۳}$
سیتریک اسید	$C_6H_8O_7$	$۷/۴\times۱۰^{-۴}$
هیدروفلوئوریک اسید	HF	$۶/۳\times۱۰^{-۴}$
نیترو اسید	HNO_2	$۵/۶\times۱۰^{-۴}$
بنزوئیک اسید	$C_6H_5CO_2H$	$۶/۲\times۱۰^{-۵}$
استیک اسید	CH_3CO_2H	$۱/۷\times۱۰^{-۵}$
کربنیک اسید	H_2CO_3	$۴/۵\times۱۰^{-۷}$
هیدروسولفوریک اسید	H_2S	$۸/۹\times۱۰^{-۸}$
هیپوکلرو اسید	$HClO$	۴×۱۰^{-۸}
بوریک اسید	H_3BO_3	$۵/۴\times۱۰^{-۱۰}$

نام باز	فرمول شیمیایی	ثابت تفکیک (k_a)
بوتیل آمین	$C_4H_9NH_2$	۴×۱۰^{-۴}
تری متیل آمین	$(CH_3)_3N$	$۶/۳\times۱۰^{-۵}$
آمونیاک	NH_3	$۱/۸\times۱۰^{-۵}$
پیریدین	C_5H_5N	$۱/۷\times۱۰^{-۹}$
آنیلین	$C_6H_5NH_2$	$۷/۴\times۱۰^{-۱۰}$

CarGeek.Live

CarGeek.Live

ماده
جامد، مایع، گاز

آیا با روش‌های فیزیکی به اجزای سازنده جدا می‌شود؟

- بله ← **مخلوط**
- خیر ← **خالص**

خالص

- بله ← **عنصر**
- خیر ← **ترکیب**

آیا از یک نوع اتم ساخته شده است؟

ترکیب

- بله ← **ترکیب مولکولی**
  پیوند کووالانسی بین عناصر سازنده مولکول
- خیر ← **ترکیب یونی**
  پیوند یونی بین عناصر سازنده

عنصر

- **فلز**
  در واکنش‌های شیمیایی تمایل به از دست دادن الکترون دارند (تشکیل کاتیون)
- **شبه فلز**
  در برخی خواص شبیه فلزها و در برخی شبیه نافلزها هستند.
- **نافلز**
  در واکنش‌های شیمیایی تمایل به گرفتن الکترون دارند (تشکیل آنیون)

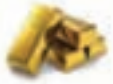
طلا

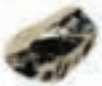
ژرمانیوم

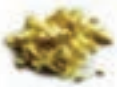
گوگرد

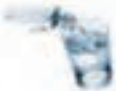
آب

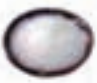
نمک طعام

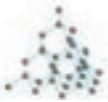

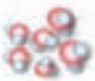

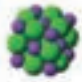

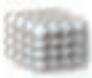

اتم ها

	نافلز	هردو	فلز
نوع اتم در فرمول شیمیایی	نافلز	هردو	فلز
نوع پیوند شیمیایی	پیوند کووالانسی	پیوند یونی	پیوندفلزی
نوع جامد	جامد کووالانسی / جامد مولکولی	جامد یونی	جامد فلزی
ذرّات تشکیل دهندهٔ جامد	اتم‌ها / مولکول‌ها	کاتیون و آنیون	اتم‌ها

CarGeek.Live

CarGeek.Live

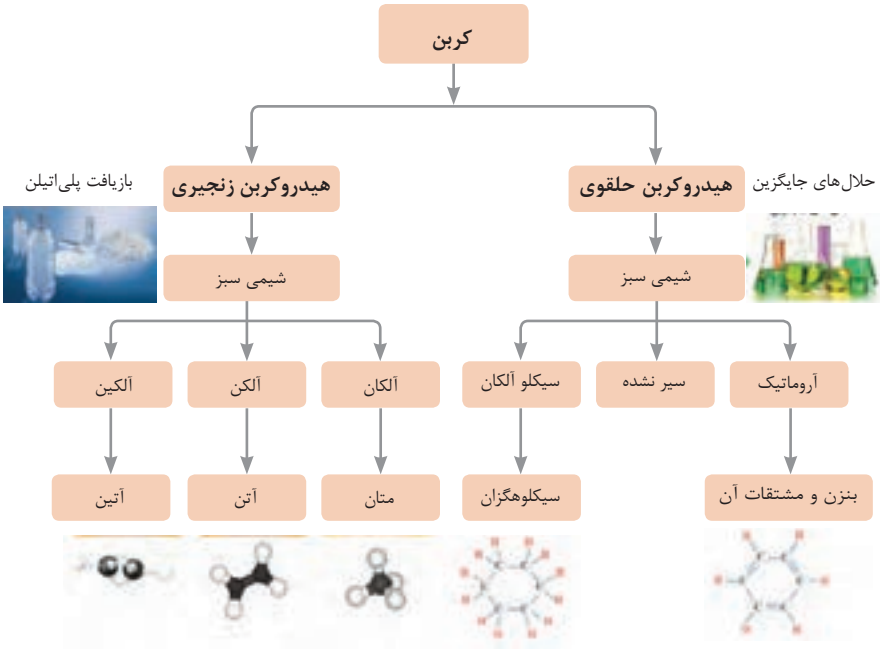

فاز پخش‌شونده	فاز پخش‌کننده	نوع کلوییید	حالت فیزیکی	نام کلوییید	نمونه‌ها
گاز	گاز	-	-	-	-
	مایع	گاز در مایع	مایع	کف	کف صابون
	جامد	گاز در جامد	جامد	کف جامد	سنگ‌پا، یونالیت
مایع	گاز	مایع در گاز	گاز	آیروسول مایع	مه، افشانه‌ها (اسپری‌ها)
	مایع	مایع در مایع	مایع	امولسیون	شیر، کره، مایونز
	جامد	مایع در جامد	جامد	ژل	ژله، ژل موی سر
جامد	گاز	جامد در گاز	گاز	آیروسول جامد	دود، غبار
	مایع	جامد در مایع	مایع	سول	رنگ‌های روغنی، چسب مایع
	جامد	جامد در جامد	جامد	سول جامد	سرامیک، شیشهٔ رنگی، یاقوت، لعل، فیروزه

CarGeek.Live

CarGeek.Live

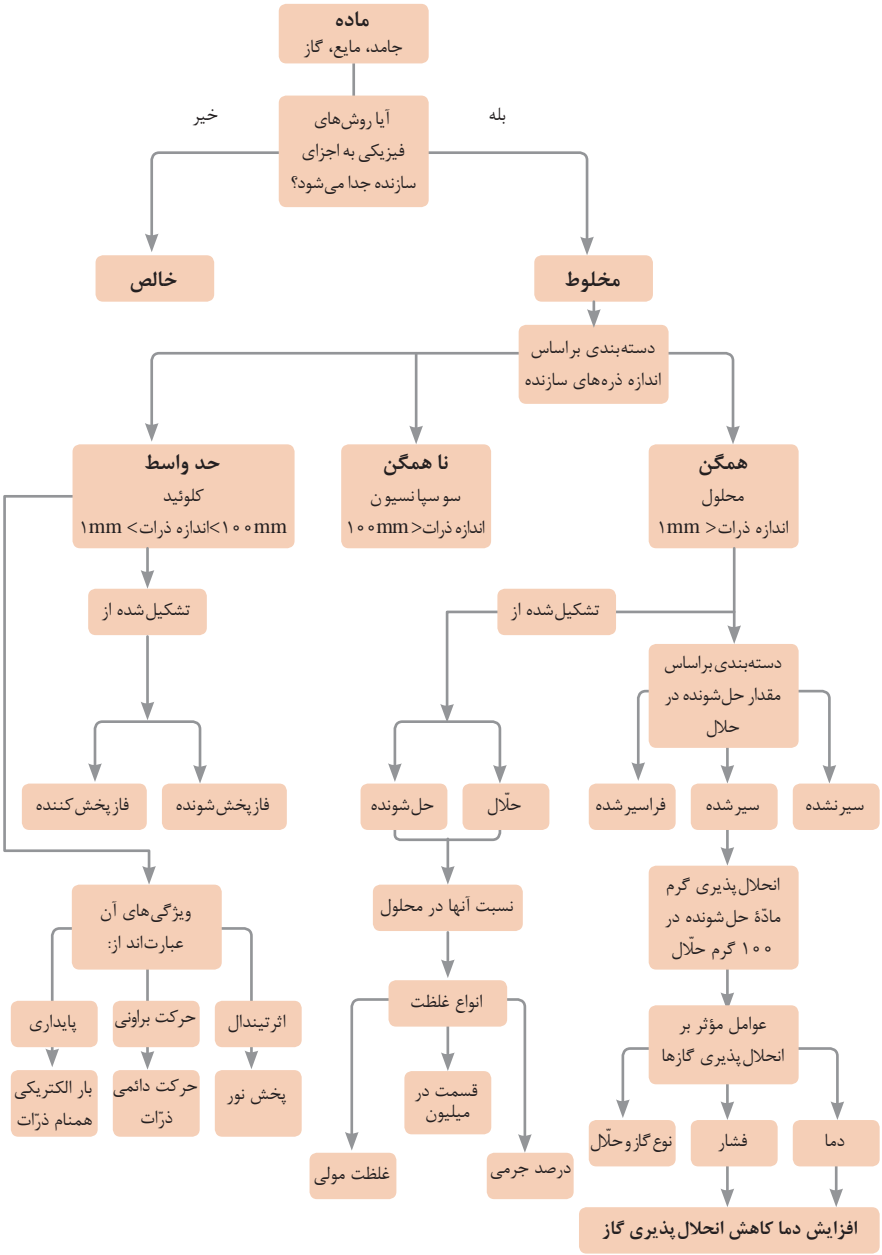

CarGeek.Live

CarGeek.Live

واکنش‌های اکسایش ـ کاهش

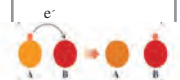

- اکسایش
  - الکترون می‌دهد
- کاهش
  - الکترون می‌گیرد

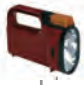

- سلول الکترولیتی
  - نیازمند انرژی الکتریکی
  - غیر خود به خودی

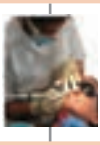

- سلول ولتایی
  - تولید انرژی الکتریکی
  - خود به خودی

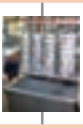

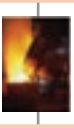

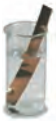

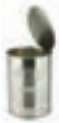

سری الکتروشیمیایی

مطالعهٔ فرایندهای شیمیایی

- معادلهٔ واکنش با توجه به قانون پایستگی جرم
  - معادلهٔ نوشتاری
  - معادلهٔ نمادی
- گرماشیمی با توجه به قانون پایستگی انرژی
  - فرایند گرماگیر
  - فرایند گرماده
- سرعت واکنش
  - سریع
  - معمولی
  - کند

منیزیم اکسید ← اکسیژن + منیزیم

$2MgO_{(s)} \rightarrow 2MgO_{(s)} + O_{2(g)}$

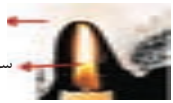

عوامل مؤثر بر سرعت واکنش

افزایش تعداد برخوردهای مؤثر

- غلظت
- دما
- کاتالیزگر

CarGeek.Live

CarGeek.Live

	واحد سازنده	درشت مولکول	ساختار سلولی
هیدرات کربن	گلوکز	نشاسته	نشاسته در کلروپلاست
اسید نوکلئیک	نوکلئوتید	دی‌ان‌ای	کروموزوم
پروتئین	آمینواسید	پلی‌پپتید	پروتئین انقباضی
لیپید	اسید چرب	چربی	سلول‌های چربی

تصویر انواع درشت مولکول‌های شرکت‌کننده در ساختار یاخته‌ها

سازمان‌بندی یاخته‌ها

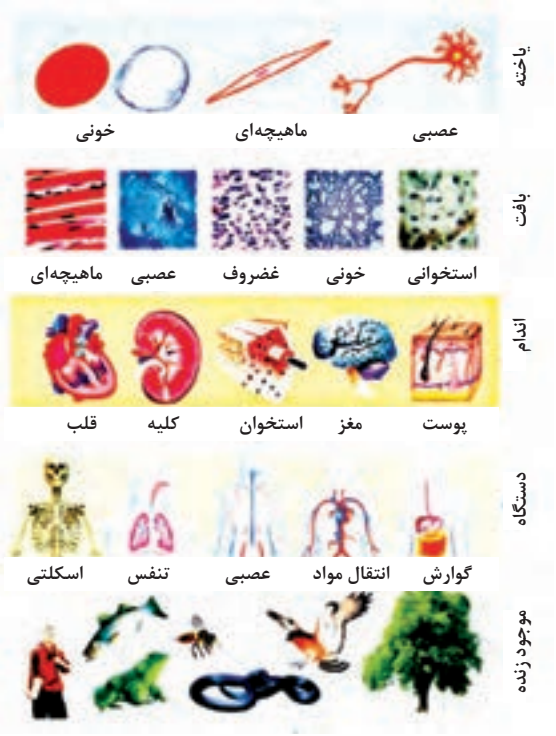

CarGeek.Live

CarGeek.Live

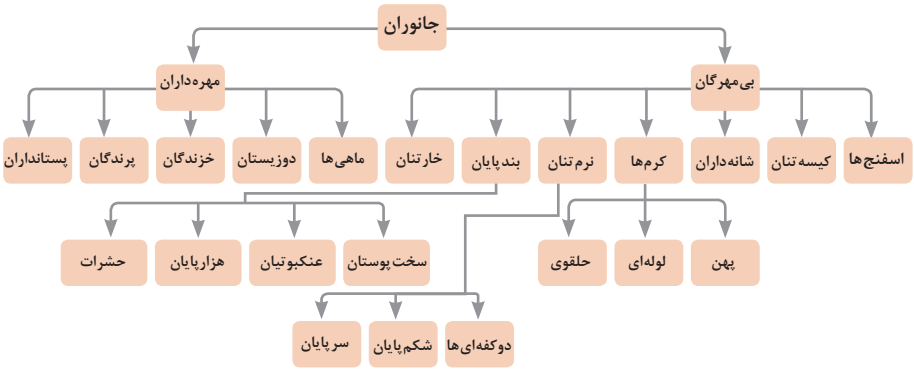

تصویر گروه‌های اصلی جانوران

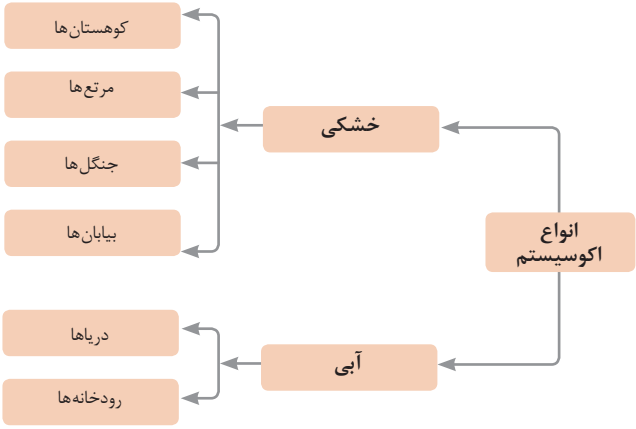

جدول فهرست منابع طبیعی

نوع منبع	موضوعات
منابع گیاهی	جنگل‌ها و مراتع و کشاورزی
منابع جانوری	حیات‌وحش و دامپروری
منابع میکروبی	مجموعه قارچ‌ها و باکتری‌ها
منابع جوی	مدت زمان دریافت نور، شدت نور خورشید، دما، شدت باد، رطوبت، ابرناکی و انواع بارش
منابع آبی	انواع آب: سفره‌های آب زیرزمینی، چشمه‌ها، روان‌آب‌ها، آبگیرها، دریاچه‌ها، دریاها و اقیانوس‌ها
منابع خاکی	انواع خاک و بستر سنگی ـ کوه، تپه، دره و دشت
منابع کانی	فلزات و سنگ‌های قیمتی
منابع فسیلی	نفت، گاز و زغال‌سنگ
منابع انسانی	تمام افراد جامعه

CarGeek.Live

CarGeek.Live

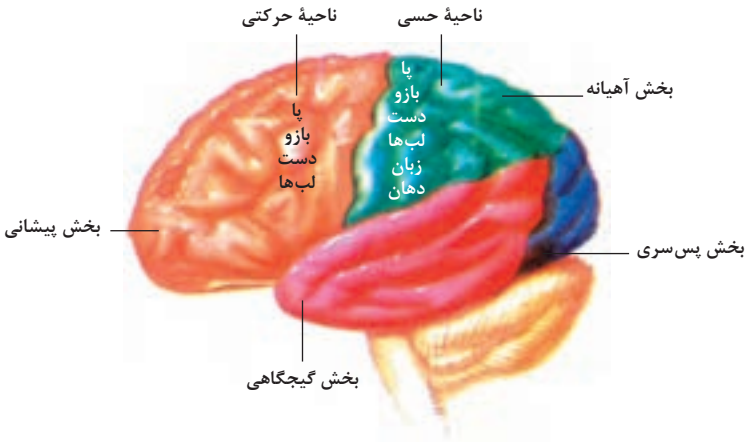

مراکز قشر مخ

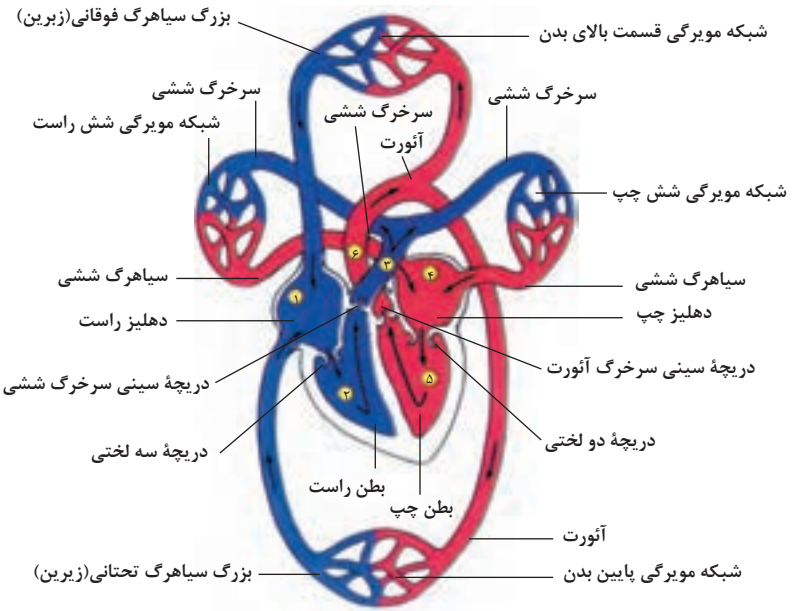

شکل بالا گردش خون را در بدن نشان می‌دهد. شماره۲،۳ و۴ آغاز و پایان گردش ششی و ۱، ۵ و ۶ آغاز و پایان گردش عمومی خون را نشان می‌دهد.

CarGeek.Live

CarGeek.Live

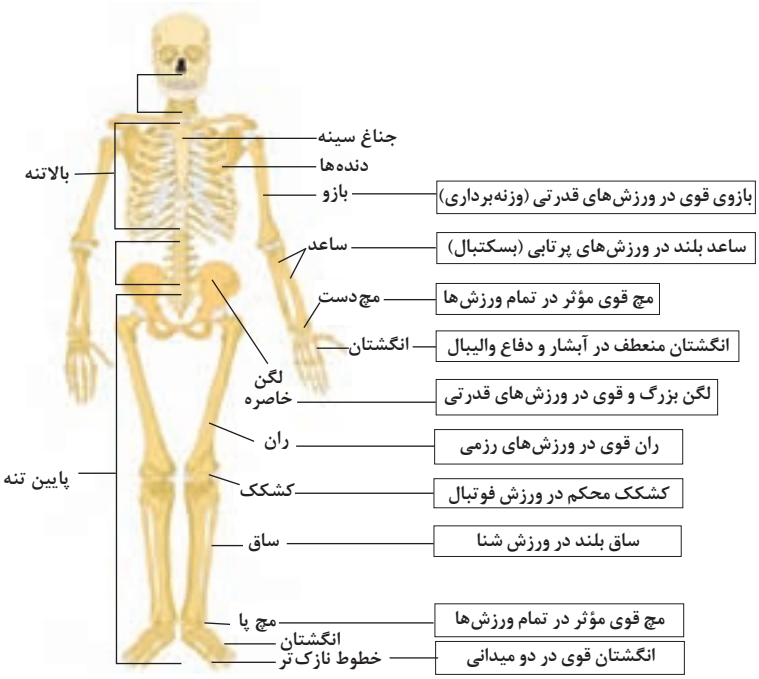

تنوع استخوان‌ها و کاربرد آنها در ورزش

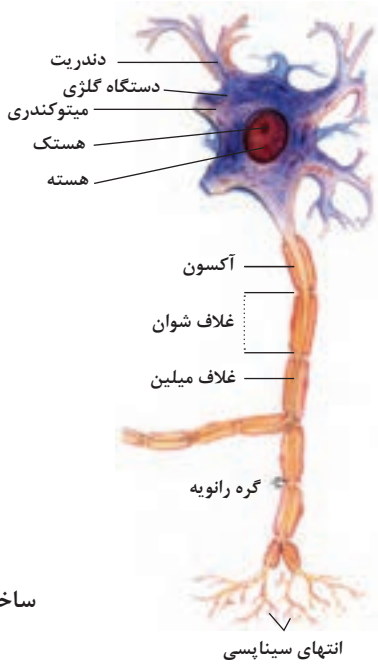

ساختمان نرون

CarGeek.Live

CarGeek.Live

فرم ها یا نمون برگ‌های مستندسازی

شیوه‌نامه خدمات پس از فروش

شرکت ما در جهت رفاه حال شما مصرف‌کننده عزیز، راه‌های ارتباطی گوناگونی را برگزیده است تا شما بتوانید بنا به سلیقهٔ خود، هر کدام را که تمایل دارید مورد استفاده قرار دهید. این راه‌های ارتباطی عبارت‌اند از:

ـ برچسب‌های نصب شده بر روی قطعه یا دستگاه یا کارت‌های گارانتی

ـ ارسال اطلاعات از طریق پیامک به سامانه شرکت سازنده و فرم بر خط (آنلاین) موجود در وب سایت.

جهت جلوگیری از سوء استفاده غیر قانونی برخی از فروشگاه‌ها، برای تمامی قطعات و دستگاه‌های عرضه شده توسط شرکت ما، برچسب یا کارت گارانتی طراحی شده است. لازم است، در هنگام خرید از وجود برچسب یا کارت گارانتی قطعات و دستگاه‌ها اطمینان حاصل نمایید.

برچسب یا کارت گارانتی شرکت شامل دو بخش است. بخشی که شما مصرف‌کننده محترم می‌بایستی در هنگام خرید، آن قسمت را جدا کنید و پس از پر نمودن، توسط آدرس سایت یا تلفن‌های ما به آدرس پستی ما دست پیدا کنید و قسمت مربوطه را برای شرکت ما جهت شروع خدمات پس از فروش قطعات و دستگاه‌های خریداری شده به‌صورت پستی یا اینترنتی ارسال نمایید.

فرم گواهی انجام کار تعمیرات، تشخیص گارانتی و اخذ رضایت‌نامه:

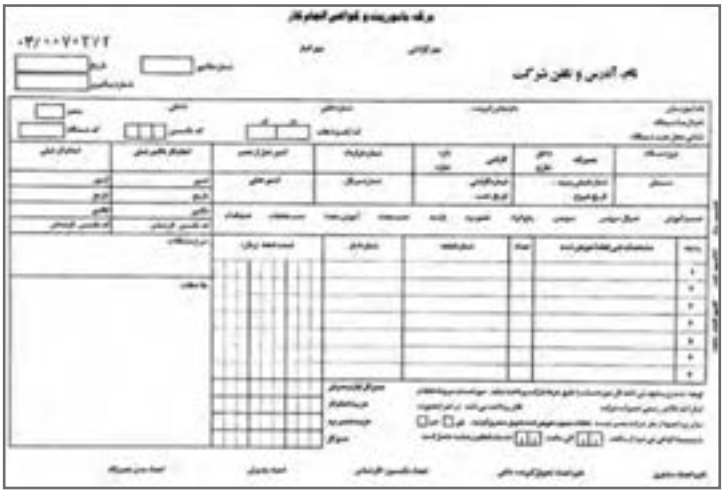

این فرم‌ها دارای شماره بوده و امکان بایگانی و مراجعه بعدی جهت بررسی سوابق را فراهم می‌کنند. در برخی از شرکت‌ها از فرم‌هایی مشابه همین فرم به عنوان فاکتور نیز استفاده می‌کنند یک نمونه فرم گواهی کار در شکل زیر نشان داده شده است. این فرم از قسمت‌های مختلفی تشکیل شده که به بررسی آن می‌پردازیم.

نمونه فرم گواهی انجام کار

CarGeek.Live

CarGeek.Live

در قسمت بالا سمت راست مشخصات تحویل‌گیرنده، که شامل اسم شخص یا شرکت، آدرس و تلفن می‌باشد. در صورتی که از مؤسسه، شرکت یا اداره‌ای با پرسنل و واحدهای مختلف اعلام خرابی شود و یا اینکه برد یا دستگاهی تحویل گرفته شود، حتماً نام شخص تماس گیرنده یا تحویل دهنده ذکر شود تا برای پیگیری‌های بعدی دچار مشکل نشوید.
در قسمت بالا سمت چپ شماره منحصربه‌فرد مربوط به این فرم است که همان‌طور که قبلاً نیز ذکر شد برای بایگانی و مراجعه مجدد و بررسی سوابق کارهای انجام شده روی یک برد یا دستگاه قابل ارجاع می باشد. این شماره‌ها پی‌درپی بوده و مختص یک دستگاه یا یک برد خاص با سریال خاص است.
فرم شامل تاریخ تحویل برد یا دستگاه معیوب است.
کد پیگیری اعلام خرابی در بالای آن ذکر شده و مشتری از طریق این کد پیگیری می‌تواند مراحل تعمیرات انجام شده بر روی برد یا دستگاه تحویلی را جویا شود.
از این فرم می‌توان برای شرح حال چگونگی انجام کار بر روی دستگاه‌ها یا بردهای داخل تعمیرگاه یا در محل مشتری استفاده نمود.
مشخصات مشتری به‌صورت کامل شامل نام، آدرس و تلفن در بالای فرم قید می‌شود. مشخصات برد یا دستگاه تحویل گرفته شده به‌صورت کامل ذکر می‌شود.
مهم‌ترین مشخصه‌ای که باید در این فرم ثبت شود، شماره سریال مربوط به دستگاه و یا برد معیوب می‌باشد. این سریال هنگام عودت برد یا دستگاه معیوب، ضریب اطمینان تحویل درست کالا را تضمین می‌نماید.
گارانتی بودن یا نبودن دستگاه یا برد را می‌توان در همین فرم مشخص نمود. در صورت بروز خرابی برد یا دستگاه در مدت زمان گارانتی با بررسی تاریخ نصب و شماره کارت گارانتی ذکر شده در این فرم پاسخ‌دهی بهتری به مشتری خواهید داشت. در بررسی اولیه پس از مشخص شدن گارانتی بودن دستگاه یا برد، مهر «گارانتی دارد» روی گواهی انجام کار زده می‌شود تا فردی که روی برد کار می‌کند در جریان گارانتی بودن آن قرار گیرد. ممکن است برد داخل تعمیرگاه مرکزی تعمیر شود یا این فرم مربوط به انجام کار در خارج از تعمیرگاه و در محل مشتری است.
در صورتی که مشتری طرف قرارداد باشد شماره قرارداد در این گواهی ثبت می‌شود. شماره قبض رسید مربوط به هر برد یا دستگاه در این فرم ثبت می‌شود.
کد کارشناس یا تکنسینی که بر روی این برد کار می‌کند روی فرم ذکر می‌شود تا در صورت نیاز بودن به پیگیری مدیر تعمیرگاه اطلاع پیدا کند که کدام یک از تکنسین‌ها روی برد کار انجام داده است.
به جهت استفاده بهتر از فضای محدود این فرم، ثبت کد تکنسین بهتر از ذکر نام ایشان است. نوع کار انجام شده روی برد یا دستگاه، مانند نصب و آموزش، سرویس عمومی، سرویس و رفع عیب با زدن تیک مشخص می‌شود. کارهای انجام شده می‌تواند برای هر تعمیرگاه فرمت مخصوص به خود را داشته باشد. مثلاً تعمیر برد اصلی، تعمیر برد پنل و مونتاژ برد را شامل می‌شود.
نصب و آموزش دستگاه نیازمند مطالعه دفترچه راهنمای دستگاه و آشنایی با تمامی عملکردهایی است که دستگاه قادر به انجام آن می‌باشد و مشتری نیاز به فراگیری آنها برای استفاده درست از دستگاه دارد. در این فرم حتماً باید بخشی برای ذکر قطعات تعویض شده توسط تکنسین تعبیه شده باشد.
در بخش ملاحظات فرم گواهی انجام کار تکنسین شرح کارهای انجام شده بر روی برد یا دستگاه تعمیر شده را می‌نویسد تا مشتری در جریان امر قرار بگیرد.
تکنیسین پس از انجام کار و انجام تست‌های لازم وقتی از تعمیر کامل برد یا دستگاه اطمینان

CarGeek.Live

CarGeek.Live

پیدا کرد، فرم را امضاء کرده و تحویل پذیرش می‌دهد. اطلاعات ثبت شده در این فرم در صورت وجود نرم‌افزار در سیستم ثبت می‌شود. پس از امضاء مدیر تعمیرگاه با مشتری تماس گرفته شده و آماده بودن برد یا دستگاه به ایشان اطلاع داده می‌شود.

در بخش پایین فرم، بخشی برای اخذ امضای مشتری بابت تحویل گرفتن برد یا دستگاه تعمیر شده در نظر گرفته شده است. قطعاتی که معیوب بوده و تعویض شده‌اند به مشتری تحویل داده می‌شود و بابت این کار از مشتری امضاء گرفته می‌شود. این کار حسن اطمینان مشتری را افزایش می‌دهد.

این قطعات معیوب معمولاً به نام داغی شناخته می‌شوند. این فرم در سه نسخه آماده می‌شود:

۱ یک نسخه ضمیمه فاکتور می‌شود.

۲ یک نسخه به عنوان سابقه عملکرد تعمیرگاه به مشتری تحویل داده می‌شود.

۳ یک نسخه برای بایگانی شدن در شرکت باقی می‌ماند.

معمولاً نسخه اصلی که شامل اصل امضای مشتری است، ضمیمه فاکتور می‌شود.

■ پنل نرم‌افزاری ثبت اطلاعات در رایانه

ثبت نقطه سفارش کالا: شرکت‌ها معمولاً از نرم‌افزارهای ویژه‌ای در این خصوص استفاده می‌کنند. در این نرم‌افزارها درخواست قطعه از انبار توسط تکنسین به‌صورت نرم‌افزاری صورت می‌پذیرد. مشخصات دستگاه می‌تواند در سیستم پذیرش که به‌صورت یک نرم‌افزار طراحی شده است ثبت شده و رسید چاپ شده تحویل مشتری گردد. از مزایای این سیستم می‌توان به ثبت اطلاعات یک دستگاه یا برد تعمیری براساس سریال آن اشاره کرد که اطلاعات مربوط به سوابق تعمیری این دستگاه‌ها و بردهای مربوطه را می‌توان ثبت نمود و در اختیار داشت.

در شرکت‌ها برای سفارش کالا به‌صورت غیرحضوری برای مشتری از نرم‌افزارهای ویژه برای ثبت مشخصات و ارائه کد پیگیری در وب‌گاه‌های خود استفاده می‌کنند که اطمینان بیشتری برای مشتری ایجاد می‌کند. هر شرکتی یا فردی که خدمات فنی ارائه می‌دهد، می‌تواند با توجه به نوع کار، فرم پذیرش ویژه‌ای طراحی و استفاده کند.

■ معرفی چند نمونه فرم یا نمون برگ

در شکل‌های زیر تعدادی از برگه‌های مستندسازی، بر چسب گارانتی و موارد مشابه آن را ملاحظه می‌کنید.

فرم خدمات پس از فروش

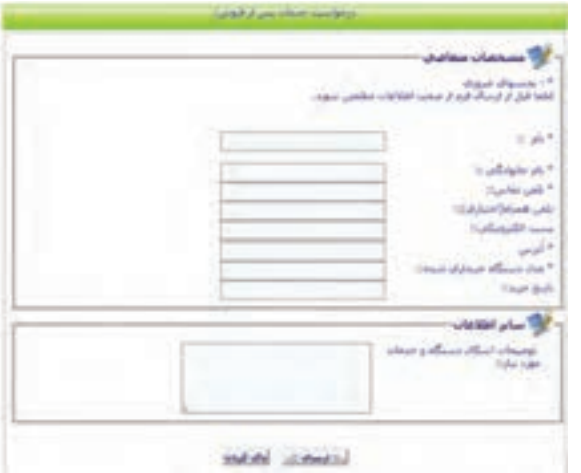

درخواست خدمات پس از فروش به‌صورت اینترنتی

CarGeek.Live

CarGeek.Live

قطعه	ضوابط
لنت ترمز	تعویض انواع لنت ۲ ماه یا ۵۰۰۰ کیلومتر به هزینه گارانتی
صفحه کلاچ	تعویض صفحه کلاچ ۲ ماه یا ۵۰۰۰ کیلومتر به هزینه گارانتی
فیلتر روغن	در صورت ایراد کیفی و تعمیر موتور به هزینه گارانتی
فیلتر هوا + تهویه + فیلتر بنزین + گاز	غیرگارانتی
شمع موتور	در صورت ایراد کیفی و تعمیر موتور به هزینه گارانتی
تسمه دینام	مطابق گارانتی پایه خودرو
تسمه تایم	مطابق گارانتی پایه خودرو

ضوابط گارانتی برای یک قطعه

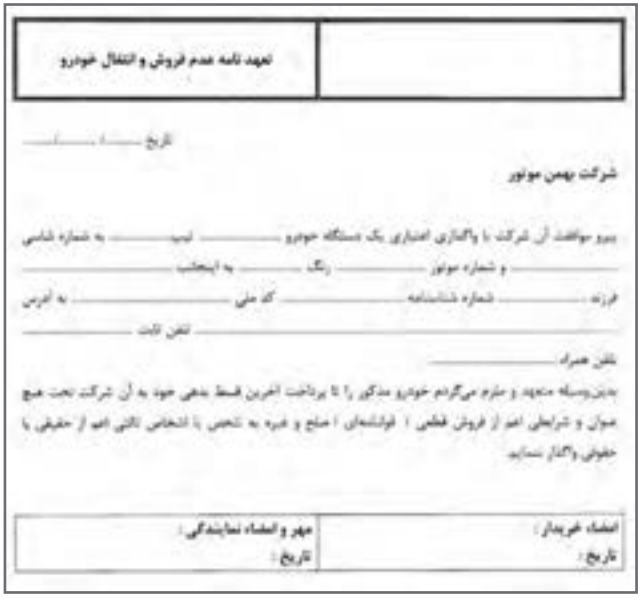

تعهد نامه عدم فروش و انتقال خودرو

تاریخ ـــــ / ـــــ / ـــــ

شرکت بهمن موتور

پیرو موافقت آن شرکت با واگذاری اعتباری یک دستگاه خودرو ـــــ تیپ ـــــ به شماره شاسی ـــــ و شماره موتور ـــــ رنگ ـــــ به انتخاب ـــــ فرزند ـــــ شماره شناسنامه ـــــ کد ملی ـــــ به آدرس ـــــ تلفن ثابت ـــــ تلفن همراه ـــــ

بدین‌وسیله متعهد و ملزم می‌گردم خودرو مذکور را تا پرداخت آخرین قسط بدهی خود به آن شرکت تحت هیچ عنوان و شرایطی اعم از فروش قطعی ، قولنامه‌ای ، صلح و غیره به شخص یا اشخاص ثالثی اعم از حقیقی یا حقوقی واگذار ننمایید.

امضاء خریدار :	مهر و امضاء نماینده‌گی :
تاریخ :	تاریخ :

فرم تعهدنامه

CarGeek.Live

CarGeek.Live

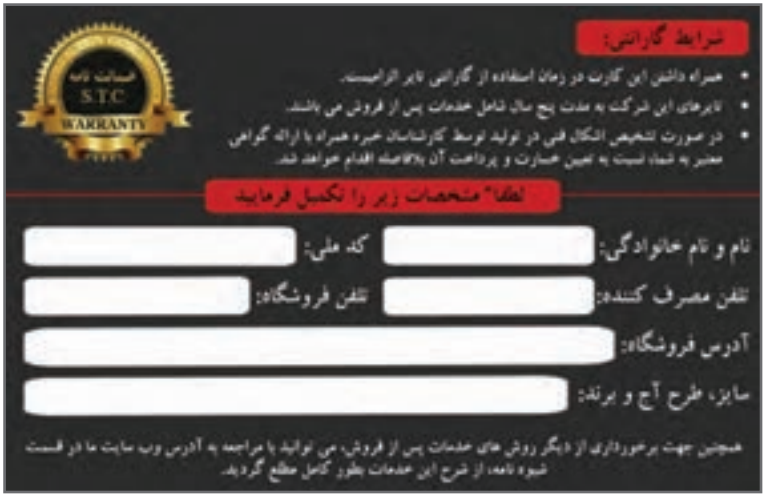

شرایط گارانتی:

- همراه داشتن این کارت در زمان استفاده از گارانتی تایر الزامیست.
- تایرهای این شرکت به مدت پنج سال شامل خدمات پس از فروش می باشند.
- در صورت تشخیص اشکال فنی در تولید توسط کارشناسان خبره همراه با ارائه گواهی معتبر به شما نسبت به تعیین خسارت و پرداخت آن بلافاصله اقدام خواهد شد.

لطفاً مشخصات زیر را تکمیل فرمایید

نام و نام خانوادگی: کد ملی:

تلفن مصرف کننده: تلفن فروشگاه:

آدرس فروشگاه:

سایز، طرح آج و برند:

همچنین جهت برخورداری از دیگر روش های خدمات پس از فروش، می توانید با مراجعه به آدرس وب سایت ما در قسمت شیوه نامه، از شرح این خدمات بطور کامل مطلع گردید.

کارت گارانتی

(فرم ثبت کارت گارانتی دستگاه‌ها)

قابل توجه مشتریان عزیز محصولات : با توجه به اهمیت ارتباط دو طرفه برای تحقق اهداف مشتری‌مداری و خدمات‌رسانی هرچه بهتر به مخاطبان شرکت بر آن شدیم تا به مشتریانی که اطلاعات خود را در فرم تعبیه شده ثبت نمایند، علاوه‌بر افزایش ۲ ماهه دوره گارانتی گوشی موبایل خریداری شده، شانس شرکت در قرعه‌کشی فصلی باشگاه مشتریان را نیز ارائه دهیم. لذا خواهشمند است اطلاعات خود را در فرم مربوطه وارد کرده و ما را در ارائه بهتر و کامل‌تر یاری نمایید.

نکته

با توجه به اهمیت ورود تمامی اطلاعات خواسته شده در فرم مذکور، خواهشمند است تا تمامی اطلاعات خود را از جمله شماره ملی به صورت دقیق تکمیل نمایید. لازم به ذکر است، در صورت عدم تکمیل اطلاعات فرم مذکور به طور کامل، نه تنها امکان شرکت دادن شما در قرعه‌کشی وجود نخواهد داشت بلکه افزایش ۲ ماهۀ گارانتی دستگاه شما صورت نخواهد پذیرفت.

برای تکمیل فرم مربوطه و شرکت در قرعه‌کشی، اینجا کلیک کنید.

برای اطلاع از مدت زمان اعتبار گارانتی دستگاه خود، اینجا کلیک کنید.

از کجا بخرم

قسمت دیگری از کارت گارانتی

نمون‌برگ‌های دیگری مانند فرم نظرسنجی خدمات پس از فروش، فرم درخواست نمایندگی خدمات پس از فروش و نمون‌برگ تعویض قطعات نیز وجود دارد که با مراجعه به اینترنت می‌توانید به آن دسترسی پیدا کنید.

CarGeek.Live

CarGeek.Live

Definition of i

The number i is such that $i = \sqrt{-1}$ (imaginary unit)

$\sqrt{-1} = i$

$\left(\sqrt{-1}\right)^2 = i^2$

$-1 = i^2$

$\sqrt{-b} = i\sqrt{b}$

$\sqrt{-16} = i\sqrt{16} = 4i$

Complex Numbers

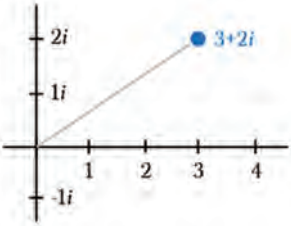

$a + bi$

Real Part — Imaginary Part

$a + bi$

Where $i = \sqrt{-1}$

and if $i = \sqrt{-1}$

then $i^2 = -1$

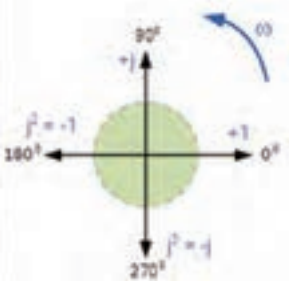

90° rotation: $j^1 = \sqrt{-1} = +j$

180° rotation: $j^2 = (\sqrt{-1})^2 = -1$

270° rotation: $j^3 = (\sqrt{-1})^3 = -j$

360° rotation: $j^4 = (\sqrt{-1})^4 = +1$

Adding Complex Numbers

$(3+3i) + (5-2i)$

$= (8$

Like Terms

$(8+7i) + (4+3i)$

Like Terms

$= (8 + 4) + (7i + 3i)$

$= \boxed{12 + 10i}$

$i = \sqrt{-1}$

$7x + 3x = 10x$

Firsts — Lasts

$(a+bi)(c+di)$

Inners — Outers

$(3+2i)(-4i) = -12i - 8i^2$

$= -12i - 8(\sqrt{-1})^2$

$= -12i - 8(-1)$

$= -12i + 8$

CarGeek.Live

CarGeek.Live

Complex impedances

Back to the index.
With the next calculator, several properties are calculated for a series circuit build with a resistor and a coil or capacitor.
Enter the frequency, resistor and coil / capacitor value in the yellow coloured fields, and click on “calculate”.

Frequency:	kHz		
Resistor value:	Ω		
In series with:	pF (capacitor)		
	Calculate Reset		
Complex impedance	0 +J 0 Ω		More info
Q factor	0		More info
Absolute impedance	0 Ω		More info
Phase between current and voltage	0 degrees		More info
Parallel resistor	0 Ω		More info
Parallel impedance	+J j Ω. This corresponds to	0	

This way of describing the impedance is however not complete, because the phase between voltage and current is not shown.
From the value X, we can’t see if it is a resistor, coil or capacitor.

Complex impedance

A complex impedance is build up with a real part (R=resistor) in series with a imaginary part (+ JX = coil or - JX = capacitor).
A complex impedance is indicated with the the letter Z, and the unit is Ω.

The notation of a complex impedance can be Z = R + JX.
In this case a resistor and coil are series connected.
The impedance of the coil is: $X = 2.\pi.F.L$
With a coil, the (alternating) voltage will always run 90° ahead of the current, this is indicated with + J.

CarGeek.Live

The notation for complex impedance can also be: Z=R-JX.
In this case a resistor and capacitor are series connected.
The impedance of the capacitor is $X = (1/2\pi FC)$
With a capacitor, the (alternating) voltage will always run 90° behind the current, this is indicated with the -J.

Example 1 $Z1 = 220 + J300\ \Omega$.

In this example a resistor of 220 Ω and a coil with a impedance of 300 Ω are series connected.
These two components in serie make one complex impedance.

Example 2 $Z2 = 470 - J80\ \Omega$

In this example a resistor of 470 Ω and a capacitor with an impedance of 80 Ω are series connected.

Example 3 $Z3 = 100 + J0\ \Omega$

This is a pure resistor of 100 Ω (at that frequency).
Because the imaginary part is zero, we can also write : Z3=100-J0 Ω

Example 4 $Z4 = 0 + J60\ \Omega$

This is a coil with a impedance of 60 Ohm, this coil has no series resistance.

Example 5 $Z5 = 0 - J400\ \Omega$

This is a capacitor with an impedance of 400 Ω, this capacitor has no series resistance.

The J operator

The letter J in complex impedances is called the J operator.

In a resistor the voltage across the resistor and the current through it are in phase, there is no phase difference.
The impedance of a resistor is called a real impedance.

The impedance of a coil is not real but imaginary.
In a coil, the voltage always runs 90° ahead of the current, this is indicated by +J followed by the impedance value.

A capacitor is also a imaginary impedance.
In a capacitor the voltage runs always 90° behind the current, this is indicated with -J followed by the impedance value.

CarGeek.Live

Calculating with the J operator

If we are calculating with imaginary impedances, the following rules apply:

$J = \sqrt{-1}$	$J^2 = -1$	$1/J = -J$
$1/-J = J$	$Ja + Jb = J(a+b)$	$J-a = -Ja$

Adding complex impedances

If two complex impedances are series connected, a new complex impedance is formed. When adding two complex impedances, we can add the real parts, and also add the imaginary parts.
Example: Z1 and Z2 are series connected, the sum of these two is Z6.

Z1=220+ J300 Ω
Z2=470- J80 Ω +
Z6 =690+ J220 Ω

The imaginary parts are added, but because the imaginary part of Z2 is negative, it is in fact subtracted from the imaginary part of Z1.

Another example: Z7 = Z1 + Z2 + Z3 + Z4 +Z5

Z1 = 220 + J300 Ω +
Z2 = 470 - J80 Ω +
Z3 =100 + J0 Ω +
Z4 = 0 + J60 Ω +
Z5 = 0- J400 Ω
Z7 =790 - J120 Ω

The sum of all these impedances behaves on that frequency the same as a resistor of 790 Ω is series with a capacitor with 120 Ω impedance.

Resonance

If a capacitor and coil are series connected, and the imaginary parts are equal, they will add to zero Ω.
The circuit then is in series resonance, and only the resistance of both components is left.
In series resonance, the impedance of the LC circuit will reach the lowest value.
With parallel LC circuits, the impedance will reach the highest value at resonance.

The Q factor

We can calculate the quality factor (Q) of a complex impedance.
The Q ratio between imaginary part and real part of the impedance.

CarGeek.Live

Q=X/R

It doesn't matter if the imaginary part is positive or negative, in the calculation we only use the number behind the J.
The Q has no unit, and the value is always positive (or zero, in case of a pure resistor).
Example: Z7=790-J120 Ω has an Q of 0.1519

The absolute value of the impedance

If we connect an alternating voltage to the complex impedance, a current will flow. To calculate the value of the current, we need to know the absolute value of the impedance. The absolute value is indicated with |Z| and the unit is Ω.
For an complex impedance Z=R±JX is the absolute value:

$$|Z| = \sqrt{(R^2 + X^2)}$$

Example: Z7 = 790 - J120 Ω

$$|Z7| = \sqrt{(790^2 + 120^2)} = 799\ \Omega.$$

If this impedance is connected to alternating voltage, a current will flow with the value:

$$I = U / |Z|$$

Example: the voltage across Z7 is 10 Volt RMS.
|Z7|= 799 Ohm
I=10 / 799 = 0.0125 Ampere RMS.

Phase between voltage and current

The phase between the voltage across the complex impedance and the current through it can be calculated as follows:
Phase = arctangens (±X/R).
The unit is degrees (°)
The X value can be both positive or negative, according to the sign before the J operator.
With a positive value for phase, voltage runs ahead of the current.
With a negative value for phase, voltage runs behind the current.
The value for phase can vary from +90° (coil), via 0° (resistor) to -90° (capacitor).

Example

With a complex impedance of Z7=790-J120 Ω the phase between voltage and current is:
Phase = arctangens (-120 / 790) = -8.6°

CarGeek.Live

CarGeek.Live

Impedances as vectors

Complex impedances can be placed as vectors into a diagram.
The angle with the horizontal axis indicates the phase between voltage and current, the length of the vector corresponds to the value of the impedance.

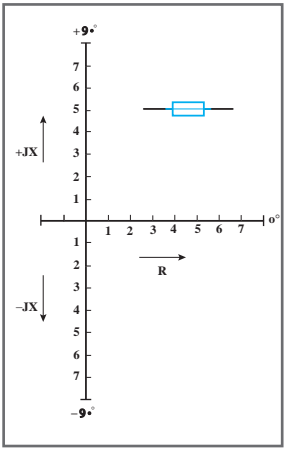

A resistor of ۵ Ω

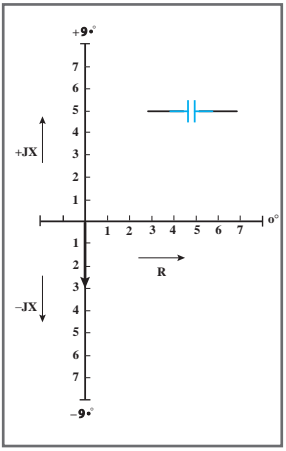

A coil with complex impedance +J۶ Ω

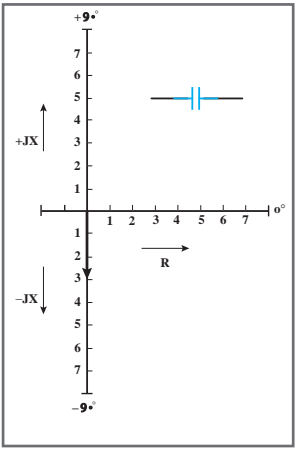

A capacitor with complex impedance -J۳ Ω

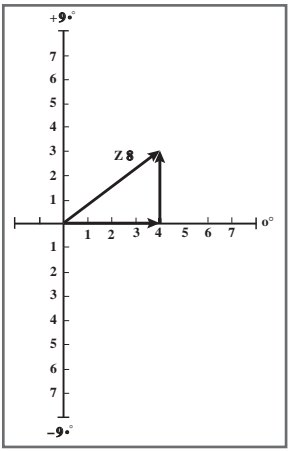

A complex impedance: Z8=4+J3 Ω
The length of vector Z8 is equal to the absolute value |Z8|.

In this case: $|Z8| = \sqrt{(4^2 + 3^2)} = 5\ \Omega$

Converting series impedance to parallel impedance

A complex impedance consisting of a resistor in series with a coil / capacitor can be converted into a parallel circuit of a resistor and a coil / capacitor. Both circuits will behave completely the same on that frequency, but this is only true for one frequency at which we calculate the circuit.

CarGeek.Live

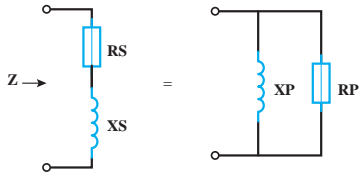

A series circuit of resistor and coilis converted into a parallel circuit of resistor and coil.

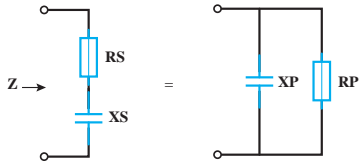

A series circuit of resistor and capacitoris converted into a parallel circuit of resistor and capacitor.

The conversion works as follows:
We have the complex series circuit Z= RS + JXS
RS and XS are the seriescomponents

With the next formulas we can find the values for the parallel components RP en XP.Rp = $(RS^2+XS^2)/RS$
Xp = $J(RS^2+XS^2)/XS$

When the complex impedance is capacitive, so Z=RS-JXS then also the value of XP will be negative.

Example1

The complex impedance is Z = 20+J15 Ω
The parallel impedances are:
RP = $(20^2+15^2)/20$ = 31.25 Ω
XP = $J(20^2+15^2)/15$ = +J41.67 Ω
A series circuit of resistor and coil is converted into a parallel circuit of resistor and coil

Example2

The same component values, but now for a capacitive impedance
The complex impedance is Z=20-J15 Ω
The parallel impedances are:
RP = $(20^2+(-15)^2)/20$ = 31.25 Ω
XP = $J(20^2+(-15)^2)/-15$ = -J41.67 Ω

A series circuit of resistor and capacitor is convertedinto a parallel circuit of resistor and capacitor.

CarGeek.Live

فصل ۲

یادگیری مادام‌العمر فنی و حرفه‌ای و فناوری اطلاعات و ارتباطات

۱ واژه‌نامه

۲ نرم‌افزارها

CarGeek.Live

CarGeek.Live

یادگیری ۱ : واژه‌نامه

واژه و نماد (حروف اختصاری) زبان اصلی	واژه به زبان فارسی
Absolute Maximum Ratings	مقادیر حداکثر مطلق
Active High	حالت فعال (۱)
Actuator	عملگر
adaptor	تطبیق دهنده
Addressable	آدرس پذیر
Adjustment	قابل تنظیم
Adjust	تنظیم
Air	هوا
American Standard Code for Information Interchange (ASCII)	کد صفحه کلید استاندارد
AMP = Amplifier	تقویت کننده
Ampere hour (Ah)	آمپرساعت
Amplifier Inverting	تقویت کنندهٔ معکوس کننده
Amplitude Modulation	مدولاسیون دامنه
Analog to Digital - A/D	آنالوگ به دیجیتال
AND	و
Antenna	آنتن
Application	کاربرد
Arrange	مرتب
Array	آرایه چندتایی
Artwork	کار هنری
Assistance	دستیاری ـ کمک
Association	اتحاد
Attenuation	تضعیف
Audio Frequency (AF)	فرکانس صوتی
Audio Frequency Signal Generator (AFSG)	سیگنال ژنراتور صوتی

واژه و نماد (حروف اختصاری) زبان اصلی	واژه به زبان فارسی
Audio Video (AV)	صوتی و تصویری
Auto Document Feeder (ADF)	تغذیه خودکار سند
Auto range	محدوده حوزه کار
Automatic Identification	شناسایی خودکار
Automatic Routing	مسیریابی خودکار
Automatic	خودکار
AUX	ورودی صدا
Average (AVE)	متوسطه معدل
Balanced Line	خط متعادل
Band Pass Filters - BPF	فیلترهای میان گذر
Band Reject Filter (Notch filter) - BRF	فیلترحذف باند
Band Width - Bw	پهنای باند
Band	محدوده
Bar Space	خط فاصله صفحه کلید
Bargraph	نمایشگر میله‌ای
Barkhausen Criterion	اصل بارک‌هاوزن
Base Transceiver Station (BTS)	ایستگاه ارسال و دریافت تلفن‌همراه
Basic	اساسی ـ اصلی
Bass	فرکانس کم (صدای بم)
Battery = Bat	باتری
Beam	اشعه الکترونی
Bezel	حاشیه
Bilayer design	طراحی دولایه
Binary Coded Decimal - BCD	کد باینری دهدهی
Binary	دودویی

CarGeek.Live

CarGeek.Live

واژه به زبان فارسی	واژه و نماد (حروف اختصاری) زبان اصلی
تیغه	Blade
دمنده	Blower
قطر پیچ	Bolt diameter
طول رزوه و بدنه	Bolt length
جبر بول	Boolean Algebra
تقویت‌کننده فرکانس بالا و پهنای باند زیاد	Booster
چهارچوب حفاظ نگهدارنده	Bracket
قیطان نواربافته شده	Braid
لحیم‌کاری سخت	Brazing
بِرِد بُرد برد آزمایشگاهی برد تخته‌ای صفحه آزمایشگاهی	Bread board
ولتاژ شکست	Break down voltage
یکسوساز پُل	Bridge Rectifier
سخن پراکنی پخش برنامه‌های رادیو تلویزیونی	Broadcast
قهوه‌ای	Brown
جدا کننده	Buffer
سامانه مدیریت ساختمان	Building Management System (BMS)
گلوله‌فشنگ بولت (نوعی دوربین)	Bullet
وزوزکن زنگ اخبار	Buzzer
بایت (۸ بیت)	Byte
بست کابل	Cable ferrules
کفشک کابل ـ کابل‌شو	Cable shoe
محاسبه‌گر	Calculator
خازن	Capacitor
حامل	Carrier
بیت نقلی	Carry

واژه به زبان فارسی	واژه و نماد (حروف اختصاری) زبان اصلی
مواد مصرفی	Cartridge
قاب	Case
سینی	Cassette
لامپ اشعه کاتدی	Cathode Ray Tube (CRT)
دستگاه پخش فشرده	CD Player
آرایش امیتر مشترک	CE = Common Emitter
وسیله کوپلاژ یا القای متغیر	Change coupled Device
تغییر مبدأ	Change Origin
کانال ارتباطی	Channel
متغیر	Char
فهرست وارسی	Check List
تراشه	Chipset
برد مدار	Circuit Board
تصفیه پاک‌سازی	Clearance
پنس گیره‌ای	Clip Forceps
هویه پنسی	Clip Iron
فرکانس پالس ساعت	Clock Frequency
پالس ساعت	Clock Pulse
ساعت	Clock
هم‌محور	Coaxial
رمزگذار	Coder
فنری سیم‌پیچی شده	Coiled
هوای سرد	Cold air
اتصال سرد	Cold joint
رنگ	Color
حالت سیگنال مشترک	Common mode
سورس مشترک	Common Source=CS

CarGeek.Live

CarGeek.Live

واژه به زبان فارسی	واژه و نماد (حروف اختصاری) زبان اصلی
لوح فشرده	Compact Disk (CD)
لامپ کم مصرف	Compact Fluorescent Lamp - CFL
فشرده شده	compact
مقایسه‌کننده	Comparator
مترجم	Compiler
متمم	Complement
موس فت مکمل	Complementary Mosfet - Cmos
مکمل	Complementary
مختلط	Complex
عنصر قطعه جزء	Component
رسانایی	Conductivity
هادی رسانا	Conductor
نقشه اتصال پایه‌ها	Connection Diagram
اتصال‌دهنده	Connector
محدودیت‌ها	Constraints
حسگر تماس با تصویر	Contact Image Sensor
پیوستگی	Continuity
کنترل‌کننده	Controller
متعارف	Conventional
مبدل آنالوگ به دیجیتال	Converter Analog to Digital
تبدیل	Convert
حافظه سرد ـ فلش مموری	Cooldisk-Flash ROM
کپی (استفاده هم‌زمان دکمه‌های ctrl+c)	Copy = ctrl+c
غلتک شارژ (در پرینتر)	Corona wire
ماده کروسیو (خورنده)	Corrosive
شمارنده	Counter

واژه به زبان فارسی	واژه و نماد (حروف اختصاری) زبان اصلی
ارتباط بین دو طبقه تقویت‌کننده کوپلاژ	Coupling
چین چین و موج‌دار کردن	Crimp type
دستگاه پرس کابل	Crimping tools
مدیریت پروژه بحرانی زمان‌بندی دقیق پروژه	Critical Project Management - CPM
هم پوشی از روی هم رد شدن (سیم)	CrossOver
نوسان‌ساز کریستالی	Crystal oscillator
مکعبی	Cube
منحنی	Curve
فرکانس قطع فیلتر	Cut off frequency
کلید باز ـ قطع	Cut Off
سیکل (چرخه) برثانیه	Cycle Per Second (CPS)
زوج دارلینگتون	Darlington Pair
انتخاب‌کننده منطقی داده‌ها (کاربرد در مالتی‌پلکسر)	Data Selector Logic
برگه اطلاعات	Data sheet
داده	Data
واحد سنجش توان و ولتاژ دسی بل	Decibel (db)
دهدهی	Decimal
رمزگشا	Decoder
پیش فرض	Default
تأخیر	Delay
حذف	Delete
نمایشی	Demonstration (Demo)
دمونتاژ	Demountage
طراح	Designer
فتیله لحیم	Desoldering braid

CarGeek.Live

CarGeek.Live

واژه به زبان فارسی	واژه و نماد (حروف اختصاری) زبان اصلی
شناسایی	Detection
عایق نارسانا	Dielectric
تقویت کنندهٔ تفاضلی	Differential Amplifier
پایه‌های ورودی تفاضلی	Differential Input Terminals
آنتن دیجیتالی	Digital Antenna
فرکانس‌متر دیجیتالی	Digital Frequency Meter
منطق رقمی	Digital
عدد رقم	Digit
تاریک‌کننده کم نور کننده	Dimmer
دیود جریان متناوب	Diode Alternating Current = DIAC
کلیدهای دو ردیفه با کنتاکت‌های متعدد	Dip Switch
آنتن دوقطبی	Dipole Antenna
پیاده سازی	Disassemble
غیرقابل‌شارژ	dischargeable
نیمه‌هادی‌های گسسته	Discrete Semiconductors
مجزا	Discrete
آنتن بشقابی	Dish Antenna
صفحه نمایش	display
توزیع	Distribution
تقسیم بخش قسمت	Division (DIV)
سند	Document
گنبد گنبدی	Dome
وسیله کوچک	Dongle
پرینترسوزنی	Dot Matrix Printer
تعداد نقاط در یک اینچ	Dot per inch (dpi)
دو دوتایی	Double

واژه به زبان فارسی	واژه و نماد (حروف اختصاری) زبان اصلی
بارگیری و دریافت اطلاعات از فضای مجازی	Download
کشیدن	Drag
دریچه	Drain
مته	Drill bit
ماشین مته	Drill
راه‌انداز یا درایور	Driver
سیم افشان	Dtrand wire
بسته‌بندی در دو ردیف	dual in line pakage (Dip)
فرکانس با دو تُن صوتی	Dual Tone Multi Frequency (DTMF)
مجرای به خانه	Duct into home
داکت	Duct
سیکل وظیفه یا چرخه کار	Duty Cycle
وظیفه	Duty
مؤثر	Effective
هدایت الکتریکی	Electric conductivity
شدت جریان الکتریکی	Electric Current Intensity
ترمینال سیم الکتریکی	Electric wire terminal
مشخصات الکتریکی	Electrical Characteristics
الکتریکی	Electrical
نیروی محرکه الکتریکی	Electro Motive Force (EMF)
نرم‌افزار دستیار الکترونیکی	Electronic Assistance
تواناساز	Enable
انرژی	Energy
تخلیه‌کردن‌تهی‌کردن خالی کردن	Evacuate
پد تبخیری	Evoporative pad

CarGeek.Live

CarGeek.Live

واژه و نماد (حروف اختصاری) زبان اصلی	واژه به زبان فارسی
Exclusive NOR- XNOR	نا یا انحصاری
Exclusive OR-XOR	یا انحصاری
Exposure Glass	شیشه‌در معرض نور قرارگرفته
External (Ext)	خارج بیرونی
Extract	استخراج کردن
Face down	روی سند به سمت پایین
Face up	روی سند به سمت بالا
False	نادرست
Fan	پنکه دمنده
Fast Blow Fuse	فیوز قطع سریع (تند کار)
Fast	تند ـ سریع
Features	مشخصات
Federal Communication Commission (FCC)	اداره فدرال ارتباطات
Feed Motor	موتور تغذیه کننده (مثلاً کاغذ در پرینتر)
Feedback	بازخورد
Female	مادگی
Fiberglass	فایبرگلاس
Field effect transistor = Fet	ترانزیستور اثر میدان
Field-Programmable Gate Array = FPGA	آرایه‌گیت‌های قابل‌برنامه‌ریزی
File	پرونده
Filter Band width	محدودهٔ فرکانسی فیلتر
Filter	صافی
Finish	تمام شدن پایان
Fire Alarm Control Panel	تابلو کنترل اعلام حریق
Flatbed SCanner	اسکنرهای صفحه تخت یا مسطح
Flowchart	روندنما
Flux	روغن لحیم (خمیر فلاکس)
Focus	کانونی کردن

واژه و نماد (حروف اختصاری) زبان اصلی	واژه به زبان فارسی
Foot candle	شمع (واحد شدت روشنایی)
Footprint	ردپا
Fork	چندشاخه‌چنگال
Forward Average = IFAVE	معدل موافق
Forward Breakover Voltage = VBRF	ولتاژ شکست موافق
Four Layer Diode = FLD	دیود چهار لایه
four way Trafic lights	چراغ‌های ترافیک چهارراه
Frequency modulation	مدولاسیون فرکانس
Frequency range	حوزه تغییرات فرکانس
Frequency	فرکانس بسامد
Full Wave Rectifier with two diode	یکسوساز تمام‌موج با دو دیود
Full	تمام ـ پر
Function generator	تولیدکننده چند نوع سیگنال
Function	عملکرد، کارکرد
Fuse Bit	فیوزبیت
Fusing Film	فیلم فیوزینگ
Fusing Lamp or Heater	لامپ فیوزینگ
Fusing Unit	بخش پخت
Gain	بهره
Gallery	آلبوم
Gap	شکاف
Gate	دروازه
Gear	چرخ دنده
General Description	شرح عمومی
General purpose	کاربرد عمومی
Generator	مولد برق ژنراتور
Geothermal	وابسته‌به‌حرارت مرکزی زمین
Global	جهانی عمومی

CarGeek.Live

CarGeek.Live

واژه به زبان فارسی	واژه و نماد (حروف اختصاری) زبان اصلی
شبکه/ ضربه ناگهانی، مبدأ	Grid/Snap, Origin
خط مشترک زمین	Ground (GND)
جمع‌کننده ناقص	Half Adder = H. A
یکسوساز نیم‌موج	Half Wave Rectifier
دستینه	Handbook
اسکنر جیبی	Handheld Scanner
متوقف شدن عملیات	Hanging
لحیم‌کاری سخت یا خشن	hard soldering
سرتیتر	Header
سرپیچ	Head
گرماساز (هویه هوای گرم)	Heater
تجهیزات تهویه مطبوع	Heating , Ventilating and Air Condition
گرماگیر	Heat-sink
ارتفاع	Height
کمک	Help
شانزده‌تایی	Hexadecimal (HEX)
پُر نور	High Brightness
سطح بالا	High level
فیلتر بالاگذر	High Pass Filter = HPF
ولتاژ زیاد	High Voltage
بالا ـ دور تند	High
جریان نگهدارنده	Holding Current = IH
نگه داشتن	Hold
سوراخ	Hole
اتوماسیون خانگی	Home Automation
سینمای خانگی	Home Cinema
سینمای خانگی	Home Theater
اسب بخار	Horse Power (HP)
غلتک هات	Hot Roller

واژه به زبان فارسی	واژه و نماد (حروف اختصاری) زبان اصلی
محفظه	Housing
درگاه ورودی خروجی	I/O Port
احراز هویت	Identification
یکسانی	Identity
پردازش تصویر	Image Processing
حسگر تصویر	Image Sensor
موهومی	Imaginary
اینچی (در نرم‌افزار)	Imperial
خنثی	Inactive
شاخص	Indicator
واسطه القاگر (سیم‌پیچ)	Inductor
مادون قرمز	InfraRed = IR
درجه محافظت از نفوذ	Ingress Protection (IP)
پرینتر جوهرافشان	Inkjet Printer
قطعات ورودی	Input Components
ولتاژ تفاضلی ورودی خروجی	Input/Output Voltage Differential
ورودی سلفی	Inductor Input
قرار دادن مواد را گزارش دهید	Insert of Materials Report
درج قطعات	Insert parts
نصب	Inductornstallation
ابزار ادوات ابزار دقیق	Inductornstrument
رطوبت ناکافی	Insufficient wetting
ترانزیستور دو قطبی با گیت عایق‌شده	Insulated Gate Bipolar Transistor = IGBT
ترانزیستوراثر میدان با گیت عایق‌شده	Insulated Gate FET = IGFET
مدارهای مجتمع تراشه	Integrated Circuit (IC)
خانه هوشمند	Intelligent House
شدت	Intensity
مقاومت بین دو بیس	Inter Base Resistance

CarGeek.Live

CarGeek.Live

واژه به زبان فارسی	واژه و نماد (حروف اختصاری) زبان اصلی
کمیته بین‌المللی برق	International Electro technical Commission (IEC)
کمیته بین‌المللی الکترونیک	International electronic committee = IEC
بین‌المللی	International
قرارداد آدرس اینترنتی (پروتکل)	Internet Protocol Address (IP Address)
برد مبدل منبع تغذیه	Inverter Power Supply Board (IP Board)
روزنه عبور نور	Iris
آهن	Iron
مؤسسه استاندارد و تحقیقات صنعتی‌ایران	ISIRI = Institute of Standard and Industrial Research of Iran
پایه	Jack
ترانزیستور با اثر میدان پیوندی	Junction Field Effect Transistor = JFET
آزمایشگاه ـ لابراتور	laboratory
لامپ چراغ	lamp
اشعه لیزر	Laser Beam
پرینتر لیزری	Laser Printer
موس فت با نفوذ از لایه کناری	Laterally Diffused MOS-FET = LD MOSFET
لایه	layer
درجه حرارت قابل تحمل پایه‌ها	Lead Temperature Metal Package
نشت	leakage
کم ارزش‌ترین بیت	Least Significant Bit= LSB
مجوز	License
SCR نوری	Light Activated SCR = LASCR
مقاومت تابع نور	Light Dependent Resistor (LDR)
دیود انتشاردهنده نور	Light Emitting Diode (LED)

واژه به زبان فارسی	واژه و نماد (حروف اختصاری) زبان اصلی
خط ولتاژ الکتریکی و مخابراتی	Line
فاز ـ خط	Line
صفحه نمایش یا نمایشگر کریستال مایع	Display Crystal Liquid (LCD)
لیست گزارش	List Report
محافظ بار در مقابل اضافه ولتاژ	Load protector
محلی	Local
مبدل منطقی	Logic Converter
دروازه منطقی	Logical gate
مدار باز	Open Loop= OL
سطح پایین	Low level
بلوک با نویز کم	Low Noise Block(LNB)
فیلتر پایین‌گذر	Low Pass Filter = LPF
پایین ـ دور کند	Low
برد اصلی	Main Board
نری	Male
دستی	Manually
آنتن مرکزی تلویزیون	Master Antenna Television (MATV)
رسانه دسترسی به آدرس کنترل	Media Access Control Address (MAC Address)
بزرگ	Mega
نیمه‌هادی اکسید فلز	Metal Oxide Semiconductor = MOS
متری	Metric
ریزکنترل‌گر	Microcontrollers
اجاق میکروویو	Microwave oven
میانی	Midrange
حداقل مشخصات طراحی	Minimum design specs
دریل کوچک (مینی‌دریل)	Minidrill
تماس تلفنی بدون پاسخ	Miss Call

CarGeek.Live

CarGeek.Live

واژه به زبان فارسی	واژه و نماد (حروف اختصاری) زبان اصلی
مدل	Model
حالت	Mode
پوشش مسی محافظ فیبر	Modified Polygon
ترمینال دو شاخه یک‌پارچه	Modular plug terminal
یک‌پارچه ـ پیمانه‌ای ـ پودمانی	Modular
یک‌پارچه ـ قابل توسعه	Modular
سیگنال‌مدوله‌کننده	Modulating signal
مدولاسیون	Modulation
مدولاتور	Modulator
قدر مطلق مقدار	Modulus
نمایشگر	Monitor
تکی ـ واحد ـ مونو	Mono
عملکرد ماس ـ فت به‌عنوان کلید	MOSFET Switching Operation
عملکرد	Most Significant Bitmsb
برد اصلی ـ برد مادر	Motherboard - Mainboard
تشخیص حرکت ـ آشکارسازی حرکت	Motion Detection
موتور	Motor
نصب	Mount
مونتاژ	Mountage
ال‌ای‌دی چند رنگ	Multi Color LED
چند اندازه‌گیر ـ مولتی متر	Multi meter
دستگاه چهارکاره ـ محصول چهارکاره (دستگاه)	Multifunction Product (MFP)
تسهیم‌کننده	Multiplexer
چند برابر ـ چندگانه	Multiple
چند شبیه‌ساز (نرم‌افزار مولتی سیم)	Multisim
بی صدا	Mute
ملی	National

واژه به زبان فارسی	واژه و نماد (حروف اختصاری) زبان اصلی
ارتباط حوزه نزدیک	Near Field Communication
فیدبک منفی	Negative Feed Back
ذخیره‌سازی تحت شبکه	Network Attached Storage (NAS)
کارت شبکه ـ کارت واسط شبکه	Network Interface Card (NIC)
ضبط و پخش تصویر شبکه‌ای	Network Video Recorder (NVR)
شبکه	Network
جدید	New
بعدی	Next
نامتقارن	No symmetry
اغتشاش	Noise
تقویت‌کنندهٔ غیرمعکوس‌کننده	Noninverting Amplifier
آشکارساز سطوح ولتاژ غیرصفر	Nonzero Level detector
به‌طور معمول بسته ـ در حالت عادی بسته	Normally Close = NC
به‌طور معمول (عادی) باز	Normally Open = NO
طبیعی ـ معمولی	Normal
نفی	NOT
مقاومت تابع حرارتی (ضریب دما منفی)	NTC = Negative Temperature Coefficient
هشت‌تایی	Octal
بهرهٔ ولتاژ حلقهٔ باز	Open Loop Voltage Gain = OL
سیستم عامل	Operating System
درجه حرارت کار	Operating Temperature Range
تقویت‌کننده عملیاتی	Operational Amplifier (OP Amp)
فیبرنوری	Optical Fiber
اختیار	Option
تزویج‌کننده نوری	Opto coupler

CarGeek.Live

CarGeek.Live

واژه به زبان فارسی	واژه و نماد (حروف اختصاری) زبان اصلی
نقطه مبدأ	Origin
یا ـ گیت منطقی یا	OR
نوسان‌ساز	Oscillator
نوسان‌نما	Oscilloscope
خروجی	Out put
راهنمای کاربر	Owner manual-user manual-instruction manual
اکسید	Oxide
نحوه بسته‌بندی	Package Typical
بسته‌بندی	Package
پدتوپد	Pad۲Pad
پَدهای اتصال در PCB	Pads
پنل	Panel
تغذیه کاغذ	Paper Feed
گیرکردن کاغذ	Paper Jam
دو سیمه ـ سیم‌های موازی	Parallel Wire
مشخصه	Parameter
قطعات الکتریکی غیرفعال	Passive Component
حسگر حرکتی مادون قرمز غیرفعال	Passive Infrared PIR
کلمه عبور	Password
چسباندن	Paste
طراحی برد مدار چاپی	PCB Design
قله ـ رأس	peak
نظیر به نظیر	Peer to Peer
پنتاوات ـ نوعی ترکیب پایه‌ها در آی‌سی	PENTAWATT
زمان تناوب ـ دوره تناوب	Period
مدولاسیون فاز	Phase Modulation
فنولی ـ مواد فنولی	Phenolic

واژه به زبان فارسی	واژه و نماد (حروف اختصاری) زبان اصلی
چهارسو (پیچ‌گوشتی چهارسو)	Philips
پیچ‌گوشتی چهارسو	Philips
قطعه‌گذاری	Pick and Place
غلتک کشنده کاغذ	Pick up Roller
شکل پایه ـ ترکیب پایه‌های آی‌سی	Pin Configuration
پین هدر	pin header
ولتاژ بحرانی	Pinch off Voltage= VP
نگهدارنده پایه پین‌هدر پایه مخصوص برای ساخت اتصال	PinHeader
دوربین پین هول یا سوزنی	Pinhole – needle
پایه خروجی	Pinout
محل‌های مختلف	Place Mixed
چیدمان	Placement
نمایشگر پلاسما	Plasma Display Panel
دم‌باریک ـ انبردست	Plier
دو شاخه	Plug
قطب	Pole
چندضلعی چندوجهی	Polygon
آینه چندوجهی	Polygonal Mirror
باز خورد مثبت ـ فیدبک مثبت	Positive Feed Back
مثبت	Positive
تقویت‌کننده قدرت	Power Ampilifer
برد تغذیه	Power Board
تلفات توان	Power Dissipation
اصلاح ضریب قدرت	Power Factor Correction (PFC)
ضریب توان	Power factor
ماس‌فِت قدرت	Power mosFET
منبع تغذیه	Power supply

CarGeek.Live

CarGeek.Live

واژه به زبان فارسی	واژه و نماد (حروف اختصاری) زبان اصلی
توان ـ علامت اختصاری توان	P
پیش‌تقویت‌کننده	Preamplifier
تقدم	preference
کاملاً صیقلی شده	Premium Glossy
ابتدایی ـ اولیه	Primary
سرویس دهنده چاپ	Print Server
صفحه مدارچاپی	Printed Circuit Board (PCB)
چاپگر	Printer
فرایند	Process
ترانزیستور تک قطبی قابل برنامه‌ریزی	Programmable UniJunction Transistor = PUT
برنامه‌ریزی شده	Programmed
دستگاهی برای بارگذاری یا انتقال برنامه به میکروکنترلر برنامه‌ریز	Programmer
برنامه ـ برنامه‌نوشتن	Program
پروژه	Project
نمونه اولیه ساخت	Prototype
شبکه عمومی تلفن	Public Switched Telephone Network (PTSN)
پمپ	pump
دکمه فشاری، شستی	push bottom
سوکت فشاری	push type socket
امواج مادون قرمز غیر فعال	Pyroelectric (“Passive”) InfraRed - PIR
کوادراک (ترکیب دیاک و ترایاک)	Quadrac
کنترل کیفیت	Quality Control - QC
ضریب کیفیت	Quality Factor - Q
محفظه ـ قفسه	Rack

واژه به زبان فارسی	واژه و نماد (حروف اختصاری) زبان اصلی
فناوری شناسایی بی‌سیم	Radio Frequency Identification and Detection (RFID)
موج دندانه اره‌ای ـ شیب‌دار	ramp
دستیابی به حافظه به‌صورت تصادفی حافظه موقتی	Random Access Memory - RAM
محدوده حوزه	Range
حافظه خواندنی	Read Only Memory - ROM
فیلتر واقعی	Real filter
دنیای واقعی	Real wolrd
گیرنده	Receiver
قابل شارژ ـ شارژپذیر	Rechargeable
شناسایی ـ تشخیص	Recognition
منطقه‌ای	Regional
ثبات ـ ثبت کردن	Register
بازپخش کردن ـ تقویت کردن	Relay
جابه‌جایی	Relocation
کنترل از راه دور	Remote Control
تعمیر کردن	Repair
گزارش	Report
بازگرداندن به حالت اولیه	Reset
مقاومت‌ایستادگی‌خاصیت‌مقاومتی	Resistance
قابلیت مقاومت ـ مقاومت ویژه	Resistivity
مقاومت ـ وسیله مقاومتی در مقابل الکتریسیته	Resistor
کیفیت	Resolution
فرکانس رزونانس فرکانس تشدید	Resonance Frequency
راه‌اندازی مجدد	Restart
بازگشت اشعه	Retrace
نوار ـ روبان	Ribbon
حلقوی ـ حلقه	Ring

CarGeek.Live

CarGeek.Live

واژه و نماد (حروف اختصاری) زبان اصلی	واژه به زبان فارسی
Ripple	ضربان
Roller	غلتک
Root Mean Square (RMS)	ریشه میانگین مربع، مقدار مؤثر
Rotate Left (Ctrl+L)	چرخش به چپ
Rotate Right (Ctrl+R)	چرخش به راست
Rotation	چرخش دوران
Routing Layers	لایه‌های مسیریابی
Routing Ruls	قوانین مسیریابی
Run	راه‌اندازی راندن پیمودن به‌کار انداختن
Saturation	اشباع
Save	ذخیره
saw tooth wave	موج دندانه‌ارهای
Scanner	پویشگر ـ اسکنر
scanning	جاروب کردن مرور کردن
Scheduling	زمان‌بندی
Schmitt Trigger	چهار گوش‌کننده
SCR Equivalent Circuit	مدار معادل ـ اس‌ـسی‌ـآر
screw driver	آچار پیچ‌گوشتی
screw	پیچ
sealing joint	آب‌بندی
secondary	ثانوی ـ ثانویه
Self Bias	بایاس سرخود
Self-Fault finding	خودعیب یاب
Semiconductor	نیمه‌هادی
Sensor	حس‌گر ـ سنسور
Separation Pad	پد جداسازی
Service Manual	راهنمای سرویس و تعمیر دستگاه
Servo motor	نوعی موتور قابل کنترل

واژه و نماد (حروف اختصاری) زبان اصلی	واژه به زبان فارسی
Set Reset Flip Flop = SR	ذخیره‌سازی نوع RS ـ فلیپ فلاپ نوع RS
Setup	برپاکردن ـ تنظیم کردن ـ مستقر کردن
Seven segment (۷ Seg)	۷ قطعه‌ای
Seven segment Display	نمایشگر هفت قطعه‌ای
Shading plate	صفحه سایه‌دار
Shaft	محور
Sheeted scanner	اسکنر کاغذکش خودکار
Shielded twisted pair (STP)	کابل دو زوج به‌هم پیچیده شیلد شده
shield	سپر ـ حفاظ الکتریکی
Shift registers	شیفت رجیسترها
Shockley diode	دیود شاکلی
Short circuit	مدار اتصال کوتاه ـ اتصال کوتاه
Short cut (SG)	میان‌بر
Signal Generator (SG)	مولد سیگنال
Signal Tracing	ردیابی سیگنال
Signal	علامت نشان
Silence Alarms Sounders	ساکت کردن صدای آژیر
Silence fault sounders	هشداردهنده عیوب حالت خاموشی
Silicon controlled Rectifier - SCR	یکسو ساز کنترل شده سیلیکونی
Silicon controlled Switch - SCS	کلید قابل کنترل سیلیکونی
Silicon universal Switch - SuS	کلید عمومی سیلیکونی ـ قطعه الکترونیک صنعتی
Silver	نقره
Simulation	شبیه‌سازی
Single Pole Single Through (SPST)	تک پل یک راهه

CarGeek.Live

CarGeek.Live

واژه به زبان فارسی	واژه و نماد (حروف اختصاری) زبان اصلی
یکی ـ تک ـ تکی	Single
آژیر	Siren
راهبردهای مسیریابی موقعیت	Situs Routing Strategies
اندازه	Size
ترمینال کشویی	slide type terminal
تیغه تخت دو سو	slot flat - blade
بردهای شیاری	Slot Board
شیار تخت	slot flat
فیوز قطع با تأخیر (کند کار)	slow blow fuse
کند	slow
خانه هوشمند	Smart home
زمان‌سنج هوشمند	Smart Timer
قطعه نصب سطحی	Smd - Surface
پریز ـ حفره ـ جا	Socket
لحیم‌کاری نرم یا سست	Soft soldering
نرم	Soft
پیل خورشیدی (سلول)	Solar cell
انرژی خورشیدی	Solar Energy
نوع قابل لحیم‌کاری	Solder type
لحیم‌کاری	Soldering
لحیم	Solder
شیربرقی	Solenoid Valve
رله حالت جامد	Solid state relay
سیم مفتولی	Solid wire
سیم رشته‌ای مفتولی	Solid/strand wire
استحکام	Solidity rigidity
منبع تحریک، منبع راه‌اندازی	Source trigger
سرچشمه ـ منبع ـ مأخذ	Source
دوربین گنبدی با سرعت بالا	Speed Dome

واژه به زبان فارسی	واژه و نماد (حروف اختصاری) زبان اصلی
موتور هرزگرد	Spin Motor
جداکننده	Splitter
غلتک چاپ	Spool Print
کلید شستی یک پل یک راهه	SPST Push Button
موج مربعی	square wave
مدار چهارگوش‌کننده	Squaring Circuit
تثبیت کننده	Stabilizer
آماده به کار	Stand by
استاندارد	standard
موتور پله‌ای	Stepper Motor
استریو چند باندی	Stereo
شبکه ذخیره‌سازی محلی	Storage Area Network
درجه حرارت نگهداری در انبار	Storage Temperature
نام دانش‌آموز	Student Name
صدای خیلی بم	Subwoofer
حاصل جمع	Sum
ابررسانا	super conductor
قطعه نصب‌سطحی	Surface Mount Device (SMD)
قابلیت افزایش ناگهانی توان یا ولتاژ	Surge capability
صدای فراگیر	Surround Sound
جاروب کردن مرور کردن	Sweeping
رگولاتورهای کلیدزنی	Switching Regulator
کلید ـ سوئیچ	switch
نماد	Symbol
قرینه‌سازی ـ هم‌سنجی ـ هم‌آراستگی	symmetry
هم زمانی	synchronization
زوج زیکلای	Sziklai Pair
جدول بررسی و جست‌وجو	Table Look up = LUT

CarGeek.Live

CarGeek.Live

واژه و نماد (حروف اختصاری) زبان اصلی	واژه به زبان فارسی
Tag	برچسب
Tap off	تقسیم‌کننده (آنتن مرکزی)
Task	تکلیف کاری ـ کار
Tele	دور
Terminal	پایانه
Text	متن
Thermal conductivity	هدایت حرارتی
Thermal Printer	پرینتر حرارتی
Thermistor	مقاومت تابع حرارت
Thermo fuse	فیوز حرارتی
Thermostat	تنظیم کننده دما
Thread lengtht	طول رزوه
Thread pitch	نوع دنده و گام
Through hole	ازمیان حفره
Through	از میان مسیر از وسط راه
Thyristor	تریستور قطعه الکترونیک صنعتی
Tilt	چرخش عمودی
Time	زمان
Timing Belt	تسمه تایم
Tiny	باریک نازک کوچک
Toner	پودر شارژ
Too much solder	لحیم خیلی زیاد
Tools degniredlos	ساختمان قلع‌کش
Tools	ابزار
Trace	نشان ردیابی
Track	مسیر

واژه و نماد (حروف اختصاری) زبان اصلی	واژه به زبان فارسی
Track	خط ارتباطی
Transfer Roller	غلتک انتقالی
Transient	گذرا زودگذر
Transistor Configuration	آرایش‌های ترانزیستور
Transmission Lines	خطوط انتقال
Transmitter	فرستنده
Treble	فرکانس زیر (صوت)
Trial	نمونه‌آزمایشی‌با توانایی‌محدود
Triangle wave	موج مثلثی
Triode Alternating current - TRIAC	تریود جریان متناوب
triple	سه سه تایی
Troubleshooting flow chart	فلوچارت عیب‌یابی
Troubleshooting	رفع عیب (تعمیر)
True	درست
Tweeter	صدای زیر
Twisted Pair	زوج به هم تابیده
Typ = Typical	متعارف
Typical Application	کاربردهای متداول
Unbalanced Line	خط نامتعال
Uni Junction Transistor = UJT	ترانزیستور تک اتصالی ترانزیستور تک قطبی
unipolar	تک‌قطبی
Universal Serial Bus (USB)	گذرگاه سری عمومی
Unlimited	نامحدود
Unpopulated	جای‌گذاری قطعات

CarGeek.Live

CarGeek.Live

واژه به زبان فارسی	واژه و نماد (حروف اختصاری) زبان اصلی
برنامه‌ریزی نشده	Unprogrammed
کابل بدون محافظ مغناطیسی	Unshielded Twisted Pair (UTP)
خطوط مسیریابی نشده	Un-Routed Net
پایه‌های متصل نشده	Un-Connected Pin
بارگذاری	UPLOAD
نام کاربری	Username
اشعه فرا بنفش	UV
مکش یا ایجاد خلأ	Vaccum
متمرکزکننده قابل تغییر (فوکوس‌کننده قابل تغییر)	Varfocal
متغیر	Variable
جریان متغیر	Variable current
مقاومت متغیر	Variable resistor
برد هزارسوراخ	Veroboard
نسخه متن	Version
نمایشگر ـ پرده نمایش	Video Wall
چشم‌انداز	View
بنفش	violet
مجازی	virtual
بایاس با مدار تقسیم‌کننده و ولتاژ مقاومتی	Voltage Divider Bias
افت ولتاژ	Voltage drop
دنباله‌رو ولتاژ	Voltage follower
تثبیت‌کننده ولتاژ	Voltage Regulator
ولتاژ یا اختلاف پتانسیل	Voltage

واژه به زبان فارسی	واژه و نماد (حروف اختصاری) زبان اصلی
ولتاژ مؤثر	V_{RMS}
آب به سمت پایین جریان می‌یابد	water flows down pods
آب به سمت بالا پمپ می‌شود	Water is pumped to top
مخزن آب	Water reservoir
موج‌بر مخابراتی	Waveguide
نوسان‌ساز پل وین	Wein Bridge Oscillator
محدوده وسیع حرکتی	Wide Dynamic Range (WDR)
پهن	Wide
پهنای باند	Width
سیم‌پیچ	Winding
ترمینال تطبیق‌دهنده	Wire adaptor terminal
اتصال‌دهنده سیم	Wire connector
سیم‌چین	Wire cutter
اتصال مهره سیم	Wire nut connector
کفشک سیم	Wire shseo
سیم لخت‌کن	Wire striper
حالت فعال	Wol Active
صدای بم	Woofer
واژه	Word
میزکار	Workbench
ولتاژ کار	Working Voltage (WV)
خیلی بزرگ	XMega
زرد	Yellow
آشکارساز عبور از صفر	Zero Crossing Detector
بزرگ‌نمایی	Zoom

CarGeek.Live

CarGeek.Live

نرم‌افزار Phet

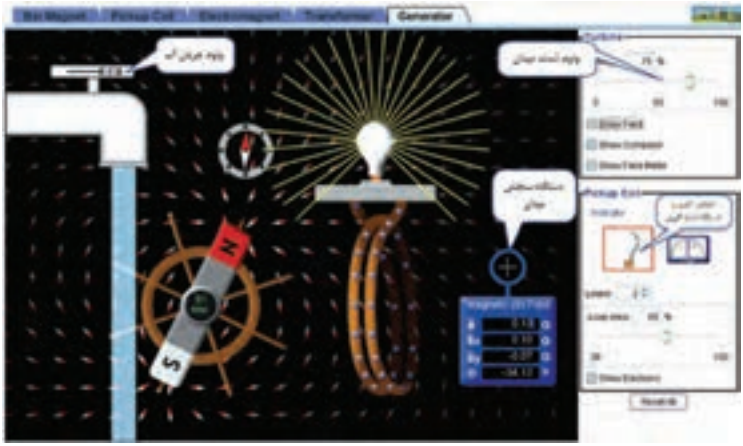

نرم‌افزار رایگان Phet نرم افزاری است که در آن آزمایش‌های علوم‌پایه از جمله مبانی برق به نحوی جالب و بر مبنای آخرین دستاوردهای محققان طراحی و شبیه‌سازی شده است و بر پایه نرم‌افزارهای فلش و جاوا برنامه‌نویسی و اجرا می‌شود. این نرم‌افزار به هنرجویان کمک می‌کند تا بتوانند مسائل علمی غیر قابل لمس را در محیطی پویا و با استفاده از گرافیک و کنترل‌های حسی با فشردن دگمه‌های نرم افزاری مشاهده نمایند. در این نرم‌افزار با تغییر مشخصه‌ها در آزمایش‌های مختلف می‌توان نتایج را از دیدگاه پژوهشی مستقیماً مطالعه کرد. هنرجویان با استفاده از این نرم‌افزار درک درست و تصویر ذهنی ماندگارتری از موضوع آموزشی مورد نظر را پیدا می‌کنند. نرم‌افزار Phet تعاملی است و با ارائه بیش از ۱۲۰ شبیه‌سازی، در زمینه‌های مختلف به درک علمی‌مفاهیم کمک می‌کند. این نرم‌افزار بخش فارسی نیز دارد. شکل ۱ نماد دسترسی به سایت نرم‌افزار Phet و تصویر شبیه‌سازی شده مولد را نشان می‌دهد.

شکل ۱ــ نرم افزار phet

موتورهای محاسبه‌گر

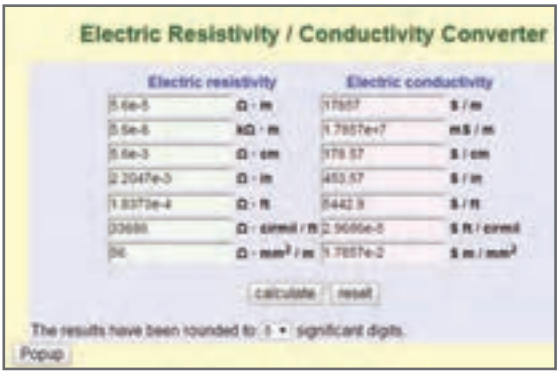

در شبکه‌های مجازی، محاسبه‌گرهای مجازی مختلفی برای محاسبه مقاومت و هدایت مخصوص رساناهای مهم وجود دارد (شکل‌های ۲، ۳ و۴) سه نمونه محاسبه‌گر را نشان می‌دهد. این محاسبه گرها قابل بارگیری از اینترنت است.

شکل ۲

CarGeek.Live

CarGeek.Live

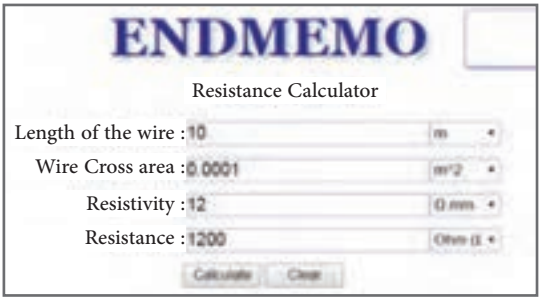

شکل ۳

Resistance formula is:

$R = \rho L/A$

Where :

ρ : Resistivity constant of the material, in Ω m

L : Length of the wire, in meter

A : Cross sectional area of the wire, in m^2

R : Resistance, in ohms (Ω)

شکل ۴

موتورهای محاسبه‌گر قطعات SMD

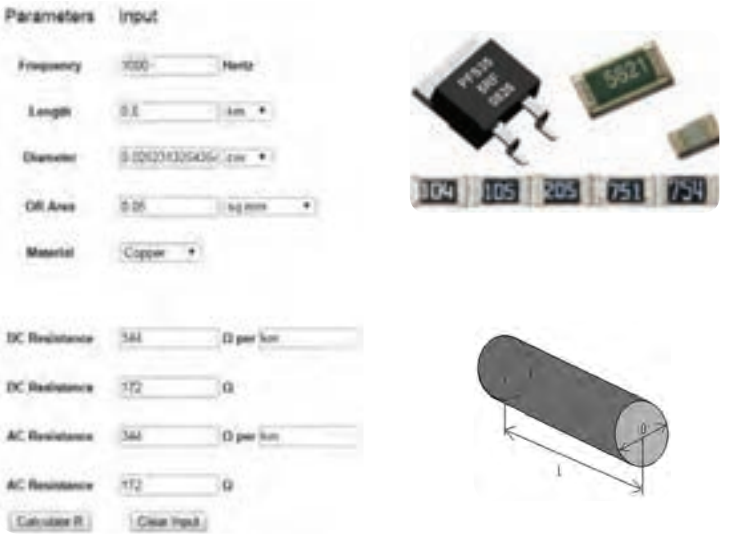

قطعات SMD پایه‌دار به گونه ای ساخته شده‌اند که نیاز به عبور از حفره ندارند و مستقیماً روی بُرد مدار چاپی نصب می‌شوند. همچنین این مقاومت‌ها را به صورت چندتایی در یک بسته قرار می‌دهند که آن را «آرایه چندتایی» (array) می‌نامند. برخی از مقاومت‌های SMD را به صورت بدون استفاده از لحیم‌کاری مستقیم (solderless) می‌سازند. نصب این مقاومت‌ها نیاز به دستگاه‌های مخصوص و کوره حرارتی دارد، در شکل ۵ یک نمونه موتور محاسبه‌گر قطعات SMD را مشاهده می‌کنید.

شکل ۵ ـ مشخصات چند نمونه مقاومت SMD

CarGeek.Live

CarGeek.Live

نرم افزار مولتی سیم

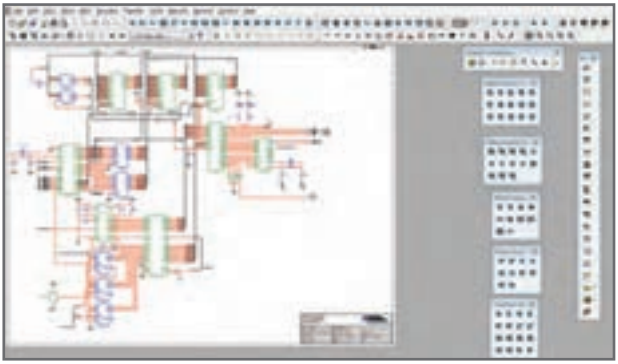

نرم‌افزار مولتی‌سیم در حقیقت یک آزمایشگاه مجهز الکترونیک را به‌صورت مجازی و گرافیکی روی صفحه مانیتور کامپیوتر در اختیار کـاربر قـرار می‌دهد. در محیط این نـرم‌افزار تمام قطعات اصلی الکترونیک در نـوار ابزارهـای مختلف تعریف شده است. بـرای تـرسیم نقشه فنی (شماتیک ـ Schematic) مدار ابتدا قطعات لازم را به ترتیب انتخاب می‌کنید و آنها را به میز کار مجازی (Workbench) انتقال می‌دهید، سپس با تنظیم مشخصه‌های هر یک از قطعات و برقراری اتصال بین آنها با استفاده از موس، رسم مدار به صورت شماتیک کامل می‌شود. در مرحله بعد دستگاه‌های اندازه‌گیری مناسب را انتخاب و آن‌ها را به نقاط لازم متصل می‌کنید. در مرحله آخر مدار راه‌اندازی شده و به تجزیه و تحلیل مدار می‌پردازید. دستگاه‌های اندازه‌گیری به صورت گرافیکی و شبیه‌سازی برخی از قطعات به صورت سه‌بعدی (3D) و دستگاه‌های پیشرفته واقعی مانند مولتی‌متر دیجیتال، فانکشن ژنراتور و اسیلوسکوپ نیز در این نرم افزار وجود دارد که سبب جذاب‌تر شدن آن می‌شود. در (شکل۶) محیط این نرم‌افزار را مشاهده می‌کنید. نرم‌افزار مولتی‌سیم تا حدودی توانایی تحلیل فیزیکی و ریاضی مدارهای الکترونیک و ترسیم مدارهای چاپی را نیز دارد.

شکل۶ـ نرم افزار مولتی سیم

رمز «عدد ـ حرف»

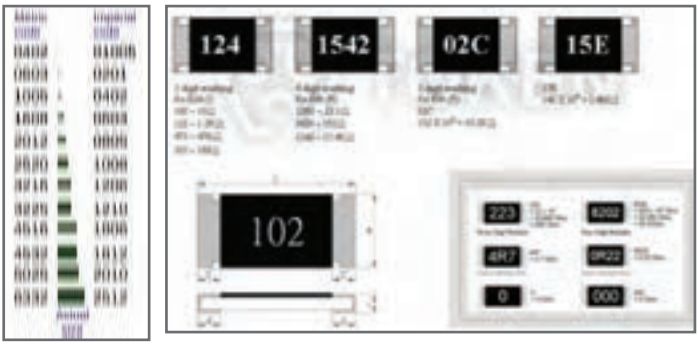

نمونه‌های دیگری از رمز «عدد-حرف» و ابعاد در مقاومت‌های SMD، (شکل۷).

شکل۷ـ نمونه دیگری از رمز «عدد- حرف»

CarGeek.Live

CarGeek.Live

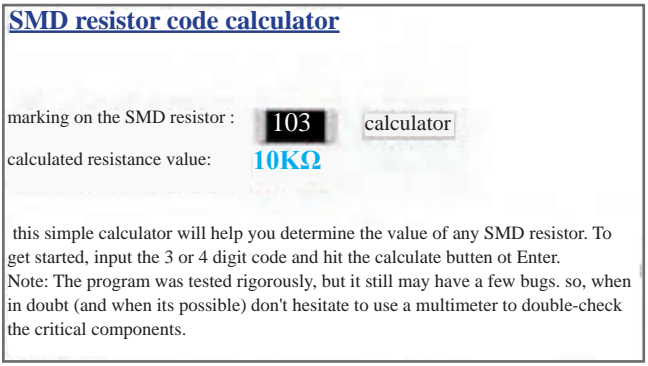

نمونه‌ی دیگری از محاسبه‌گر مقاومت‌های SMD را در (شکل۸) مشاهده می‌کنید.
برای کسب اطلاعات بیشتر به کتاب‌های آزمایشگاه اندازه‌گیری کد ۳۵۹/۹۴ و مبانی الکتریسیته کد ۶۰۴/۷ و الکترونیک پایه کد۶۰۹/۱۷ چاپ سال ۱۳۹۴ مراجعه کنید.
این کتاب‌ها از سایت http://chap.sch.ir/ قابل بارگیری است.

شکل۸ ـ نمونه دیگری از محاسبه‌گر مدار

Pcb trace width calculator

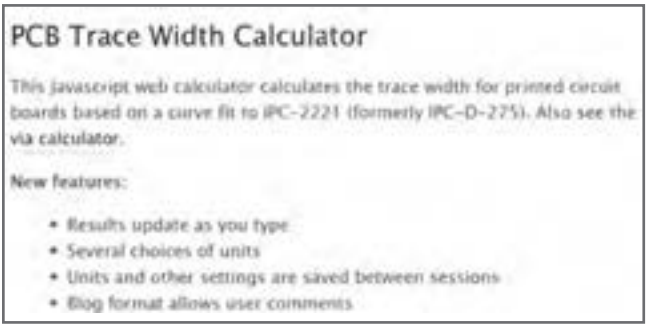

در رسانه‌های مختلف علمی، محاسبه‌گرهای پهنای نوار چاپی وجود دارد که با مراجعه به آن می‌توانید پهنای نوار را محاسبه کنید. در (شکل۹) نمونه‌ای از محاسبه‌گرها را مشاهده می‌کنید.

شکل ۹

CarGeek.Live

CarGeek.Live

Current	10	Amps
Thickness	4	mm ▾

Optional Inputs:

Temperature Rise	10	Deg C ▾
Ambient Temperature	25	Deg C ▾
Trace Length	1	inch ▾

Results for Internal Layers:

Required Trace Width	0.164	mm ▾
Resistance	0.000685	Ohms
Voltage Drop	0.00685	Volts
Power Loss	0.0685	Watts

Results for External Layers in Air:

Required Trace Width	2.48	mil ▾
Resistance	0.00178	Ohms
Voltage Drop	0.0178	Volts
Power Loss	0.178	Watts

شکل ۱۰

CarGeek.Live

CarGeek.Live

نصب نرم‌افزار

آماده‌سازی اولیه

نرم‌افزار آلتیوم دیزاینر را خریداری یا دانلود می‌کنیم. سپس وارد محیط نرم‌افزار شده و فایل Altium. EXE را اجرا می‌کنیم تا پنجره شکل ۱۱ ظاهر شود.

این پنجره بیان می‌کند که نرم‌افزار آماده نصب بر روی رایانه شما است.

اکنون باید زبان مورد نظر جهت نصب را انتخاب کنیم. این زبان به‌صورت پیش‌فرض روی انگلیسی قرار دارد. آن را تغییر نمی‌دهیم. سپس باید تیک عبارت I accept the agreement را فعال کنیم تا قرارداد نصب را بپذیریم. با این کار شما موافقت خود را با نصب نرم‌افزار بر روی سیستم خود اعلام می‌کنید، شکل ۱۲.

بر روی Next کلیک می‌کنیم تا پنجره شکل ۱۳ ظاهر شود.

در این مرحله تمام تیک‌های موجود در این پنجره را فعال می‌کنیم تا تمامی امکانات آلتیوم آماده نصب شوند. سپس بر روی دکمه Next کلیک می‌کنیم تا وارد مرحله تعیین مسیر نصب شویم، شکل ۱۳.

در این مرحله بهتر است مسیر پیش‌فرض نرم‌افزار را تغییر ندهیم. این مسیر مانند شکل ۱۴ روی درایو C رایانه و در پوشه Program Files قرار گرفته است.

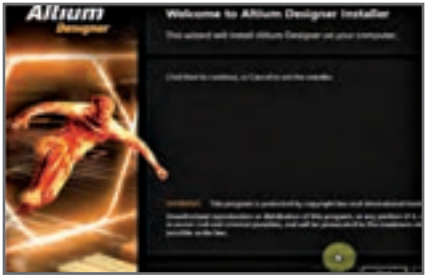

شکل ۱۱ ـ پنجره خوش آمد گویی

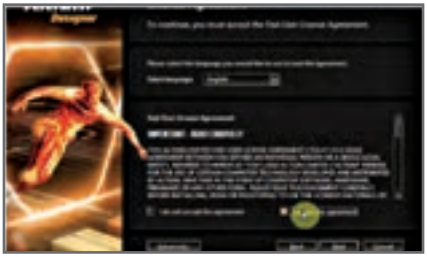

شکل ۱۲ ـ پذیرفتن قرارداد نصب

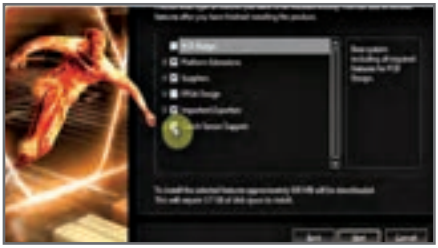

شکل ۱۳ ـ افزودن امکانات طراحی مانند FPGA و سنسورهای لمسی

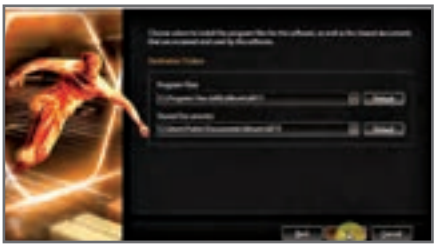

شکل ۱۴ ـ تعیین مسیر نصب نرم‌افزار

CarGeek.Live

CarGeek.Live

فرایند اجرای نصب

با انتخاب گزینه Next در شکل ۱۵، ظاهر می‌شود. در این مرحله، نرم‌افزار اعلام می‌کند که برای نصب آماده است. کافیست گزینه بعدی (next) را انتخاب کنیم تا نصب ادامه یابد.

در ادامه مراحل نصب، پنجره آغاز نصب ظاهر می‌شود، شکل۱۶.

در شکل‌های ۱۷ و ۱۸ ادامه مراحل نصب را مشاهده می‌کنید.

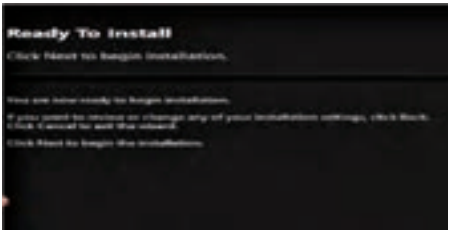

شکل ۱۵ ــ آمادگی برای نصب

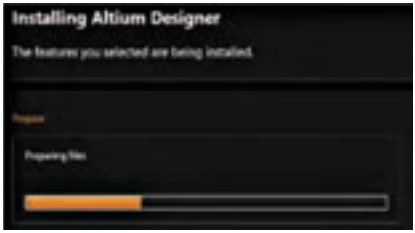

شکل ۱۶ ــ پنجره آغاز نصب نرم‌افزار

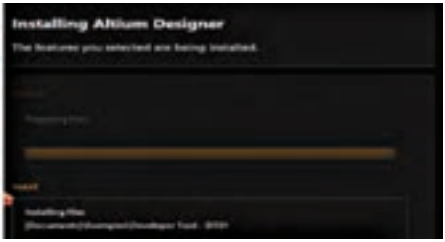

شکل ۱۷ــ نصب فایل‌های اصلی

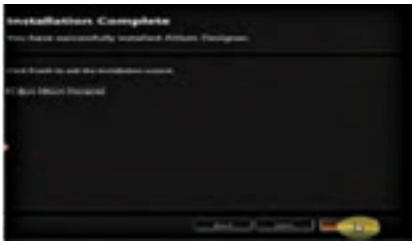

شکل ۱۸ ــ پنجره نشان‌دهنده پایان نصب

رجیستر کردن برنامه

بازکردن حساب کاربری

پس از اینکه نصب نرم‌افزار به پایان رسید آن را اجرا کرده و از نوار منو بر روی گزینه DXP کلیک می‌کنیم.

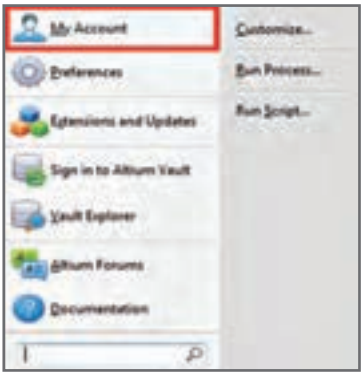

طبق شکل ۱۹ پنجره «حساب کاربری من» باز می‌شود. در این پنجره گزینه My Account (حساب کاربری من) را انتخاب می‌کنیم.

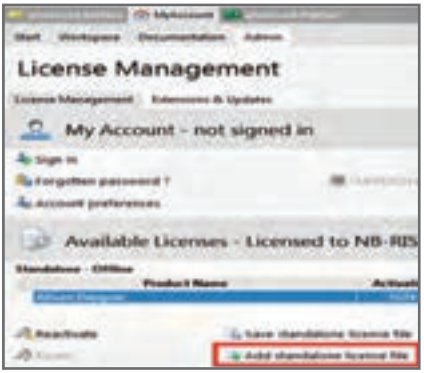

در مرحله بعد پنجره مربوط به لایسنس (مجوز نصب قانونی برنامه) باز می‌شود. در شکل ۲۰ پنجره مدیریت جواز نصب را مشاهده می‌کنید.

اکنون باید جواز نصب قانونی برنامه را طبق مقررات تعریف شده به آن معرفی کنیم تا برنامه رجیستر (ثبت قانونی) شود.

شکل ۱۹ــ پنجره حساب کاربری من

CarGeek.Live

CarGeek.Live

شکل ۲۰ـ پنجره مدیریت جواز نصب

برای این‌کار ابتدا در پنجره My Account بر روی گزینه Add standalone license file کلیک چپ می‌کنیم.

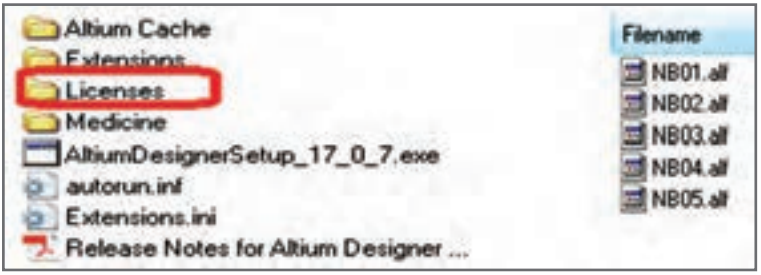

سپس یکی از فایل‌های license را که با همین نام در پوشه‌های مربوط به فایل‌های اصلی نرم‌افزار قرار دارد به برنامه معرفی می‌کنیم. برای این کار کافیست بر روی یکی از فایل‌های موجود در این پوشه با پسوند alf کلیک کنیم تا طبق شکل ۲۱ برنامه رجیستر شود.

شکل ۲۱ ـ انتخاب فایل جواز نصب

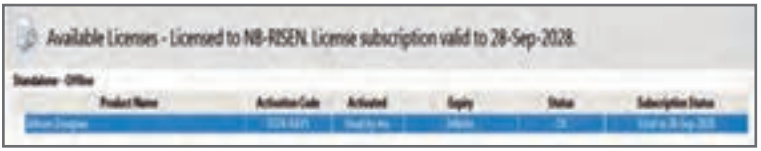

پس از اینکه برنامه رجیستر شد، پیامی مشابه شکل ۲۲ در پنجره My Account و در قسمت License Available مشاهده می‌شود. حتماً به این پیام توجه کنید. اگر برنامه درست فعال شده باشد، باید پیام نمایش داده شود. مثلاً شکل ۲۲ نشان می‌دهد که برنامه تا ماه سپتامبر ۲۰۲۸ رجیستر شده است و از تمامی امکانات آن می‌توان استفاده کرد.

شکل ۲۲ ـ پنجره نشان‌دهنده وضعیت ثبت قانونی نرم‌افزار

در تمامی مراحل نصب از آغاز تا پایان نباید به اینترنت متصل باشید در غیر این صورت فرایند نصب دچار اختلال خواهد شد.

CarGeek.Live

CarGeek.Live

راه‌های دریافت نرم‌افزارها

دریافت از طریق اینترنت

این نوع نرم‌افزارها از طریق سایت‌های اینترنتی داخلی و خارجی قابل دریافت هستند. همچنین در فروشگاه‌های نرم‌افزار نیز عرضه می‌شوند.

اکثر سایت‌ها، نرم‌افزارهای خود را به‌صورت فایل‌های فشرده در سرور(Server) خود قرار می‌دهند و باید پس از بارگیری، آنها را از حالت فشرده خارج کنیم تا بتوانیم به فایل‌های اجرایی آن دسترسی داشته باشیم.

به دلیل حجم بالای نرم‌افزارها معمولاً آنها را به چند بخش تقسیم کرده و بر روی سرورها بارگذاری می‌کنند، بنابراین باید پس از بارگیری، آنها را کنار یکدیگر قرار دهیم و از حالت فشرده خارج کنیم تا به همه فایل‌های نصبی نرم‌افزار دسترسی داشته باشیم.

نکاتی چند درباره کاربرد نرم‌افزار

چند نکته کلیدی

در صورتی که بخواهیم در هنگام قرار دادن قطعات در محیط شماتیک یا محیط PCB، آنها را بچرخانیم کافیست هم‌زمان با ورود قطعه مورد نظر به محیط کار، کلید خط فاصله صفحه کلید رایانه (Back Space) را فعال کنیم. با هر بار فعال کردن، قطعه مورد نظر ۹۰ درجه در خلاف جهت عقربه‌های ساعت می‌چرخد.

برای سیم‌کشی می‌توانیم از منوی Place گزینه Wire را انتخاب کنیم یا از طریق جعبه ابزارهای کاربردی ابزار Place Wire را انتخاب کنیم.

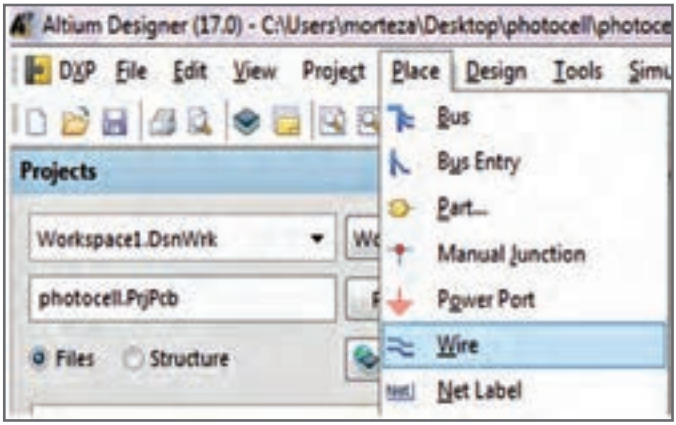

دقت کنید که پس از کشیدن هر خط ارتباطی بین دو پایه مشخص، برای سیم‌کشی قطعات بعدی، دوباره باید ابزار سیم‌کشی را انتخاب کنیم، شکل۲۳.

شکل ۲۳ــ آوردن ابزار سیم‌کشی از منوی Place

اگر قرار است چند سیم به یکدیگر متصل شوند باید محل تقاطع این خطوط با یک دایره توپر مشخص شود.

CarGeek.Live

CarGeek.Live

آموزش ترسیم خطوط مورب

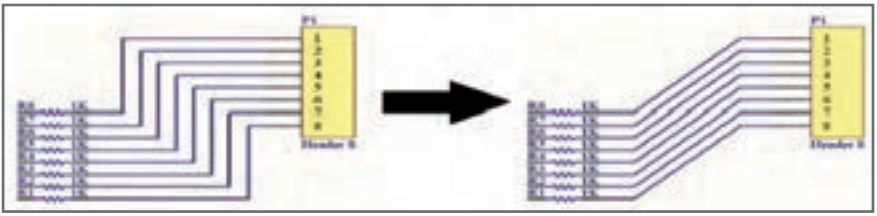

از آنجا که ترسیم نقشه فنی شماتیکی زیبا و در عین حال ساده از اهمیت ویژه‌ای برخوردار است، گاهی اوقات ضرورت ایجاب می‌کند خطوط مورب با زاویهٔ ۴۵ درجه ترسیم کنیم. برای این منظور هنگام ترسیم خطوط طبق شکل ۲۴ از کلیدهای ترکیبی Shift+Space استفاده می‌کنیم.
اگر بخواهیم خطوطی با زاویه دلخواه ترسیم کنیم با نگه داشتن کلیدهای Shift + Space می‌توانیم زاویه دلخواه را برای خط مورد نظر تنظیم کنیم، سپس با کشیدن اشاره‌گر ماوس بر روی صفحه، خط مورد نظر را بکشیم. در نهایت پس از رهاکردن کلیک چپ ماوس، خط ترسیم خواهد شد. با سه بار فعال کردن Shift+Space این کلیدها به حالت پیش‌فرض یعنی به زاویه ۹۰ درجه برمی‌گردد.

شکل ۲۴ـ ترسیم خطوط مورب

نت‌گذاری خطوط (Net)

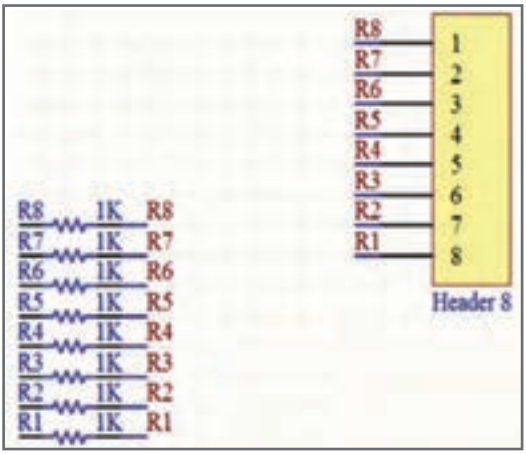

برای مشخص سازی و متمایز ساختن خطوط کشیده شده در نقشه فنی (شماتیک) و کاربردهایی که بعداً در PCB مورد نیاز است، از فناوری «نت‌گذاری» خطوط استفاده می‌شود. برای نت‌گذاری خطوط، از منوی Place گزینه Net Lable را انتخاب می‌کنیم، سپس مکان‌نما را بر روی خط مورد نظر قرار می‌دهیم تا ضربدر قرمز رنگ ظاهر شود.
با کلیک چپ ماوس، نت به خط مورد نظر متصل می‌شود. حالا با دوبار کلیک‌کردن بر روی نت می‌توان نام آن را عوض کرد. همچنین می‌توان هنگام آوردن نت به محیط شماتیک کلید TAB را فشار داده و در قسمت Properties نام مورد نظر مثلاً R۱ را بنویسیم، شکل ۲۵.

شکل ۲۵ـ نت‌گذاری خطوط ارتباطی

CarGeek.Live

CarGeek.Live

نوع فونت، اندازه، رنگ و زاویه چرخش نت در این صفحه قابل تنظیم است.
در نقشه‌های بسیار پیچیده، که قطعات به راحتی پیدا نمی‌شوند، روش نت‌گذاری باعث سر درگمی کاربر در پیداکردن مسیر سیم‌کشی می‌شود. برای مقابله با این مشکل از روش باس‌گذاری استفاده می‌شود.
باس گذاری خطوط را متمرکز می‌کند و در جایی که باید خط خارج شود آن را خارج کرده و به پایه مربوطه متصل می‌کند. با این روش در مدارهای پیچیده، کاربر به‌راحتی با دنبال‌کردن مسیر خطوط و توجه به نت‌های مشخص شده، مسیر سیم و در نهایت قطعه مورد نظر را در نقشهٔ فنی پیدا می‌کند.

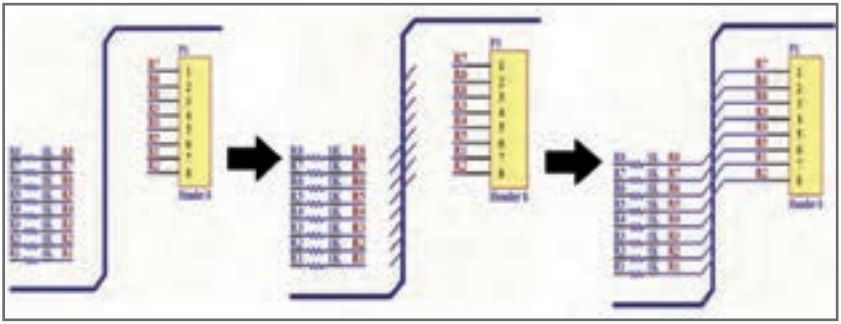

گاهی اوقات مسیر اتصال متفاوت است. مثلاً، اتصال پایه‌های خروجی یک آی‌سی با اتصال پایه‌های یک پین هدر که قرار است به آن متصل شود متفاوت است. این تفاوت سبب ایجاد بی‌نظمی‌می‌شود. برای این کار روی کلید کلیک کنید. سپس مسیری که می‌خواهید باس از آنجا عبور کند را مشخص کنید. در این حالت مهم نیست که سر و ته باس حتماً به جایی یا قطعه‌ای متصل باشد. مهم این است که طبق شکل ۲۶ از نزدیکی قطعه عبور کند.
سپس روی کلید کلیک می‌کنیم تا ابزار باس انتری (Bus Entry) انتخاب شود. حالا جلوی پایه‌های قطعهٔ مورد نظر باس انتری‌ها را به خط باس آدرس متصل می‌کنیم و بعد خطوطی که نت‌گذاری شده‌اند را به سر دیگر این باس انتری‌ها متصل می‌کنیم، شکل ۲۶.

شکل ۲۶ــ روش کشیدن باس و اتصال باس انتری

مرتب چیدن قطعات

گاهی اوقات در برخی از مدارها مثلاً اتصال مقاومت به پایه‌های یک آی‌سی، یک باس نیاز است تا تعداد زیادی مقاومت یا هر قطعه دیگری را در فواصل منظم و با نام‌گذاری دقیق به‌صورت پشت سر هم بچینیم. این کار با توجه به نزدیک بودن پایه‌های آی‌سی‌ها مشکل است. شاید بگویید می‌توانیم قطعات را یکی یکی بچینیم، نوشته‌های اضافی را حذف و قطعات را جاگذاری کنیم. این کار سبب اتلاف وقت می‌شود.
برای این منظور ابتدا فقط یک قطعه را در نقشه فنی وارد می‌کنیم. سپس نوشته‌های اضافه را با روش‌های توضیح داده شده حذف می‌کنیم. در ادامه بقیه نوشته‌ها را به شکلی منظم و دلخواه قرار می‌دهیم.

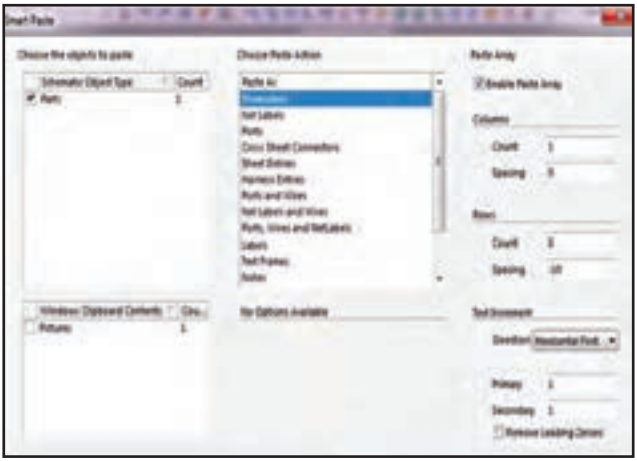

سپس قطعه مورد نظر را انتخاب کرده و کلیدهای Ctrl+X را فعال می‌کنیم. کلیدهای Ctrl+Shift+V را فشار می‌دهیم و به آدرس Edit/Smart Paste می‌رویم تا شکل ۲۷ ظاهر شود.
در قسمت paste Array تیک گزینه Enable Paste Array را می‌زنیم. حالا باید تعداد

CarGeek.Live

CarGeek.Live

ستون‌های قطعات و تعداد سطرها (در این مثال مقاومت‌ها) را مشخص کنیم. برای این منظور در قسمت ستون‌ها (Columns) و تعداد (Count)، تعداد ستون‌ها را برابر یک و در قسمت Spacing (فاصله ستون‌ها) عدد صفر را وارد می‌کنیم. سپس در قسمت سطرها (Rows) تعداد سطرها را برابر ۸ و در Spacing فاصله بین قطعات را منفی ۱۰میلی‌متر در نظر می‌گیریم. چون می‌خواهیم قطعات از بالا به پایین چیده شوند عدد فاصله را به‌صورت منفی وارد می‌کنیم. اگر بخواهیم قطعات از پایین به بالا چیده شوند کافیست عدد فاصله را به‌صورت مثبت وارد کنیم.

شکل ۲۷ـ پنجره مرتب چیدن قطعات

برای نام‌گذاری خودکار در قسمت Direction برروی زبانه کوچک کنار آن گزینه Horizontal First را قرار می‌دهیم و عدد یک را در کادر مربوطه در شکل ۱۷ وارد می‌کنیم. در این صورت نام نت‌گذاری خودکار به‌صورت یک واحد یک واحد افزایش پیدا خواهد کرد. نتیجه کار مانند شکل ۲۸ خواهد شد. این ابزار مفید در طراحی مدارهای دیجیتالی مانند مدارهای میکروکنترولر یا سایر مدارهایی که نیاز به چیده شدن منظم قطعات تکراری به‌صورت عمودی یا افقی دارند بسیار مفید است.

اگر بخواهیم دو ستون مقاومت شانزده تایی در دو ستون مجزا را داشته باشیم. تنظیمات را به‌صورت شکل ۲۹ انجام می‌دهیم و نتیجه کار به‌صورت شکل ۳۰ خواهد شد.

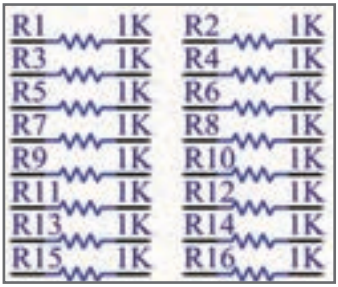

شکل ۳۰

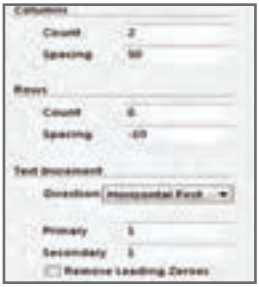

شکل ۲۹

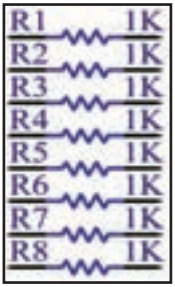

شکل ۲۸

CarGeek.Live

CarGeek.Live

واردکردن سریع قطعات به نقشه فنی یا شماتیک(Quick Library)

برای راحتی در انتخاب قطعه و همچنین بالا بردن سرعت عمل در کشیدن نقشهٔ فنی می‌توان قطعات را از سمت راست برنامه با استفاده از ابزار Library وارد کرد. اگر گزینه Library در این قسمت موجود نباشد باید آن را طبق شکل ۳۱، از قسمت System که در گوشه پایین سمت راست نمایشگر قرار گرفته انتخاب و به این قسمت اضافه کنیم.

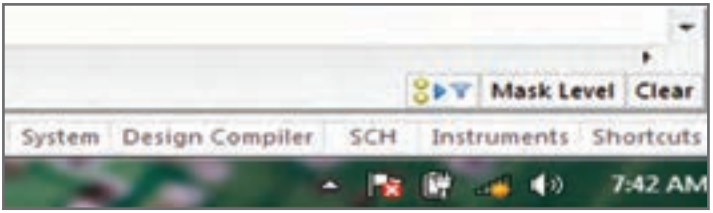

سپس طبق شکل ۳۱ به انتهای سمت چپ صفحه می‌رویم و روی گزینه System کلیک می‌کنیم.

شکل ۳۱ ـ نوار سیستم برای افزودن کتابخانه

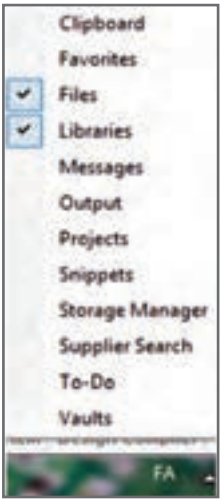

طبق شکل ۳۲ باید تیک مربوط به گزینه Library را بزنیم تا کتابخانه‌ها به منوی سمت راست صفحه افزوده شوند.

شکل ۳۲ـ افزودن کتابخانه

نوشتن متن بر روی فیبر مدار چاپی

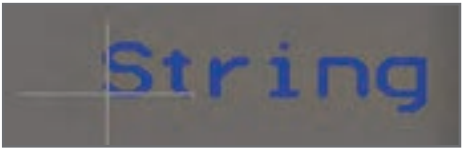

اگر بخواهیم نام تولید کننده را بر روی فیبر مدار چاپی درج کنیم کافیست از نوار ابزار حرف A را انتخاب کنیم تا اشاره گر ماوس مانند شکل ۳۳ به‌صورت string در آید.

شکل ۳۳ـ ابزار نوشتن متن بر روی فیبر

CarGeek.Live

CarGeek.Live

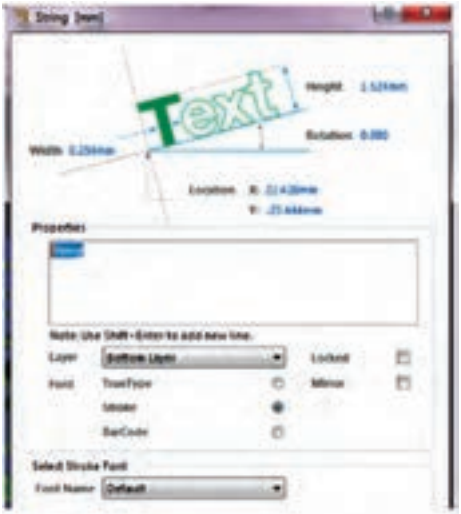

سپس بر روی کلمه String دابل کلیک می‌کنیم، پنجره شکل ۳۴ ظاهر می‌شود. حال می‌توانیم متن دلخواه را بنویسیم.
پس از نوشتن متن با ماوس نوشته را جابه‌جا کرده و در مکان دلخواه قرار می‌دهیم. در قسمت Properties متن دلخواه خود را تایپ می‌کنیم.

شکل ۳۴ـ منوی استرینگ برای افزودن متن دلخواه

در قسمت Width ضخامت نوشته و در قسمت Height ارتفاع متن خود را تنظیم می‌کنیم.
در قسمت Location مختصات نوشته بر روی صفحه مشاهده می‌شود که می‌توان آن را تغییر داد.
با فعال کردن هم‌زمان کلیدهای ترکیبی Shift+Enter بر روی کیبورد می‌توانیم وارد خط دوم برای تایپ شویم.
در قسمت Layer لایه‌ای از فیبر را که می‌خواهیم متن بر روی آن درج شود انتخاب می‌کنیم. در حالت پیش‌فرض این گزینه بر روی لایه زیر قرار دارد.
برای تغییر فونت نوشته خود در قسمت Font تیک عبارت True Type را فعال می‌کنیم سپس در قسمت Select Strock Font فونت مورد نظر خود را انتخاب می‌کنیم.
با کلیک‌کردن بر روی عبارت Locked موقعیت مکانی نوشته بر روی صفحه قفل خواهد شد.
با کلیک‌کردن بر روی عبارت Mirror نوشته مورد نظر به‌صورت آیینه‌ای معکوس می‌شود. از این حالت در بعضی از روش‌های چاپ نقشه مانند لمینت و سیلک اسکرین بر روی فیبر مدار چاپی استفاده می شود.
با کلیک کردن بر روی عبارت Bold می‌توانید نوشته مورد نظر خود را به‌صورت برجسته در آورید.
با کلیک کردن بر روی عبارت Italic می‌توانید نوشته مورد نظر خود را به‌صورت کج نوشته (زاویه‌دار) در آورید. بعد از انجام تنظیمات مورد نظر دکمه Ok را فعال می‌کنیم تا نوشته ثبت شود. در شکل ۳۵ یک نمونه متن نوشته شده روی فیبر را ملاحظه می‌کنید.

ایجاد لایه پلی گون

یکی از مراحل تکمیلی PCB، ایجاد لایه محافظ مسی پلی گون(Polygon) برروی فیبر مدار چاپی است. این لایه استحکام فیزیکی و سرعت اسیدکاری فیبر مسی را بالا می‌برد. برای این منظور از منوی Place گزینه Polygon را انتخاب می‌کنیم. باید طبق شکل۳۶ پنجره تنظیمات Polygon pour ظاهر شود.

CarGeek.Live

CarGeek.Live

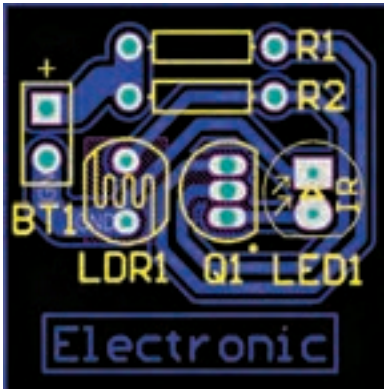

شکل ۳۵ـ نوشتن متن روی فیبر

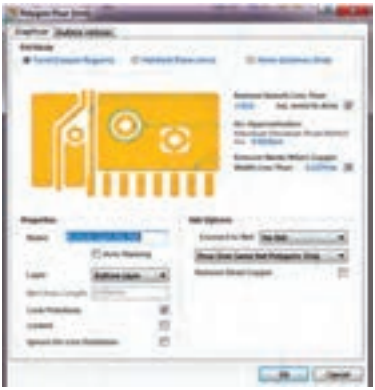

شکل۳۶ـ پنجره پلی‌گون

گزینه (Solid (Copper Regions این امکان را می‌دهد که طبق شکل ۳۷ ناحیه‌های خالی بین خطوط ارتباطی با لایه‌ای از مس به‌صورت یکپارچه احاطه شود .
گزینه (None (Outline Only این امکان را می‌دهد که طبق شکل ۳۸ فقط اطراف خطوط ارتباطی با لایه‌ای از مس پوشیده شود.
از ویژگی‌های مهم پلی‌گونِ این است که می‌توان آن را به هر کدام از نت‌های دلخواه مدار متصل کرد به عنوان مثال معمولاً آن را به نت GND متصل می‌کنند تا مدار را از نویزپذیری و افزایش دما محافظت کند.
برای اعمال پلی‌گون پس از انجام تنظیمات مورد نظر با نگه داشتن کلیک چپ ماوس از یک گوشه فیبر شروع کرده و کادری را در چهار ضلع فیبر ترسیم می‌کنیم و در پایان برای اعمال پلی‌گون کلیک چپ را رها کرده و یک بار کلیک راست می‌کنیم.
گزینه (Hatched (Tracks/Arces این امکان را می‌دهد که طبق شکل۳۹ ناحیه‌های خالی بین خطوط ارتباطی با لایه‌ای از مس به‌صورت شبکه پوشیده شود.

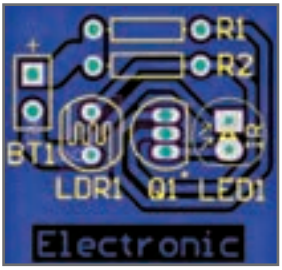

شکل ۳۷ـ پلی‌گون Solid

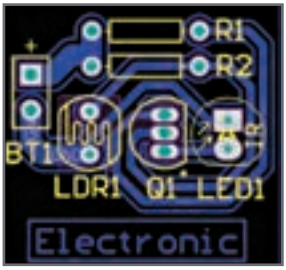

شکل۳۸ـ پلی‌گون None

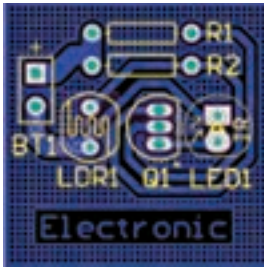

شکل ۳۹ـ پلی‌گون Hatched

CarGeek.Live

CarGeek.Live

مشاهده طرح سه‌بعدی مدار چاپی طراحی شده

پس از کامل شدن مسیریابی، با مراجعه به منوی View شکل ۴۰ و انتخاب گزینه 3D Layout Mode، می‌توانید برد خود را به‌صورت سه‌بعدی مشاهده کنید، شکل ۴۱.

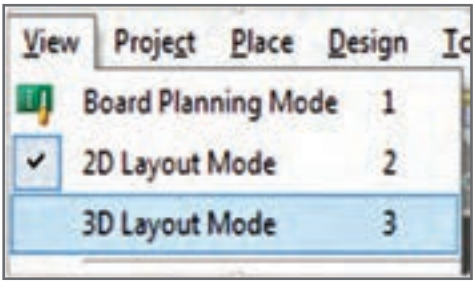

شکل ۴۰ـ منوی فعال‌سازی مشاهده سه‌بعدی

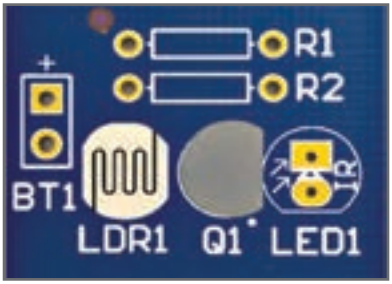

شکل ۴۱ـ PCB سه‌بعدی

برای اینکه فیبر را در زاویه دلخواه خود بچرخانید کافیست تا دکمه‌های Shift صفحه کلید و کلیک راست ماوس را در حالت فعال نگه داریم تا طبق شکل ۴۲ تصویر یک کره جغرافیایی کنار فیبر ظاهر شود.

در این حالت اگر ماوس را در جهت پیکان‌های نشان داده شده بر روی کره حرکت دهید می‌توانید نماهای گوناگون فیبر مدار چاپی را مشاهده کنید. در شکل ۴۳ تصویر فیبر چرخیده شده را ملاحظه می‌کنید.

☑ در صورتی نمای سه‌بعدی فیبر مدار چاپی قابل مشاهده خواهد بود که از قطعات دارای فوت پرینت سه‌بعدی استفاده کرده باشیم در غیر این‌صورت مانند شکل ۳۳ قطعاتی که فوت پرینت سه‌بعدی ندارند مشاهده نخواهند شد و جای خالی آنها نمایش داده خواهد شد.

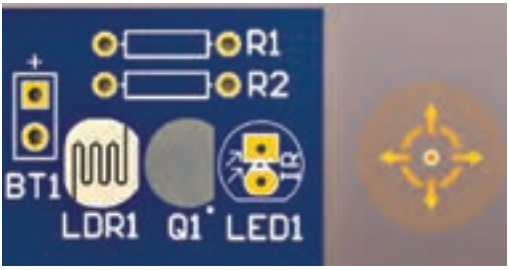

شکل ۴۲ـ نحوه چرخاندن فیبر در جهات مختلف

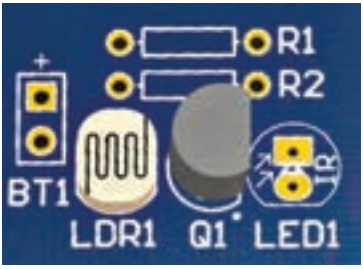

شکل ۴۳ـ نمای سه‌بعدی

CarGeek.Live

CarGeek.Live

میان بُرهای محیطی (Environment Shortcuts)

قسمت اول

F۱	Access Documentation Library (in context with object under cursor)
CTRL + O	Access Choose Document to Open dialog
CTRL + F۴	Close active document
CTRL + S	Save current document
CTRL + P	Print current document
ALT + F۴	Close Altium Designer
CTRL + TAB	Cycle through open documents (to the right). Alternatively, enable the Ctrl+Tab switches to the last active document option on the System - View page of the Preferences dialog.
SHIFT + CTRL + TAB	Cycle through open documents (to the left). Alternatively, enable the Ctrl+Tab switches to the last active document option on the System - View page of the Preferences dialog
Drag & drop from Windows Explorer into Altium Designer	Open document as a free document
F۴	Hide/display all floating panels
SHIFT + F۴	Tile open documents
SHIFT + F۵	Toggle between active panel and workspace
ALT + F۵	Toggle full screen mode on/off
Hold CTRL while moving a panel	Prevent automatic docking, grouping or snapping

قسمت دوم

C, L	Close all documents belonging to active project
C, T, M	Access Storage Manager panel
C, T, L	Access Local History for the current project
C, P	Access the Project Packager wizard
C, L	Close all documents belonging to active project
C, T, M	Access Storage Manager panel
C, T, L	Access Local History for the current project

CarGeek.Live

CarGeek.Live

میان بُرهای پنل مشترک (COMMON PANEL SHORTCUTS)

HOME	Jump to first entry in panel
END	Jump to last entry in panel
↑	Move to previous entry in the panel
↓	Move to next entry in the panel
←	Collapse expanded top-level entry or sub-folder
→	Expand collapsed top-level entry or sub-folder
Left-click	Select entry under cursor
Right-click	Display context sensitive pop-up menu
Left-click on a column header	Sort data by that column
Left-click & drag column header	Move data column
Left-click and type	Direct filtering based on typed character(s)
ESC	Clear current filtering when using direct filter feature
BACKSPACE	Clear previously entered filter characters when using direct filter feature
HOME	Jump to first entry in panel

میان بُرهای پنل پروژه (PROJECTS PANEL SHORTCUTS)

Double Left-click	Edit document under cursor
Drag & drop from one project to another	Move selected document
CTRL + Drag & drop from one project to another	Link selected document into second project

CarGeek.Live

CarGeek.Live

میان بُرهای پنل کمکی کامپیوتر (CAM PANEL SHORTCUTS)

Select layer, ←	Turn all layers OFF except selected one
Select layer, →	Turn all layers ON
click on a layer-Double Left	Make that layer the current layer

میان بُرهای پنل فهرست (LIST PANEL SHORTCUTS)

↑ ↓ ← →	SHIFT focus to next cell in direction of arrow key
Left_click & drag	Multi_select in direction of mouse movement
CTRL + Click	Multi_select (non_sequential)
SHIFT + Click	Multi_select (sequential)
SPACEBAR (Schematic)	Edit selected cell
SPACEBAR (PCB)	Flush current entry for cell currently being edited
$F_۲$	Edit selected cell
ENTER (Schematic)	Finish editing current cell
ENTER (PCB)	Finish editing current cell and enter edit mode for cell beneath
CTRL + C (or CTRL + INSERT)	Copy
CTRL + V (or SHIFT + INSERT)	Paste
PAGE UP	Jump selection to top of visible list area
PAGE DOWN	Jump selection to bottom of visible list area
Mouse_wheel	Pan up or down

میان بُرهای مشترک ویرایشگر نقشهٔ فنی، PCB و سایر موارد

(COMMON SCHEMATIC AND PCB EDITOR SHORTCUTS)

از آنجا که تعداد میان بُرهای مرتبط با نقشه فنی و PCB زیاد است، با توجه به شرایط و نیاز خود می‌توانید به help نرم‌افزار یا منابع و سایت‌های مرتبط مراجعه کنید.

CarGeek.Live

CarGeek.Live

روش بررسی و عیب‌یابی خطاهای موجود در نقشه شماتیک از طریق کامپایل کردن

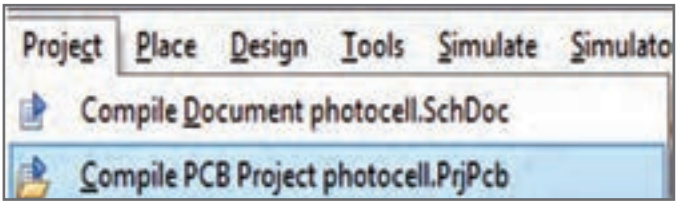

پس از طراحی و ترسیم نقشه شماتیک باید پروژه را کامپایل کنیم تا اطمینان حاصل کنیم که از نظر فنی نقشه به درستی ترسیم شده است. کامپایل کردن پروژه این امکان را به طراح می‌دهد تا از خطاها و ایرادهای احتمالی ممکن در حین طراحی آگاهی پیدا کرده و قبل از انتقال نقشه از محیط شماتیک به محیط PCB به رفع این خطاها بپردازد. برای انجام این عمل از منوی Project گزینه Compile PCB Project را انتخاب می‌کنیم شکل ۴۴.

شکل ۴۴

فیلم مراحل کامپایل کردن نقشه را مشاهده و مراحل کار را تکرار کنید.

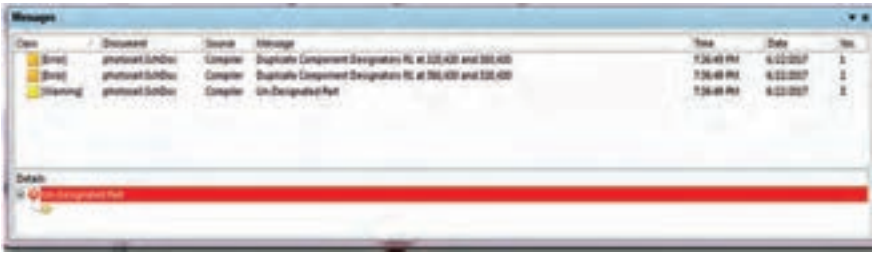

با کامپایل‌کردن پروژه تمامی المان‌ها و اتصالات نقشه شماتیک به‌صورت خودکار توسط نرم‌افزار بررسی می‌شود و اگر خطاهایی مانند نام‌گذاری تکراری قطعات، عدم نام‌گذاری یا عدم اتصال صحیح قطعات به یکدیگر در طراحی رخ داده باشد پیام‌های خطا و هشدار در پنجره پیام‌ها (Messages) نمایش داده می‌شود، شکل ۴۵.

شکل ۴۵

CarGeek.Live

CarGeek.Live

در شکل ۴۶ مدار پروژه فتوسل نشان داده شده است که در کتاب ساخت پروژه هنرجویان با آن آشنا شده‌اند. این مدار دارای دو خطای طراحی و یک هشدار است، که در شکل ۴۵ مشاهده می‌کنید.

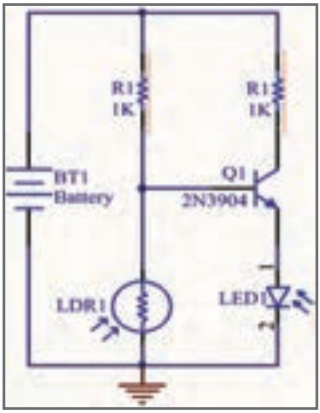

شکل ۴۶

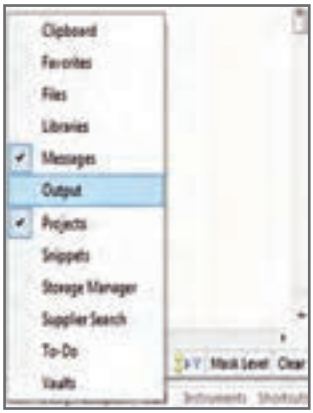

شکل ۴۷

همان‌طور که در شکل ۴۶ مشاهده می‌شود نام انحصاری (Designator) دو مقاومت موجود در مدار به‌صورت تکراری R۱ نام‌گذاری شده و برای فتوسل Designator در نظر گرفته نشده است. در پنجره شکل ۴۶ دو نوع اطلاعات ارائه می‌شود. دسته اول خطاها (Error) هستند که قابل چشم پوشی نیستند و برای داشتن طراحی صحیح باید آن را رفع کنیم. گروه دوم هشدارهایی (Warning) هستند که به معنای وجود خطا نیستند بلکه نکاتی را یادآوری می‌کنند و می‌توان از آنها چشم پوشی کرد. مثلاً در این مدار نرم‌افزار یادآوری می‌کند که باتری نام‌گذاری نشده است. نرم‌افزار توضیحات کاملی راجع به خطاها به کاربر ارائه می‌کند تا کاربر بتواند آنها را بر روی نقشه شماتیک پیدا کند. با دابل کلیک کردن بر روی هر پیام، قسمت معیوب، به‌صورت زوم شده بر روی نقشه شماتیک با خط قرمز دندانه‌داری مشخص می‌گردد. شکل ۴۶. اگر بعد از کامپایل این پنجره ظاهر نشود با زدن تیک کنار گزینه Message از منوی system که سمت راست پایین صفحه قرار گرفته آن را اضافه می‌کنیم، شکل ۴۷.

انتقال قطعات از محیط شماتیک به محیط PCB

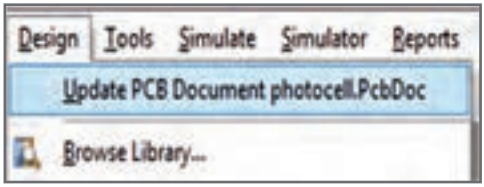

هنگامی که می‌خواهیم نقشه شماتیک را به صفحه PCB انتقال دهیم، به منوی Project رفته و در این مرحله از منوی Design گزینه Update Schematic in prjpcb را انتخاب می‌کنیم. قبل از prjpcb نام پروژه PCB قرار می‌گیرد، شکل ۴۸.

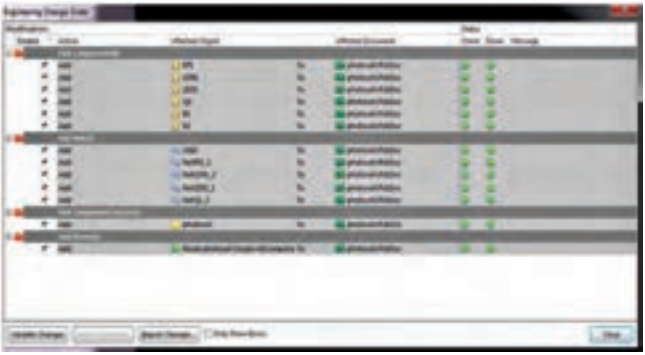

حالا در پنجره جدید باز شده، گزینه Execute Changes را انتخاب می‌کنیم، شکل ۴۹.

شکل ۴۸

CarGeek.Live

CarGeek.Live

شکل ۴۹

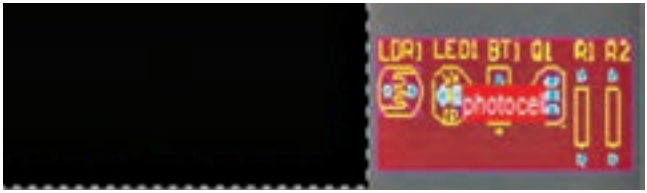

اگر همه چیز درست باشد در قسمت وضعیت Status در دو ستون Check و Done تمام تیک‌ها به نشانه انجام عملیات موفق به رنگ سبز در خواهد آمد. بعد از آن گزینه close را انتخاب می‌کنیم شکل۳۹. تا عملیات انتقال انجام شود در غیر این‌صورت به ازای هر خطا یک ضربدر قرمز نمایش داده می‌شود و نرم‌افزار علت بروز خطا را بیان می‌کند تا آن را رفع کنیم و مجدداً آپدیت را انجام دهیم. پس از آن به محیط PCB رفته و مشاهده خواهیم کرد که قطعات در کنار فیبر قرار گرفته‌اند، شکل ۵۰.

شکل ۵۰

فیلم مراحل انتقال نقشه از محیط شماتیک به محیط PCB را ببینید و مراحل را در نرم‌افزار تکرار کنید.

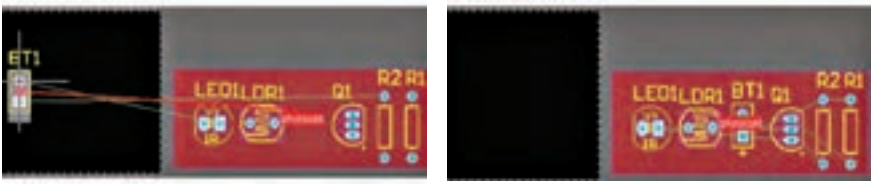

در این مرحله با قرار دادن اشاره‌گر ماوس بر روی قطعات و روش کشیدن و انداختن (Drag and Drop) قطعات را مبتنی بر استانداردهای طراحی که در درس طراحی مدار چاپی بیان شد در محل‌های مناسب جاگذاری می‌کنیم، شکل ۵۱.

شکل ۵۱

CarGeek.Live

CarGeek.Live

اگر در هنگام ایجاد پروژه اصلی یک پروژه PCB هم ایجاد کرده و در آدرس پروژه اصلی ذخیره کنیم پس از ترسیم شماتیک و مرحله Update Schematic in prjpcb قطعات در محیط PCB ظاهر می‌شوند با این تفاوت که ابعاد فیبر مشخص نیست و بعداً باید آن را تعیین کنیم اما اگر از روش PCB Board Wizard استفاده کنیم در همان ابتدای امر می‌توانیم ابعاد فیبر را تعیین کنیم و پس از آپدیت فایل شماتیک قطعات ظاهر شده در محیط PCB را روی فیبر بچینیم.

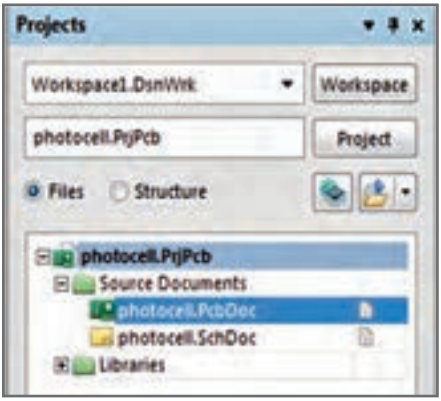

اگر از روش PCB Board Wizard برای ایجاد فیبر خام استفاده می‌کنیم قبل از عملیات انتقال قطعات از محیط شماتیک به محیط PCB، ابتدا باید فیبر خام ایجاد شده را زیر مجموعه پروژه PCB اصلی که قبلاً ایجاد کرده بودیم، قرار دهیم برای این کار کافیست در قسمت پروژه‌ها اشاره‌گر ماوس را روی نام فیبر قرار داده و با کشیدن و انداختن آن را به پروژه اصلی اضافه کنیم در غیر این‌صورت انتقال قطعات انجام نخواهد شد. برای درک بهتر شکل ۵۲ را مشاهده کنید.

شکل ۵۲

مسیریابی دستی و ایجاد جامپر در محیط PCB

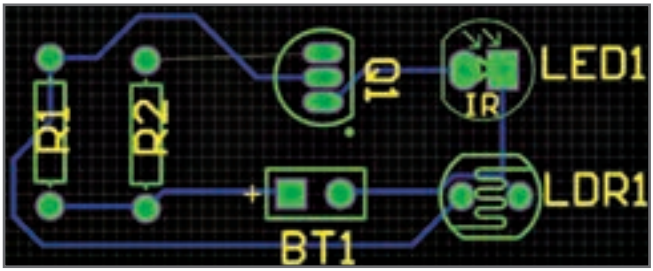

گاهی اوقات در هنگام مسیریابی در بردهای یک رو، یک پد PAD در بین چند ترک (Track) قرار می‌گیرد و اگر بخواهیم خطوط ارتباطی مربوط به آن را ترسیم کنیم ترک‌ها از روی یکدیگر عبور کرده و دچار اتصالی می‌شوند. در چنین شرایطی از جامپر استفاده می‌کنیم. مدار شکل ۵۳ را مشاهده کنید. در این مدار به یک جامپر نیاز است.

شکل ۵۳

CarGeek.Live

CarGeek.Live

برای ایجاد جامپر ابتدا از منوی Place گزینه Pad را انتخاب می‌کنیم یا از نوار ابزار Pad را انتخاب می‌کنیم، شکل ۵۴. سپس دو پد را در دو طرف Track مورد نظری قرار می‌دهیم تا بتوانیم از روی آن عبور کرده و پایه‌های مبدأ و مقصد را به هم متصل کنیم، شکل۵۵.

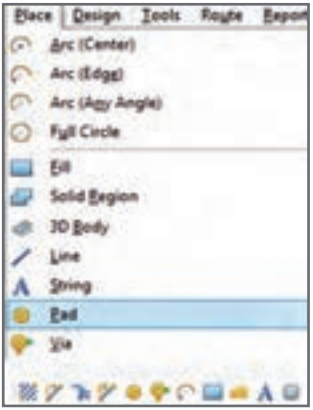

شکل ۵۴

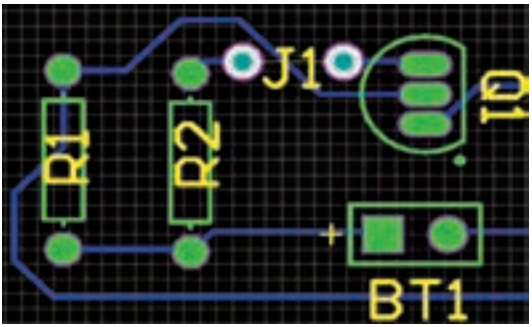

شکل ۵۵

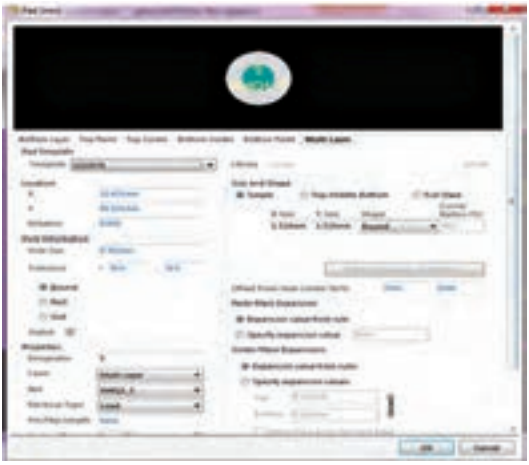

هنگامی‌که پدها را بر روی صفحه قرار دادیم بر روی آنها دابل‌کلیک می‌کنیم تا پنجره PAD ظاهر گردد، شکل ۵۶. حالا باید مشخص کنیم که این پد در کدام لایه قرار گرفته و به کدام نت (NET) متصل می‌شود. برای این کار در پنجره PAD و در قسمت NET روی مثلث کنار آن کلیک می‌کنیم و از لیستی که باز می‌شود نام نت مورد نظر را انتخاب می کنیم. برای مشخص کردن لایه در قسمت Layer از منوی کشویی آن حتماً باید گزینه Multi Layer را انتخاب کنیم زیرا پدها سوراخ‌هایی هستند که از لایه رو شروع شده و به لایه زیر ختم می‌شوند. در قسمت Hole Information شکل سوراخ داخلی پد را انتخاب کرده و در قسمت size and shape شکل پد را مشخص می‌کنیم. در تنظیمات پیش‌فرض پدها به‌صورت دایره‌ای (Round) هستند که می‌توان آن را به مستطیل (Rectangular) یا هشت ضلعی (octangonal) هم تغییر داد.

شکل ۵۶

CarGeek.Live

CarGeek.Live

پس از این مرحله جامپر را نام‌گذاری می‌کنیم. برای این کار از منوی Place گزینه String را انتخاب می‌کنیم، شکل۵۷. سپس کلید TAB صفحه کلید را می‌فشاریم تا منوی شکل۵۸ ظاهر شود. حالا نام مورد نظر را برای جامپر خود انتخاب کرده و تنظیمات مربوط به لایه آن را در لایه راهنما Top Overlay قرار می‌دهیم. در پایان کلید ok را فعال می‌کنیم تا متن مورد نظر در مکان دلخواه بر روی فیبر قرار گیرد، شکل ۵۹. بدین ترتیب پس از ساخت مدار از طریق یک سیم این دو پد را به یکدیگر متصل می‌کنیم.

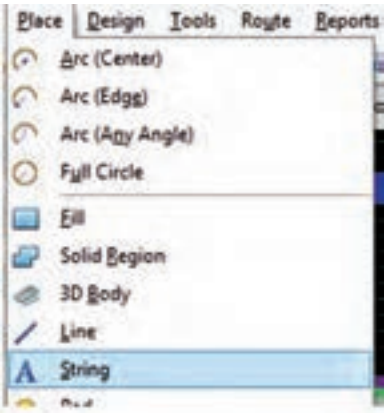

شکل ۵۷

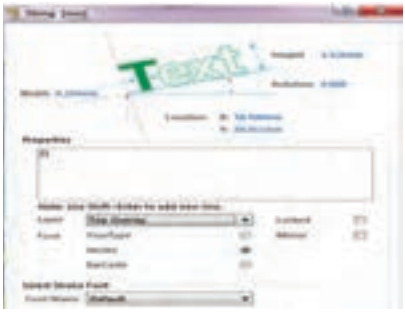

شکل ۵۸

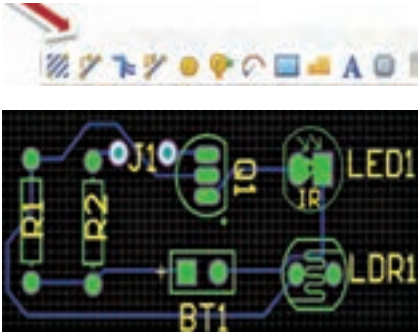

شکل ۵۹

پیدا کردن قطعات مورد نظر بر روی نقشه شماتیک

بعضی اوقات نیاز داریم تا قطعه‌ای را بر روی نقشه جست‌وجو کنیم. حال اگر نقشه شماتیک گسترده‌ای داشته باشیم جست‌وجو بر روی نقشه به‌صورت چشمی بسیار وقت‌گیر است. برای انجام این کار ابتدا نقشه شماتیک را طبق روشی که قبلاً گفتیم کامپایل می‌کنیم، شکل ۵۰.
سپس از منوی Compiler Design زبانه Navigator که در پایین صفحه ابزار قرار دارد را انتخاب می‌کنیم تا پنجره Navigator باز شود، شکل ۵۱. در این پنجره تمامی قطعات و نت‌های (اتصال‌ها) تشکیل دهنده نقشه شماتیک به‌صورت لیستی قابل مشاهده است. حال اگر بر روی یکی از آنها کلیک کنیم نرم‌افزار با سرعت بسیار زیاد قطعه یا نت مورد نظر را یافته و بر روی آن متمرکز می‌شود. برای مثال اگر بر روی Q۱ کلیک کنیم بلافاصله ترانزیستور Q۱ را پیدا می‌کند و نماد آن را ارائه می‌دهد، شکل ۵۲.

تهیه لیست قطعات مورد نیاز مدار طراحی شده

نرم‌افزار آلتیوم قادر است لیستی از قطعات مورد استفاده در مدار طراحی شده را به همراه تعداد

CarGeek.Live

CarGeek.Live

آنها تهیه کرده و در اختیار کاربر قرار دهد. برای این منظور کافیست تا پنجره مربوط به آن باز شود، شکل ۵۳.

در محیط شماتیک یا PCB از منوی Report گزینه Bill of Material را انتخاب کنیم تا پنجره مربوط به آن باز شود، شکل ۶۴.

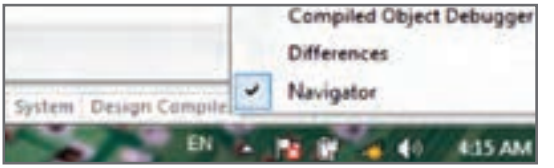

شکل ۶۰

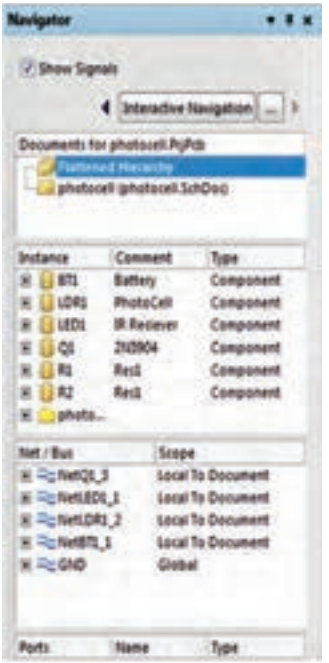

شکل ۶۱

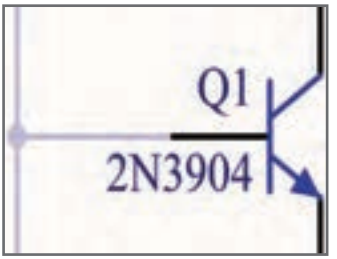

شکل ۶۲

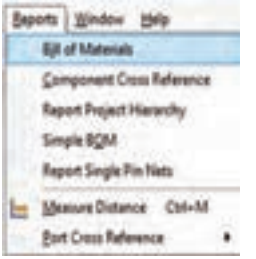

شکل ۶۳

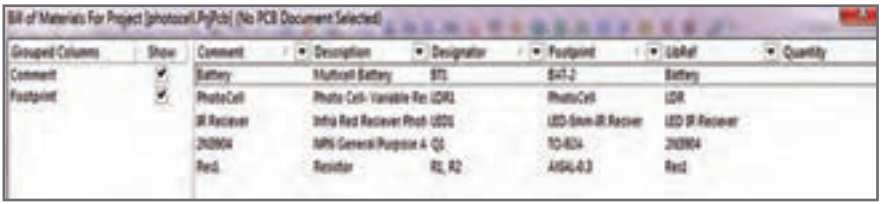

شکل ۶۴

CarGeek.Live

CarGeek.Live

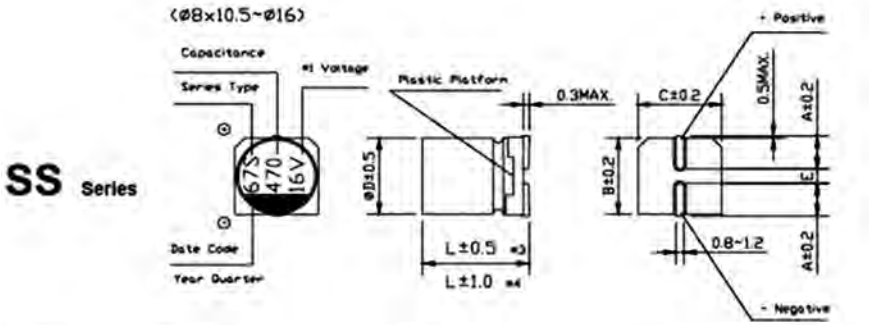

جهت دریافت اطلاعات دقیق‌تر می‌توان به دیتاشیت این خازن‌های الکترولیتی رجوع کرد. نمونه‌ای از دیتاشیت خازن الکترولیت SMD درشکل ۶۵ آمده است.

D×L	Ø4×5.4	Ø5×5.4	Ø6.3×5.4	Ø6.3×7.7	Ø8×6.2	Ø8×10.5	Ø10×10.5	Ø10×13.5	Ø12.5×13.5	Ø12.5×16	Ø16×16.5
A	1.8	2.1	2.4	2.4	3.3	2.9	3.2	3.2	4.7	4.7	5.5
B	4.3	5.3	6.6	6.6	8.3	8.3	10.3	10.3	13.0	13.0	17.0
C	4.3	5.3	6.6	6.6	8.3	8.3	10.3	10.3	13.0	13.0	17.0
E±0.2	1.0	1.3	2.2	2.2	2.2	3.1	4.4	4.4	4.4	4.4	6.7
L	5.4	5.4	5.4	7.7	6.2	10.5	10.5	13.5	13.5	16.0	16.5

شکل ۶۵ـ دیتا شیت خازن الکترولیت

معرفی نرم‌افزار اندروید

نرم‌افزارهای بسیاری برای شناسایی و محاسبه کد قطعات SMD وجود دارد که به چند نمونه از آن اشاره می‌شود:

نرم‌افزار SMD Decypher

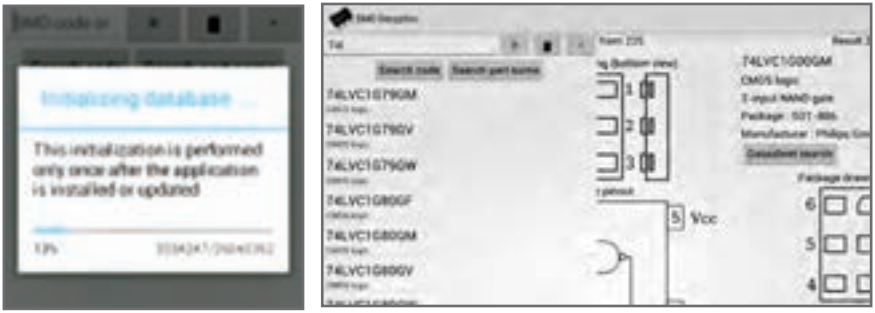

این نرم‌افزار از قدرتمندترین نرم‌افزارهای موجود در این زمینه است. با استفاده از این نرم‌افزار می‌توانید اطلاعات قطعات، شامل بسته‌بندی (پکیج ـ package)، شرکت سازنده، نمایش پایه‌های قطعه و دریافت دیتاشیت آنها به‌دست آورید. شکل‌های ۶۶ محیط نرم‌افزار را نشان می‌دهد.

شکل ۶۶ـ فضای نرم‌افزار اندروید

CarGeek.Live

CarGeek.Live

نرم‌افزار smd code

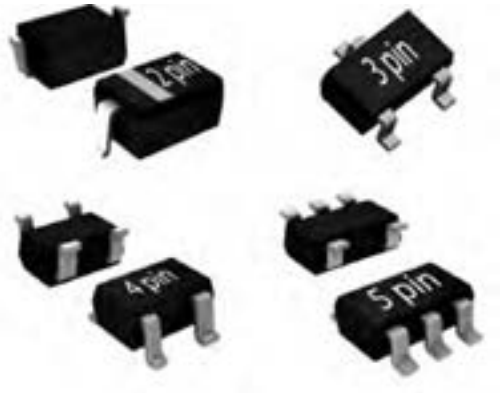

نرم‌افزار SMD code نیز یکی از نرم‌افزارهای مفید برای شناسایی و دریافت اطلاعات در مورد قطعات مختلف SMD از جمله آی‌سی‌های مختلف است. شکل ۶۷ قسمت‌هایی از محیط نرم‌افزار را نشان می‌دهد.

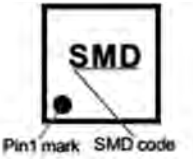

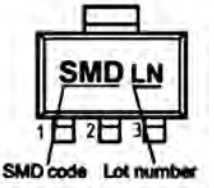

در برگه اطلاعات این نرم‌افزارها مشخصات دقیق شامل مواردی مانند شکل ظاهری، شماره پایه‌ها و کارخانه سازنده داده می‌شود، شکل ۶۸.

شکل ۶۷ـ فضای نرم‌افزار SMD code

Search

SMD code: 01N60C3

Type: SPN01N60C3

SMD code: 02N60C3

Type: SPN02N60C3

SMD code: 02N60S5

Type: SPN02N60S5

SMD code: 03N60C3

Type: SPN03N60C3

SMD code: 03N60S5

Type: SPN03N60S5

SMD code: 0410

Type: SSM0410

Smd code: AEF

Manufactured: Maxim Integrated Products

Tip: MAX9718DEBL+TG45

Function: Linear integrated circuit

Case: BGA-9

Short description: Audio Frequency Powerer Amplifier, Bridge Tied Loads, 2.7..5.5V, 1.4W(5V/4Ω), select shutdown

SMD code: 03N60C3

Manufactured: Infineon Technologies AG

Tip: SPN03N60C3

Functions: n-MOSFET

Case: SOT-223

Short description: High Voltage, Logic Level (Uth > 0/8 ... 2V), 650V, 700mA, 1.8W, 1.2Ω(2A), 7/64ns

شکل ۶۸ـ مشخصات قطعات نرم‌افزار SMD code

CarGeek.Live

CarGeek.Live

توانایی‌های نرم‌افزار مولتی سیم

با استفاده از قسمت Misc Digital می‌توانید از انواع گیت‌ها، با تعداد ورودی دلخواه (تا ۸ ورودی) برای طراحی مدار استفاده کنید، شکل ۶۹.

در نرم‌افزار مولتی‌سیم برای سهولت یک قسمت تحت عنوان نشانگرها یا (Indicators) وجود دارد. در این قسمت قطعه ای به نام پروب (Probe) قرار دارد. پروب یک نشانگر صفر یا یک منطقی است. که مشابه LED عمل می‌کند، با این تفاوت که بر عکس LED نیاز به المان‌های وابسته مانند زمین یا مقاومت ندارد.

هنگام کار کافی است پروب را به گیت وصل کنیم و ولتاژ آن را تنظیم نماییم. روشن شدن پروب به معنای یک منطقی و خاموش بودن آن به معنای صفر منطقی است.

در شکل ۷۰ نمونه پروب را در فضای مجازی مشاهده می‌کنید. در آزمایش‌ها علاوه بر LED می‌توان از پروب نیز استفاده کرد.

در نرم‌افزار مولتی‌سیم پایه‌های V_{CC} و GND مربوط به تراشه‌های منطقی به‌صورت $Vcc = +5V$ و GND به‌صورت پیش‌فرض اتصال داده شده است. بنابر این در نقشه‌های مربوطه دو پایهٔ V_{CC} و GND نشان داده نمی‌شوند.

در آی‌سی‌های مدار ترکیبی ورودی، با ارزش‌ترین رقم با حرف D و کم ارزش‌ترین رقم با حرف A مشخص می‌شوند. هنگام بستن و راه‌اندازی مدار به این نکته دقت داشته باشید.

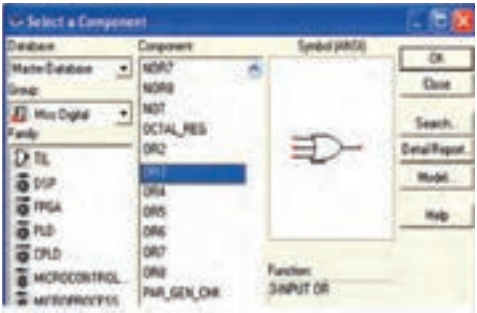

شکل ۶۹

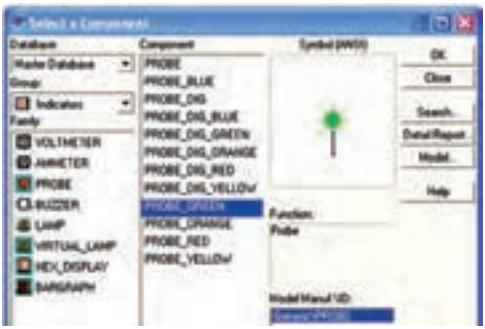

شکل ۷۰

CarGeek.Live

CarGeek.Live

فصل ۳

دانش فنی،اصول، قواعد، قوانین و مقررات

۱ مبانی الکتریسیته

۲ مبانی و مدارهای الکترونیک

۳ دیجیتال و میکرو کنترلر

۴ لحیم‌کاری و طراحی مدار چاپی

۵ مدارهای الکتریکی

CarGeek.Live

CarGeek.Live

یادگیری ۱ : مبانی الکتریسیته

ماهیت الکتریسیته

الکتریسیته پدیده‌ای است که دیده نمی‌شود. ولی قادر است پدیده‌های فیزیکی بسیاری مانند حرارت، روشنایی، حرکت، مغناطیس را به وجود آورد. الکتریسیته دو هزار سال پیش توسط یونانی‌ها پس از پیدا شدن کهربا که ماده‌ای زرد مایل به قهوه‌ای و به صورت تکه‌های سخت مانند سنگ است کشف شد.آنها در آن زمان پی بردند وقتی یک قطعه کهربا، به جسم دیگری مالش داده می‌شود، نیروی مرموز و خاصی در آن به وجود می‌آید که قادر است اجسامی‌مانند تکه‌های کوچک کاغذ، برگ خشک یابراده‌های چوب را جذب کند. در ابتدا تمام اجسامی‌که مانند کهربا عمل می‌کردند «دی الکتریک» نام گرفتند. بعدها دریافتند که تعدادی از اجسام پس از مالش، یکدیگر را جذب و برخی دیگر یکدیگر را دفع می‌کنند. در اواسط سال‌های ۱۷۰۰ میلادی فرانکلین این دو نوع الکتریسیته راکه دردو جسم با جنس مختلف به وجود می‌آید الکتریسیته «مثبت» و «منفی» نامگذاری‌کرد.

مدل اتمی‌عناصر مانند منظومه بسیار کوچک خورشیدی است که هسته اتم مانند خورشید و الکترون‌ها مانند سیارات بر روی مدارهایی حول هسته می‌چرخند. مدار خارجی هر اتم رادراصطلاح «لایه والانس» و الکترون‌های روی این مدار را «الکترون‌های والانس» یا الکترون‌های ظرفیت می‌نامند. تعداد الکترون‌های مدار والانس هر اتمی همیشه بین ۱ تا ۸ الکترون است. تعداد این الکترون‌هانشان دهنده ظرفیت آن اتم است. مدارهای الکترونی اتم‌ها را به ترتیب با حروف اختصاری. O, N, M, L, K مشخص می‌کنند.

ویژگی‌های اتم و ذرات آن

- جرم پروتون ۱۸۴۰ مرتبه بیشتر از جرم الکترون است.
- قطر پروتون یک سوم قطر الکترون است.
- پروتون دارای بار مثبت و درهسته اتم قرار دارد.
- نوترون بدون بار بوده و در هسته اتم قرار دارد.
- الکترون دارای بار منفی است و روی مدارهای اطراف هسته می‌چرخد.
- مدارهای الکترونی اطرا ف هسته، بیضی شکل هستند.
- در شرایط عادی تعداد الکترون‌ها و پروتون‌های هر اتم با هم برابرند.
- در طبیعت همهٔ نیروهای مخالف مثبت ومنفی موجود در اتم یکدیگرراخنثی می‌کنند و هیچ تأثیری روی هم ندارند.

یون‌های مثبت و منفی: اگر در اتمی تعداد الکترون‌ها از پروتون‌ها کمتر باشد، اتم بار مثبت دارد و چنانچه تعداد الکترون‌های اتمی از پروتون‌های آن بیشتر باشد،اتم بار منفی دارد. به عبارت دیگر اگر اتم‌های یک جسم، الکترون‌های خود را از دست بدهند یا الکترون اضافی بگیرند، آن جسم باردار خواهد شد. اصطلاحاً به عنصری که الکترون‌هایی از دست داده «یون مثبت» وبه

CarGeek.Live

CarGeek.Live

عنصری که الکترون‌هایی به دست آورد«یون منفی» می‌گویند.

حرکت الکترون در میدان الکتریکی: اگر الکترونی در میدان الکتریکی قرار گیرد، با توجه به جهت میدان و جهت حرکت، منحرف می‌شود، شکل ۱.

تولید الکتریسیته ساکن:

الف ـ اصطکاک(مالش) : اگر یک میله شیشه‌ای را به یک تکه ابریشم مالش دهیم، میله شیشه ای به ابریشم الکترون خواهد داد. در این حالت میله به علت کمبود الکترون دارای بار مثبت و ابریشم به علت افزایش الکترون دارای بار منفی می‌شود، شکل ۲.

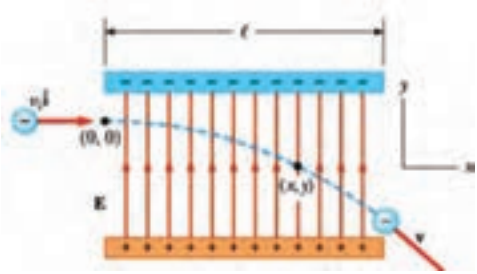

شکل ۱ ـ انحراف بارالکتریکی در میدان الکتریکی

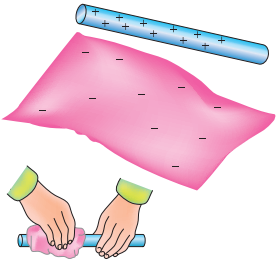

شکل۲ـ پس از مالش دادن یک میلهٔ شیشه‌ای به پارچهٔ ابریشمی، آنها دارای بار الکتریکی می‌شوند.

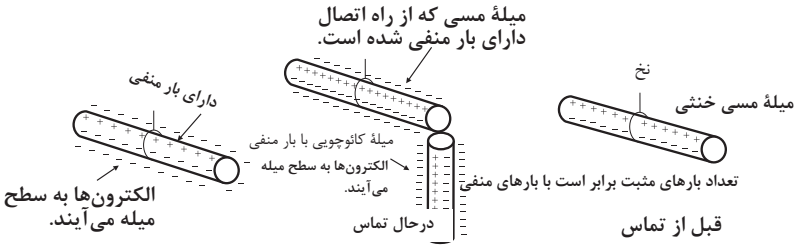

ب ـ باردار کردن از طریق تماس: با استفاده از یک میلهٔ کائوچویی باردار، می‌توان جسم دیگری مانند مس را فقط با تماس دادن این دو جسم با یکدیگر باردار کرد. در این حالت الکترون‌های روی سطح کائوچو وارد مس می‌شود و مس را دارای بار منفی می‌کند، شکل۳.

شکل ۳

ج ـ باردار کردن اجسام از طریق القاء: چون الکترون‌ها و پروتون‌ها نیروی جاذبه و دافعه دارند، اگر یک میله کائوچویی باردار منفی را به یک میلهٔ آلومینیومی، خیلی نزدیک کنیم ولی به آن نچسبانیم، نیروی بارهای منفی کائوچو، الکترون‌های میله آلومینیوم را دفع می‌کند و به سر دیگر

CarGeek.Live

CarGeek.Live

میله می‌راند. در نتیجه یک سر میله آلومینیومی مثبت و سر دیگر آن منفی می‌شود. حال اگر میله کائوچویی را کنار بگذاریم، الکترون‌های میله آلومینیومی دوباره تغییر آرایش می‌دهند و میله را به حالت خنثی درمی‌آورند، شکل۴.

طبق قرارداد در ذرات باردار (اتم) جهت خطوط نیروی بارهای منفی به سمت داخل و در بارهای مثبت به سمت خارج است، شکل۵ .

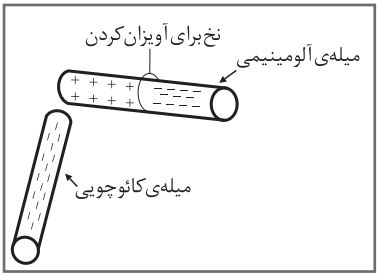

شکل ۴

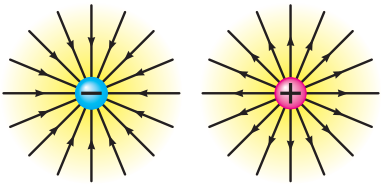

شکل ۵ ـ جهت خطوط نیرو

د ـ مثال عملی ازباردار شدن اجسام: یک میله (شانه) پلاستیکی را طبق شکل ۶ با پارچه پشمی‌یا موهای سرخودمالش دهید. سپس طبق شکل ۷ موارد زیر را اجرا کنید:

- شیء پلاستیکی را به ذرات نمک نزدیک کنید.
- شیء پلاستیکی را به توپ پینگ‌پنگ نزدیک کنید.
- شیء پلاستیکی را به یک رشته نخ نایلونی نزدیک کنید.
- شیء پلاستیکی را به آب جاری که با فشار کم از شیر آب خارج می‌شود نزدیک کنید.
- یک کولن بار الکتریکی موجود در یک جسم برابر با: $۶/۲۸ \times ۱۰^{۱۸}$ الکترون است.
- با توجه به شکل ۸، اختلاف پتانسیل با اختلاف دما و اختلاف سطح آب قابل مقایسه است.

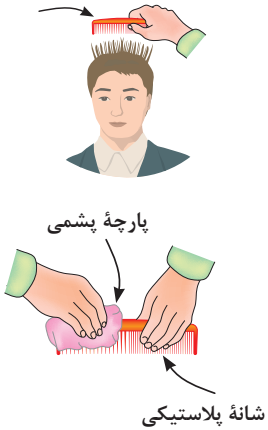

شکل ۶

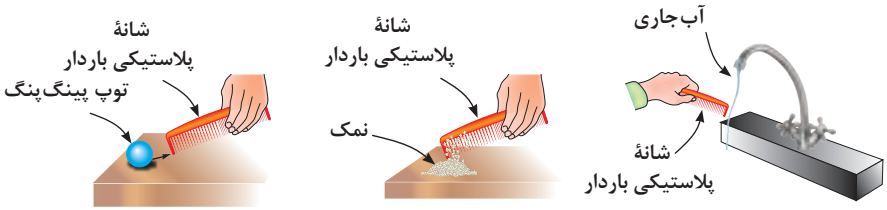

شکل ۷

CarGeek.Live

CarGeek.Live

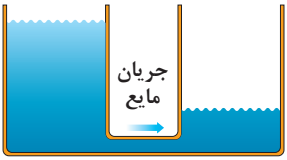

اختلاف فشار مایع را جابجا می‌کند

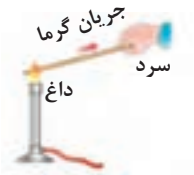

اختلاف دما سبب انتقال گرما می‌شود

شکل ۸

زندگی دانشمندان

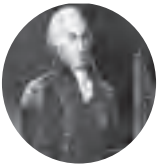

چارل آگوستَن دو کولُن

(به فرانسوی Charles-Augustin de Coulomb) تولد ۱۴ ژوئن ۱۷۳۶ در آنگولم فرانسه ـ درگذشت ۲۳ اوت ۱۸۰۶ در پاریس ـ فیزیکدان

دستگاه‌هایی که بر اساس الکتریسیته ساکن کار می‌کنند

دستگاه رنگ پاش و غبار گیر الکترو استاتیکی دستگاه‌هایی هستند که بر اساس الکتریسیته ساکن کار می‌کنند. برای کسب اطلاعات بیشتر به منابع مرتبط مراجعه کنید. (شکل۹) چه دستگاه‌های دیگر خانگی می‌شناسید که از الکتریسیته ساکن استفاده می‌کنند. با جست‌وجوی کلمه «electrostatic equipments» در اینترنت می‌توانید موارد بیشتری را بیابید.

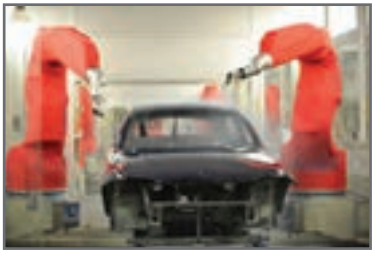

الف ـ دستگاه رنگ‌پاش الکترواستاتیکی

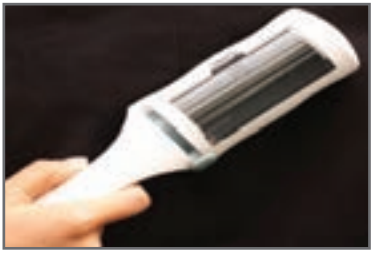

ب ـ دستگاه غبارگیر الکترواستاتیکی

شکل ۹

مثال : چه مدت طول می‌کشد تا شش کولن بار جریانی برابر با ۴ آمپر را در سیمی جاری کند؟

$$I = \frac{q}{t} \rightarrow t = \frac{q}{I} = \frac{۶}{۴} = ۱/۵\ s \quad \text{(ثانیه)}$$

CarGeek.Live

CarGeek.Live

چگونگی حرکت الکترون‌های آزاد و سرعت آن برای برقراری جریان الکتریکی

حرکت الکترون‌های آزاد در درون سیم به صورت ضربه‌ای «Impulse» صورت می‌گیرد. یعنی در مدارهای والانس، الکترون‌ها با یک دیگر برخورد می‌کنند و از اتمی به اتم دیگر منتقل می‌شوند. سرعت انتقال این ضربه‌ها در حدود سرعت سیر نور ۳۰۰۰۰۰ کیلومتر بر ثانیه است.
چون اتم‌ها خیلی به هم نزدیک هستند به محض وارد شدن الکترون آزاد جدید آن الکترون انرژی خود را به الکترون دیگر می‌دهد و آن را دفع می‌کند و به سمت دیگر می‌راند. ضربه‌های انرژی از یک الکترون به الکترون دیگر برخورد می‌کند و باعث جابه‌جایی آن می‌شود که در اصطلاح الکتریکی آن را جریان الکتریکی می‌نامند.
مقاومت و هدایت مخصوص سیم: مقاومت و هدایت مخصوص سیم‌ها از طریق اندازه‌گیری به دست می‌آید و برای سیم‌های مسی و آلومینیومی که در صنعت برق کاربرد دارند برابر است با:

(هدایت مخصوص مس) $\kappa_{cu} = ۵۶$

(مقاومت مخصوص مس) $\rho_{cu} = \frac{۱}{\kappa} = \frac{۱}{۵۶} = ۰/۰۱۷۸۵$

(هدایت مخصوص آلومینیوم) $\kappa_{A\ell} = ۳۷$

(مقاومت مخصوص آلومینیوم) $\rho_{A\ell} = \frac{۱}{\kappa} = \frac{۱}{۳۷} = ۰/۰۲۷$

واحد دو ضریب ρ (رو) و κ (کاپا) بر حسب عوامل مرتبط با مقاومت الکتریکی تعیین می‌شود:

$$\kappa = \frac{m}{\Omega mm^{۲}} \Rightarrow \kappa = \frac{\text{متر}}{\text{اهم میلی‌متر مربع}} \text{ یا } \rightarrow \frac{۱}{\Omega cm}$$

$$\rho = \frac{\Omega mm^{۲}}{m} \Rightarrow \rho = \frac{\text{اهم میلی‌متر مربع}}{\text{متر}} \text{ یا } \rightarrow \Omega cm$$

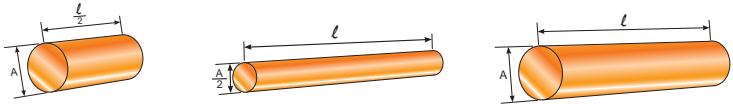

عوامل فیزیکی مؤثر در مقدار مقاومت الکتریکی: هرگاه سه قطعه سیم با مشخصات داده شده در شکل ۱۰ را در اختیار داشته باشیم و به طور جداگانه مقدار مقاومت‌های هریک از آنها را اندازه بگیریم به نتایجی می‌رسیم که نشانگر ارتباط بین عوامل مؤثر در مقاومت الکتریکی یک هادی است. برای پیدا کردن عوامل مؤثر، موارد زیر را مورد بررسی قرار می‌دهیم:

الف) $R_۱$ = مقاومت سیم　　ب) $۲R_۱$ = مقاومت سیم　　پ) $R_۱ = \frac{\text{مقاومت سیم}}{۲}$

شکل ۱۰ــ مقاومت چند قطعه سیم با ابعاد مختلف

CarGeek.Live

CarGeek.Live

- مقاومت سیم (الف) را اندازه می‌گیریم و به عنوان مقاومت مبنا یادداشت می‌کنیم.
- سپس مقاومت سیم (ب) را اندازه می‌گیریم. در این حالت باوجودی که سطح مقطع سیم نصف شده است مقدار مقاومت آن به دو برابر افزایش می‌یابد.
- با اندازه‌گیری مقاومت سیم در مرحله (پ) مشاهده می‌کنیم با توجه به این که طول سیم در حالت (پ) نسبت به حالت (الف) نصف شده، مقدار مقاومت آن نیز به نصف مقدار مقاومت در حالت (الف) کاهش یافته است. با مقایسهٔ مراحل الف، ب و ج در می‌یابیم که مقاومت سیم با طول آن رابطه مستقیم و با سطح مقطع آن نسبت معکوس دارد. مقدار مقاومت سیم را می‌توان از روابط رو به‌رو به دست آورد.

$$R = \rho \frac{l}{A} \quad \text{یا} \quad R = \frac{l}{\kappa . A}$$

جدول‌های ۱ و ۲ مقدار مقاومت و هدایت مخصوص تعدادی از رساناهای مهم را نشان می‌دهد.

جدول ۱ــ مقاومت مخصوص

ماده	مقاومت ویژه $p(\Omega.m)$	ضریب دمایی مقاومت ویژه $0:(K^{-1})$
نقره	1.62×10^{-8}	4.1×10^{-3}
مس	1.69×10^{-8}	4.3×10^{-3}
آلومینیوم	2.75×10^{-8}	4.4×10^{-3}
تنگستن	5.25×10^{-8}	4.5×10^{-3}
آهن	9.68×10^{-8}	6.5×10^{-3}
پلاتین	10.6×10^{-8}	3.9×10^{-3}
منگانین ۱	48.2×10^{-8}	2×10^{-6}
سیلیسیوم خالص	$2.5\times10^{+3}$	-70×10^{-3}
سیلیسیوم نوع ۲n	8.7×10^{-4}	
سیلیسیوم نوع ۳p	2.8×10^{-3}	
شیشه	$10^{10}-10^{14}$	
کوارتز مذاب	$\sim10^{16}$	

۱ آلیاژی است که به طور خاص به منظور داشتن α کوچک ساخته شده است.

۲ این نوع نیمه رسانا از سیلیسیوم با ناخالصی فسفر ساخته شده و دارای چگالی حامل‌های بار 10^{23} cm۳ می‌باشد.

۳ این نیز سیلیسیوم با ناخالصی آلومینیوم تهیه شده و دارای چگالی حامل‌های بار 10^{23} cm۳ است.

CarGeek.Live

CarGeek.Live

جدول ۲ــ مقاومت و هدایت مخصوص

Materal	Resistivity ρ (ohm m)		Temperaru-recoeficientαper degree C	Conductivity $\sigma x10^7/\Omega m$	Ref
Silver	1.59	$x10^{-8}$	-0038	6.29	3
Copper	1.68	$x10^{-8}$	-00386	5.95	3
Copper,annealed	1.72	$x10^{-8}$	-00393	5.81	2
Aluminum	2.65	$x10^{-8}$	-00429	3.77	1
Tungsten	5.6	$x10^{-8}$	-0045	1.79	1
Iron	9.71	$x10^{-8}$	-00651	1.03	1
Platinum	10.6	$x10^{-8}$	-003927	0.943	1
Manganin	48.2	$x10^{-8}$	-000002	0.207	1
Lead	22	$x10^{-8}$	...	0.45	1
Mercury	98	$x10^{-8}$	-0009	0.10	1
Nichrome (Ni.Fe,Cr alloy)	100	$x10^{-8}$	-0004	0.10	1
Cunstantan	49	$x10^{-8}$	...	0.20	1
Carbon* (graphite)	3-60	$x10^{-5}$	-0005	...	1
Grmanium*	1-500	$x10^{-3}$	-05	...	1
Silicon*	0.1-60	...	-07	...	1
Glass	1-10000	$x10^{9}$	...	...	1
Quartz (fusecl)	7.5	$x10^{17}$	...	...	1
Hard rubber	1-100	$x10^{13}$	...	...	1

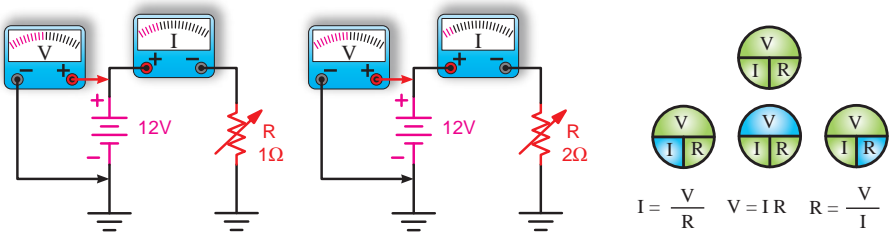

ب ــ رابطه جریان با مقدار مقاومت

الف ــ روابط قانون اهم

شکل۱۱ــ قانون اهم

CarGeek.Live

CarGeek.Live

تبدیل واحدها

در جدول ۳، تبدیل واحدها از واحد بزرگ به کوچک و بالعکس آمده است.

جدول ۳ـ تبدیل واحدها

چگونگی تبدیل ضرایب		حرف اختصاری	نام ضریب	شکل نمایی ضریب	مقدار ضریب
از واحدهای بزرگتر به واحدهای کوچکتر در ضرایب دارای توان منفی ضرب می‌کنید	از واحدهای کوچکتر به واحدهای بزرگتر در ضرایب دارای توان منفی تقسیم می‌کنید	T	ترا	10^{12}	۱۰۰۰۰۰۰۰۰۰۰۰۰
		G	گیگا	10^{9}	۱۰۰۰۰۰۰۰۰۰
		M	مگا	10^{6}	۱۰۰۰۰۰۰
		K	کیلو	10^{3}	۱۰۰۰
		H	هکتو	10^{2}	۱۰۰
		da	دکا	10	۱۰
			واحد اصلی	10^{0}	۱
		d	دسی	10^{-1}	۰/۱
		c	سانتی	10^{-2}	۰/۰۱
		m	میلی	10^{-3}	۰/۰۰۱
		m	میکرو	10^{-6}	۰/۰۰۰۰۰۰۱
		n	نانو	10^{-9}	۰/۰۰۰۰۰۰۰۰۱
		p	پیکو	10^{-12}	۰/۰۰۰۰۰۰۰۰۰۰۰۱

واحدهای بزرگ‌ترِ هرتز

واحد فرکانس سیکل بر ثانیه یا هرتز (Hz) است. واحدهای بزرگتر فرکانس عبارتند از:

کیلوهرتز (۱KHz) =۱۰۰۰ Hz =10^{3} Hz

مگاهرتز (۱MHz) =۱,۰۰۰,۰۰۰ Hz =10^{6} Hz

گیگاهرتز (۱GHz) =۱,۰۰۰,۰۰۰,۰۰۰ Hz =10^{9} Hz

تراهرتز (۱THz) =۱,۰۰۰,۰۰۰,۰۰۰,۰۰۰ Hz =10^{12} Hz

مدارهای سری مقاومت‌ها

- درمدار سری، همواره جریان عبوری از مداردر کلیه نقاط مدار یکسان است.
- در مدار سری، همواره مقدار مقاومت معادل بیشتر از بیشترین مقاومت موجود درمدار است.
- برای اندازه گیری ولتاژ در مدار، ولت متر به صورت موازی بسته می‌شود، شکل۱۲ .

CarGeek.Live

CarGeek.Live

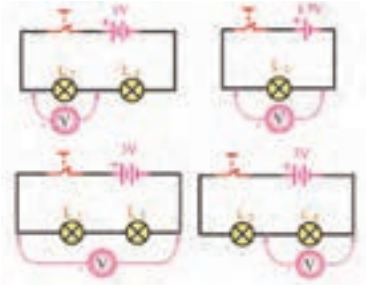

شکل ۱۲ ـ اتصال ولت متر به مدار سری

- در مدار سری، ولتاژ تغذیه متناسب با مقدار مقاومت‌های مدار بین آنها تقسیم می‌شود.

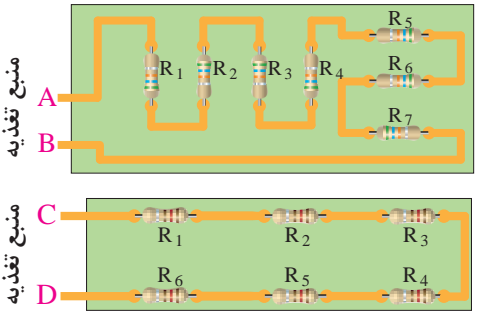

- نمونه‌های عملی مدارهای سری، شکل ۱۳.

الف ـ بین نقاط A و B مقاومت‌های R۱ تا R۷ سری شده‌اند.

ب ـ بین نقاط C و D مقاومت‌های R۱ تا R۶ سری شده‌اند.

شکل ۱۳ ـ اتصال سری مقاومت‌ها

مقادیر ولتاژ در مدار سری

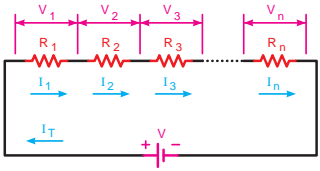

$V_1 = R_1 I_1$ ولتاژ دو سر مقاومت R_1

$V_2 = R_2 I_2$ ولتاژ دو سر مقاومت R_2

$V_3 = R_3 I_3$ ولتاژ دو سر مقاومت R_3

$V_n = R_n I_n$ ولتاژ دو سر مقاومت R_n

$V_T = R_T I_T$ ولتاژ کل مدار

$R_T = R_1 + R_2 + R_3 + \dots + R_n$

خصوصیات مدار سری

$$I_T = I_{R_1} = I_{R_2} = I_{R_3} = \dots = I_n \quad (1)$$

$$V = V_{R_1} + V_{R_2} + V_{R_3} + \dots + V_n \quad (2)$$

شکل ۱۴ ـ مقادیر ولتاژ در مدار سری

CarGeek.Live

CarGeek.Live

مدارهای موازی مقاومت‌ها

■ درمدار موازی، همواره مقدار مقاومت معادل کمتر از کمترین مقاومت موجود درمدار است.

$$\frac{1}{R_T}=\frac{1}{R_1}+\frac{1}{R_2}+\frac{1}{R_3}+\dots+\frac{1}{R_n}$$

■ در مدار موازی، ولتاژ تغذیه ارتباطی با مقدار مقاومت‌های مدار ندارد. ولتاژ دو سر مقاومت‌ها همواره برابر با ولتاژ تغذیه است.

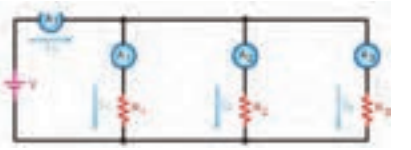

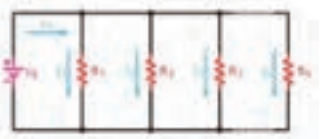

■ در مدار موازی جریان کل برا بر با مجموع جریان‌های هر شاخه است شکل ۱۵ و ۱۶.

خصوصیات مدار موازی

$$V=V_{R_1}=V_{R_2}=V_{R_3}=\dots=V_n \quad (1)$$

$$I_T=I_1+I_2+I_3+\dots+I_n \quad (2)$$

شکل ۱۵ ــ مقادیر ولتاژ در مدار سری

$I_1=\frac{V}{R_1}$ جریان عبوری از مقاومت R_1

$I_2=\frac{V}{R_2}$ جریان عبوری از مقاومت R_2

$I_3=\frac{V}{R_3}$ جریان عبوری از مقاومت R_3

$I_n=\frac{V}{R_n}$ جریان عبوری از مقاومت R_n

$I_T=\frac{V}{R_T}$ جریان عبوری از کل مدار

$$\frac{1}{R_T}=\frac{1}{R_1}+\frac{1}{R_2}+\frac{1}{R_3}+\dots+\frac{1}{R_n}$$

شکل ۱۶ ــ مقادیر جریان‌ها در مدارموازی

مقاومت‌های تابع عوامل فیزیکی

■ مقاومت حرارتی NTC ترمیستورهایی هستند که در اثر افزایش دما مقدار مقاومت آنها کاهش می‌یابد.

NTC مخفف حروف: NTC-Negative Temperature Coefficient است.

■ مقاومت حرارتی PTC ترمیستورهایی هستند که در اثر افزایش دما مقدار مقاومت آنها افزایش می‌یابد.

PTC مخفف حروف: PTC–Positive Temperature Coefficient است.

■ مقاومت تابع نور LDR مخفف کلمات: LDR- Light Dependent Resistor است.

■ مشخصات دیگر مقاومت‌های تابع عوامل فیزیکی مانند ضریب حرارتی، ماکزیمم فرکانس کار، ماکزیمم درجه حرارت مجاز نیز مطرح هستند که برای کسب اطلاعات بیشتر می‌توانید به سایر منابع مراجعه کنید.

CarGeek.Live

CarGeek.Live

منابع تولید الکتریسیته

اندازه باتری‌ها: باتری‌ها در اندازه‌های (size) مختلف ساخته می‌شوند در جدول ۴ اندازه و ابعاد باتری‌ها و علامت اختصاری مربوط به چند نوع باتری را ملاحظه می‌کنید.

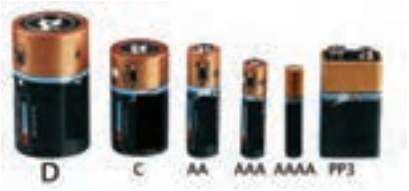

شکل ۱۷ اندازه انواع باتری‌های قلمی و کتابی را نشان می‌دهد.

جدول ۴ـ مشخصات چند نمونه باتری‌ها

علامت اختصاری	طول	عمق	عرض
AAA	۴۴/۵	۱۰/۵	-
AA	۵۰/۵	۱۴/۵	-
C	۵۰	۲۶/۲	-
D	۶۱/۵	۳۴/۲	-
PP۳	۴۸/۵	۱۷/۵	۲۶/۵

شکل ۱۷ ـ اندازه انواع باتری‌ها

اتصال سری پیل‌ها

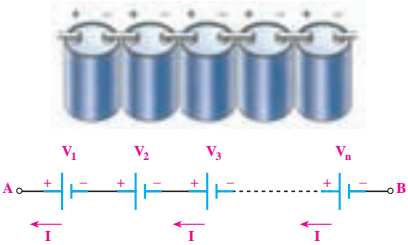

- اگر پیل‌ها را طوری به هم وصل کنیم که قطب منفی هریک به قطب مثبت دیگری اتصال داشته باشد و این روش**اتصال** «تا آخرین پیل ادامه یابد، این نوع اتصال را « اتصال **سری**» یا موافق پیل‌ها می‌نامند، شکل ۱۸ .
- جریان عبوری از مدار چند پیل که با هم سری شده‌اند، برای همه پیل‌ها مساوی است.
- ولتاژ کل پیل‌های سری شکل ۱۸ از رابطه زیر قابل محاسبه است:

$$V_{AB} = V_1 + V_2 + V_3 + \dots + V_n$$

شکل ۱۸ـ اتصال سری پیل ها

ولتاژ استاندارد پیل‌ها و باتری‌ها

پیل‌ها در ولتاژ استاندارد ۱/۲ v، ۱/۵ vو باتری‌ها در ولتاژ استاندارد ۲/۴ v، ۳ v، ۳/۶ v، ۳/۷ v، ۴/۵ v، ۶ v ، ۹ v، ۱۲ vو ۲۴ v ساخته می‌شوند.

CarGeek.Live

CarGeek.Live

مواد به کار رفته در ساختمان باتری‌ها: در تکنولوژی ساخت باتری‌ها از مواد مختلفی استفاده می‌کنند، مثلا باتری‌های لیتیومی (lithium) در انواع مختلف ساخته می‌شوند. بعضی از انواع آن عبارتند از :

LI-Ion، $LI-FeS_2$، $LI-Mno_2$، $LI-SoCl_2$. این باتری‌ها طول عمر زیاد و تنوع ساخت دارند.
باتری‌های اکسید نقره (silver-oxide) دارای ابعاد کوچک هستند و در ماشین حساب‌ها و ساعت‌های مچی مورد استفاده قرار می‌گیرند.باتری‌های نیکل کادمیوم (NI-CD) و نیکل متال هیدرید (NI-MH) از انواع دیگرباتری هستند که شارژ پذیرند.
باتری‌های معمولی اتومبیل باتری اسید سرب و باتری (Seal Lead Acid) هستند که باتری‌هایی شارژ پذیرند.

باتری‌های خورشیدی (solar Cell) باتری‌هایی دارای ساختار غیر شیمیایی هستند و از ترکیبات سیلیکن (سیلیسیم SI) ساخته می‌شوند که به نور حساس هستند و ایجاد ولتاژ می‌کنند.

■ مشخصات فنی باتری شکل ۱۹

Specification of Gel Battery 12N7-BS

Model	Voltage (v)	Capacity(ah) 10hr	Dimension(mm)			Approx. Weight(kgs)
			L	W	H	
12N7-BS	12v	7Ah	137	76	124	2.60

MOQ: 300 pcs **gel battery**

Warranty: 12 months

Usage: wuyang125/street bike/motorcycle

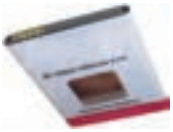

شکل ۱۹ـ برگه مشخصات یک نمونه باتری

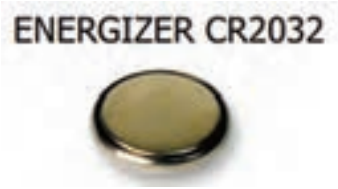

Lithium Coin

Specifications

Classification:	"Lithium Coin"
Chemical System:	Lithium / Manganese Dioxide (Li/MnO_2)
Designation:	ANSI / NEDA-5004LC, IEC-CR2032
Nominal Voltage:	3.0 Volts
Typical Capacity:	240 mAh (to 2.0 volts) (Rated at 15K ohms at 21°C)
Typical Weight:	3.0 grams (0.10 oz.)
Typical Volume:	1.0 cubic centimeters (0.06 cubic inch)
Typical IR:	10,000 - 40,000 mΩ
Max Rev Charge:	1 microampere
Energy Density:	198 milliwatt hr/g, 653 milliwatt hr/cc
Typical Li Content:	0.109 grams (0.0038 oz.)
UL Recognized:	MH29980
Operating Temp:	-30C to 60C
Self Discharge:	~1% / year

شکل ۲۰ ـ برگه مشخصات باتری ساعت

CarGeek.Live

CarGeek.Live

مخزن انرژی (Power Bank)

پاور بانک که برای شارژ تلفن همراه در مواقعی که به برق دسترسی ندارید، مورد استفاده قرار می‌گیرد. در شکل ۲۱ یک نمونه پاور بانک و قسمتی از برگه اطلاعات آن به زبان اصلی آورده شده است.

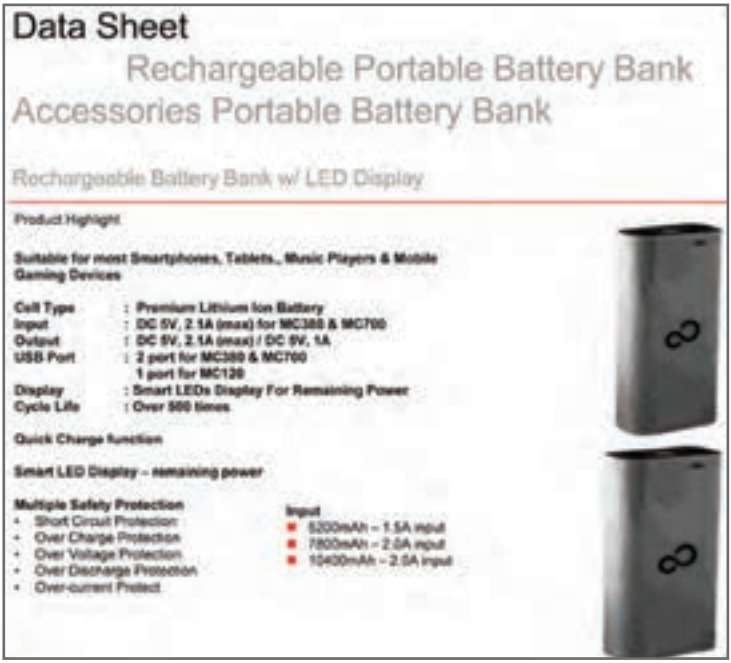
Data Sheet
Rechargeable Portable Battery Bank
Accessories Portable Battery Bank
Rechargeable Battery Bank w/ LED Display
Product Highlight
Suitable for most Smartphones, Tablets., Music Players & Mobile Gaming Devices
Cell Type : Premium Lithium Ion Battery
Input : DC 5V, 2.1A (max) for MC380 & MC700
Output : DC 5V, 2.1A (max) / DC 5V, 1A
USB Port : 2 port for MC380 & MC700
1 port for MC120
Display : Smart LEDs Display For Remaining Power
Cycle Life : Over 500 times
Quick Charge function
Smart LED Display – remaining power
Multiple Safety Protection
- Short Circuit Protection
- Over Charge Protection
- Over Voltage Protection
- Over Discharge Protection
- Over-current Protect
Input
- 5200mAh – 1.5A input
- 7800mAh – 2.0A input
- 10400mAh – 2.5A input

شکل ۲۱ــ برگه مشخصات یک نمونه پاور بانک

ترانسفورماتور

■ **روابط مورد استفاده در ترانسفور ماتور ایده‌آل** : اگر تعداد دور اولیه سیم‌پیچ ترانسفورماتور را N_1 و ولتاژ آن را V_1 و جریان آن را I_1 در نظر بگیریم. $P_1 = V_1 \times I_1$ توان اولیه ولتاژ ثانویه V_2 و جریان آن I_2 و تعداد دور سیم پیچ ثانویه N_2 نام دارد. کمیت‌های اولیه را با اندیس P اول کلمه primary و کمیت‌های ثانویه را با اندیس S اول کلمه Secondary نیز نشان می‌دهند. مثلاً P_S یعنی توان ثانویه و P_P یعنی توان اولیه، توانی که به بار می‌رسد یعنی توان ثانویه $P_2=V_2\times I_2$ است. در یک ترانسفور ماتور ایده‌آل (یعنی ترانسفورماتوری که از تلفات آن صرفنظر کرده‌ایم).

$$P_1 = P_2 \longrightarrow V_1 I_1 = V_2 I_2$$

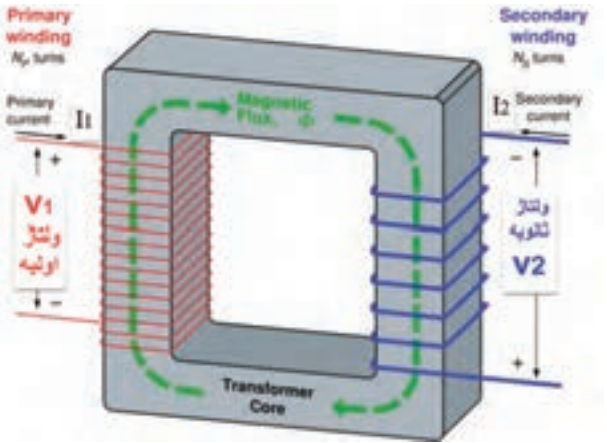

روابط بین ولتاژ و جریان و دور در این ترانسفورماتور به این صورت است. شکل ۲۲.

$$\frac{V_1}{V_2} = \frac{N_1}{N_2} = \frac{I_2}{I_1}$$

CarGeek.Live

CarGeek.Live

شکل ۲۲ــ رفتار ترانسفورماتور

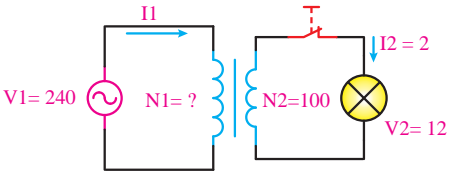

مثال: در شکل ۲۳ برای روشن کردن یک لامپ ۱۲ولتی توسط برق شهر با ولتاژ ۲۴۰ ولت از یک ترانسفورماتور کاهنده (۲۴۰ به ۱۲ولت) استفاده می‌کنیم. اگر تعداد دور ثانویه ($N_۲$) برابر ۱۰۰ دور باشد، تعداد دور اولیه و جریان اولیه را حساب کنید. از ثانویه ۲ آمپر جریان عبور می‌کند.

شکل ۲۳

حل:

دور $\frac{V_۱}{V_۲}=\frac{N_۱}{N_۲}\rightarrow\frac{۲۴۰}{۱۲}=\frac{N_۱}{۱۰۰}\rightarrow ۲۰=\frac{N_۱}{۱۰۰}\rightarrow N_۱=۲۰۰۰$

آمپر $\frac{V_۱}{V_۲}=\frac{I_۲}{I_۱}\rightarrow\frac{۲۴۰}{۱۲}=\frac{۲}{I_۱}\rightarrow ۲۰I_۱=۲\rightarrow I_۱=\frac{۲}{۲۰}=۰/۱$

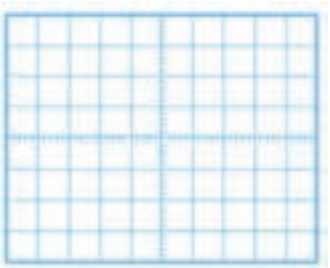

راهنمایی برای ترسیم موج سینوسی: برای ترسیم موج باید محور عمودی برحسب ولتاژ و محور افقی برحسب زمان باشد. ابتدا زمان تناوب موج را به‌دست می‌آوریم.

$$T=\frac{۱}{f}=\frac{۱}{۱۰۰۰}=۱\,\text{msec}$$

مقیاس مناسبی برای محور افقی انتخاب می‌کنیم. مثلاً هر خانه افقی را معادل ۰/۲ میلی ثانیه در نظرمی‌گیریم، لذا تعداد خانه‌های افقی ۵ = $\frac{۱}{۰/۲}$ می‌شود، پس یک سیکل را در ۵ خانه افقی رسم می‌کنیم. برای دامنه باید مقیاس طوری انتخاب شود که قله تا قله موج در تعداد خانه‌های عمودی به درستی ترسیم شود. مثلاً هر خانه عمودی را معادل ۲ ولت در نظرمی گیریم. تعداد خانه‌های عمودی برای رسم قله‌تا قله موج خانه ۴ = $\frac{۸}{۲}$ می‌شود، لذا قله‌تا قله موج را در ۴ خانه عمودی رسم می‌کنیم، شکل۲۴.

شکل ۲۴

CarGeek.Live

CarGeek.Live

رابطه‌های مورد استفاده برای محاسبه مقاومت، جریان، ولتاژ و توان

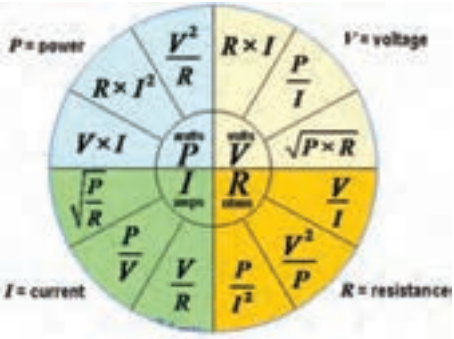

رابطه‌های مورد استفاده برای محاسبه مقاومت، جریان، ولتاژ و توان در شکل ۲۵ ارائه شده است. در هر ربع مختصات، رابطه‌های مربوط به محاسبه یکی از کمیت‌های ولتاژ، جریان، مقاومت و توان آورده‌شده است.در صورت نیازمی‌توانید در حل مسائل از آن‌ها استفاده‌کنید و آن‌ها را بخاطر بسپارید.

شکل ۲۵

مدارهای جریان متناوب

خود القایی از نقطه نظر انرژی : مدارهای جریان متناوب شامل عناصری مانند مقاومت، سلف و خازن یا ترکیبی از این عناصر است، گروهی از عناصر مانند مقاومت، توان را بصورت حرارت تلف می‌کنند. گروه دیگر مانند سلف (سیم پیچ) و خازن توان الکتریکی را بصورت انرژی ذخیره می‌کنند. در سلف وقتی جریان مدار زیاد می‌شود انرژی گرفته شده از منبع در سلف به‌صورت میدان مغناطیسی در اطراف آن ذخیره می‌شود(شکل۲۶). وقتی که افزایش جریان متوقف می‌شود میدان مغناطیسی ثابت باقی می‌ماند و مبادله انرژی از مدار به سلف قطع می‌شود. تا هنگامی که جریان شروع به کم شدن نکرده است انرژی ذخیره شده در سلف به مولد باز نمی‌گردد. انرژی ذخیره‌شده در سلف توان غیرفعال یا توان راکتیو (Reactive) نام دارد.

هنگامی که جریان شروع به کم شدن می‌کند، میدان مغناطیسی نیز شروع به کم شدن می‌کند و انرژی ذخیره شده در خود را به مدار باز می‌گرداند. شکل ۲۷ بازگشت انرژی را به مدار نشان می‌دهد.

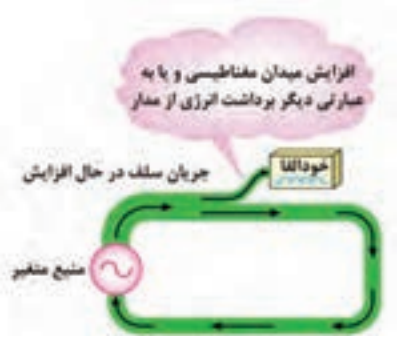

شکل۲۶ ـ ذخیره انرژی در سیم‌پیچ

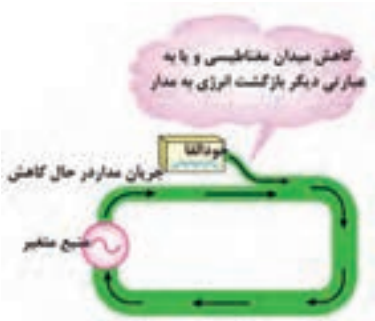

شکل۲۷ ـ بازگشت انرژی به مدار

CarGeek.Live

CarGeek.Live

خازن از نقطه نظرمصرف انرژی: اگر خازن به جریان متناوب متصل شود، چون جهت ولتاژ دو سر خازن در جریان متناوب تغییر می‌کند، خازن نیز مشابه سلف به‌طور دائم در حال تبادل انرژی خواهد بود. انرژی ذخیره شده در یک خازن به صورت ذخیره بارهای الکترواستاتیکی در سطح صفحات آن صورت می‌گیرد (شکل ۲۸). خازن در لحظاتی که ولتاژ دو سر آن در حال افزایش است یعنی، در شرایط دریافت و ذخیره سازی انرژی قرار دارد.
هنگامی که ولتاژ خازن شروع به کاهش کند بارهای الکترو استاتیکی شروع به کم شدن کرده و انرژی ذخیره شده مطابق شکل ۲۹ به مدار باز می‌گردد.

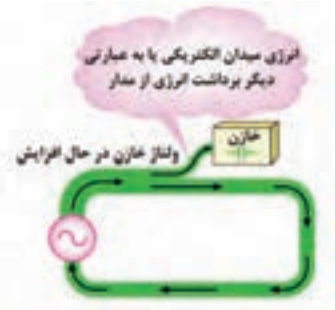

شکل ۲۸ ـ ذخیره انرژی در خازن

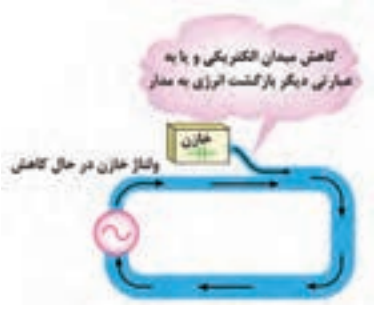

شکل۲۹ ـ بازگشت انرژی به مدار

طراحی سؤال: با توجه به الگوی پرسش مربوط به رابطه ضریب خودالقایی سیم‌پیچ بوبین، سؤالات دیگری را طراحی و به کمک هم‌کلاسی‌های خود حل کنید.
سیم‌های مورد استفاده در بوبین‌پیچی، ترانس پیچی و موتورپیچی به سیم لاکی معروف‌اند، این سیم بر اساس قطر و بر حسب میلی‌متر استاندارد می‌شوند. مثلاً منظور از سیم ۰/۶۰ یعنی سیمی که قطر آن ۰/۶۰ mm است. این عدد، قطر سیم بدون لاک است. بر روی سیم‌های لاکی، لایه نازکی از لاک مخصوص به عنوان عایق قرار دارد. بنابراین برای اندازه‌گیری قطر سیم لاکی باید این لایه لاک از روی سیم برداشته شود. رابطه بین قطر و سطح مقطع سیم‌ها با مقطع گرد به صورت زیر و از رابطه مساحت دایره محاسبه می‌شود.

- در این رابطه d قطر سیم و A سطح مقطع سیم است.

$$A = \frac{\pi d^{۲}}{۴}$$

بنابراین با داشتن قطر سیم می‌توان سطح مقطع سیم را بدست آورد.

مثال: اگر سیمی دارای قطر ۱/۳۸۲ میلی‌متر باشد سطح مقطع آن چند $mm^{۲}$ است؟

$$A = \frac{\pi d^{۲}}{۴} = \frac{۳/۱۴ \times ۱/۳۸۲^{۲}}{۴} = ۱/۵ mm^{۲}$$

CarGeek.Live

CarGeek.Live

علامت مربوط به انواع سیم‌های مورد استفاده در سیم‌کشی ساختمان (داخل لوله)

M : سیم مقاوم در برابر رطوبت (سیم کولر آبی)،
T : سیم کواکسیال یا سیم آنتن و سیم رابط دستگاه‌های تصویری،
Y: سیم مدارات خبری (به تنهایی بیان می‌شود).
O : فاقد سیم محافظ یا سیم ارت،
J : دارای سیم محافظ به رنگ سبز و زرد،
MH : کابل چند رشته‌ای باهادی افشان (قابل‌انعطاف).
سیمT : یک کابل دو سیمه که از یک رشته سیم داخلی یا مرکزی با عایق PVC و یک سیم مسی که بر روی عایق سیم مرکزی بافته شده است.

نکته

علائم ذکر شده در بالا را به خاطر نسپارید (حفظ نکنید). در صورت نیاز باید بتوانید با مراجعه به منابع مختلف آنها را شناسایی کنید و مورد استفاده قرار دهید.

روابط مربوط به محاسبه قطر سیم

■ با توجه به جدول ۵ متناسب با توان مورد نظر چگالی جریان انتخاب می‌شود.

$$d = \sqrt{\frac{۴A}{\pi}} = ۱/۱۳\sqrt{\frac{I}{J}} \qquad A = \frac{I}{J}$$

A : سطح مقطع سیم برحسب میلی‌مترمربع
I : جریان عبوری از سیم بر حسب آمپر
J: چگالی جریان برحسب $\frac{\text{آمپر}}{\text{میلی متر مربع}}$

جدول کامل مشخصات سیم‌های لاکی

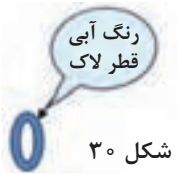

در جدول ۶ تعداد شش ستون وجود دارد که ستون اول از سمت چپ قطر سیم بدون لاک و در ستون دوم از سمت چپ قطر سیم با لاک داده شده است. معمولاً درظاهر به نظر می‌رسد که سیم لاکی بدون روکش است، ولی یک لایه بسیار نازک ازماده‌ای بنام شارلاک روی آن پوشیده شده است، شکل ۳۰.

جدول ۵ـ مشخصات توان و چگالی جریان

P (V.A)	J ($\frac{\text{آمپر}}{\text{میلی‌متر مربع}}$)
۰–۵۰	۴
۵۰–۱۰۰	۳/۵
۱۰۰–۲۰۰	۳
۲۰۰–۵۰۰	۲/۵

شکل ۳۰

CarGeek.Live

CarGeek.Live

در ستون سوم از سمت چپ سطح مقطع سیم بدون روپوش(لاک) آمده است، ستون چهارم از سمت چپ وزن سیم بر حسب گرم به ازاء هر متر و ستون پنجم از سمت چپ مقاومت سیم بر حسب اهم برای یک متر داده شده است. آخرین ستون تعداد دور یعنی تعداد مقطع سیمی‌که در یک سانتی‌متر مربع جای می‌گیرد را به ما می‌دهد.

جدول ۶ـ مشخصات سیم‌های لاکی

قطر سیم mm	قطر سیم با لاک mm	سطح مقطع سیم mm^2	وزن سیم gr/m	مقاومت سیم Ω/m	تعداد دور در هر cm^2
۰/۳۵	۰/۳۸	۰/۰۹۶	۰/۸۹۰	۰/۱۸۲۴	۵۸۰
۰/۳۷	۰/۴۰	۰/۱۰۸	۰/۹۹۴	۰/۱۶۳۲	۵۲۰
۰/۴۰	۰/۴۳	۰/۱۲۶	۱/۱۶۰	۰/۱۳۹۶	۴۵۰
۰/۴۵	۰/۴۸	۰/۱۵۹	۱/۴۸۰	۰/۱۱۰۳	۳۷۰
۰/۵۰	۰/۵۴	۰/۱۹۶	۱/۸۳۰	۰/۰۸۹۴	۳۰۰
۰/۵۵	۰/۵۹	۰/۲۳۸	۲/۲۰۰	۰/۰۷۳۸	۲۵۰
۰/۶۰	۰/۶۴	۰/۲۸۳	۲/۶۲	۰/۰۶۲۱	۲۱۰
۰/۶۵	۰/۶۹	۰/۳۳۴	۲/۹۷	۰/۰۵۲۶	۱۸۰
۰/۷۰	۰/۷۴	۰/۳۸۵	۳/۴۳	۰/۰۴۵۵	۱۶۰
۰/۷۵	۰/۸۴	۰/۴۴۴	۳/۹۵	۰/۰۳۹۵	۱۴۰
۰/۸۰	۰/۸۹	۰/۵۰۴	۴/۴۸	۰/۰۳۴۸	۱۲۰
۰/۸۵	۰/۹۴	۰/۵۶۸	۵/۰۵	۰/۰۳۰۹	۱۱۰
۰/۹۰	۰/۹۹	۰/۶۳۶	۵/۶۶	۰/۰۲۷۵	۱۰۰
۰/۹۵	۱/۰۶	۰/۷۰۹	۶/۳۱	۰/۰۲۴۷	۹۰
۱/۰۰	۱/۱۶	۰/۷۸۶	۷/۰۰	۰/۰۲۲۳	۸۱
۱/۱۰	۱/۲۶	۰/۹۵۰	۸/۴۶	۰/۰۱۸۵	۷۵
۱/۲۰	۱/۳۶	۱/۱۳۱	۱۰/۰۹	۰/۰۱۵۵	۵۶
۱/۳۰	۱/۴۶	۱/۳۲۷	۱۱/۸	۰/۰۱۳۲	۴۸
۱/۴۰	۱/۵۶	۱/۵۳۹	۱۳/۷	۰/۰۱۱۴	۴۰
۱/۵۰	۱/۶۶	۱/۷۷۰	۱۵/۷۵	۰/۰۰۹۹	۳۳
۱/۶۰	۱/۷۶	۲/۰۱۱	۱۷/۹	۰/۰۰۸۸	۲۵
۱/۷۰	۱/۷۶	۲/۲۷۰	۲۰/۲	۰/۰۰۷۷	۲۰
۱/۸۰	۱/۸۶	۲/۵۴۵	۲۲/۶	۰/۰۰۶۹	۱۷
۱/۹۰	۱/۹۶	۲/۸۳۵	۲۵/۲	۰/۰۰۶۲	۱۵
۲	۲/۰۷	۳/۱۴۲	۲۸/۰۰	۰/۰۰۵۶	۱۲
۲/۵	۲/۵۷	۴/۹۰۸	۴۳/۷	۰/۰۰۳۶	۷
۳	۳/۰۸	۷/۰۷۹	۶۲/۹	۰/۰۰۲۵	ـ

CarGeek.Live

CarGeek.Live

جدول ۷ـ مشخصات سیم‌های لاکی

تعداد دور در هر cm²	مقاومت سیم Ω/m	وزن سیم gr/m	سطح مقطع سیم mm²	قطر سیم با لاک mm	قطر سیم mm
۲۰۰۰۰	۸/۹۴	۰/۰۱۹	۰/۰۰۲	۰/۰۶۲	۰/۰۵
۱۵۰۰۰	۶/۲۱	۰/۰۲۷	۰/۰۰۲۸	۰/۰۷۵	۰/۰۶
۱۱۰۰۰	۴/۵۶	۰/۰۳۷	۰/۰۰۳۹	۰/۰۸۵	۰/۰۷
۹۰۰۰	۳/۴۹	۰/۰۴۸	۰/۰۰۵۰	۰/۰۹۵	۰/۰۸
۷۰۰۰	۲/۷۶	۰/۰۶۰	۰/۰۰۶۴	۰/۱۰۸	۰/۰۹
۶۰۰۰	۲/۲۳	۰/۰۷۴	۰/۰۰۷۹	۰/۱۱۵	۰/۱۰
۵۰۰۰	۱/۸۴	۰/۰۸۵	۰/۰۰۹۵	۰/۱۳	۰/۱۱
۴۰۰۰	۱/۵۵	۰/۱۰۵	۰/۰۱۱۵	۰/۱۴	۰/۱۲
۳۶۰۰	۱/۳۲	۰/۱۲۰	۰/۰۱۳۳	۰/۱۵	۰/۱۳
۳۲۰۰	۱/۱۴	۰/۱۴۳	۰/۰۱۵۴	۰/۱۶	۰/۱۴
۲۸۰۰	۰/۹۹	۰/۱۶۴	۰/۰۱۷۷	۰/۱۷	۰/۱۵
۲۵۰۰	۰/۸۷	۰/۱۸۴	۰/۰۲۱۱	۰/۱۸	۰/۱۶
۲۲۵۰	۰/۷۷۳	۰/۲۱۰	۰/۰۲۲۷	۰/۱۹	۰/۱۷
۲۰۰۰	۰/۶۸۹	۰/۲۳۵	۰/۰۲۵۴	۰/۲۰	۰/۱۸
۱۸۰۰	۰۶۱۹	۰/۲۶۰	۰/۰۲۸۴	۰/۲۱	۰/۱۹
۱۶۵۰	۰/۵۵۷	۰/۲۸۹	۰/۰۳۱۴	۰/۲۲	۰/۲۰
۱۵۰۰	۰/۵۰۷	۰/۳۳۰	۰/۰۳۴۶	۰/۲۳	۰/۲۱
۱۴۰۰	۰/۴۶۰	۰/۲۴	۰/۰۳۸	۰/۲۴	۰/۲۲
۱۳۰۰	۰/۴۲۲	۰/۳۵۰	۰/۰۴۲	۰/۲۵	۰/۲۳
۱۲۰۰	۰/۳۸۸	۰/۳۹۰	۰/۰۴۵	۰/۲۶	۰/۲۴
۱۱۰۰	۰/۳۵۷	۰/۴۲۵	۰/۰۴۹	۰/۲۷	۰/۲۵
۱۰۲۰	۰/۳۳۰	۰/۴۶۰	۰/۰۵۳	۰/۲۸۵	۰/۲۶
۹۵۰	۰/۳۰۶	۰/۴۹۵	۰/۰۵۷	۰/۲۹۵	۰/۲۷
۸۷۰	۰/۲۸۵	۰/۵۳۳	۰/۰۶۲	۰/۳۰۵	۰/۲۸
۸۰۰	۰/۲۶۶	۰/۶۱۲	۰/۰۶۶	۰/۳۱۵	۰/۲۹
۷۷۰	۰/۲۴۸	۰/۶۴۵	۰/۰۷۱	۰/۳۳	۰/۳۰
۶۹۰	۰/۲۱۸	۰/۷۴۰	۰/۰۸۰	۰/۳۵	۰/۳

CarGeek.Live

CarGeek.Live

تشخیص پایه‌ها و سالم‌بودن دیود با مولتی‌متر دیجیتالی

اغلب مولتی‌مترهای دیجیتالی دارای وضعیت آزمایش دیود هستند. شکل ۳۱ وضعیت آزمایش دیود را نشان می‌دهد.
در مورد تعیین آند و کاتد دیود و صحت دیود در کتاب درسی توضیح لازم داده شد. با مولتی‌متر دیجیتالی می‌توان دیود معیوب را از دیود سالم تشخیص داد. در صورتی‌که سیم منفی (سیم مشترک یا Com) مولتی‌متر به کاتد و سیم مثبت آن به آند دیود وصل شود، اگر علامت OL روی صفحه نمایش مولتی‌متر ظاهر شود، دیود معیوب و قطع است و اگر عدد صفر (۰) نشان داده شود، دیود اتصال کوتاه است. شکل‌های ۳۲ تا ۳۴ دیودهای معیوب را نشان می‌دهد.

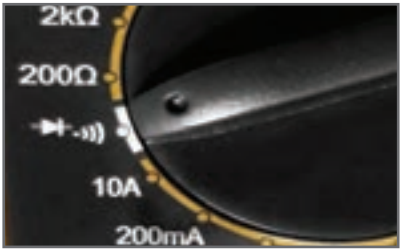

شکل ۳۱

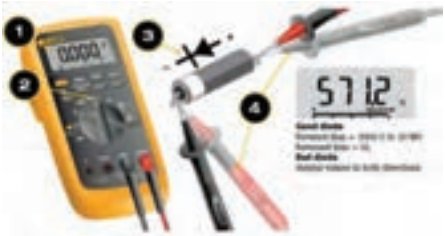

شکل ۳۲ـ تست دیود ناسالم و اتصال کوتاه

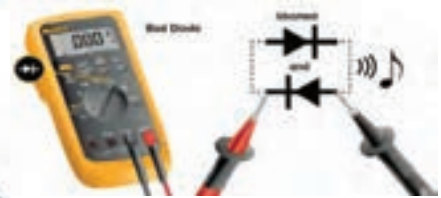

شکل ۳۳ـ دیود معیوب و اتصال کوتاه

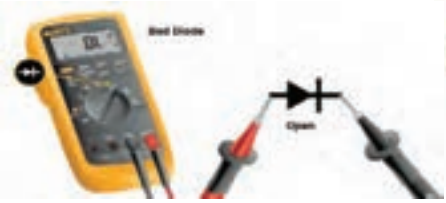

شکل ۳۴ـ دیود معیوب و قطع است

■ **مقادیر حد در دیود:** هر دیود برای جریان عبوری مستقیم و ولتاژ معکوسِ مشخصی ساخته می‌شود. کارخانه‌های سازنده، مشخصات زیادی از دیودها را در اختیار قرار می‌دهند که بسته به نوع طراحی، می‌توان از آنها استفاده نمود. در ادامه به برخی از مشخصه‌های الکتریکی دیودها، که معمولاً در طراحی یکسوکننده‌ها به کار می‌رود، اشاره می‌کنیم.

الف) مشخصه‌های جریان

■ **ماکزیمم جریان مستقیم یا متوسط دیود (I_F)** : مقدار ماکزیمم جریان DC یا متوسط جریان که مجاز هستیم از دیود عبور دهیم بدون اینکه دیود آسیب ببیند «جریان ماکزیمم مستقیم» یا متوسط جریان، نام دارد. در صورتی که در اثر عبور این جریان، حرارت ایجادشده در

CarGeek.Live

CarGeek.Live

اتصال PN در هوای آزاد به‌خوبی نتواند دفع شود، باید دیود را روی گرماگیر نصب نمود. در شکل ۳۵، ماکزیمم جریان مستقیم و ماکزیمم متوسط جریان (I_F) برای سه نوع سیگنال نشان داده شده است.

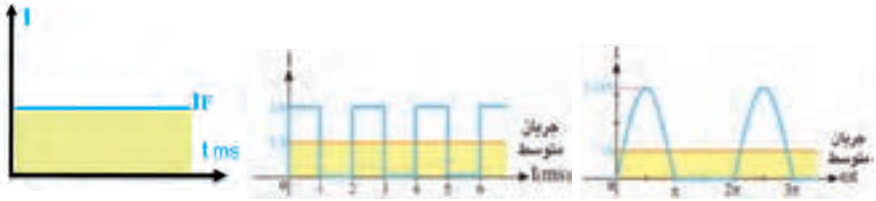

شکل ۳۵

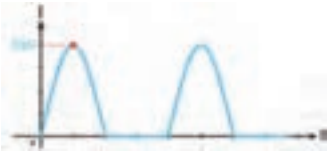

شکل ۳۶

■ **ماکزیمم جریان تکراری دیود (I_{FRM})**: حداکثر دامنهٔ جریانی که به صورت تکرار سیکل‌ها در دیود جاری می‌گردد، ماکزیمم جریان تکراری دیود نام دارد. شکل ۳۶ دامنهٔ ماکزیمم جریان تکراری (I_{FRM}) را نشان می‌دهد.

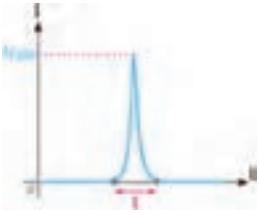

■ **ماکزیمم جریان لحظه‌ای دیود (I_{FSM})**: حداکثر جریان غیرتکراری که دیود می‌تواند در لحظه‌ای بسیار کوتاه (حدود چند میکروثانیه یا میلی‌ثانیه) تحمل کند، جریان لحظه‌ای دیود نام دارد. اگر این جریان چند بار پشت سرهم به دیود اعمال شود دیود ممکن است بسوزد. شکل ۳۷ این جریان را نشان می‌دهد.

I_F = Forward Current
I_{FRM} = Maximum Repetitive Current
I_{FSM} = Maximum Surge Forward Current

شکل ۳۷

ب) مشخصه‌های ولتاژ

مشخصه‌های ولتاژ مقادیری از انواع ولتاژ هستند که در بایاس معکوس در دو سر دیود افت می‌کند. کارخانه‌های سازنده حداکثر مقدار مجاز این ولتاژها را در اختیار مصرف‌کنندگان قرار می‌دهند. مهم‌ترین مشخصه‌های ولتاژ عبارت‌اند از:

■ **ماکزیمم ولتاژ معکوس مجاز ثابت (V_R)**: حداکثر ولتاژی است که در بایاس معکوس، دو سر دیود قرار می‌گیرد و دیود آسیب نمی‌بیند. شکل ۳۸ ماکزیمم ولتاژ معکوس مجاز ثابت را نشان می‌دهد.

■ **ماکزیمم ولتاژ معکوس تکراری (V_{RRM})**: حداکثر ولتاژ معکوس که به صورت تکرار سیکل‌ها در دو سر دیود قرار می‌گیرد و دیود آسیب نمی‌بیند، V_{RRM} نام دارد. در شکل ۳۹ ماکزیمم ولتاژ معکوس تکراری نشان داده شده است.

CarGeek.Live

CarGeek.Live

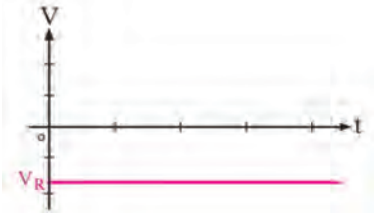

شکل ۳۸

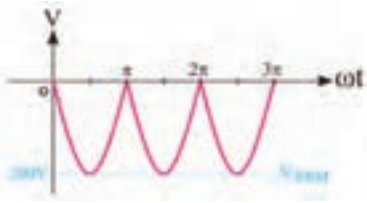

شکل ۳۹

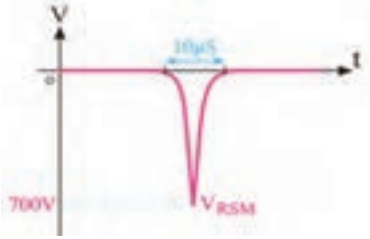

■ **ماکزیمم ولتاژ معکوس لحظه‌ای (V_{RSM})**: حداکثر ولتاژی است که دیود می‌تواند در بایاس معکوس در لحظه بسیار کوتاه تحمل کند. شکل ۳۵، V_{RSM} را نشان می‌دهد.

V_R =Reverse Voltage
V_{RRM} = Maximum Repetitive Reverse Voltage
I_{RSM} = Maximum Repetitive Surge Voltage

شکل ۴۰

مقاومت استاتیکی و دینامیکی دیود

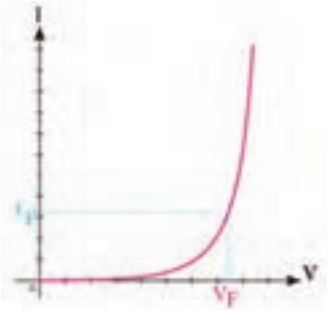

مقاومت اهمی در یک دیود از تقسیم افت ولتاژ دو سر دیود بر جریان عبوری از آن به دست می‌آید. مقاومت دیود در مقابل عبور جریان مستقیم و متناوب فرق می‌کند. مقاومت دیود در مقابل عبور جریان مستقیم را مقاومت استاتیکی می‌نامند و مقدار آن را از رابطه روبه‌رو به دست می‌آورند. مقدار مقاومت استاتیکی یک دیود مشخص، به ازای جریان مستقیم عبوری از آن ثابت است، شکل ۴۱.

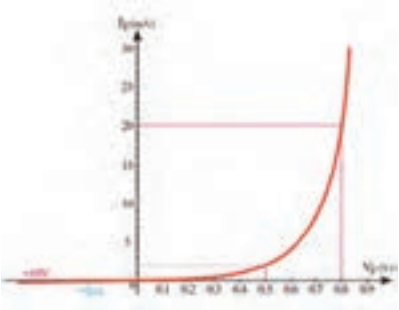

مثال: برای مشخصه شکل ۴۲ مقاومت استاتیکی (DC) را در جریان‌های ۲۰ mA، ۲ mA و μA ۲- به دست آورید.

$$r_{dc} = \frac{V_F}{I_F}$$

شکل ۴۱ـ نمایش مقاومت استاتیکی

شکل ۴۲

CarGeek.Live

CarGeek.Live

حل:

$I_F = ۲\ mA \xrightarrow{\text{منحنی}} V_F = ۰/۵V$ $\qquad r_{dc} = \frac{V_F}{I_F} = \frac{۰/۵V}{۲\ mA} = ۲۵۰\Omega$

$I_F = ۲۰\ mA \xrightarrow{\text{منحنی}} V_F = ۰/۸V$ $\qquad r_{dc} = \frac{V_F}{I_F} = \frac{۰/۸V}{۲۰mA} = ۴۰\Omega$

$I_F = -۲\ \mu A \xrightarrow{\text{منحنی}} V_F = -۱۰V$ $\qquad r_{dc} = \frac{V_F}{I_F} = \frac{-۱۰V}{-۲\mu A} = ۵\ M\Omega$

همان‌طورکه مشاهده می‌شود دیود در بایاس موافق مقاومت کم و در بایاس مخالف مقاومت زیاد دارد.

■ **مقاومت دینامیکی:** مقاومت دیود در مقابل جریان متناوب را مقاومت دینامیکی می‌نامند و آن را از رابطه زیر به‌دست می‌آورند.

$r_{ac} = r_d = \frac{\Delta V_F}{\Delta I_F}$ $\qquad$ r_d مقاومت دینامیکی (d=dynamic)

تغییرات ولتاژ یا جریان را با دلتا (Δ) نشان می‌دهند. مقاومت دینامیکی در اثر تغییر مقاومت لایه سد به‌دلیل تغییرات حاصل از جریان متناوب به وجود می‌آید و مقدار آن در اثر افزایش ولتاژ خارجی کم می‌شود، شکل ۴۳.

مثال: برای منحنی شکل ۴۴ مطلوب است:

الف) مقاومت AC برای ناحیه۱

ب) مقاومت AC برای ناحیه۲

ج) مقایسه مقاومت نواحی ۱و۲

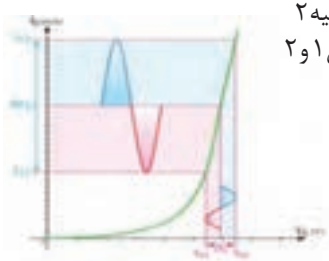

شکل ۴۳ ـ نمایش مقاومت دینامیکی

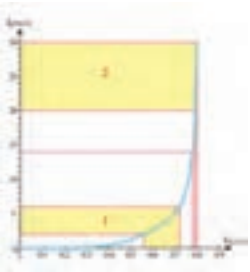

شکل۴۴

حل:

الف) برای ناحیه ۱

$r_{ac_۱} = \frac{\Delta V_F}{\Delta I_F} = \frac{۰/۱۵}{۴} = ۳۷/۵\Omega$ $\qquad \Delta I_F = ۶-۲=۴mA$ $\qquad \Delta V_F = ۰/۷۲-۰/۵۷=۰/۱۵V$

ب) برای ناحیه ۲

$r_{ac_۲} = \frac{\Delta V_F}{\Delta I_F} = \frac{۰/۰۲}{۱۰} = ۲\Omega$ $\qquad \Delta I_F = ۳۰-۲۰=۱۰\ mA$ $\qquad \Delta V_F = ۰/۸-۰/۷۸=۰/۰۲V$

ج) مقایسه مقاومت دینامیکی نواحی ۱ و ۲ $\qquad$ نسبت مقاومت‌ها $= \frac{۳۷/۵}{۲} \cong ۱۹$

CarGeek.Live

CarGeek.Live

کاربردهای دیگر LED

در کتاب درسی با برخی از کاربردهای دیود آشنا شده‌اید. شکل‌های الف، ب و پ ۴۵ برخی دیگر از کاربردهای LED را نشان می‌دهد.

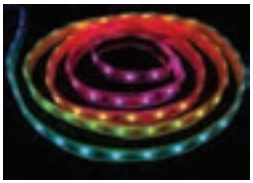

الف) ریسه با LED

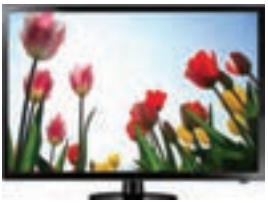

ب) تلویزیون با LED

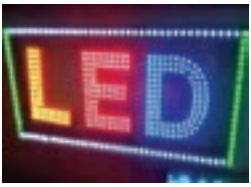

پ) تابلوی روان با LED

شکل ۴۵

ضربان در ولتاژ خروجی یکسوساز و چگونگی اندازه‌گیری آن

توسط مدارهای یکسوساز ولتاژ متناوب را به ولتاژ یک‌طرفه تبدیل می‌کنند. ولتاژ یکسوشده دارای نوسان‌هایی با فرکانس ۵۰ هرتز یا ۱۰۰ هرتز است. برای اینکه بتوانیم ولتاژ نوسان‌دار را به یک ولتاژ ثابت تبدیل کنیم، باید از صافی (فیلتر) استفاده کنیم. برای این منظور در توان‌های کم از خازن و در توان‌های زیاد از سلف استفاده می‌شود.

صافی خازنی: زمانی که خازن به صورت صافی به‌کار می‌رود، با بار به‌طور موازی قرار می‌گیرد. شکل ۴۶ مدار یکسوساز با صافی خازنی را نشان می‌دهد.

خازن ابتدا از مقدار صفر تا ماکزیمم ولتاژ نیم‌سیکل مثبت شارژ می‌شود. زمانی که ولتاژ خروجی از نقطه V_M شروع به کاهش می‌کند، دیودهای یکسوکننده در بایاس معکوس قرار می‌گیرند و ولتاژ دو سر بار از طریق تخلیه خازن تأمین می‌شود، به عبارت دیگر خازن از طریق بار دشارژ می‌شود. شکل‌های ۴۷ و ۴۸ شارژ و دشارژ خازن صافی را نشان می‌دهد.

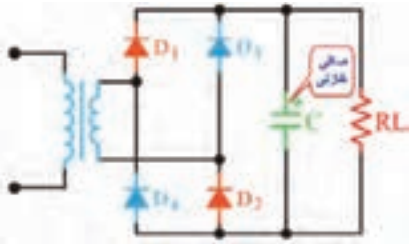

شکل ۴۶

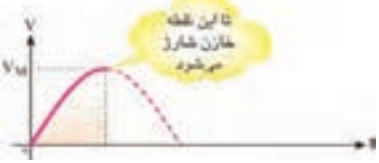

شکل ۴۷

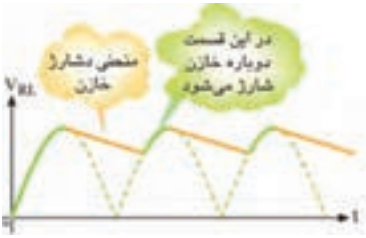

شکل ۴۸

CarGeek.Live

CarGeek.Live

هر قدر ظرفیت خازن بزرگ‌تر باشد، زمان دشارژ آن در بار بیشتر و ضربان یا ریپل(Ripple) کمتر است. شکل‌های ۴۹ و ۵۰ منحنی دشارژ دو نوع خازن با ظرفیت کم و زیاد را در بار مساوی نشان می‌دهد.

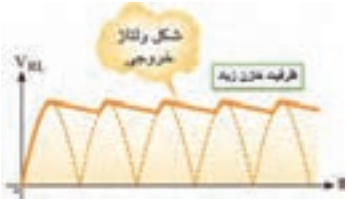

شکل ۴۹

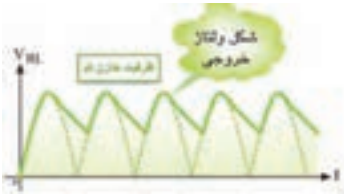

شکل ۵۰

اگر ظرفیت خازن ثابت باشد و بار تغییر کند، ضربان تغییر می‌کند. شکل‌های ۵۱ و ۵۲ منحنی ولتاژ خروجی را به ازای دو بار متفاوت نشان می‌دهد.

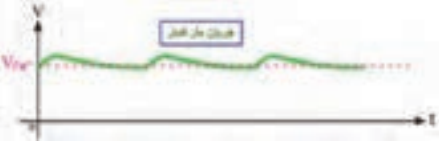

شکل ۵۱

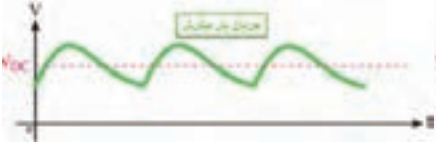

شکل ۵۲

اگر به خروجی یکسوکننده با صافی خازنی، هیچ باری وصل نشود (بی‌باری) خروجی کاملا صاف است. شکل ۵۳ شکل موج خروجی صافی را در حالت بی‌باری نشان می‌دهد.

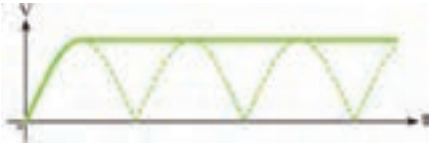

شکل ۵۳

محاسبه مقدار پیک تا پیک ضربان:

برای محاسبه ضربان در مدار یکسوساز با صافی، چون دامنه ضربان کم و میلی‌ولت (mv) است و روی موج DC یکسوشده سوار است، به وضوح قابل رؤیت نیست. لذا باید ابتدا اسیلوسکوپ را در وضعیت AC قرار داد. سپس با کلید سلکتور $\frac{VOLT}{DIV}$ دامنه ضربان را افزایش داد تا رؤیت و قابل اندازه‌گیری شود. شکل ۵۴ ضربان را در این حالت نشان می‌دهد. با اندازه‌گیری تعداد خانه‌های عمودی موج و ضرب آن در عدد $\frac{VOLT}{DIV}$ مقدار پیک تا پیک ضربان به‌دست می‌آید.

CarGeek.Live

CarGeek.Live

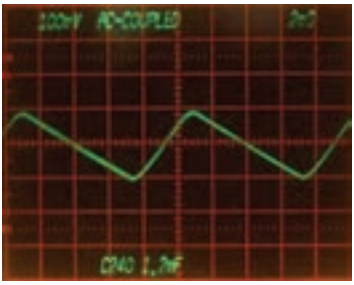

یادآور می‌شود که بهترین شرایط برای هر دستگاه الکترونیکی اعمال ولتاژ DC بدون ضربان است که با استفاده از رگولاتور ولتاژ و منابع تغذیه سوئیچینگ به‌دست می‌آید.

شکل ۵۴

■ برگه اطلاعات آی‌سی رگولاتور

در ادامه قسمتی از یک نمونه برگه اطلاعات آی‌سی رگولاتور را ملاحظه می‌کنید. برای مشاهده سایر اطلاعات می‌توانید به سایت all datasheet.Com مراجعه کنید.

μA۷۸۰۰ SERIES

POSITIVE-VOLTAGE REGULATORS

SLVS۰۵۶J – MAY ۱۹۷۶ – REVISED MAY ۲۰۰۳

POST OFFICE BOX ۶۵۵۳۰۳ • DALLAS, TEXAS ۷۵۲۶۵ ۱

- **۳-Terminal Regulators**
- **Output Current up to ۱/۵ A**
- **Internal Thermal-Overload Protection**
- **High Power-Dissipation Capability**
- **Internal Short-Circuit Current Limiting**
- **Output Transistor Safe-Area Compensation**
- **description/ordering information**

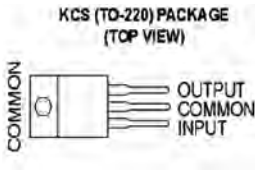

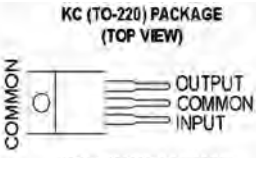

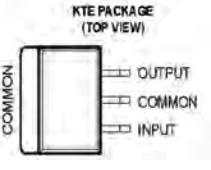

This series of fixed-voltage integrated-circuit voltage regulators is designed for a wide range of applications.

These applications include on-card regulation for elimination of noise and distribution problems associated with single-point regulation. Each of these regulators can deliver up to ۱/۵ A of output current. The internal current-limiting and thermal-shutdown features of these regulators essentially make them immune to overload.

In addition to use as fixed-voltage regulators, these devices can be used with external components to obtain adjustable output voltages and currents, and also can be used as the power-pass element in precision regulators.

CarGeek.Live

CarGeek.Live

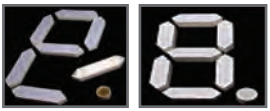

شکل ۵۵

■ **نقش مقاومت R در مدارهای هفت‌قطعه‌ای (Seg-۷)**

هر دیود در بایاس موافق جریان معینی را تحمل می‌کند. هفت قطعه‌ای، حداقل از ۷ عدد دیود تشکیل شده است. شکل ۵۵ هفت قطعه‌ای را نشان می‌دهد.

برای محدود کردن جریان هر LED، باید مقاومتی را با آن سری کنید. محاسبه مقدار مقاومت هر LED در کتاب درسی توضیح داده شد. شکل‌های ۵۶، ۵۷ و ۵۸ سه مدار با Seg-۷ و مقاومت سری با هر LED را نشان می‌دهد.

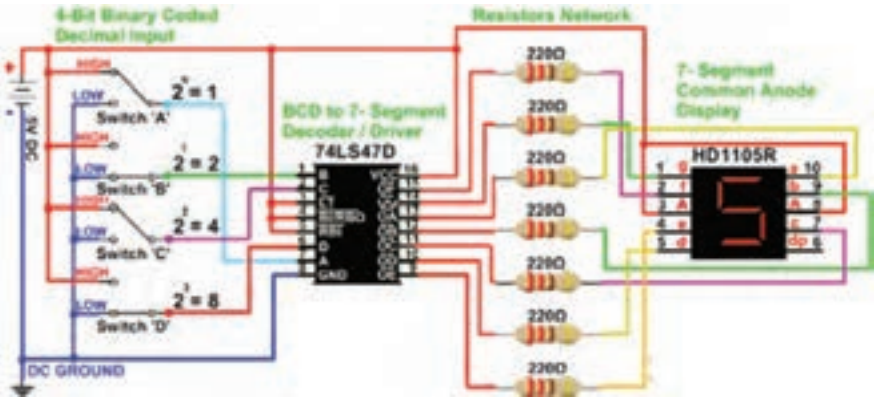

شکل ۵۶

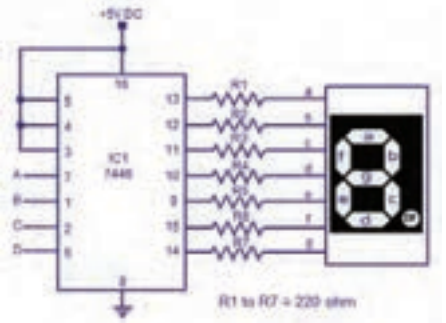

شکل ۵۷

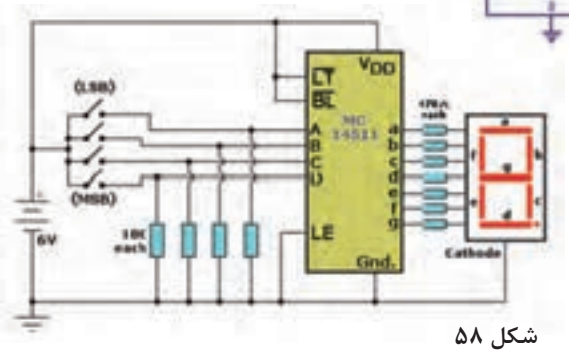

شکل ۵۸

CarGeek.Live

CarGeek.Live

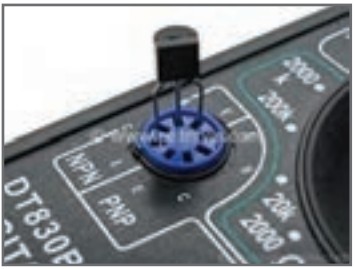

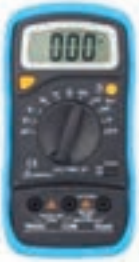

شکل ۵۹

استفاده از مولتی‌متر برای آزمایش صحت ترانزیستور: در کتاب درسی چگونگی تعیین پایه‌های ترانزیستور و صحت آن شرح داده شد. اگر به مولتی‌متر دیجیتالی توجه کنید، روی پانل آن ترمینالی وجود دارد که می‌توان پایه‌های ترانزیستور را مطابق شکل۵۹ به آن اتصال داد. ابتدا باید کلید سلکتور در وضعیت hfe قرار داده شود. چنانچه اتصال پایه‌های ترانزیستور به درستی انجام گیرد یعنی بیس به ترمینال B و امیتر به ترمینال E و کلکتور به ترمینال C اتصال داده شود و ترانزیستور سالم باشد، روی صفحه نمایش عدد hfe نشان داده می‌شود. hfe نسبت تغییرات جریان کلکتور(I_C) به جریان بیس(I_B) است. دستگاه مولتی‌متر ترانزیستور را در نقطه‌ای بایاس و نسبت $\frac{I_C}{I_B}$ را در آن نقطه نشان می‌دهد.

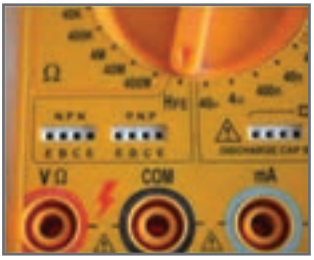

شکل ۶۰ محل ترمینال hfe را در دو نوع مولتی‌متر نشان می‌دهد.

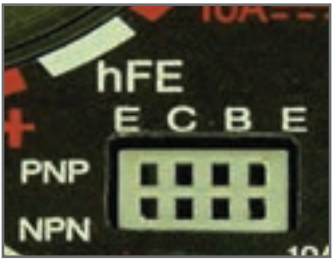

شکل ۶۰

حل چند مثال برای بایاس سرخود

مثال ۱:

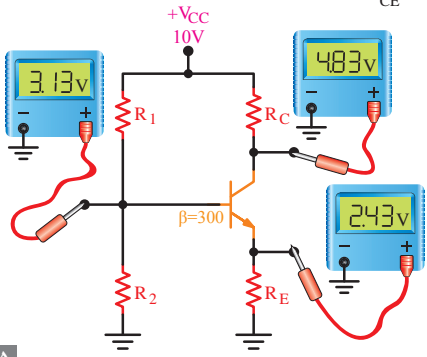

در شکل ۶۱، مطلوب است محاسبه V_{BE}، V_{CE}

حل: با توجه به شکل V_B= ۳/۱۳V V_E= ۲/۴۳ V V_C= ۴/۸۳ V

لذا $V_{BE} = V_B - V_E$ = ۳/۱۳ − ۲/۴۳ = ۰/۷ V

$V_{CE} = V_C - V_E$ = ۴/۸۳ − ۲/۴۳ =۲/۴ V

شکل۶۱

CarGeek.Live

CarGeek.Live

مثال ۲:

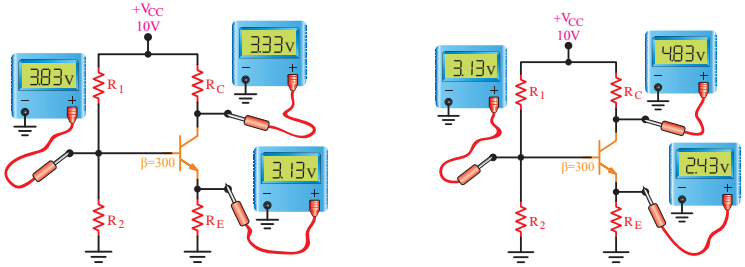

در شکل ۶۲، مطلوب است محاسبه V_{BE}، V_{CB}

حل: با توجه به شکل $V_B = ۳/۸۳\ V$

$V_C = ۳/۳۳\ V \quad V_E = ۳/۱۳\ V$

لذا $V_{BE} = V_B - V_E = ۳/۸۳ - ۳/۱۳ = ۰/۷\ V$

$V_{CE} = V_C - V_E = ۳/۳۳ - ۳/۱۳ = ۰/۲\ V$

لذا $V_{CB} = V_{CE} - V_{BE} = ۰/۲ - ۰/۷ = -۰/۵\ V$

شکل ۶۲

هرگاه ولتاژ کلکتور- بیس در ترانزیستور NPN منفی شود، دیود بیس- کلکتور در بایاس موافق قرار می‌گیرد. چون هر دو دیود، دیود بیس- کلکتور و دیود بیس- امیتر در بایاس موافق قرار دارند، ترانزیستور در اشباع کار می‌کند. در ناحیه اشباع، جریان پایه‌های ترانزیستور ماکزیمم و V_{CE} تقریباً صفر ولت است.

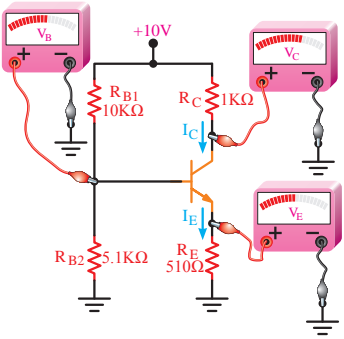

شکل ۶۳

مثال ۳: در شکل ۶۳، مطلوب است محاسبه ولتاژ پایه‌های ترانزیستور (V_B، V_E، V_C)، $V_{BE} = ۰/۷\ V$.

حل:

محاسبهٔ V_B

$$V_B = \frac{V_{CC}R_۲}{R_۱ + R_۲} \qquad V_B = \frac{۱۰ \times ۵/۱}{۵/۱ + ۱۰} = ۳/۳۷\ V$$

محاسبهٔ V_E

$$V_E = V_B - V_{BE} \Rightarrow V_E = ۳/۳۷ - ۰/۷ = ۲/۶۷$$

محاسبهٔ I_E

$$I_E = \frac{V_E}{R_E} = \frac{۲/۶۷}{۵۱۰\Omega} \Rightarrow I_E = ۵/۲۳\ mA \Rightarrow I_C = I_E = ۵/۲۳\ mA$$

محاسبهٔ V_C

$$V_C = V_{CC} - R_C I_C \Rightarrow V_C = ۱۰ - (۵/۲۳ \times ۱) = ۴/۷۷$$

CarGeek.Live

CarGeek.Live

منحنی‌های مشخصهٔ ترانزیستور

روابط بین جریان‌ها و ولتاژها وتغییرات آنها درترانزیستور وهمچنین ضریب تقویت به عواملی چون درجه حرارت، فرکانس و غیر خطّی بودن المان‌ها بستگی دارد. منظور از غیر خطّی بودن، این است که نسبت تغییرات جریان‌ها و ولتاژها تابع یک معادله خطی ریاضی نیست. معمولاً از طریق ریاضی به سادگی نمی‌توان مقادیر را به‌دست آورد. بنابراین، از منحنی‌هایی که بیان‌کننده روابط بین جریان‌ها و ولتاژها است، استفاده می‌شود. این منحنی‌ها عبارت‌اند از:

الف) منحنی مشخصه ورودی ب) منحنی مشخصه انتقالی پ) منحنی مشخصه خروجی

در ادامه بحث، دربارهٔ هر یک از سه منحنی ذکر شده توضیحاتی خواهیم داد. البته این منحنی‌ها برای آرایش امیتر مشترک ترسیم شده‌اند.

منحنی مشخصهٔ ورودی ترانزیستور یا منحنی بیس امیتر

شکل منحنی مشخصه: در شکل ۶۴ منحنی مشخصه ورودی ترانزیستور AC ۱۲۷ در حالت امیتر مشترک نشان داده شده است. این ترانزیستور از جنس ژرمانیم است و به همین دلیل، جریان بیس نسبتاً زیادی دارد. منحنی مشخصه ورودی ترانزیستور، بیان‌کننده مقدار جریان ورودی برحسب ولتاژ ورودی است. چون مدار ورودی به یک دیود شباهت دارد، منحنی مشخصه آن نیز شبیه منحنی مشخصه ولت ـ آمپر دیود معمولی است.

اطلاعات قابل استخراج از منحنی مشخصهٔ ورودی

از منحنی مشخصه ورودی اطلاعات زیر را می‌توان استخراج نمود.

الف) نقطه کارورودی: به ازای یک V_{CE} معین بامعلوم بودن هر یک از کمیت‌های V_{BE} یا I_B از روی منحنی، نقطه کار ورودی مشخص می‌شود.

مثال۱: درشکل ۶۵ به ازای ولتاژ V_{BE}=۰/۶ V مختصات نقطه کار ورودی را مشخص کنید.

حل: اگر مطابق شکل ۶۵ از نقطه V_{BE}=۰/۶ V خطی بر محور V_{BE} عمود کنیم، منحنی را در نقطه Q قطع می‌کند، از نقطه Q خطی بر محور I_B عمود می‌کنیم، محل تلاقی این خط با محور I_B مقدار I_B را در نقطه کار مشخص می‌کند.

V_{BE}= ۰/۶V

I_B=۳mA

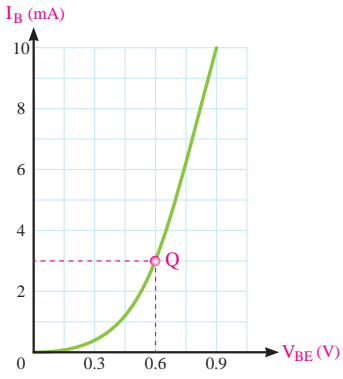

شکل ۶۵

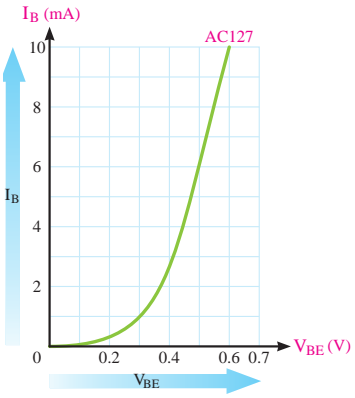

شکل ۶۴

CarGeek.Live

CarGeek.Live

ب) مقاومت دینامیک دیود بیس امیتر: اگر سیگنالی متناوب به بیس ترانزیستور اعمال کنیم، تغییر دامنه این سیگنال موجب آن می‌شود که افت پتانسیل دو سر پیوند بیس ـ امیتر، حول نقطه کار Q قدری تغییر کند. میزان این تغییرات در مقایسه با ولتاژ بایاس V_{BEQ} خیلی کم است؛ مثلاً اگر V_{BEQ}= ۰/۷ ولت فرض شود، ممکن است این تغییرات بین دو مقدار ۰/۶۹ V و ۰/۷۱ V در نوسان باشد. تغییرات V_{BE} باعث تغییرات جریان بیس ترانزیستور خواهد شد. طبق تعریف، مقاومت دینامیکی دیود بیس امیتر با نسبت تغییرات ولتاژ بیس امیتر به تغییرات جریان بیس ترانزیستور برابر است. مقاومت دینامیکی دیود بیس امیتر را با r_π نشان می‌دهند.

$$r_\pi = \frac{\Delta V_{BE}}{\Delta I_B}$$

منحنی مشخصهٔ انتقالی ترانزیستور

منحنی مشخصه انتقالی، رابطه بین جریان ورودی و جریان خروجی ترانزیستور را به‌ازای مقادیر ثابت V_{CE} نشان می‌دهد. در شکل ۶۶ منحنی مشخصه انتقالی ترانزیستور BC ۱۰۷ را به ازای V_{CE} = ۵V مشاهده می‌کنید. از منحنی مشخصه انتقالی ترانزیستور می‌توان β_{DC} و β_{ac} یا hfe را به‌دست آورد.

$$\beta_{DC} = \frac{I_C}{I_B}\Big|_{V_{CE}\ \text{ثابت}} \Rightarrow \beta_{ac} = hfe = \frac{\Delta I_C}{\Delta I_B}\Big|_{V_{CE}\ \text{ثابت}}$$

منحنی‌های مشخصهٔ‌خروجی ترانزیستور

منحنی مشخصه خروجی ترانزیستور، رابطهٔ بین جریان و ولتاژ خروجی را به‌ازای جریان ورودی معین نشان می‌دهد. اگر تقویت کننده امیتر مشترک باشد، جریان ورودی I_B، جریان خروجی Ic و ولتاژخروجی V_{CE} خواهد بود تقریباً همه کارخانه‌های سازنده ترانزیستور این منحنی را درحالت امیترمشترک ارائه می‌دهند. شکل ۶۷ منحنی مشخصه خروجی ترانزیستور را به ازای جریان I_Bهای مختلف و ثابت نشان می‌دهد.

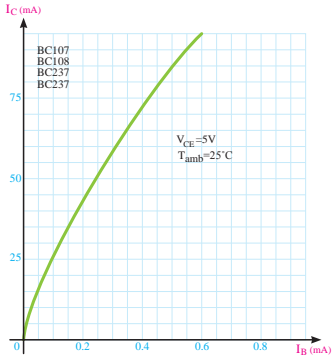

شکل ۶۶

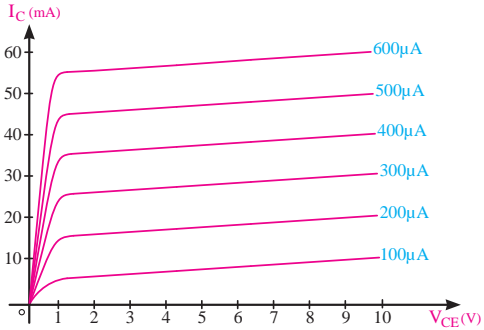

شکل ۶۷

CarGeek.Live

CarGeek.Live

تقویت‌کننده

چون برای تغییر شکل‌موج و تبدیل آن به موج مربعی می‌توان از تقویت‌کننده با ضریب‌تقویت زیاد استفاده نمود، برای آشنایی با ضریب تقویت به شرح مختصر آن می‌پردازیم. مدارهای تقویت‌کننده و مطالب مربوط به آن در سال‌های بعد به تفصیل شرح‌داده خواهد شد.

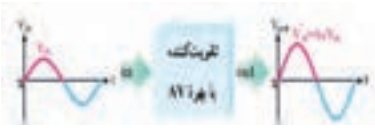

هرگاه سیگنالی مثلا سینوسی را به مداری بدهیم که دامنه ولتاژ و یا جریان را افزایش دهد به این مدار تقویت‌کننده گویند. مدار تقویت‌کننده شامل قطعات مختلف مانند مقاومت، سیم‌پیچ، دیود، ترانزیستور و سایر قطعات الکترونیکی و منبع تغذیه است. قطعات در مدار تقویت‌کننده ممکن است به‌صورت مجزا یا به‌صورت مجتمع (آی‌سی) باشد. در شکل ۶۸ تقویت‌کننده را به‌صورت بلوک دیاگرام و شکل موج ورودی و خروجی آن را مشاهده می‌کنید.

ضریب تقویت ولتاژ = $\frac{\text{دامنه ولتاژ خروجی}}{\text{دامنه ولتاژ ورودی}}$

$$A_V=\frac{V_{OPP}}{V_{IPP}}=\frac{V_{OPK}}{V_{IPK}}=\frac{V_{Oe}}{V_{Ie}}$$

شکل ۶۸

هرگاه دامنه ولتاژ خروجی را به دامنه ولتاژ ورودی تقسیم‌کنیم، میزان بهره ولتاژ (ضریب تقویت) به دست می‌آید. A_V اول کلمات Amplification Of Voltage به معنی تقویت ولتاژ است.

اطلاعات قابل استخراج از منحنی‌های مشخصهٔ خروجی:

از منحنی‌های مشخصه خروجی ترانزیستور اطلاعات زیر را می‌توان استخراج نمود.

الف) نقطه کار

ب) جریان نشتی

پ) بهره جریان

ت) امپدانس (مقاومت) خروجی ترانزیستور

تقویت‌کننده ترانزیستوری

تقویت‌کنندهٔ امیتر مشترک (CE)

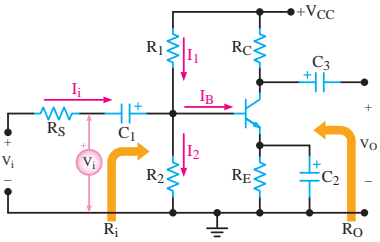

تقویت‌کننده امیتر مشترک، بیشترین کاربرد در انواع تقویت‌کننده‌ها را دارد. تقویت‌کننده امیتر مشترک علاوه‌بر تقویت جریان، تقویت ولتاژ را نیز انجام می‌دهد و به همین دلیل، در بسیاری از موارد، نسبت به تقویت‌کننده‌های دیگر برتری دارد. در مدار شکل ۶۹ یک تقویت کننده امیتر مشترک با بایاس سرخود را مشاهده می‌کنید.

شکل ۶۹

CarGeek.Live

CarGeek.Live

تقویت‌کنندهٔ بیس مشترک (CB)

در تقویت‌کننده بیس مشترک، ورودی مدار، امیتر بیس و خروجی آن کلکتور بیس است. شکل ۷۰ یک تقویت‌کننده بیس مشترک با تغذیه سرخود را نشان می‌دهد.

تقویت کنندهٔ کلکتورمشترک (CC)

اگر ورودی مدار تقویت‌کننده‌ای «بیس ـ کلکتور» وخروجی آن «امیتر ـ کلکتور» باشد. تقویت‌کننده در حالت کلکتور مشترک کار می‌کند. شکل ۷۱ یک تقویت‌کننده CC با تغذیه سرخود را نشان می‌دهد.

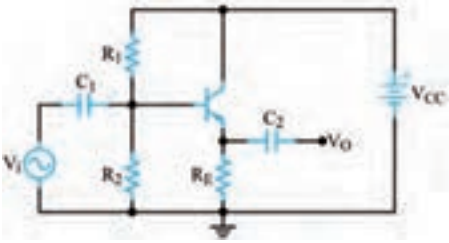

شکل ۷۱

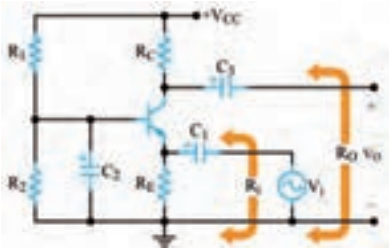

شکل ۷۰

مقایسهٔ سه نوع آرایش تقویت‌کننده‌ها از نظرمشخصات

همان‌طوری که در مباحث قبلی مشاهده کردید، سه نوع آرایش تقویت‌کننده‌ها (CE، CB و CC) از نظر میزان بهره ولتاژ و جریان و مقاومت‌های ورودی و خروجی کاملاً باهم متفاوت هستند. همچنین بهره توان این تقویت‌کننده‌ها که از رابطه $A_P = A_V \times A_I$ محاسبه می‌شود نیز باهم متفاوت است. تقویت‌کننده امیتر مشترک به علت داشتن بهره ولتاژ و بهره جریان نسبتاً زیاد بهره توان بسیار زیادی دارد به همین دلیل کاربرد آن در مدارهای مختلف الکترونیکی بسیار زیاد است. در جدول ۸ مشخصات این سه نوع آرایش را برای یک نوع ترانزیستور که از نظر بایاس تاحد امکان باهم تشابه دارند، مشاهده می کنید.

جدول۸

	امیتر مشترک (CE)	بیس مشترک (CB)	کلکتور مشترک (CC)
بهرهٔ جریان	متوسط	کم و کوچک‌تر از واحد	زیاد
بهرهٔ ولتاژ	متوسط	زیاد	کم و کوچک‌تر از واحد
بهرهٔ توان	خیلی زیاد	زیاد و تقریباً برابر بهرهٔ ولتاژ	زیاد و تقریباً برابر بهرهٔ جریان
مقاومت ورودی	متوسط	کم	زیاد
مقاومت خروجی	متوسط	زیاد	کم
اختلاف فاز	۱۸۰°	۰°	۰°

CarGeek.Live

CarGeek.Live

بهرهٔ تقویت‌کننده برحسب دسی‌بل (Decibel)

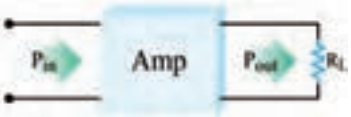

به شکل ۷۲ که بلوک دیاگرام یک تقویت‌کننده است توجه کنید. در این شکل توان داده شده به یک تقویت‌کننده را برابر P_{in} و توانی را که از آن گرفته می‌شود برابر P_{out} فرض می‌کنیم، طبق تعریف ده برابر لگاریتم اعشاری نسبت $\frac{P_{OUT}}{P_{IN}}$ تقویت‌کننده را ضریب تقویت توان برحسب دسی‌بل می‌نامیم. این موضوع با رابطه لگاریتمی مقابل بیان می‌شود.

$$A_P(dB) = ۱۰\log\frac{Pout}{Pin}$$

شکل ۷۲

مثال۲: درصورتی که توان وارد شده به شبکه شکل ۷۲ برابر یک وات و توان دریافتی از آن مساوی ۲ وات باشد، بهره قدرت این تقویت‌کننده چند دسی‌بل می‌شود؟

پاسخ: ابتدا A_P را محاسبه می‌کنیم.

$$A_P = \frac{P_{OUT}}{P_{IN}} = \frac{۲}{۱} = ۲ \quad \text{مرتبه}$$

مقدار A_P را در رابطه لگاریتمی دسی‌بل قرار می‌دهیم.

$$A_{P(db)} = ۱۰\log\frac{P_{OUT}}{P_{IN}} = ۱۰\log ۲$$

Log۲ = ۰/۳۰۱۰۳ است که برای سادگی محاسبات آن را برابر با ۰/۳ درنظر می‌گیریم و مقدار A_P را برحسب دسی‌بل محاسبه می‌کنیم.

$$A_{P(db)} = ۱۰ \times ۰/۳ = ۳$$

FETها

تقویت‌کننده‌های سیگنال کوچک FET

یکی ازکاربردهای مهم قطعات FET، ساخت مدارهای تقویت‌کننده ولتاژ است. از یک FET ممکن است به‌صورت سورس مشترک، گیت مشترک یا درین مشترک استفاده کنیم. هر یک از این سه آرایش، مشابه ترانزیستور BJT مشخصات ورودی و خروجی خاصی دارد.

مدار تقویت‌کنندهٔ سورس مشترک (Common source=CS)

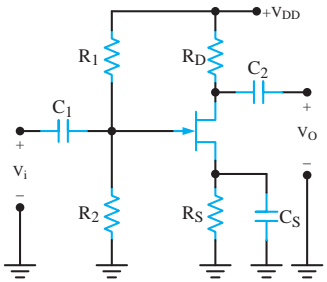

در شکل ۷۳ تقویت‌کننده سورس مشترک با ترانزیستور JFET کانال n را مشاهده می‌کنید.

شکل ۷۳

CarGeek.Live

CarGeek.Live

تقویت‌کنندهٔ گیت مشترک (Common gate=CG)

تقویت‌کننده گیت مشترک مشخصاتی مشابه تقویت‌کننده BJT بیس مشترک دارد. در شکل ۷۴ مدار یک تقویت‌کننده گیت مشترک را مشاهده می‌کنید. برای آنکه از این شکل درک بهتری داشته باشید، آن را به‌صورت شکل ۷۵ دوباره رسم کرده‌ایم. دقت کنید که محل هیچ‌کدام از اجزای مدار و یا جای ورودی و خروجی آن در این شکل تغییر نکرده است.

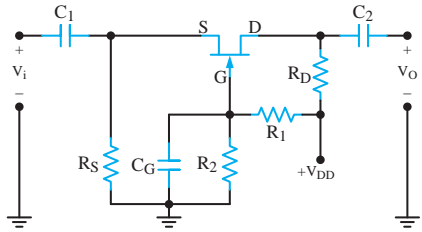

شکل ۷۴

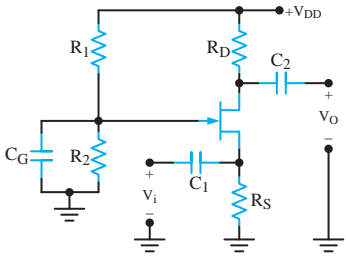

شکل ۷۵

تقویت‌کننده درین مشترک یا سورس پیرو (Common Drain=CD)

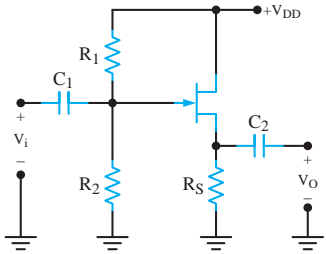

در شکل ۷۶ یک تقویت‌کننده درین مشترک دیده می‌شود. این مدار با مدار تقویت‌کننده BJT کلکتورمشترک مشابهت زیادی دارد. در این مدار، پایه درین در مقابل سیگنال ac زمین می‌شود. سیگنال ورودی به پایه گیت اعمال می‌شود و خروجی مدار از پایه سورس گرفته می‌شود.

شکل ۷۶

مقایسهٔ تقویت‌کننده‌های BJT با تقویت‌کننده‌های FET

ترانزیستور، هر آرایشی که داشته باشد، عمل تقویت را انجام می‌دهد. هر یک از آرایش‌های ترانزیستور در مدار، مشخصات ورودی وخروجی ویژه‌ای را ایجاد می‌کند. آرایش CE مناسب‌ترین ترکیب است؛ زیرا بیشترین بهره ولتاژ و جریان را دارد و در نهایت قدرت بیشتری را فراهم می‌سازد.
آرایش CB به علّت داشتن مقاومت ورودی خیلی کم و مقاومت خروجی زیاد برای ایجاد تطبیق امپدانس بین یک مولّد سیگنال با مقاومت داخلی کم و یک بار بزرگ مناسب است.
این آرایش به دلیل داشتن پاسخ فرکانسی وسیع، در فرکانس‌های بالا نیز کاربرد دارد.
آرایش CC به علّت دارا بودن مقاومت خروجی خیلی کم اغلب به عنوان یک بافر (جداگر) برای تطبیق دادن بارهای کوچک در مدار استفاده می‌شود. ضمن اینکه مدار جریان را نیز تقویت می‌کند. طبقه نهایی تقویت‌کننده‌های صوتی را که باید بلندگوهای با امپدانس کم را تغذیه کند، به‌صورت کلکتور مشترک می‌بندند.
ترانزیستورهای اثر میدان نیز مشابهت زیادی با آرایش‌های BJT دارند. با این تفاوت که مقاومت

CarGeek.Live

CarGeek.Live

ورودی FET بسیار بیشتراز مقاومت ورودی BJT است. به‌طور کلی ازنظرآرایش، مدارهای BJT با FET به‌صورت زیر مقایسه می‌شوند.

الف) آرایش CS مشخصاتی مانند آرایش CE دارد.

ب) مشخصات آرایش CG مانند آرایش CB است.

پ) آرایش CD مشخصاتی مانند آرایش CC دارد.

بررسی پروژه‌ها

تقویت‌کننده ۱۰ وات

سیگنال خروجی میکروفون‌ها بسیار ضعیف هستند. چنانچه آنها را مستقیم به آمپلی‌فایر وصل کنید سطح سیگنال خروجی بسیار کم خواهد بود. به‌طوری که ممکن است صدا به خوبی شنیده نشود. به همین دلیل باید قبل از اتصال میکروفون به تقویت‌کننده، کمی سطح سیگنال آن‌را توسط مدار پری آمپلی‌فایر تقویت کرده و سپس برای تقویت نهایی به مدار تقویت‌کننده اصلی متصل نمود. هنگام اتصال میکروفون به میکروکنترلر نیز باید از پری آمپلی‌فایر استفاده کرد. با توجه به اینکه خروجی میکروفون‌ها بسیار ضعیف بوده و سیگنال تولید شده توسط آن به‌طور مستقیم توسط ورودی میکروکنترلر تشخیص داده نمی‌شود باید آن را ابتدا توسط پری‌آمپلی‌فایر تقویت کرده و سپس به ورودی میکروکنترلر متصل نمود.

بلوک دیاگرام آی ـ سی TDA۲۰۰۳

شکل ۷۷ بلوک دیاگرام آی ـ سی TDA۲۰۰۳ را نشان می‌دهد. نقش پایه‌های این مدار به شرح زیر است.

پایه‌های ۱ و ۲: ورودی

پایه ۴: خروجی

پایه‌های ۳ و ۵: تغذیه

در نقشه شماتیک مدار تقویت‌کننده، ولومی برای کنترل شدت صوت قرار داده نشده‌است. به این دلیل که قرار است در ادامه خروجی بُرد پخش Mp۳ مستقیماً به ورودی این مدار متصل گردد. اگر برای مصارفی استفاده می‌کنید که به ولوم نیاز دارد، کافی‌است به‌صورت شکل ۷۸ مدار را به‌کار ببرید.

در این مدار با تنظیم ولوم می‌توانید شدت صدای خروجی را کنترل نمایید. ولوم دارای سه پایه است. سیگنال ورودی به یکی از پایه‌های ثابت داده می شود و پایه ثابت دیگر به زمین مدار متصل می‌گردد. حال می‌توانید از پایه متغیر (پایه وسط) سیگنال قابل کنترل را دریافت کنید. از این روش برای ورودی تقویت‌کننده‌های صوتی دیگر نیز می‌توانید استفاده نمایید.

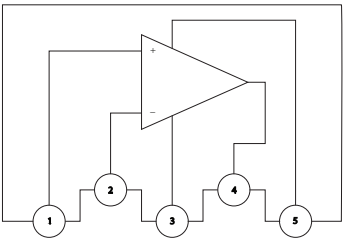

شکل ۷۷ ـ بلوک دیاگرام TDA۲۰۰۳

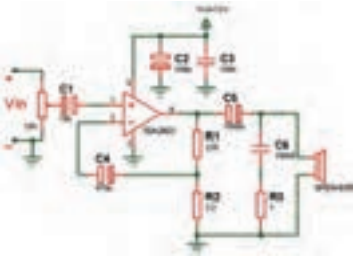

شکل۷۸ـ مدار تقویت‌کننده با ولوم کنترل شدت صوت

CarGeek.Live

CarGeek.Live

هارمونیک‌های یک موج

مضرب‌های فرد و زوج از فرکانس اصلی را در اصطلاح هارمونیک (Harmonic) می‌نامند. هر موج غیر سینوسی از ترکیب تعدادی موج سینوسی به‌وجود می‌آید. این امواج توسط دستگاه مخصوص (دستگاه طیف‌نما) از یکدیگر قابل تفکیک هستند. اگر فرکانس اصلی یک موج غیرسینوسی را f_A در نظر بگیریم، هارمونیک‌ها به‌ترتیب $1f_A$، $2f_A$، $3f_A$، $4f_A$ و سایر ضرایب فرد و زوج هستند. هرقدر شماره هارمونیک افزایش می‌یابد، مقدار دامنهٔ آن کم می‌شود.

هارمونیک‌های موج مربعی متقارن

هر موج مربعی متقارن فقط دارای هارمونیک‌های فرد است. یعنی اگر موج اصلی دارای فرکانس f_A باشد، هارمونیک‌ها دارای فرکانس $1f_A$، $3f_A$، $5f_A$ و سایر ضرایب فرد هستند. مثلاً اگر فرکانس اصلی برابر ۱MHZ باشدهارمونیک‌ها دارای فرکانس ۱MHZ، ۳MHZ، ۵MHZ و... است.
در شکل ۷۹ ترکیب هارمونیک اول و سوم از موج مربعی نشان داده‌شده است. در شکل ۸۰ ترکیب هارمونیک اول، سوم و پنجم از موج مربعی رسم‌شده است. مشاهده می‌کنید در این حالت موج حاصل از هارمونیک‌ها به موج مربعی نزدیک‌تر است.

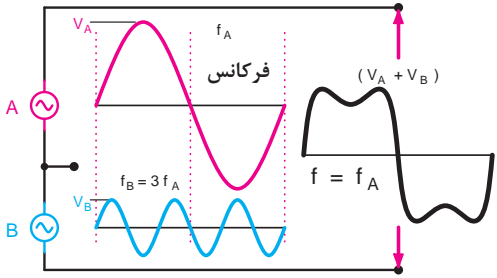

شکل ۷۹

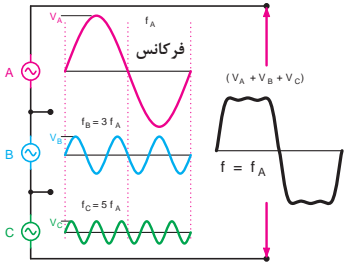

شکل ۸۰

مدار معادل واقعی خط انتقال

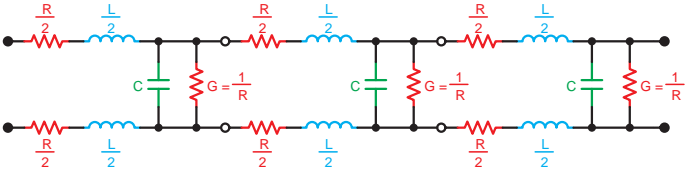

مدار معادل خط انتقال بر مبنای واحد طول سنجیده می‌شود. بر خلاف سیم معمولی، مدار معادل این خطوط از مجموعه R و L به‌طور سری و C و g به‌طور موازی مانند شکل ۸۱ تشکیل شده است.

شکل ۸۱

CarGeek.Live

CarGeek.Live

امپدانس مشخصه خط انتقال

امپدانس مشخصه خط انتقال، در تمام نقاط طول خط تقریباً ثابت است و مقدار تقریبی آن از رابطه $Z_\circ = \sqrt{\frac{L}{C}}$ به‌دست می‌آید.

$Z_\circ$= امپدانس مشخصه خط انتقال

L = اندوکتانس سری در واحد طول بر حسب هانری

C = ظرفیت خازنی بین دو سیم در واحد طول بر حسب فاراد

مثال: امپدانس مشخصه خط انتقال ایده‌آل را در حالتی که $L = ۰/۲\ \mu H$ و $C = ۴۰\ PF$ (در واحد طول) است، محاسبه کنید.

حل:

$$Z_\circ = \sqrt{\frac{L}{C}} \rightarrow Z_\circ = \sqrt{\frac{۰/۲\times ۱۰^{-۶}}{۴۰\times ۱۰^{-۱۲}}} = ۷۰/۷\Omega$$

شکل انواع سیگنال‌های ارسالی از مرکز تلفن

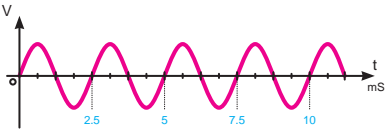

■ **بوق آزاد:** این سیگنال دارای فرکانسی در حدود ۳۵۰ تا ۴۴۰ هرتز است و پس از برداشتن گوشی از طرف مرکزتلفن به‌طور ممتد، ارسال می شود، شکل ۸۲.

شکل ۸۲ ـ بوق آزاد با زمان تناوب ۲/۲ تا ۸/۲ میلی‌ثانیه

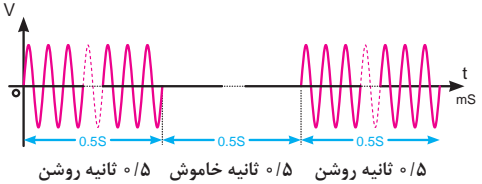

■ **بوق اشغال تلفن و اشغال خط شهری:** این سیگنال دارای فرکانسی در حدود ۴۸۰ تا ۶۲۰ هرتز است و حدود۰/۵ ثانیه روشن و ۰/۵ ثانیه خاموش است، شکل ۸۳.

شکل ۸۳ـ مشخصات سیگنال اشغال خط

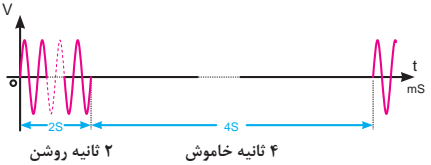

■ **سیگنال باز تاب زنگ:** این سیگنال دارای فرکانسی در حدود ۴۴۰ تا ۴۸۰ هرتز است (مشابه بوق آزاد) و حدود۲ ثانیه روشن و ۲ ثانیه خاموش است. فرکانس و زمان روشن و خاموش بودن این سیگنال در سیستم‌های مختلف، فرق می‌کند، شکل ۸۴.

شکل ۸۴ـ مشخصات سیگنال بازتاب زنگ

CarGeek.Live

CarGeek.Live

مدار معادل دیود چهار لایه

می‌توان دیود چهار لایه را به‌صورت شکل ۸۵ برش داد و آن را به دو بخش مطابق شکل ۸۶ تقسیم نمود. همان طور که در شکل ۸۶ مشاهده می‌شود نیمه سمت چپ معادل یک ترانزیستور PNP و نیمه سمت راست یک ترانزیستور NPN است. لذا طبق شکل ۸۷ دیود شاکلی از دوترانزیستور PNP و NPN تشکیل می‌شود. این دو ترانزیستور به یکدیگر کوپلاژ مستقیم شده‌اند. این مجموعه به قفل ترانزیستوری (Latch) معروف است.

همان طور که در شکل ۸۸ مشاهده می‌کنید، کلکتور TR_1 به بیس TR_2 و کلکتور TR_2 به بیس TR_1 اتصال دارد. این نوع اتصال باعث فیدبک مثبت می‌شود و می‌تواند شرایطی را به‌وجود آورد تا عمل قفل شدن ترانزیستوری انجام پذیرد.

در این حالت هر تغییری درجریان در هر نقطه‌ای از حلقه فیدبک، تقویت می‌شود و پس از تقویت با همان فاز به نقطه شروع برمی‌گردد. به شکل ۸۸ توجه کنید.

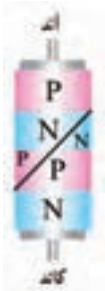

شکل ۸۵

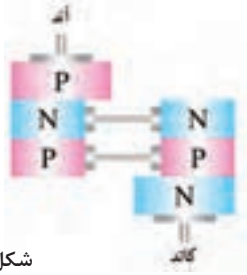

شکل ۸۶

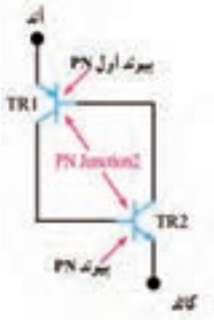

شکل ۸۷

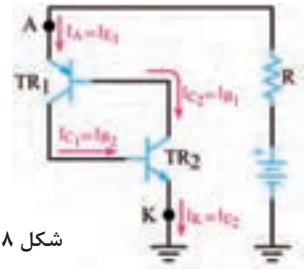

شکل ۸۸

مثلاً اگر جریان بیس TR_2 افزایش یابد، جریان کلکتور TR_2 افزایش می‌یابد و منجر به جاری شدن جریان بیشتری در بیس TR_1 می‌شود و در ادامه جریان کلکتور TR_1 بیشتری را ایجاد می‌کند. در نتیجه، بیس TR_2 با شدت بیشتری راه‌اندازی می‌شود. این روند یعنی بالا رفتن جریان‌ها ادامه می‌یابد تا این که هر دو ترانزیستور به اشباع می‌رسند. در این حالت دیود چهارلایه قفل می‌شود و طبق شکل الف ـ ۸۹ مانند یک کلید بسته یا وصل عمل می‌کند.

CarGeek.Live

CarGeek.Live

حال اگر عاملی بـاعث کـاهش جریان بیس TR۲ شود، جریان کلکتور TR۲ کاهش می‌یابد و جریان بیس TR۱ را کم می‌کند. کاهش جریان بیس TR۱ جریان کلکتور کمتری را به وجود می‌آورد و در ادامه، جریان بیس TR۲ را به مقدار بیشتری کاهش می‌دهد. این عمل ادامه می‌یابد تا اینکه هر دو ترانزیستور به حالت قطع می‌روند. در این شرایط دیود شاکلی مجدداً قفل شده و طبق شکل ب ـ ۸۹ شبیه به یک کلید باز (قطع) عمل می‌کند.

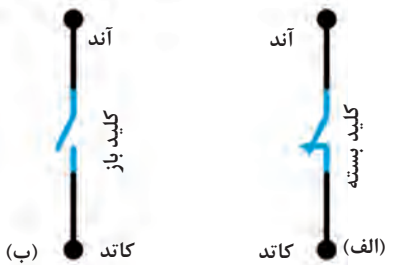

شکل ۸۹

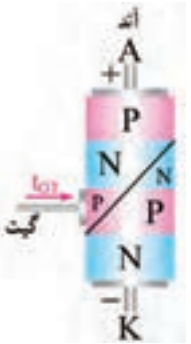

شکل ۹۰

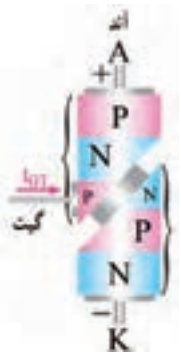

شکل ۹۱

■ مدار معادل SCR و عملکرد آن (SCR Equivalent Circuit)

برای درک بهتر عملکرد SCR می‌توان ساختمان کریستالی آن را مطابق شکل ۹۰، برش داد و آن را به دو نیمه جداگانه مانند شکل ۹۱ تقسیم نمود. مانند شکل ۹۲ یک نیمه از SCR معادل یک ترانزیستور PNP و نیمه دیگر آن معادل یک ترانزیستور NPN است که کلکتور و بیس آنها بهم کوپلاژ مستقیم شده‌اند.

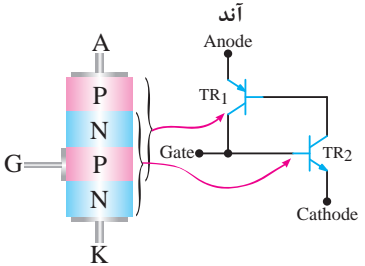

شکل ۹۲

■ روشن کردن SCR

هم‌زمان یک سیگنال راه‌انداز به پایه گیت آن اعمال کنیم. به منظور تشریح کار SCR چندحالت را مورد بررسی قرار می‌دهیم.

حالت اول: جریان و ولتاژ گیت صفر است: در این حالت جریان بیس TR_2 مساوی صفر و جریان IC_2 تقریباً معادل IC_O می‌شود. ازطرفی چون جریان IC_O بسیار ناچیز است، نمی‌تواند ترانزیستور TR_1 را روشن کند. در این شرایط هر دوترانزیستور در حالت خاموش باقی‌می‌مانند و طبق شکل ۹۳ بین آند و کاتد امپدانس بالایی قرار می‌گیرد که به معنای باز بودن مدار است.

CarGeek.Live

CarGeek.Live

حالت دوم: اعمال پالس مثبت به گیت: هرگاه یک پالس مثبت V_G را به گیت اعمال کنیم و دامنه V_G را به اندازه کافی بزرگ انتخاب نماییم به‌طوری‌که بتواند TR_2 را روشن کند، شرایط زیر رخ می‌دهد.

الف) با اعمال V_G مقدار جریان بیس ترانزیستور TR_2 یعنی I_{B2} افزایش می‌یابد.

ب) با زیاد شدن I_{B2} مقدار I_{C2} زیاد می‌شود.

پ) چون $I_{C2} = I_{B1}$ است، با افزایش I_{C2} مقدار I_{B1} زیاد می‌شود.

ت) با زیاد شدن I_{B1} مقدار جریان I_{C1} افزایش می‌یابد.

ث) چون $I_{C1}=I_{B2}$ است با زیاد شدن I_{C1} مقدار I_{B2} مجدداً زیاد می‌شود و دوره عملیات تکرار می‌گردد. در شکل الف ـ ۹۴ هدایت ترانزیستورهای TR_1 و TR_2 در شکل ب ـ ۹۴ مدار معادل آن به‌صورت یک کلید بسته، نشان داده شده است.

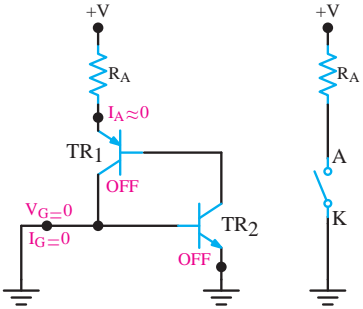

شکل ۹۳

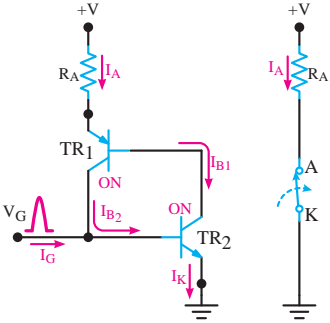

شکل ۹۴

حالت سوم: قطع پالس تحریک (تریگر V_G): با قطع پالس تحریک (تریگر V_G) SCR همچنان در ناحیه فعال باقی می‌ماند و آند و کاتد آن مانند یک کلید بسته عمل می‌کند.

مزایای دیگر رله جامد

از دیگر مزایای رله‌های جامد می‌توان به موارد زیر اشاره کرد:

قطع و وصل رله‌های جامد بسیار سریع‌تر از رله‌های الکترومکانیکی و کنتاکتورها بوده و زمان سویچینگ آنها، در حد میکروثانیه یا میلی‌ثانیه است.

چون در زمان قطع و وصل جرقه ایجاد نمی‌کنند، برای مکان‌هایی که گازها و مواد قابل اشتعال و انفجار وجود دارد، مناسب است.

به‌دلیل نداشتن قطعات متحرک در برابر لرزش و ضربه مقاوم‌تر از رله‌های الکترومکانیکی هستند.

اندازه کوچک‌تری دارند.

انواع رله‌های جامد از نظر نوع ولتاژ فرمان و سوئیچ:

۱ رله با ولتاژ کنترل DC و خروجی DC

۲ رله با ولتاژ کنترل DC و خروجی AC

۳ رله با ولتاژ کنترل AC و خروجی DC

۴ رله با ولتاژ کنترل AC و خروجی AC

همچنین رله‌های جامد به‌صورت تک فاز و سه فاز نیز تولید می‌شوند.

CarGeek.Live

CarGeek.Live

■ در مدارهای قطع و وصل الکترونیکی از تراشه CD۴۰۱۳ نیز استفاده می‌شود. هر زمان که کلید فشار داده شود پایه شماره ۱ این تراشه تغییر وضعیت می‌دهد. چون این خروجی دارای جریان ضعیفی است، از یک ترانزیستور برای تقویت جریان استفاده شده‌است. این ترانزیستور جریان لازم برای راه‌اندازی رله را فراهم می‌کند. قطع و وصل رله می‌تواند سبب قطع و وصل وسایل دلخواه شما شود. البته در این حالت باید به جریان مجاز کنتاکت‌های رله دقت نمایید.

■ **قسمتی از برگه اطلاعاتی ماژول SR۵۰۱:**

Spectification:

- Voltage: 5V - 20V
- Power Consumption: 65mA
- TTL output: 3.3V. 0V
- Delay time: 0.2 sec
- Trigger methods: L - disable repeat trigger, H enable repeat trigger
- Sensing range: less than 120 degree, Within 7 meters
- Temperature: -15 ~ +70
- Dimension: 32+24 mm, distance between screw 28mm, M2, Lens dimension in diameter: 23mm

Application

Automatically sensing light for Floor, bathroom, basement, porch, warehouse, Garage, etc, ventilator, alarm, etc.

● **قسمتی دیگر از برگه اطلاعاتی ماژول SR۵۰۱: (نحوه کالیبره کردن ماژول)**

Instructions

Induction module needs a minute or so to initialize. Duning initializing time, it will output 0-3 times. One minute later it comes into standby. Keep the surface of the lens from close lighting source and wind, which will introduce interference.

■ پایه شماره ۴ آی ـ سی ۵۵۵ زمانی که به زمین متصل باشد، خروجی ۵۵۵ غیرفعال و چنانچه این پایه به مثبت وصل شود خروجی فعال خواهد شد. در این مدار پایه مذکور توسط یک مقاومت ۱۰ کیلو اهم به زمین متصل شده است (به این مقاومت پایین‌کش یا Pull_Down می‌گویند) و آی ـ سی غیرفعال است.

■ حال اگر به هر دلیل این پایه به ولتاژ مثبت متصل شود خروجی فعال می شود. در این مدار از ماژول PIR استفاده شده است. اما شما می‌توانید هر مدل ماژولی که با حس کردن یک کمیت، خروجی «یک» تولید می‌کند را به این پایه وصل کنید. به عنوان مثال می‌توان با اتصال یک ماژول تشخیص گاز، این مدار را به «مدار هشداردهنده گاز» تبدیل کرد.

■ **دو مدل از این ماژول‌ها در جدول ۹ نمایش داده شده است.**

جدول ۹ـ ماژول گاز

نام ماژول (سنسور)	شکل
MQ۶ حساس به گازهای LPG, Propane, iso, butane	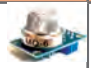
MQ ـ۲ حساس به کلیه گازهای مشتعل و دود	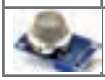

CarGeek.Live

CarGeek.Live

گیت منطقی

در شکل‌های ۹۵ و ۹۶ برگه اطلاعات سه نمونه آی‌سی دیجیتال را ملاحظه می‌کنید.
با استفاده از نرم‌افزار مولتی‌سیم می‌توانید مدار گیت‌های منطقی A را ببندید و با قطع و وصل کلیدهای مدار ،درستی جدول و صحت آن را بررسی کنید.

54LS08/DM54LS08/DM74LS08 Quad 2-Input AND Gates

General Description

This device contains four independent gates each of which performs the logic AND function.

Features

- Alternate Military/Aerospace device (54LS08) is available. Contact a National Semiconductor Sales Office/Distributor for specifications.

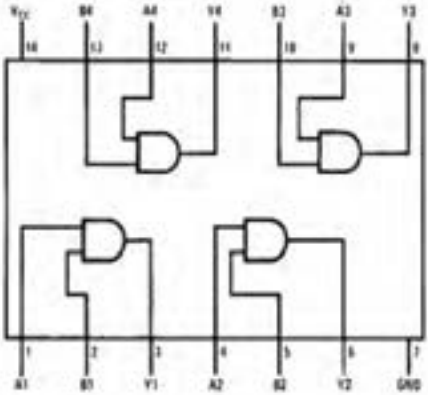

Connection Diagram

Dual-In-Line Package

TL/F/5247–1

Order Number 54LS08DMQB, 54LS08FMQB, 54LS08LMQB, DM54LS08J, DM54LS08W, DM74LS08M or DM74LS08N
See NS Package Number E20A, J14A, M14A, N14A or W14B

Function Table

Y = AB

Inputs		Output
A	B	Y
L	L	L
L	H	L
H	L	L
H	H	H

H = High Logic Level
L = Low Logic Level

شکل ۹۵

CarGeek.Live

CarGeek.Live

SDLS100

SN5432, SN54LS32, SN54S32,
SN7432, SN74LS32, SN74S32
QUADRUPLE 2-INPUT POSITIVE-OR GATES

DECEMBER 1983 – REVISED MARCH 1988

- **Package Options Include Plastic "Small Outline" Packages, Ceramic Chip Carriers and Flat Packages, and Plastic and Ceramic DIPs**
- **Dependable Texas Instruments Quality and Reliability**

description

These devices contain four independent 2-input OR gates.

The SN5432, SN54LS32 and SN54S32 are characterized for operation over the full military range of −55°C to 125°C. The SN7432, SN74LS32 and SN74S32 are characterized for operation from 0°C to 70°C.

FUNCTION TABLE (each gate)

INPUTS		OUTPUT
A	B	Y
H	X	H
X	H	H
L	L	L

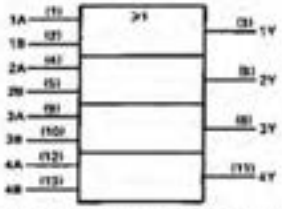

logic symbol†

†This symbol is in accordance with ANSI/IEEE Std 91-1984 and IEC Publication 617-12.
Pin numbers shown are for D, J, N, or W packages.

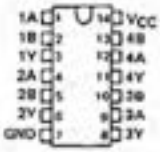

SN5432, SN54LS32, SN54S32 . . . J OR W PACKAGE
SN7432 . . . N PACKAGE
SN74LS32, SN74S32 . . . D OR N PACKAGE
(TOP VIEW)

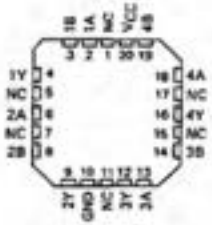

SN54LS32, SN54S32 . . . FK PACKAGE
(TOP VIEW)

NC – No internal connection

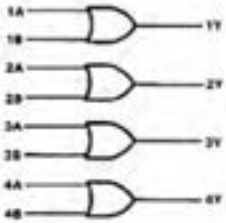

logic diagram

positive logic

$Y = A + B$ or $Y = \overline{\overline{A} \cdot \overline{B}}$

شکل ۹۶ ــ برگه اطلاعات مربوط به آی‌سی ۷۴۳۲

CarGeek.Live

CarGeek.Live

برگه اطلاعات را می‌توانید از سایت‌های اینترنتی مانند، Alldatasheet.com بارگیری کنید.

MM54C00/MM74C00, MM54C02/MM74C02, MM54C04/MM74C04, MM54C10/MM74C10, MM54C20/MM74C20

MM54C00/MM74C00 Quad 2-Input NAND Gate
MM54C02/MM74C02 Quad 2-Input NOR Gate
MM54C04/MM74C04 Hex Inverter
MM54C10/MM74C10 Triple 3-Input NAND Gate
MM54C20/MM74C20 Dual 4-Input NAND Gate

General Description

These logic gates employ complementary MOS (CMOS) to achieve wide power supply operating range, low power consumption, high noise immunity and symmetric controlled rise and fall times. With features such as this the 54C/74C logic family is close to ideal for use in digital systems. Function and pin out compatibility with series 54/74 devices minimizes design time for those designers already familiar with the standard 54/74 logic family.

All inputs are protected from damage due to static discharge by diode clamps to V_{CC} and GND.

Features

■ Wide supply voltage range	3V to 15V
■ Guaranteed noise margin	1V
■ High noise immunity	0.45 V_{CC} (typ.)
■ Low power consumption	10 nW/package (typ.)
■ Low power TTL compatibility	Fan out of 2 driving 74L

Connection Diagrams

Dual-In-Line Packages

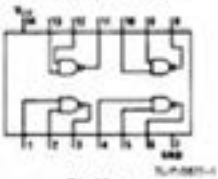

MM54C00/MM74C00

Top View

Order Number MM54C00 or MM74C00

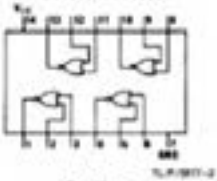

MM54C02/MM74C02

Top View

Order Number MM54C02 or MM74C02

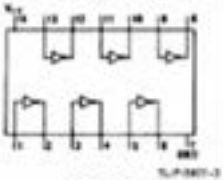

MM54C04/MM74C04

Top View

Order Number MM54C04 or MM74C04

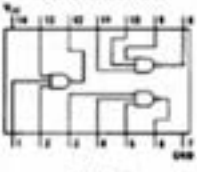

MM54C10/MM74C10

Top View

Order Number MM54C10 or MM74C10

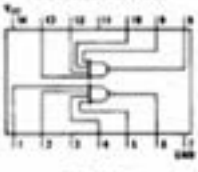

MM54C20/MM74C20

Top View

Order Number MM54C20 or MM74C20

شکل ۹۷ ــ برگه اطلاعات آی‌سی ۷۴۰۸

CarGeek.Live

CarGeek.Live

افزایش ظرفیت ورودی‌های دروازه‌های منطقی

هر چند که در عمل دروازه‌های منطقی تا هشت ورودی نیز ساخته می‌شوند ولی گاهی به بیش از هشت ورودی نیاز داریم یا به دروازه‌های منطقی با ورودی حتی کمتر از هشت نیازمندیم ولی در دسترس نیستند در هر یک از این شرایط، می‌توان با استفاده از دروازه‌های منطقی موجود یک دروازه منطقی با تعداد ورودی‌های دلخواه ساخت. در این قسمت به شرح روش افزایش تعداد ورودی‌های بعضی از دروازه‌های منطقی می‌پردازیم.

افزایش تعداد ورودی‌های دروازه AND

نحوه ساخت دروازه AND سه ورودی با دروازه AND دو ورودی، شکل ۹۸.

معادل دروازه منطقی AND با چهار ورودی را با استفاده از سه دروازه منطقی AND دو ورودی، شکل ۹۹.

افزایش تعداد ورودی‌های دروازهٔ OR

چگونگی ساخت دروازه OR با سه ورودی با استفاده از دروازه باOR دو ورودی، شکل ۱۰۰.

معادل دروازه منطقی OR با چهار ورودی را با استفاده از سه دروازه منطقی OR دو ورودی، شکل ۱۰۱.

افزایش تعداد ورودی‌های دروازه NAND

با استفاده از دروازه‌های منطقی AND و NAND دو ورودی می‌توان یک گیت NAND سه ورودی ساخت، شکل ۱۰۲.

با استفاده از دو دروازه‌های منطقی AND دو ورودی و یک دروازه NAND دو ورودی می‌توان یک گیت NAND چهار ورودی ساخت، شکل ۱۰۳.

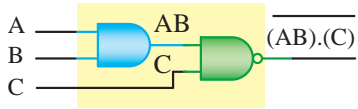

شکل ۹۸

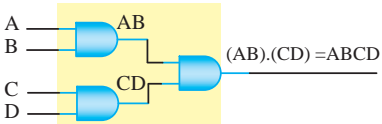

شکل ۹۹

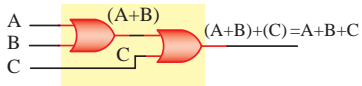

شکل ۱۰۰

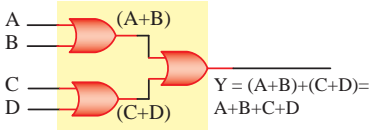

شکل ۱۰۱

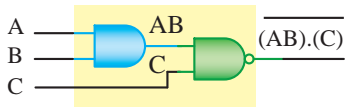

شکل ۱۰۲

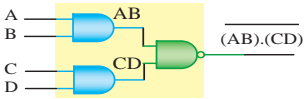

شکل ۱۰۳

CarGeek.Live

CarGeek.Live

مدار ترکیبی خاص رمز گشا Decoder

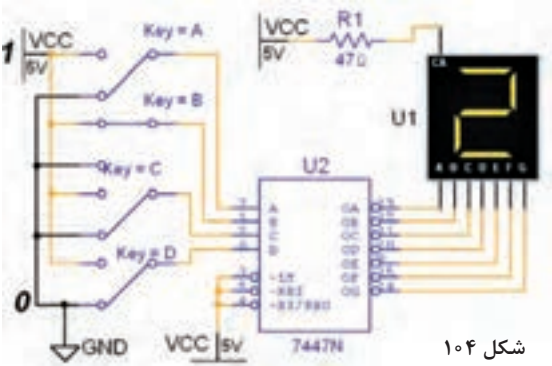

برای تبدیل کدهای باینری به اعداد دهدهی از مدار مبدل BCD به هفت قطعه‌ای (7S) استفاده می‌شود. آی‌سی رمزگشای ۷۴۴۷ یک مبدل BCD به(7S) است که به همراه نمایشگر (7S) قابل استفاده است، ورودی‌های ۳، ۴ و ۵ آی‌سی ۷۴۴۷ در مدار باید به یک منطقی یعنی $+V_{CC}$، اتصال داده شوند. در مدارهای دیجیتال واقعی برای کنترل و تنظیم جریان LEDها و هفت‌قطعه‌ای‌ها، معمولاً یک مقاومت کم اهم و پر وات را با خط مشترک آند یا کاتد (7S) سری می‌کنند. به همین دلیل مقاومت R_1 در نرم‌افزار پیش‌بینی شده است، شکل ۱۰۴.

شکل ۱۰۴

اجرای توابع منطقی با رمزگشا

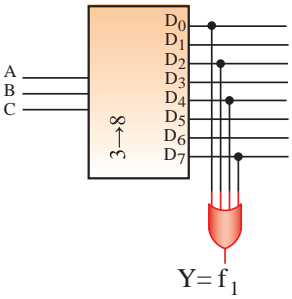

یکی از کاربردهای رمزگشا اجرای توابع منطقی است. بدین منظور باید هر یک از متغیرها را به ورودی آدرس متناظر با ارزش آن و همه خروجی‌های رمزگشا را که متناظر با حالت‌های «۱» تابع است، به ورودی‌های یک دروازه OR وصل کنیم. خروجی تابع در سطرهای ۱،۲،۴ و ۷ یک است. اجرای تابع با رمزگشا مطابق شکل ۱۰۵ است.

خروجی صحت تابع Y با سه ورودی

شماره‌ی سطر جدول	ورودی‌ها A	B	C	خروجی Y	
0	0	0	0	0	
1	0	0	1	1	$\bar{A}\cdot\bar{B}\cdot C$
2	0	1	0	1	$\bar{A}\cdot B\cdot\bar{C}$
3	0	1	1	0	
4	1	0	0	1	$A\cdot\bar{B}\cdot\bar{C}$
5	1	0	1	0	
6	1	1	0	0	
7	1	1	1	1	$A\cdot B\cdot C$

شکل ۱۰۵

مدارهای ترتیبی

مدارهایی هستند که پیش‌بینی وضعیت منطقی خروجی‌های آنها با دانستن ورودی‌های فعلی مدار همیشه امکان‌پذیر نیست. به عبارت دیگر خروجی آنها علاوه بر ورودی‌های فعلی به ورودی‌های قبلی مدار نیز وابسته است. مدارهای ترتیبی را مدارات با حافظه هم می‌گویند. سلول‌های حافظه ساده‌ترین مدارهای ترتیبی هستند. این سلول‌ها را **فلیپ فلاپ** می‌نامند.

فلیپ‌فلاپ‌ها (Flip_Flop): مدارهای ترتیبی که دو وضعیت پایدار دارند را فلیپ‌فلاپ می‌گویند.

انواع فلیپ فلاپ: فلیپ فلاپ‌ها را به چهار دسته T,D,JK,RS تقسیم می‌کنند.

CarGeek.Live

CarGeek.Live

تقسیم‌بندی فلیپ فلاپ‌ها براساس پالس ساعت :

مدارهای ترتیبی زمان تغییر وضعیت یا پذیرش اطلاعات جدید را به کمک پالس ساعت (Clock Pulse) تعیین می‌کنند. چگونگی عملکرد فلیپ فلاپ‌ها را براساس پالس ساعت تقسیم‌بندی می‌کنند. در این قسمت‌بندی چهار حالت وجود دارد که در شکل ۱۰۶ نشان داده شده است.

برای کسب اطلاعات بیشتر در زمینه دیجیتال و مدارهای دیجیتالی، می‌توانید به منابع مختلف از جمله کتاب‌های دیجیتال دوره‌های قبلی هنرستان مراجعه کنید. تعدادی از این منابع در لوح فشرده وجود دارد.

حالت	قرار داد فلیپ فلاپ‌ها براساس عملکرد پالس ساعت آنها	نمادهای قرار دادی فلیپ فلاپ عامل
۱	فلیپ فلاپ با سطح مثبت پالس ساعت عمل کند. یعنی در شرایطی که Clock Pulse در حالت پایدار سطح مثبت یک است، اطلاعات ورودی را بپذیرد.	CP = Clock Pulse Clock Pulse CP Q $\overline{Q}$
۲	فلیپ فلاپ با سطح منفی پالس ساعت عمل کند. یعنی در شرایطی که Clock Pulse در حالت پایدار سطح منفی صفر است، اطلاعات ورودی را بپذیرد.	سطح منفی پالس ساعت Clock Pulse CP Q $\overline{Q}$
۳	فلیپ فلاپ بالبهٔ بالارونده مثبت پالس ساعت عمل کند یعنی در شرایطی که پالس Clock Pulse لبهٔ بالا رونده را طی می‌کند، اطلاعات را بپذیرد.	لبه بالا رونده (مثبت) پالس ساعت Clock Pulse CP Q $\overline{Q}$
۴	فلیپ فلاپ با لبهٔ پایین روندهٔ منفی پالس ساعت عمل کند یعنی در شرایطی که پالس Clock Pulse لبهٔ پایین رونده را طی می‌کند، اطلاعات را بپذیرد.	لبه پایین رونده (منفی) پالس ساعت Clock Pulse CP Q $\overline{Q}$ Clock Q $\overline{Q}$

شکل ۱۰۶

انواع میکروکنترلرها

اولین میکروکنترلر در سال ۱۹۷۱ توسط شرکت نام آشنای intel ساخته شد و این شرکت اولین میکروکنترلر کاربردی خود را در سال ۱۹۸۰ با نام ۸۰۸۰ روانه بازار کرد. بعد از آن میکروکنترلر توسط شرکت اینتل با سری چیپ‌های ... ,AT۸۰۵۰, ۸۰۵۱,۸۰۵۲ شرکت زایلوگ با سری چیپ‌های ... ,Z۸۶۰۱, ۸۶۰۲, ۸۶۰۳ و شرکت موتورولا با سری چیپ‌های ۱۶۸۱۱ ....و A۱، A۲ گسترش یافت. در حال حاضر میکروکنترلرهای پرکاربرد موجود دارای انواع زیر هستند که هر یک

CarGeek.Live

CarGeek.Live

کاربردها و ویژگی‌های مخصوص به خود را دارند :

خانواده AVR: ساخت شرکت ATMEL

خانواده PIC: ساخت شرکت MicroChip

خانواده ARM: ساخت شرکت‌های ATMEL، NXP، STM و . . .

خانواده FPGA: ساخت شرکت‌های Xilinx، Altera و. . .

هر یک از خانواده‌های فوق دارای زیر مجموعه‌های بسیاری می‌باشد اما به‌صورت کلی می‌توان آنها را به‌صورت جدول ۱۰ مقایسه نمود. در جدول ۱۰ منظور از قدرت پردازش عمومی و اختصاصی، سرعت و قدرت پردازش اطلاعات در مصارف عمومی (کارهای کنترلی) اختصاصی (مانند پردازش تصویر) می‌باشد.

جدول ۱۰

سری میکرو	تعداد زیرمجموعه‌ها	حداکثر فرکانس کاری	منابع یادگیری	قیمت	قدرت پردازش عمومی	قدرت پردازش اختصاصی	نویزپذیری	پشتیبانی از پروتکل‌ها
خانواده AVR	بیش از ۱۲۰	۳۰۰MHz	خیلی زیاد	نسبتاً ارزان	متوسط	ضعیف	زیاد	متوسط
خانواده PIC	بیش از ۶۰	۴۰MHz	زیاد	متوسط	متوسط	متوسط	کم	خوب
خانواده ARM	بیش از ۲۰۰	بیش از ۱GHz	متوسط	متوسط	بالا	بالا	کم	خیلی خوب
خانواده FPGA	بیش از ۲۰۰	بیش از ۱GHz	متوسط	متوسط	متوسط	بالا	کم	متوسط

معرفی میکروکنترلر Atmega۱۶

میکروکنترلر Atmega۱۶ یک میکروکنترلر پرکاربرد در بازار است و در پروژه‌های زیادی استفاده می‌شود. بیشترین استفاده این میکروکنترلر در پکیج PDIP است که همانند Atmega ۳۲ دارای ۴۰ پین و ۳۲ پین ورودی و خروجی است. شکل ۱۰۷. این میکروکنترلر AVR در پکیج ۴۴ پایه TQFP نیز برای مصارف SMD یافت می‌شود، شکل ۱۰۸.

میکروکنترلر Atmega ۱۶A یکی از سری‌های Atmega۱۶ می‌باشد. پسوند A دارای این معنی است که این میکرو بر خلاف Atmega ۱۶ که از ولتاژ ۴/۵ تا ۵/۵ ولت می‌تواند کار نماید، همانند سری L می‌تواند با ولتاژ ۲/۷۵ تا ۵/۵ ولت کار کند اما بر خلاف سری L که دارای ماکزیمم فرکانس گارانتی شده ۸ مگاهرتز است، Atmega ۱۶A همانند Atmega ۱۶ می‌تواند دارای منبع کلاک تا سرعت MHz ۱۶باشد.

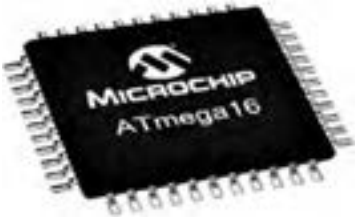

شکل ۱۰۸

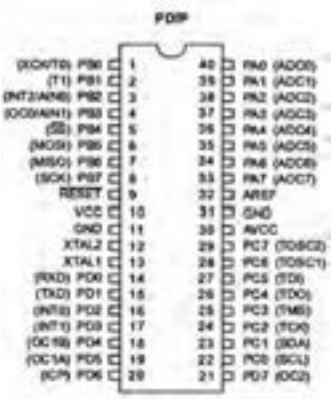

شکل ۱۰۷

CarGeek.Live

CarGeek.Live

ویژگی‌های میکروکنترلر Atmega ۱۶A :

- پایداری بالا
- مصرف توان کم
- میکروکنترلر ۸ بیتی Atmel
- معماری RISC پیشرفته، ۱۳۱ دستورالعمل قدرتمند، اجرای اغلب دستورالعمل‌ها در یک کلاک، ۳۲ رجیستر ۸ بیتی با کاربرد عمومی، بیش از ۱۶ میلیون دستورالعمل بر ثانیه (MIPS) با کلاک ۱۶ مگاهرتز (MHz)
- ۱۶ کیلوبایت حافظه فلش قابل برنامه‌ریزی
- ۵۱۲ بایت EEPROM
- ۱ کیلوبایت SRAM
- قابلیت برنامه‌ریزی حافظه فلش تا ۱۰/۰۰۰ بار و حافظه EEPROM تا ۱۰۰/۰۰۰ بار
- ماندگاری برنامه تا ۲۰ سال در دمای ۸۵ درجه و ۱۰۰ سال در دمای ۲۵ درجه سانتی‌گراد
- دارای قفل برنامه برای حفاظت از نرم‌افزار
- رابط JTAG مطابق استاندارد IEEE ۱۱۴۹/۱
- دارای ۲ تایمر ۸ بیتی
- دارای یک تایمر ۱۶ بیتی
- دارای RTC با اسیلاتور مجزا
- ۴ کانال PWM
- ۸ کانال ADC ده بیتی
- رابط سریال TWO WIRE یا TWI
- USART
- رابط سریال SPI در حالت Master/Slave
- دارای تایمر دیده بان با اسیلاتور مجزای داخلی
- مقایسه‌گر آنالوگ داخلی
- دارای اسیلاتور RC کالیبره شده داخلی
- ۳۲ پورت ورودی و خروجی
- ولتاژ تغذیه ۲/۷۵ تا ۵/۵ ولت
- پشتیبانی از فرکانس ۰ تا ۱۶ مگاهرتز

مصرف انرژی در فرکانس ۱ مگاهرتز، ولتاژ ۳ ولت و دمای ۲۵ درجه فعال : ۰/۶ میلی آمپر ـ حالت بیکاری: ۰/۲ میلی آمپر ـ حالت Power Down کمتر از ۱ میکرو آمپر.

برنامه‌های C :

پروژه چشمک‌زن ۸ کانالی (LED۸)، دو نوع حرکت و چرخش

شرح سخت‌افزار: ۸ عدد LED را به پورت B اتصال دهید.

CarGeek.Live

CarGeek.Live

حرکت نمایشی ۱	حرکت نمایشی ۲	ترکیب دو حرکت و کلید

#include <mega۸. h>
#include <delay. h>
 	
char A;
 	
void main(void)
{
.
.
.
.
while (۱)
{
// Place your code here
PORTB=A;
delay_ms(۵۰۰);
 	
if(A==۲۵۵){
A=۰b۰۰۰۰۰۰۰۰;
{
else{ // move to left
A=A*۱+۲; //and Add ۱
}
}
}
	#include <mega۸. h>
	#include <delay. h>
	
	char A;
	bit L_R;
	
	void main(void)
	{
	.
	.
	.
	A= ;۱//set value ۱
	
	while (۱)
	{
	// Place your code here
	PORTB=A;
	delay_ms(۲۰۰);
	
	if(A==۱۲۸) L_R=۱; // to Left
	if(A==۱) L_R=۰; // to Right
	
	if(L_R==۰){
	A=A*۲; // move to left
	}
	else{
	A=A/۲; // move to Right
	}
	}
	}
		#include <mega۸. h>
		#include <delay. h>
		
		char A;
		bit L_R;
		
		F=۰;
		while (۱)
		{
		
		PORTB=A;
		delay_ms(۲۰۰);
		
		if(PIND. ۰==۰)
		{
		if(F==۰){
		A=۰b۰۰۰۰۰۰۰۱;
		F=۱;
		}
		
		if(A==۱۲۸) L_R=۱; // to Left
		if(A==۱) L_R=۰; // to Right
		
		if(L_R==۰){
		A=A*۲; // move to left
		}
		else{
		A=A/۲; // move to Right
		}
		}
		else{
		if(F==۱){
		A=۰b۰۰۰۰۰۰۰۱;
		F=۰;
		}
		if(A==۲۵۵){
		A=۰b۰۰۰۰۰۰۰۰; //off
		{
		else{ // move to left
		A=A*۱+۲; //and Add ۱
		}
		}
		}
		}

CarGeek.Live

CarGeek.Live

اجرای پروژه نمایش اعداد در دو عدد ۷Seg با شمارش از ۱ تا ۹۹

شرح سخت‌افزار: یک(۷ Seg) به پورت B برای نمایش یکان اعداد و یک (۷ Seg) دیگر را به پورت D برای نمایش دهگان اعداد اتصال دهید. دو کلید برای کنترل حالت‌های کار مدار به PC.۱ , PC. ۰ متصل کنید.

شمارنده صعودی نزولی با دو کلید	شمارش صعودی بدون کلید

#include <mega۸. h>
#include <delay. h>
char
NUM[۱۰]={۰x۳f,۰x۰۶,۰x۵b,۰x۴f,۰x۶۶,۰x۶d
, ۰x۷d,۰x۰۷,۰x۷f,۰x۶f};
char N=۰;
char Yek=۰,Dah=۰;
 	
void main(void)
{
.
.
while (۱)
{
PORTB=NUM[Yek];
PORTD=NUM[Dah];
delay_ms(۱۰۰);
 	
if(PINC. ۰==۰&&PINC. ۱==۱) {
delay_ms(۱۰۰);
if(PINC. ۰==۰&&PINC. ۱==۱)
N++; // N=N +۱
}
if(N==۱۰۰) N=۰;
if(PINC. ۱==۰&&PINC. ۰==۱) {
delay_ms(۱۰۰); if(PINC. ۰==۱&&PINC. ۱==۰)
N - -; //N=N-۱
 	
}
 	
if(N<۰) N=۹۹;
Dah=N/۱۰;
Yek=N-((Dah)*۱۰) ;
}
}
	#include <mega۸. h>
	#include <delay. h>
	
	char
	NUM[۱۰]={۰x۳f,۰x۰۶
	,۰x۵b,۰x۴f,۰x۶۶,۰x۶d
	,۰x۷d,۰x۰۷,۰x۷f,۰x۶f};
	char N=۰;
	char Yek=۰,Dah=۰;
	
	void main(void)
	{
	.
	.
	while (۱)
	}
	PORTB=NUM[Yek];
	PORTD=NUM[Dah];
	delay_ms(۳۰۰);
	
	N++; // N=N+۱
	
	if(N==۱۰۰) N=۰; // Reset N
	
	Dah=N/۱۰;
	Yek=N-((Dah)*۱۰) ;
	
	}
	}

CarGeek.Live

CarGeek.Live

اجرا و ساخت یک ولت متر و نمایش در LCD

شرح سخت‌افزار: LCD را به پورت B متصل کنید. دو پایه ADC۱ , ADC۰ برای آنالوگ ورودی و PD۰ برای ورودی کلید در نظر بگیرید از تقسیم ولتاژ دو مقاومت برای کاهش ولتاژ ورودی ۵۰ ولت به مقدار ۵ ولت استفاده کنید.

ولت متر ۵ و ۵۰ ولتی	ولت متر ۵ ولتی

#include <mega۸. h>
#include <delay. h>
#include <alcd. h> // Alpha LCD
#include <stdio. h>
 	
// Declare your global variables here
;int A
char PRN[۱٦];
float T; //تعریف متغیر اعشاری
void main(void)
{
.
.
while (۱)
{
// Place your code here
if (PIND. ۰==۱){
 	
A=read_adc(۰);
T=(A*۵. ۰)/۱۰۲۳. ۰; // تنظیمات ورودی ۵ ولت
 	
lcd_clear();
sprintf(PRN,"VOLTAGE= ٪۲. ۳f",T);
}
else{
A=read_adc(۱);
T=(A*۵۰. ۰)/۱۰۲۳. ۰; //تنظیمات ورودی ۵۰ ولت
 	
lcd_clear();
sprintf(PRN,"VOLTAGE= ٪۲. ۲f",T);
}
lcd_puts(PRN);
delay_ms(۲۵۰);
}
}
	#include <mega۸. h>
	#include <delay. h>
	#include <alcd. h>
	// Declare your global variables here
	int A;
	char PRN[۱٦];
	float T; //تعریف متغیر اعشاری
	void main(void)
	{
	.
	.
	while (۱)
	{
	// Place your code here
	A=read_adc(۰);
	
	T=(A*۵. ۰)/۱۰۲۳. ۰;
	
	lcd_clear();
	sprintf(PRN,"VOLTAGE= ٪۲. ۲f",T);
	// تنظیم برای نمایش اعداد اعشاری برای دو
	// رقم صحیح و دو رقم اعشاری
	lcd_puts(PRN);
	delay_ms(۲۵۰);
	}
	}

CarGeek.Live

CarGeek.Live

■ **منحنی درصد قلع و سرب در لحیم و ارتباط آن با فرایند ذوب و درجه حرارت**

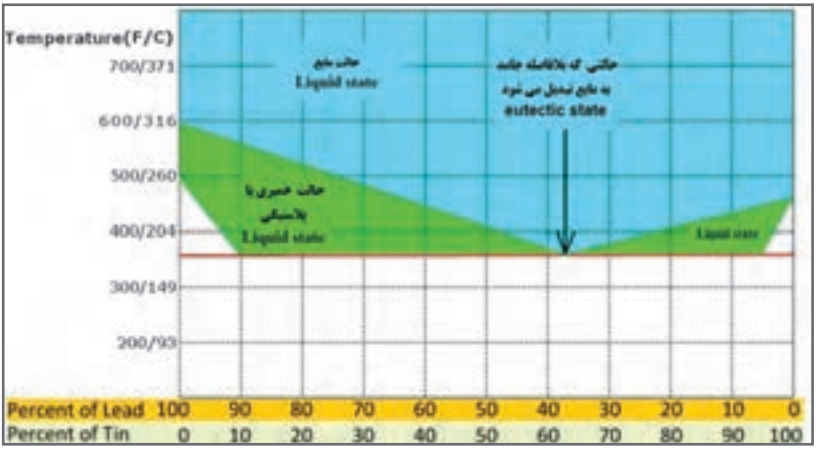

با توجه به شکل ۱۰۹، ملاحظه می‌شود که بهترین شرایط برای ذوب لحیم، ۶۳ درصد قلع و ۳۷ درصد سرب است. زیرا در این شرایط حالت خمیری وجود ندارد و بلافاصله لحیم از حالت جامد به حالت مایع تبدیل می‌شود.

شکل ۱۰۹

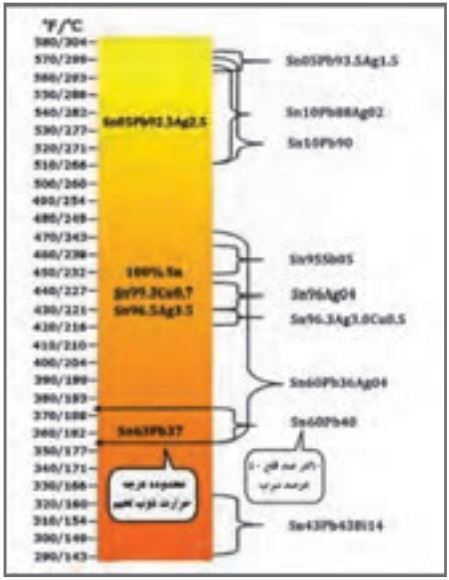

■ در شکل ۱۱۰ نمودار درصد قلع و سرب در لحیم و ارتباط آن با فرایند ذوب و درجه حرارت به صورت دسته‌بندی شده آمده است. این نمودار برداشت ساده‌تر و کاربردی‌تری از منحنی شکل ۱۰۹ است.

شکل ۱۱۰

CarGeek.Live

CarGeek.Live

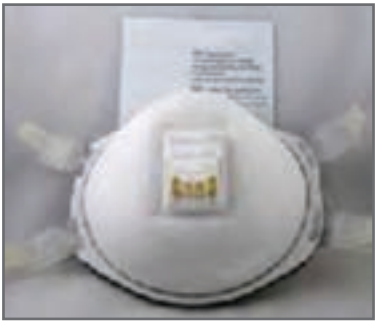

■ در لحیم‌کاری‌های طولانی استفاده از ماسک‌های مخصوص الزامی است. ماسک باید از نوع استاندارد انتخاب شود. در شکل ۱۱۱ یک نمونه ماسک استاندارد مخصوص جوشکاری و لحیم‌کاری را ملاحظه می‌کنید.

شکل ۱۱۱

چگونه از روکش حرارتی استفاده کنیم؟

روکش حرارتی کاربرد زیادی دارد. مثلاً از آن می‌توانید برای محافظت سیم و کابل در مقابل سایش، مواد شیمیایی، آب و هوا، یا برای بسته‌بندی و دسته‌بندی استفاده کنید. با کمی حرارت روکش حرارتی جمع شده و جسم را کاملاً پوشش می‌دهد. برای این کار نیاز به یک منبع حرارت مانند تفنگ گرمایی(سشوار صنعتی) یا یک شعله کوچک اجاق کوچک دارید، شکل ۱۱۲.

■ **اول ایمنی:** به‌یاد داشته باشید کار با حرارت و آتش خطرناک است ممکن است باعث آسیب به‌خود یا آتش‌سوزی بزرگ شود. برای جلوگیری از این اتفاقات ناگوار حتماً باید از عینک محافظ، ماسک، دستکش و لباس مناسب استفاده کنید.

■ **مرحله اول: انتخاب قطر (سایز ـ size) روکش**

روکش حرارتی زمانی جمع (منقبض) می‌شود که به سطح روکش حرارت ملایم وارد شود. همچنین انتخاب قطر سایز روکش حرارتی بسیار مهم است تا عایق‌بندی به خوبی انجام شود. همیشه قطر روکش باید به‌گونه‌ای انتخاب شود که پس از حرارت دیدن کوچک‌تر از قطر منطقه مورد عایق‌بندی (قطر سیم یا عایق) نباشد و پیش از حرارت دیدن به راحتی در منطقه مورد عایق‌بندی قرار گیرد، شکل ۱۱۳.

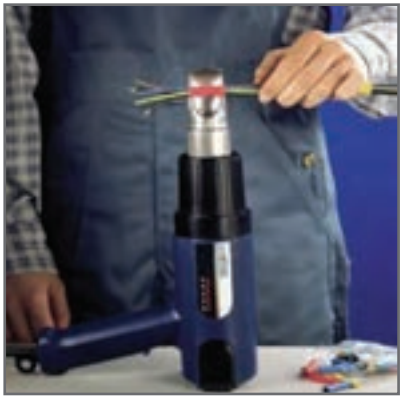

شکل ۱۱۲

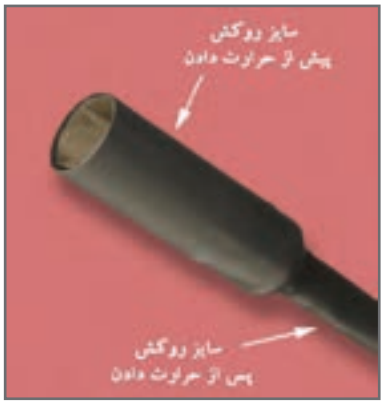

شکل ۱۱۳

CarGeek.Live

CarGeek.Live

■ مرحله دوم: بریدن روکش

پس از انتخاب روکش حرارتی متناسب با قطر سیم یا کابل روکش حرارتی را به اندازه مورد نیاز ببرید. با توجه به قطر سیم، لازم است طول روکش کمی بزرگ‌تر باشد تا دو طرف سیم یا کابل به‌طور مناسب عایق‌بندی شود. به‌خاطر داشته باشید که طول روکش حرارتی در طی فرایند حرارت‌دهی، با توجه به جنس آن در حدود ۵ تا ۷ درصد کاهش می‌یابد. توجه داشته باشید که روکش حرارتی به آسانی با قیچی بریده می‌شود، شکل ۱۱۴.

■ مرحله سوم: قرار دادن روکش در محل عایق‌بندی و حرارت دادن آن

پس از بریدن روکش، آن را به‌گونه‌ای در محل قرار دهید که دو طرف محل عایق‌بندی را بپوشاند. هنگام حرارت دادن باید میزان حرارت با توجه با ابعاد سیم یا کابل مناسب باشد بنابراین نوع تفنگ حرارتی که استفاده می‌کنید بسیار اهمیت دارد. استفاده از شعله به دلیل عدم یکنواختی و ایجاد آسیب‌های احتمالی، اصلاً توصیه نمی‌شود، شکل ۱۱۵.

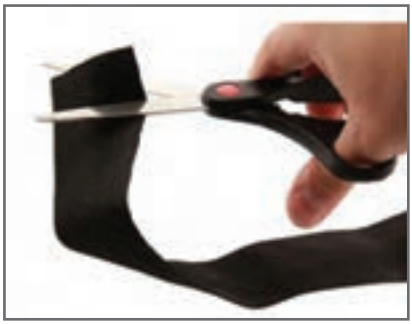

شکل ۱۱۴

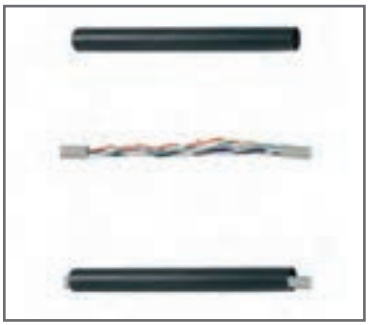

شکل ۱۱۵

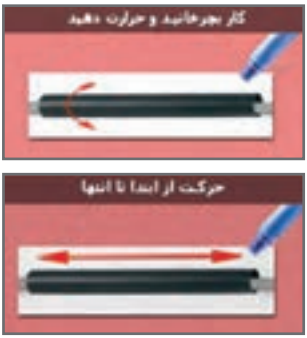

برای حرارت دادن از ابتدای کار شروع به حرارت دادن کنید و مطمئن شوید هیچ‌گونه حبابی به وجود نمی‌آید. به عبارت دیگر کل کار را به طور یکنواخت حرارت دهید. پس از حرارت دادن روکش و انقباض آن، به روکش اجازه دهید تا به‌خوبی خنک شود، شکل ۱۱۶.

شکل ۱۱۶

مزایای مدار چاپی

به طورکلی مزایای مدار چاپی در مقایسه با مدارهای سیم‌کشی به شرح زیر است:

■ از شلوغ شدن اتصالات و سیم‌کشی‌ها جلوگیری می‌شود.

■ اندازهٔ مدارها کوچک می‌شود.

CarGeek.Live

CarGeek.Live

- به‌هنگام تعمیر مدار دنبال کردن خطوط به سهولت انجام می‌شود.
- مونتاژ مدار سریع و آسان و مقرون به صرفه است.
- تکثیر و تولید زیاد لوازم الکترونیکی آسان‌تر است.

مزایای فوق سبب شده است که تمام کارخانه‌های تولیدکنندهٔ لوازم الکترونیکی از مدار چاپی استفاده کنند.

صرف‌نظر از روش‌های مختلف طراحی و تکثیر مدار چاپی اجرای مراحل زیر در تمام روش‌ها مشابه است:

- چسباندن ورقهٔ نازک مس روی فیبر عایق (مرحلهٔ ساخت فیبر).
- طراحی مدار چاپی با در نظر گرفتن اندازهٔ حقیقی و استانداردهای موجود.
- استفاده از روش‌های رایج در انتقال مدار روی فیبر.
- قرار دادن فیبر در داخل اسید و از بین بردن مس‌های اضافی.
- تمیز کردن فیبر و سوراخ کردن آن.
- لحیم‌کاری و مونتاژ عناصر روی فیبر.

در شکل‌های ۱۱۷ تا ۱۲۲، پنج مرحله از مراحل فوق نشان داده شده است.

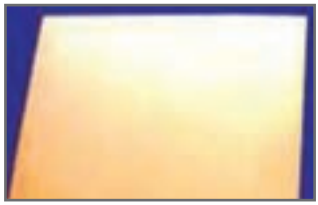

شکل ۱۱۷ــ فیبر خام

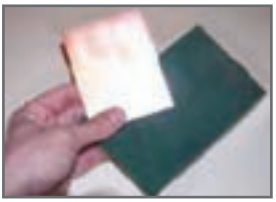

شکل ۱۱۸ــ تمیز کردن

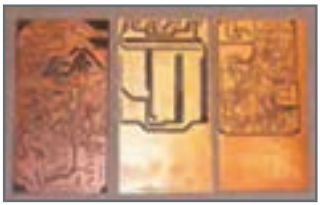

شکل ۱۱۹ــ انتقال طرح روی فیبر

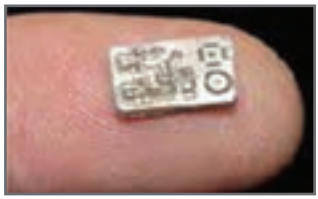

شکل ۱۲۰ــ فیبر آمادهٔ سوراخ‌کاری

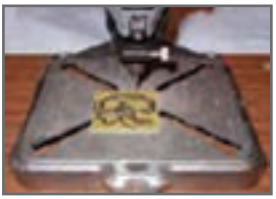

شکل ۱۲۱ــ فیبر آمادهٔ سوراخ‌کاری

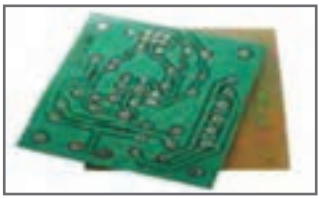

شکل ۱۲۲ــ فیبر آمادهٔ مونتاژ

ضخامت لایه‌های مس روی فیبر

لایه‌های مس چسبانده‌شده روی فیبر مدارٍ چاپی نیز دارای استانداردهای مشخص است. ضخامت لایهٔ مس چسبانده‌شده بر روی فیبر معمولاً ۲۵، ۵۰ و ۷۵ میکرومتر است. به‌علت نازک بودن لایهٔ مس، ارتباط پایه‌های عناصر دارای محدودیت‌هایی است. این محدودیت‌ها شامل حداکثر جریان

CarGeek.Live

CarGeek.Live

عبوری از خطوط ارتباطی و ماکزیمم مقاومت ایجاد شده در محل اتصالات است. همچنین ولتاژی هم که می‌توان بین دو نقطه اتصال داد، دارای محدودیت است. در طراحی برای فرکانس بالا خاصیت خازنی باید در نظر گرفته شود. برای در نظر گرفتن محدودیت‌های فوق جداول و استانداردهایی وجود دارد که می‌توان با استفاده از آنها مدار چاپی را بدون اشکال طراحی کرد.

محاسبهٔ ماکزیمم جریان عبوری از لایهٔ مس

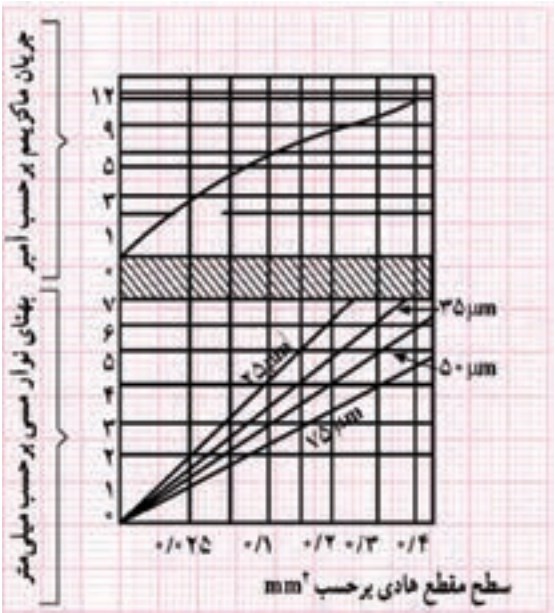

برای محاسبهٔ ماکزیمم جریان عبوری از لایه‌های مس با پهنای مختلف از نمودار شکل ۱۲۳ استفاده می‌شود. در این شکل ابتدا با داشتن پهنای خطوط ارتباطی از منحنی پایین، سطح مقطع محل عبور جریان به دست می‌آید. سپس با استفاده از منحنی بالایی ماکزیمم جریان عبوری مجاز تعیین می‌شود. به عنوان مثال خطی با پهنای ۴ mm روی فیبر با لایهٔ مسی به ضخامت ۷۵ میکرومتر(μm) دارای سطح مقطعی برابر ۰/۳ میلی‌مترمربع (mm^2) است. ماکزیمم جریان قابل عبور از این سطح مقطع با توجه به نمودار برابر ۱۰A خواهد بود.

تمرین

اگر جریان عبوری از نوار مسی ۳ آمپر و ضخامت نوار ۲۵ میکرومتر باشد، با استفاده از نمودار شکل ۱۲۳، ضخامت نوار را محاسبه کنید. توجه داشته باشید که عبور جریان از نوار مسی موجب گرم شدن آن می‌شود. مثلاً عبور جریان ۱۰ آمپر از این نوار مسی، به اندازهٔ ۱۰ درجه، حرارت مس را بالا می‌برد.

شکل ۱۲۳ـ محاسبات فیبر مدار چاپی

CarGeek.Live

CarGeek.Live

نمودار محاسبهٔ مستقیم جریان عبوری یا ضخامت نوار با توجه به درجه حرارت

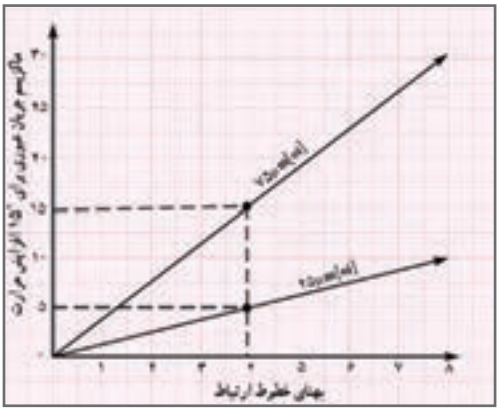

منحنی‌های دیگری نیز برای محاسبه مستقیم جریان عبوری یا ضخامت نوار با توجه به درجه حرارت وجود دارد. در شکل ۱۲۴ ماکزیمم جریان عبوری با توجه به افزایش ۱۵ درجه حرارت ترسیم شده است. در این نمودار مقدار ضخامت نوار با توجه به جریان عبوری به طور مستقیم قابل محاسبه است.

شکل ۱۲۴

هویه

مدار داخلی هویه هوای گرم (هیتر)

در طول تعمیرات بردهای الکترونیکی ممکن است به تجهیزات دمونتاژ آسیب وارد شود. آشنایی با این قسمت‌ها جهت درک بهتر نحوه عملکرد دستگاه و آموزش و نیز تعمیر دستگاه بسیار مؤثر است. شکل‌های ۱۲۵ تا ۱۲۸ هیتر باز شده و قسمت‌های داخلی آن را نشان می‌دهد.

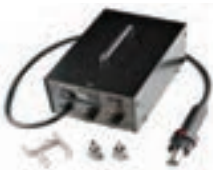

شکل ۱۲۵ــ هویه هوای گرم

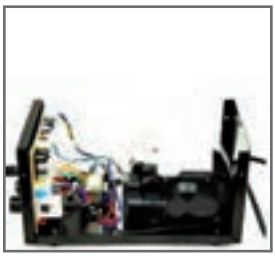

شکل ۱۲۶ــ قسمت داخلی هیتر

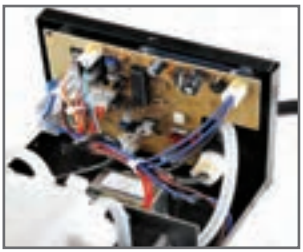

شکل ۱۲۷ــ برد الکترونیکی و کنترل

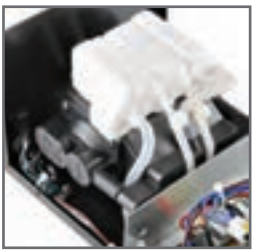

شکل ۱۲۸ــ مولد هوای فشرده (کمپرسور) باد

CarGeek.Live

CarGeek.Live

قسمت‌های مختلف یک نوع هیتر دیگر با نشان دادن اجزای داخلی آن در فرایند تعمیرات را در شکل‌های ۱۲۹ تا ۱۳۴ مشاهده می‌کنید.

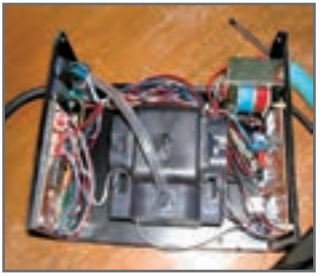

شکل ۱۲۹ـ باز شدن پوشش دستگاه

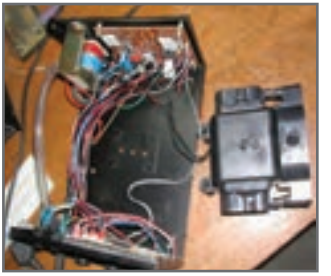

شکل ۱۳۰ـ جداسازی مولد هوای فشرده (کمپرسور)

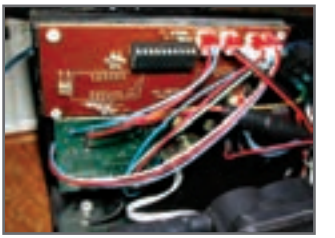

شکل ۱۳۱ـ برد الکترونیکی و کنترل درجه حرارت

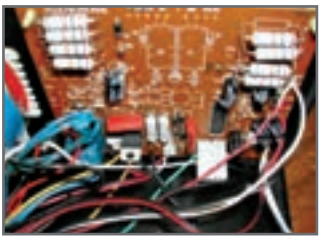

شکل ۱۳۲ـ برد الکترونیکی و کنترل شدت هوای فشرده

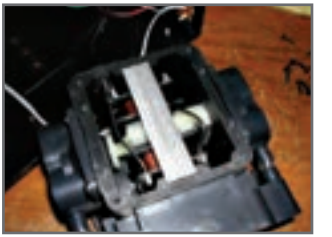

شکل ۱۳۳ـ مولد هوای فشرده (کمپرسور)

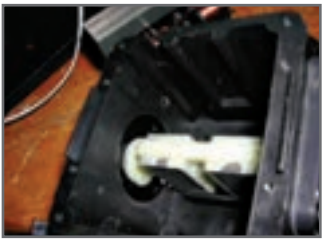

شکل ۱۳۴ـ اجزای داخلی کمپرسور

در شکل‌های ۱۳۵ و ۱۳۶ مدار گسترده قطعات داخلی و اجزای دستهٔ هیتر را ملاحظه می‌کنید.

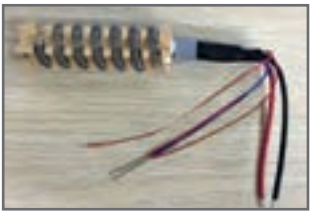

شکل ۱۳۵ـ اجزای داخلی کمپرسور

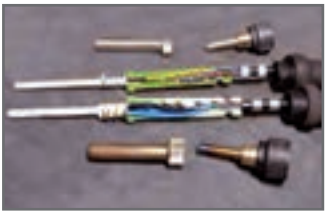

شکل ۱۳۶ـ اجزای داخلی کمپرسور

CarGeek.Live

CarGeek.Live

جدول ۱۱ــ نام مؤسسه‌های استانداردهای برق و الکترونیک

نام مؤسسه یا استاندارد	شرح وظایف	علامت اختصاری
استانداردهای برق و الکترونیک در اروپا	European Committee for Electrotechnical Standardization	CENELEC
استانداردهای کمیته قطعات الکترونیک	CENELEC Electronic components Committee	CECC
استانداردهای اتحادیه صنایع الکترونیک	Electronic Industries Alliance	EIA
استانداردهای کابل عایق امریکا	the Insulated Cable Engineers Association	ICEA
استاندارد بین‌المللی برق و الکترونیک	International Electrotechnical Commission	IEC
استاندارد انجمن کیفیت برق	Quality assessment system for electronic components	IECQ
استاندارد بین‌المللی مهندسان برق و الکترونیک امریکا	The Institute of Electrical and Electronics Engineers	IEEE
استانداردهای اتصالات الکترونیک	Association connection Electronic Industries	IPC

جدول ۱۲ــ برخی علائم به کار رفته در نقشه‌های الکتریکی و الکترونیکی

شرح	نماد فنی	علامت اختصاری	انگلیسی
اتصال زمین		E	Earth ground
اتصال بدنه			Chassis of frame connection
اتصال مشترک		TB	Common connection
نقطه اتصال			Junction of connected
مقاومت ثابت		R	Resistor
مقاومت متغیر			Variable Resistor
پتانسیومتر (مقاومت متغیر قابل تنظیم با پیچ‌گوشتی)		R	Potentiometer
مقاومت نوع حرارتی		PTC	Positive and
مقاومت نوع حرارتی		NTC	negative Temperature coefficient
خازن		C	Capacitor
خازن الکترولیت		C	Electrolytic capacitor
خازن متغیر		C	Variable capacitor
پوین با هسته هوا		L	Coil with Air core
پوین با هسته ژرمانیوم		L	Coil with Magnetic core
ترانسفورماتور با هسته آهنی		T	Transformer with Magnetic core

CarGeek.Live

CarGeek.Live

یک نمونه فهرست وارسی قطعات برای مونتاژ یک برد الکترونیکی را در جدول ۱۳ مشاهده می‌کنید.

جدول ۱۳

ردیف Row	نام قطعه Part	نماد فنی Symbol	شکل ظاهری قطعه Package	تعداد Quantity
۱	مقاومت اهمی ۲۲۰Ω	R 220Ω		۲ عدد
۲	مقاومت اهمی ۳۳۰KΩ	R 33kΩ		۱ عدد
۳	دیود نورانی LED رنگ قرمز	LED		۱ عدد
۴	دیود نورانی LED رنگ سبز	LED		۱ عدد
۵	خازن‌الکترولیتی ۱۰μF/۱۶V	C +		۱ عدد
۶	آی‌سی ۵۵۵	IC1 NE555		۱ عدد

برای مونتاژ حرفه‌ای قطعات الکترونیکی روی یک برد از کوچک‌ترین قطعه شروع می‌کنند تا بزرگ‌ترین قطعه، و مراحل زیر را انجام می‌دهند.

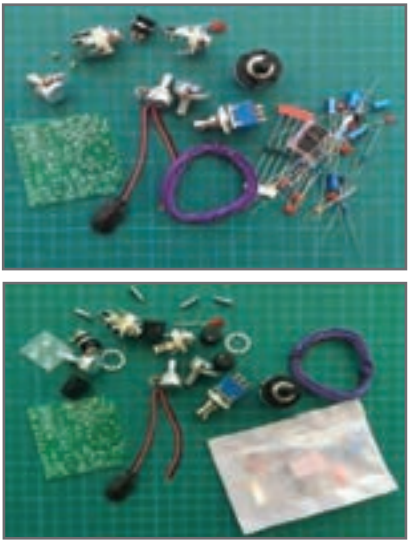

تمام قطعات را قبل از مونتاژ آماده کنید، شکل ۱۳۷.

شکل ۱۳۷

CarGeek.Live

CarGeek.Live

دیودهای کوچک شیشه‌ای مانند ۱N۴۱۴۸ اولین قطعه برای مونتاژ روی برد هستند، شکل ۱۳۸.
قراردادن پین‌های سوزنی (جامپر Jumper) و آنها را از پشت برد لحیم کنید، شکل ۱۳۹
After the diodes were in, I used some of the snipped off pins for the two jumper links.

در مرحله چهارم مونتاژ مقاومت‌ها را انجام دهید، شکل ۱۴۰.
The resistors were in next.

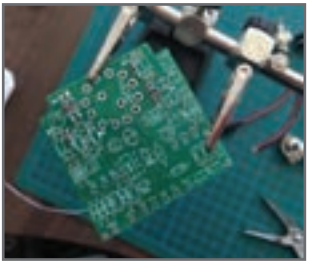

شکل ۱۳۸ـ مونتاژ قطعه دیود ۱N ۴۱۴۸

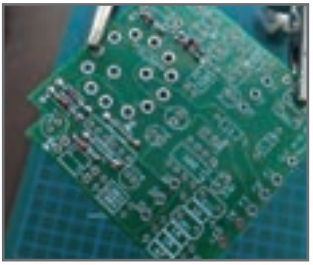

شکل ۱۳۹

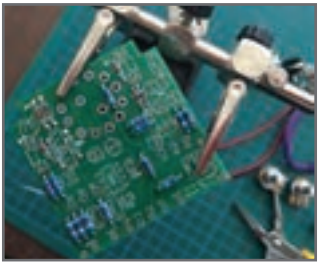

شکل ۱۴۰

قراردادن دیودهای ۱N۴۰۰۱ تا ۱N۴۰۰۲ و لحیم پایه‌های آن صورت می‌گیرد، شکل ۱۴۱.
The ۱N۴۰۰۱ and ۱N۴۰۰۲ diodes were soldered in place afterwards.
سوکت پایه آی‌سی بعد از دیودها در برد قرار گرفته و پایه‌های آن لحیم می‌شود، شکل ۱۴۲.
The IC socket went in next.

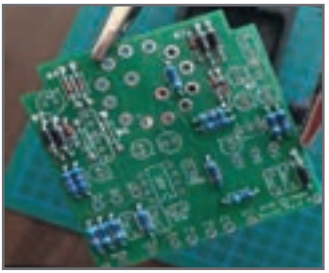

شکل ۱۴۱

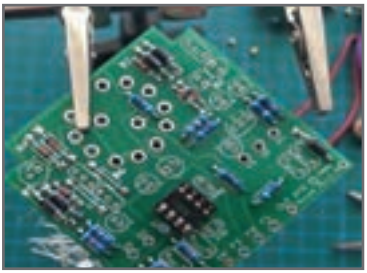

شکل ۱۴۲

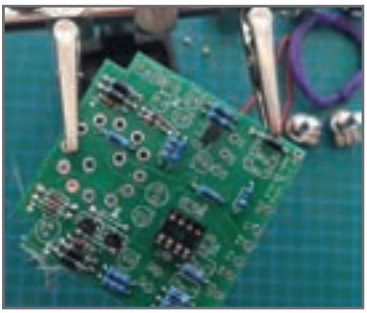

بعد از سوکت آی‌سی نوبت به قراردادن ترانزیستورها و لحیم پایه‌های آن است، شکل ۱۴۳.
After the IC socket, the transistors were put in.

شکل ۱۴۳

CarGeek.Live

CarGeek.Live

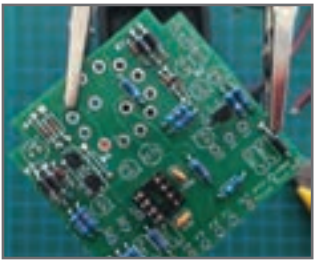

شکل ۱۴۴

قراردادن خازن‌های سرامیکی و لحیم پایه‌های آن در این مرحله صورت می‌گیرد، شکل ۱۴۴.

Ceramic capacitors were soldered on next.

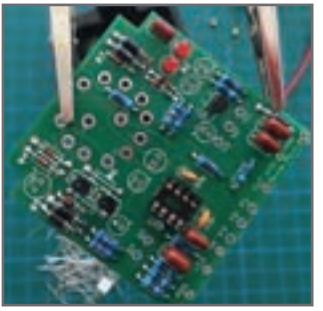

شکل ۱۴۵

در این مرحله خازن‌های لایه فلزی (متال فیلم) در محل‌های خود قرار می‌گیرند، شکل ۱۴۵.

After the ceramics, the metal film capacitors went in.

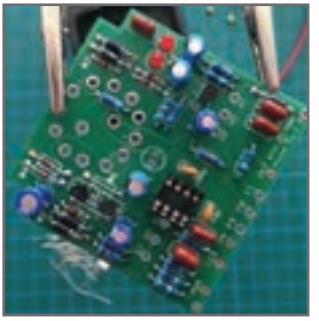

شکل ۱۴۶

چنانچه برد دارای دیودهای نورانی (LED) باشد، در این مرحله مونتاژ می‌گردد، شکل ۱۴۶.

The two red LED were in next.

در مرحله بعد، مونتاژ خازن‌های الکترولیتی صورت می‌گیرد، شکل ۱۴۷.

The electrolytic capacitors were in afterwards.

آخرین مرحله نصب (مونتاژ) قطعاتی مانند کلید، ولوم، سوکت‌های گوشی و میکروفن و سیم اتصال باتری است که روی بدنه دستگاه الکترونیکی قرار می‌گیرند و پایه‌های آنها با سیم به برد لحیم می‌شوند، شکل ۱۴۸.

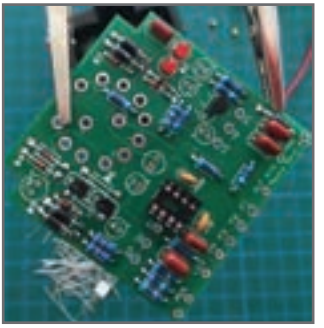

شکل ۱۴۷

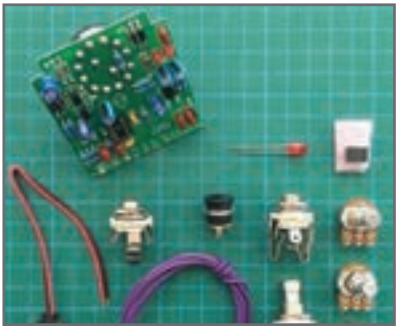

شکل ۱۴۸

CarGeek.Live

CarGeek.Live

شست‌وشوی بُردهای الکترونیک به روش التراسونیک

بُردهایی که در وسایل مختلف از جمله تلویزیون، پرینتر و دستگاه کپی استفاده می‌شوند بعد از مدتی آلوده به گرد و خاک می‌شوند و باید پاک شوند. همین‌طور بُردهای تازه مونتاژ شده نیز نیاز به تمیزکاری دارند. یکی دیگر از روش‌های از بین بردن آلاینده‌ها روش فراصوت (Ultrasonic) است. آلتراسونیک به امواجی گفته می‌شود که فرکانس آن بالاتر از محدوده شنوایی گوش انسان است. بُردهای آلوده و گرد و غبار گرفته داخل محلولی شیمیایی قرار داده می‌شوند و سپس توسط امواج مافوق صوت شست‌وشو داده شده و بعد از آن خشک می‌شوند. شکل ۱۴۹ نمونه‌ای از یک بُرد آلوده به گرد و خاک را نشان می‌دهد. از این روش بیشتر در کارخانه‌ها و صنایع استفاده می‌شود. در ابعاد کوچک‌تر و مصارف خانگی معمولاً از دستگاه‌های دمنده هوا (blower) که در شکل ۱۵۰ مشاهده می‌نمایید، برای از بین بردن گرد و خاک استفاده می‌شود.

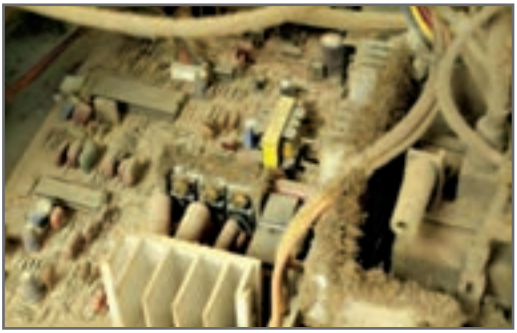

شکل۱۴۹ــ برد آلوده به گرد و خاک

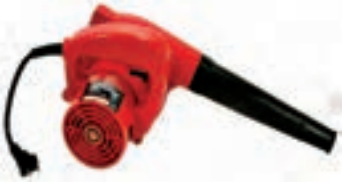

شکل ۱۵۰ــ دستگاه دمنده هوا

از کاربردهای دیگر امواج آلتراسونیک می‌توان به موارد زیر اشاره کرد:

الف) تمیزکاری قطعات هواپیما

ب) کنترل عفونت

پ) فاصله‌یابی (به عنوان مثال سنسور دنده عقب اتومبیل)

CarGeek.Live

CarGeek.Live

مدار تبدیل(دو راهه)

این کلید قادر به کنترل یک روشنایی از دو نقطه است. از نظر شکل ظاهری شبیه کلید یک پل است. در شکل ۱۵۱ اتصال کلید تبدیل شبیه‌سازی شده روی دیوار با دریافت برق از لامپ را ملاحظه می‌کنید.

در شکل ۱۵۲ چگونگی سیم‌کشی مدار روشنایی با کلید دوراهه (تبدیل) از سمت کلید آورده شده است.

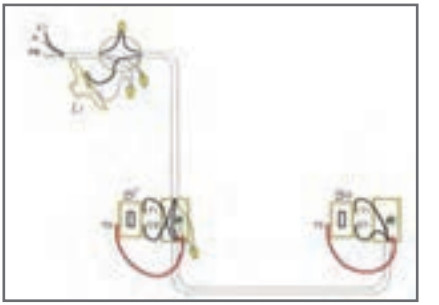

شکل ۱۵۱ــ مدار کلید تبدیل (برق از چراغ)

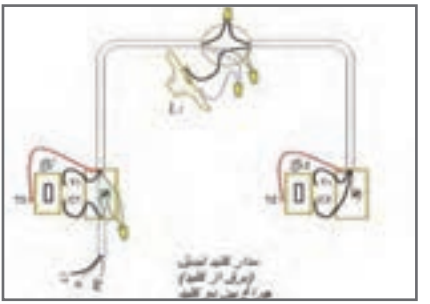

شکل ۱۵۲ــ مدار کلید تبدیل (برق از کلید چراغ بین دو کلید

موارد کاربرد این کلید در راهروها، سالن پذیرایی و اتاق‌های دو در است. ترکیب این کلید با کلید یک پل (یک‌راهه) در اتاق‌خواب استفاده می‌شود. ظاهر این کلید شبیه کلید یک پل است ولی به‌جای دو کنتاکت شامل سه کنتاکت، یکی مشترک (پیچ قرمز) و دو غیرمشترک (پیچ سفید) است.

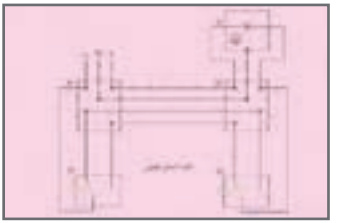

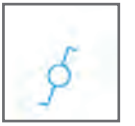

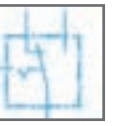

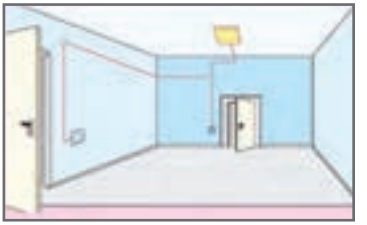

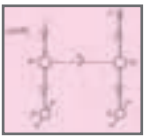

در شکل‌های ۱۵۳ و ۱۵۴ نقشه مدار سیم‌کشی و نمادهای کلید تبدیل را ملاحظه می‌کنید.

ب) شمای فنی

الف) شمای حقیقی

شکل ۱۵۳

شکل ۱۵۴

CarGeek.Live

CarGeek.Live

مدار لامپ فلورسنت معمولی

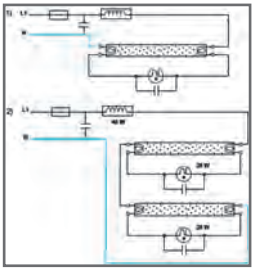

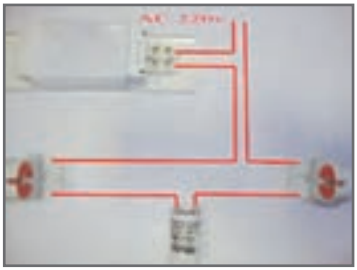

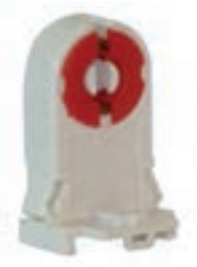

در شکل ۱۵۵ نقشه‌فنی و مدار عملی لامپ فلورسنت و اجزاءِ آن آمده است.

شکل ۱۵۵

معایب بالاست مغناطیسی

۱ گرمای بسیار زیادی تولید می‌کنند، در نتیجه تلفات انرژی زیادی دارند.

۲ روشن شدن مهتابی همراه با دو سه ثانیه تأخیر اتفاق می‌افتد و مهتابی قبل از روشن شدن چند بار چشمک می‌زند تا کاملاً روشن شود.

۳ این بالاست‌ها در هنگام کار دارای یک سروصدای «ویزویز» هستند که شاید این صدا برای خیلی‌ها قابل تحمل نباشد.

۴ طول عمر لامپ مهتابی در این مدل کمتر است.

۵ استفاده از این بالاست‌ها باعث می‌شود که لامپ مهتابی در هر ثانیه ۱۰۰ بار خاموش و روشن شود، شاید چشم ما قادر به مشاهده آن نباشد. ولی این قضیه باعث خستگی چشم می‌شود.

۶ نیاز به وجود قطعه‌ای به نام استارت است.

۷ وزن این بالاست‌ها بیش از پنج برابر بالاست‌های الکترونیکی است.

در مدار مهتابی با بالاست الکترونیکی، برعکس بالاست‌های مغناطیسی، شش ترمینال وجود دارد. سیم فاز و نول وارد دو تا از ترمینال‌های آن شده و از چهار ترمینال بعدی بالاست، به لامپ مهتابی وصل می‌شود.

■ طرز کار لامپ فلورسنت با بالاست مغناطیسی

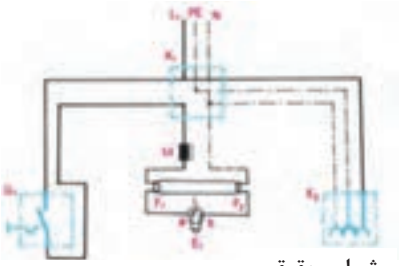

در شکل ۱۵۶ مدار لامپ فلورسنت که با کلید یک پل کار می‌کند را ملاحظه می‌کنید. طرز کار آن به شرح زیر است:

زمانی که کلید Q۱ را وصل می‌کنیم بین دو الکترود استارتر (a , b)، اختلاف سطحی برابر با ۲۲۰ ولت به وجود می‌آید، این اختلاف سطح گاز نئون داخل استارتر را یونیزه کرده و سبب می‌شود از آن جریان عبور کند. در اثر عبور جریان، تیغه بی‌متال L ضمن گرم شدن خم می‌شود و به الکترود دیگر می‌چسبد. در این حالت در رشته‌های فلزی لامپ که آن را فیلامان

شمای حقیقی

شکل ۱۵۶

CarGeek.Live

CarGeek.Live

می‌نامند (F۲ , F۱) و در مسیر استارتر و چک قرار گرفته‌اند، جریان برقرار می‌شود و آنها را سرخ می‌کند. در اثر سرخ شدن فیلامان‌ها، الکترون‌های سطحی فیلامان، ضمن پرتاب شدن از آن باعث یونیزه شدن گازهای اطراف خود می‌شوند.
همچنین به‌علت چسبیدن تیغه‌های بی‌متال استارتر، در دو سر آن، افت ولتاژ وجود ندارد و این ولتاژ به صفر نزدیک می‌شود. در این حالت، گاز نئون داخل استارتر دیگر یونیزه نمی‌شود. در لحظه قطع استارتر، به‌علت خاصیت خودالقائی سلف (چک لامپ مهتابی M) ولتاژ لحظه‌ای زیادی (حدود ۷۵۰ تا ۱۶۰۰ ولت) تولید می‌شود که این ولتاژ، بخار جیوه داخل لامپ را یونیزه می‌کند و جریان از داخل لامپ سبب برخورد الکترون‌ها به جدار داخلی لامپ می‌شود. چون داخل لامپ از مواد فلورسانس پوشیده شده است، برخورد الکترون‌ها به آن باعث تولید نور می‌شود. در این حالت جریان لامپ زیاد می‌شود و ولتاژ اضافی آن در دو سر چک افت می‌کند. چون ولتاژ دو سر استارتر کم می‌شود گاز داخل آن یونیزه نمی‌شود و جریانی از بی‌متال عبور نمی‌کند. در نتیجه، از این لحظه به بعد بی‌متال نقشی در مدار نخواهد داشت.

تابلو توزیع برق واحد مسکونی

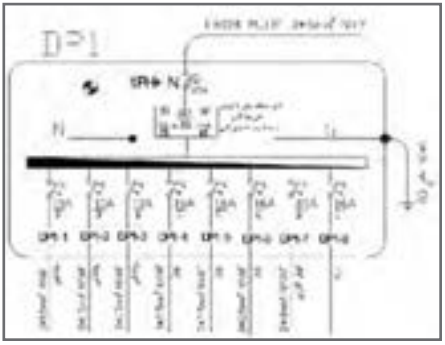

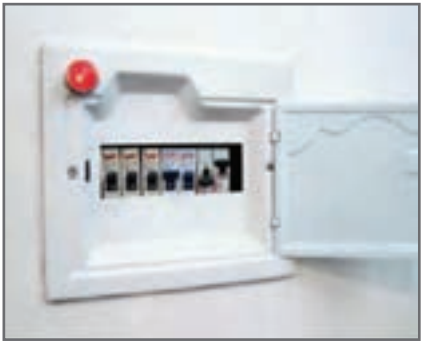

تابلو توزیع برق واحد مسکونی شامل محلی برای نصب کلیدهای حفاظتی و دارای (شین) نول و ارت می‌باشد. لوله برق ورودی واحد مسکونی از تابلو کنتور به سوی آن هدایت می‌شود و پس از توزیع برق بین کلیدهای حفاظتی در مسیرهای مستقل توسط لوله برق به سوی مدارهای مختلف مانند مدارهای روشنایی و پریز هدایت می‌شود. تابلو توزیع برق دارای دو نوع توکار و روکار است، شکل ۱۵۷.

شکل ۱۵۷

CarGeek.Live

CarGeek.Live

برای تابلوهای توزیع نقشه الکتریکی ترسیم می‌شود و آن را با حروف اختصاری DP نشان می‌دهند.
در نقشه الکتریکی تابلو توزیع واحد مسکونی DP، مشخصات کلیدهای حفاظتی MCB هر مسیر و تعداد مسیرهای توزیع به همراه اندازه لوله و تعداد سیم‌ها و اندازه سیم نشان داده می‌شود.

ارتفاع نصب تجهیزات برقی

ارتفاع نصب تجهیزات برقی از کف تمام شده در سیم‌کشی برق ساختمان در جدول شماره ۱۴ نشان داده شده است. لذا پس از جانمایی با توجه به ارتفاع مجاز محل نصب هریک مشخص می‌شود.

جدول ۱۴

ارتفاع نصب استاندارد از کف تمام‌شده (اندازه‌ها به سانتی‌متر)					
	کلیدها	پریزها	چراغ‌ها	تابلو و آیفون	توضیحات
پذیرایی و نشیمن	۱۱۰	۳۰	۲۲۰	۱۴۰	کلید کولر در ارتفاع ۱۴۰
اتاق‌خواب	۱۱۰	۳۰	۲۲۰	-	
آشپزخانه	۱۱۰	۱۱۰	۲۲۰	-	فاصله پریزها از نقطه آبریز شیرها ۶۰ سانتی‌متر
حمام	ممنوع	ممنوع	۲۲۵	-	در جهت افقی دوش نباید هیچ‌گونه وسیله برقی نصب شود.
سرویس بهداشتی(توالت)	۱۱۰	۱۱۰	۲۲۰	-	
تراس	۱۱۰	۱۱۰	۲۲۰	-	
ورودی واحد آپارتمان	۱۱۰	۳۰	۲۲۰	۱۴۰	فاصله مجاز از لوله آب و گاز رعایت شود.
پیلوت ـ پارکینگ ـ حیاط	۱۱۰	۱۱۰	۲۲۰	-	

محدوده‌های مجاز

۱ فاصله لبه تابلو توزیع برق از لوله آب ۶۰ سانتی‌متر و از لوله گاز ۹۰ سانتی‌متر است.
۲ حداقل فاصله پریزهای برق از نقطه آبریز شیر و پکیج دیواری ۶۰ سانتی‌متر است.
۳ حداقل فاصله لوله برق از تأسیسات آب و گاز و بخار و امثال آن باید ۳۰ سانتی‌متر باشد.
۴ در جهت افقی دوش حمام نباید هیچ‌گونه وسیله برقی نصب شود.
۵ فاصله کلید از چهارچوب «در» می‌تواند بین ۱۰ تا ۳۰ سانتی‌متر انتخاب گردد.
۶ در آشپزخانه پریز از مرز بیرونی سینک ظرفشویی و در سرویس بهداشتی از روشویی ۶۰ سانتی‌متر فاصله داشته باشد.
۷ ارتفاع پریز برای هود ۱۸۰ سانتی‌متر در نظر گرفته شود.

CarGeek.Live

CarGeek.Live

■ **مشخصات داکت‌های پلاستیکی** (ابعاد بر حسب میلی‌متر)، جدول ۱۵

جدول ۱۵

ساده	۱۰×۱۰	۲۰×۲۰	۲۵×۲۰	۱۵×۳۰	۳۰×۳۰	۳۵×۴۰	۳۰×۵۰	۴۰×۴۰	۴۰×۵۰	۶۰×۶۰	۴۰×۶۰	۴۰×۳۵	۴۰×۹۰
شیاردار	۴۰×۹۰	۶۰×۶۰	۴۰×۶۰	۴۰×۳۵									

■ **مشخصات طول رولپلاک** (ابعاد بر حسب میلی‌متر)، جدول ۱۶

جدول ۱۶

قطر سوراخ‌کاری	۱۰	۸	۶	۶
طول رولپلاک	۶۰	۵۰	۵۰	۳۵
حداقل عمق سوراخ‌کاری	۷۵	۶۰	۶۰	۴۵
اندازه پیچ مناسب	۸	۶	۵	۵

■ **مشخصات چند نمونه سشوار صنعتی**، جدول ۱۷

جدول ۱۷

ولتاژ تغذیه (ولت)	۲۲۰	۲۲۰	۲۲۰
توان (وات)	۱۸۰۰ وات	۱۸۰۰ وات	۲۰۰۰ وات
دمای هوای خروجی(سانتی‌گراد)	۵۰ تا ۶۰۰	۵۰ تا ۵۷۰	۵۰ تا ۶۵۰
وزن (کیلوگرم)	۸۰۰ گرم	۸۰۰ گرم	۷۹۰ گرم

■ **مشخصات چند نمونه دریل**، جدول ۱۸

جدول ۱۸

قدرت (وات)	۸۰۰	۱۱۰۰	۱۳۵۰
سرعت آزاد	۰ ـ ۹۰۰ دور		
قطر مته‌کاری(میلی‌متر)	۴ تا ۲۶	۱۲ تا ۴۰	۱۲ تا ۴۵
وزن (کیلوگرم)	۲/۷	۲/۶	۷/۹

CarGeek.Live

CarGeek.Live

■ **مشخصات چند نمونه مته**، جدول ۱۹

جدول ۱۹

طول مته (سانتی‌متر)	قطر مته (میلی‌متر)				
۱۱	-	۸	۷	۶	۵
۱۶	۱۲	۱۰	۸	۷	۶
۴۶	۱۸	۱۶	۱۴	۱۲	۱۰
۶۰	-	-	۲۲	۲۰	۱۸

■ **مشخصات سیم‌های مفتولی**، جدول ۲۰

جدول ۲۰

وزن تقریبی	حداکثر مقاومت هادی در ۲۰°C	حداقل مقاومت عایقی در ۷۰°C	میانگین قطر خارجی		ضخامت عایق	گروه هادی	سطح مقطع نامی هادی
Kg/Km	Ω/Km	MΩ/Km	حد بالا mm	حد پایین mm	mm		mm۲
۸	۳۶	۰/۰۱۵۰	۲/۳	۱/۹	۰/۶	۱	۰/۵
۱۱	۲۴/۵	۰/۰۱۲۰	۲/۵	۲/۱	۰/۶	۱	۰/۷۵
۱۴	۱۲/۱	۰/۰۱۱۰	۲/۷	۲/۲	۰/۶	۱	۱
۲۰	۱۲/۱	۰/۰۱۱۰	۳/۲	۲/۶	۰/۷	۱	۱/۵
۲۲	۷/۴۱	۰/۰۱۰۰	۳/۴	۲/۸	۰/۷	۲	۱/۵
۳۱	۷/۴۱	۰/۰۱۰۰	۳/۹	۳/۲	۰/۸	۱	۲/۵
۳۳	۷/۴۱	۰/۰۰۹۰	۴/۰	۳/۳	۰/۸	۲	۲/۵
۴۶	۴/۶۱	۰/۰۰۸۵	۴/۴	۳/۶	۰/۸	۱	۴
۴۸	۴/۶۱	۰/۰۰۷۷	۴/۶	۳/۸	۰/۸	۲	۴
۶۶	۳/۰۸	۰/۰۰۷۰	۵/۰	۴/۱	۰/۸	۱	۶
۶۹	۳/۰۸	۰/۰۰۶۵	۵/۲	۴/۳	۰/۸	۲	۶
۱۰۵	۱/۸۳	۰/۰۰۷۰	۶/۴	۵/۳	۱/۰	۱	۱۰
۱۱۰	۱/۸۳	۰/۰۰۶۵	۶/۸	۵/۷	۱/۰	۲	۱۰

CarGeek.Live

CarGeek.Live

■ **مشخصات سیم‌های افشان**، جدول ۲۱

جدول ۲۱

وزن تقریبی	حداکثر مقاومت هادی در ۲۰°C	حداقل مقاومت عایقی در ۷۰°C	میانگین قطر خارجی		ضخامت عایق	سطح مقطع نامی هادی
Kg/Km	Ω/Km	MΩ/Km	حد بالا mm	حد پایین mm	mm	mm²
۹	۳۹	۰/۰۱۳۰	۲/۵	۲/۱	۰/۶	۰/۵
۱۱	۲۶	۰/۰۱۱۰	۲/۷	۲/۲	۰/۶	۰/۷۵
۱۴	۱۹/۵	۰/۰۱۰۰	۲/۸	۲/۴	۰/۶	۱
۲۰	۱۳/۳	۰/۰۱۰۰	۳/۴	۲/۸	۰/۷	۱/۵
۳۲	۷/۹۸	۰/۰۰۹۰	۴/۱	۳/۴	۰/۸	۲/۵
۴۷	۴/۹۵	۰/۰۰۷۰	۴/۸	۳/۹	۰/۸	۴
۶۷	۳/۳۰	۰/۰۰۶۰	۵/۳	۴/۴	۰/۸	۶
۱۱۳	۱/۹۱	۰/۰۰۵۶	۶/۸	۵/۷	۱/۰	۱۰

■ **مشخصات سیم‌های افشان**، جدول ۲۲

جدول ۲۲

وزن تقریبی	حداقل نیروی پارگی	حداکثر مقاومت هادی در ۷۰°C	میانگین قطر خارجی	تعداد و قطر هادی	سطح مقطع نامی هادی
Kg/Km	kN	Ω/Km	mm	mm	mm²
۱۴۴	۱/۲۱	۰/۱۳۸۵	۵/۱	۷×۱/۷۰	۱۶
۲۲۹	۰/۷۸۰	۰/۷۴۶۱	۶/۳	۷×۲/۱۴	۲۵
۳۱۷	۰/۵۵۴	۰/۵۲۶۴	۷/۵	۷×۲/۵۲	۳۵
۴۲۶	۰/۳۸۶	۰/۳۶۵۶	۸/۹	۷×۲/۹۲	۵۰
۴۲۹	۰/۳۸۶	۰/۳۷۵۹	۹/۰	۱۹×۱/۷۸	۵۰
۶۲۰	۰/۲۷۲	۰/۲۷۶۲	۱۰/۵	۱۹×۲/۱۴	۷۰
۸۵۹	۰/۲۰۶	۰/۱۹۴۹	۱۲/۵	۱۹×۲/۲۵	۹۵
۱۰۸۰	۰/۱۶۱	۰/۱۵۵۴	۱۴/۱	۱۹×۲/۸۰	۱۲۰

CarGeek.Live

CarGeek.Live

تعیین سطح مقطع سیم

در طراحی سیم‌کشی برق ساختمان نیاز به انتخاب سیم با سطح مقطع مشخصی می‌باشد. هر سیم با سطح مقطع مشخص قادر به انتقال جریان معینی است که اگر جریان سیم از آن تجاوز کند سبب تلفات انرژی الکتریکی، کوتاهی عمر سیم و یا سوختن آن می‌شود. لذا در انتخاب سطح سیم سه اصل زیر را باید در نظر گرفت:

الف) جریان از حد مجاز جریان سیم بیشتر نشود.

ب) افت ولتاژ از حد مجاز بیشتر نشود.

ج) محاسبات اقتصادی در مورد سطح مقطع انتخابی از نظر افت توان انجام شود.

حداکثر جریان مجاز سیم براساس سطح مقطع و محل استفاده در جدول ۲۳ آمده است.

جدول ۲۳

مقطع سیم به میلی‌متر مربع	شدت جریان مجاز سیم بر حسب آمپر		
	سیم‌های با عایق تا حداکثر ۳ سیم در هر لوله	کابل‌های روکار	سیم‌های هوایی
۰/۷۵	۴	۶	۱
۱	۶	۱	۱۵
۱/۵	۱	۱۵	۲
۲/۵	۱۵	۲	۲۵
۴	۲	۲۵	۲۵
۶	۲۵	۲۵	۵
۱	۲۵	۵	۶
۱۶	۵	۶	۸
۲۵	۶	۸	۱
۲۵	۸	۱	۱۲۵
۵	۱	۱۲۵	۱۶
۷	-	۱۶	۲
۹۵	-	۲	۲۲۵
۱۲	-	۲۲۵	۲۶
۱۵	-	۲۶	۲
۱۸۵	-	۲	۲۵
۲۴	-	۲۵	۴۲
۲	-	۴۲	۵

CarGeek.Live

CarGeek.Live

فصل ۴

فناوری‌ها، استانداردها و تجهیزات

۱ قطعات

۲ دستگاه‌ها و تجهیزات آزمایشگاهی

۳ تجهیزات کنترلی و حفاظتی

CarGeek.Live

CarGeek.Live

فیوز مینیاتوری

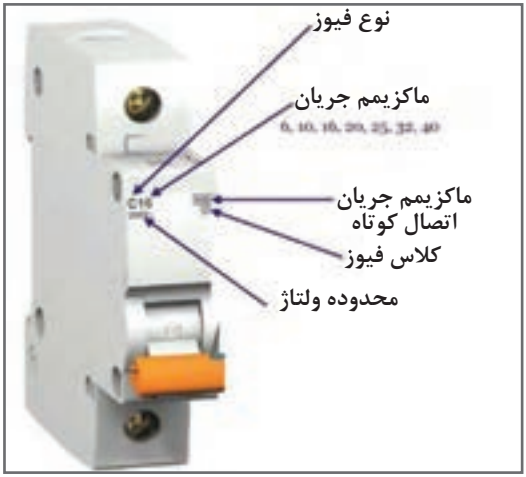

فیوز مینیاتوری یا کلید مینیاتوری Miniature Circuit Breaker که اختصاراً MCB نام‌گذاری شده است تجهیزات الکتریکی خانگی و صنعتی را در برابر اتصال کوتاه و اضافه بار (عبور جریان غیرمجاز) محافظت می‌کند. مشخصات یک نوع فیوز مینیاتوری را در شکل ۱ مشاهده می‌کنید.

شکل ۱ــ مشخصات یک نوع فیوز مینیاتوری

به عبارت ساده می‌توان گفت فیوز یک وسیله حفاظتی است که در تجهیزات و مدارات الکتریکی به کار برده می‌شود تا در مواقعی که جریانی بیشتر از حد انتظار از وسیله عبور می‌کند مدار قطع شود تا سایر تجهیزات آسیبی نبینند.

فیوز مینیاتوری از دو مکانیزم برای عملکرد خود استفاده می‌کند:

۱ عملکرد بی‌متالی برای حفاظت اضافه بار

۲ عملکرد مغناطیسی جهت حفاظت از اتصال کوتاه.

به‌عبارت دیگر، تشخیص جریان اضافه به عهده یک فلز (بی‌متال) می‌باشد که به‌وسیله عبور جریان مدت‌دار بیش از جریان نامی گرم شده و بر اثر خم شدن باعث عمل کنتاکت فیوز مینیاتوری شده و مدار را قطع می‌کند.

IEEE= Institute of Electrical and Electronics Engineers

انجمن مهندسان برق و الکترونیک که به IEEE معروف است، یک سازمان بین‌المللی حرفه‌ای

CarGeek.Live

CarGeek.Live

است. هدف این انجمن کمک به پیشبرد تکنولوژی به طور گسترده در حوزه‌های وابسته به مهندسی برق و کامپیوتر و همچنین زمینه‌های وابسته به طور خاص است. این سازمان با بیش از ۴۰۰ هزار عضو در بیش از ۱۶۰ کشور جهان، دارای بیشترین شمار اعضا از هر سازمان حرفه‌ای دیگری است که از این میان بیش از ۶۸ هزار عضو آن دانشجو هستند. انجمن کارشناسی برق و الکترونیک با انتشار حدود ۱۳۰ مجله کارشناسی و ۴۰۰ مجموعه نوشتار کنفرانس در سال، منتشرکنندهٔ یک سوم نوشته‌های کارشناسی چاپ‌شده در زمینهٔ مهندسی برق، الکترونیک و دانش کامپیوتر است.

کانکتور

کابل‌ها و سوکت‌ها یا اتصال‌دهنده‌ها (کانکتور) را با شماره‌ها و کدهای خاص مشخص می‌کنند، که غالباً هر کُد مفهوم ویژه‌ای دارد. مثلاً کمیته FCC سوکتی را با کُد FCC-۶۸ نمایش می‌دهد که در آن FCC به مفهوم کمیته ایالتی ارتباطات (Federal Communication Commission) است و عدد ۶۸ نوع کانکتور را تعیین می‌کند. کد FCC در محلی قابل دید روی قطعه چاپ می‌شود. با استفاده از این کد می‌توانید اطلاعات زیادی در مورد قطعه مورد نظر خود را به‌دست آورید. دقت کنید که ممکن است بعضی از قطعات دارای ۲ کد FCC باشد که یکی را FCC ID و دیگری را FCC REG می‌گویند. برای جستجوی اطلاعات در مورد قطعه مورد نظر باید کد مربوطه مورد توجه قرار گیرد. برای اطلاعات بیشتر به سایت‌های زیر مراجعه کنید.

www.inec.ir

Iranian national electrotechnical committee

کمیته ملی برق و الکترونیک ایران

www.nonlinear.ir.iec

www.iec.h

نمایشگاه بین‌المللی الکتریکی ایران : elec show.ir

کابل

■ کابل انتقال متعادل

نوعی کابل است که اتصال آن به مدار به هر شکلی امکان دارد. یعنی جابه‌جایی سیم در آن مانعی ندارد.

■ کابل انتقال نامتعادل

این کابل به‌صورت استوانه‌ای و هم‌محور ساخته می‌شود لذا نمی‌توان سیم‌ها را در مدار جابه‌جا کرد. مثلاً کابل مورد استفاده در تلویزیون نوعی کابل کواکسیال (هم‌محور) است. در این کابل‌ها باید مغزی کابل حتماً به محل اصلی و سیم بافته‌شده (شیلد) به سیم مشترک (زمین) وصل شود. از این‌رو این کابل‌ها را نامتعادل می‌نامند.

■ کابل نواری

در کابل‌های نواری، رنگ روکش محافظ معمولاً سفید یا خاکستری است. کابل‌های نواری در رایانه در حد بسیار گسترده استفاده می‌شوند.

CarGeek.Live

CarGeek.Live

فعالیت پیشنهادی

نرم‌افزار electrodriod یا مشابه آن را روی گوشی تلفن همراه یا کامپیوتر نصب کنید و مشخصات کابل‌های صوتی و تصویری را بیابید.

پلی وینیل کلراید (Polyvinyl chloride) : پی‌وی‌سی (PVC) نوعی پلاستیک بسیار پرکاربرد است. در شرایط حاضر یکی از ارزشمندترین محصولات صنعت پتروشیمی است. به طور عمومی بیشتر از ۰/۵۰ از پی‌وی‌سی ساخت بشر در ساختمان‌سازی استفاده می‌شود، زیرا پی‌وی‌سی ارزان بوده و به سادگی سرهم‌بندی می‌شود. در سال‌های اخیر پی‌وی‌سی جایگزین مواد مختلف شده است ولی همچنان نگرانی در رابطه با مشکلات پی‌وی‌سی برای محیط‌زیست طبیعی و سلامتی انسان وجود دارد. موارد استفاده فراوانی برای پی‌وی‌سی مانند علامت مغناطیسی کارت‌ها، پنجره‌ها، لوله، کانال، کیف‌های ارزان قیمت، پنجره‌های تاریک (بدون دید) لباس، پرده و روکش کابل‌های الکتریکی، توپ‌های بازی سبک وزن وجود دارد.
همچنین ماده‌ای است که به علت ارزان بودن و انعطاف‌پذیر بودن اغلب برای لوله‌کشی آب و فاضلاب استفاده می‌شود.

کابل چندزوج با روکش پارچه‌ای و فرکانس بالا

- کابل‌هایی که دارای چندزوج سیم هستند و سیم‌ها دو به دو، دور هم پیچیده شده‌اند در ارتباطات تلفنی استفاده می‌شود (شکل ۲).
- استاندارد رنگ در کابل‌های تلفن، علائم اختصاری کانکتورها (مانند: AV= Audio Video صوتی و تصویری) و مشخصات کابل‌های فرکانس بالا (BNC) در سایت‌های مختلف وجود دارد.
- از کابل با روکش پارچه‌ای در وسایل حرارتی مانند اتو استفاده می‌شود (شکل ۳).
- در نرم‌افزارهای Electrodroid نماد فنی انواع کانکتورها و چگونگی اتصال آنها وجود دارد.

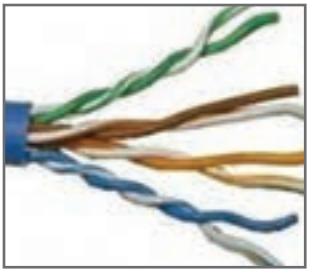

شکل ۲ـ کابل‌های چند زوج سیم

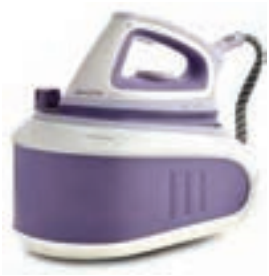

شکل ۳ ـ یک نمونه وسیله الکتریکی که در آن از روکش پارچه‌ای استفاده شده است.

CarGeek.Live

CarGeek.Live

بلندگو

- معمولاً پشت بلندگو مقدار توان و امپدانس چاپ می‌شود و گاهی نیز نام سازنده و کد شرکت سازنده نوشته می‌شود.
- مشخصات فنی بلندگوهای دستگاه‌های الکترونیکی را که در منزل یا آزمایشگاه از آنها استفاده می‌کنید را بررسی کنید. این مشخصات از فضای مجازی قابل بارگیری است.
- از بی‌زر در اسباب‌بازی‌ها و وسایل خانگی استفاده می‌شود. از پارامترهای مهم جهت انتخاب صحیح می‌توان: فشار یا قدرت صدا، ولتاژ ورودی مجاز، ظرفیت خازنی و ابعاد را نام برد.

رله

رله‌ها در مدل‌های بدنه پلاستیکی (شفاف و غیرشفاف) و بدنه فلزی ساخته می‌شوند. بوبین رله‌ها با ولتاژهای مختلف DC و AC کار می‌کند. معمولاً ولتاژ کار بوبین‌رله را روی بدنه رله یا برگه اطلاعات آن می‌نویسند. پرکاربردترین ولتاژهای DC عبارت‌اند از: ۲۴VDC، ۱۲V، ۹V، ۶V و ۵V است.

شکل ۴، برچسب روی بدنه یک نمونه رله و مشخصات فنی آن و در شکل ۵ برگه اطلاعات رله را مشاهده می‌کنید.

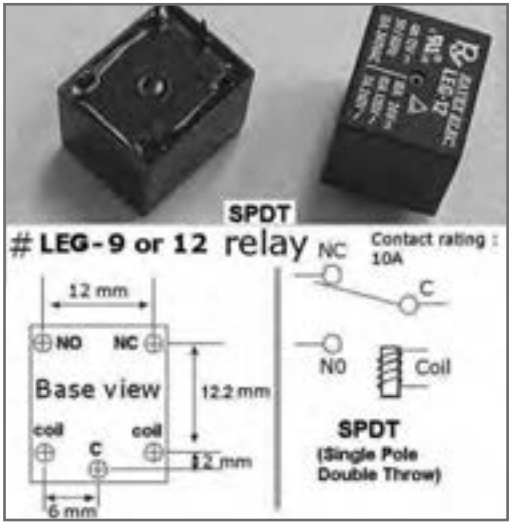

شکل ۴ـ مشخصات فنی یک نمونه رله

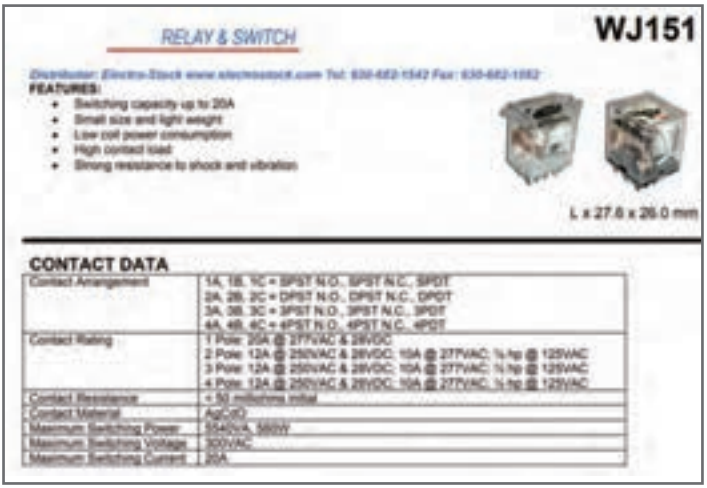

شکل ۵ـ نمونه دیگری از برگه اطلاعات رله

CarGeek.Live

CarGeek.Live

کریستال

در دوره‌های باستان، از کریستال کوارتز به‌عنوان ابزار بسیار اختصاصی و پیشرفته‌ای استفاده می‌شد و این به جهت خلوص پرتو نوری و قدرت انتقال ماوراء صوت کریستال کوارتز بوده‌است. این ویژگی‌ها را می‌توان با دنیای الکترونیک و صنایع عصر حاضر مقایسه نمود.
در مصر باستان از کریستال کوارتز در ساختمان اهرام استفاده می‌شد تا قدرت نور را به خود جلب نماید. مصری‌ها به اهمیت شکل و ساختمان مثلثی شکل کریستال کوارتز، کاملاً واقف بوده‌اند. در اروپا و در طی جنگ جهانی، از کریستال کوارتز، به‌عنوان وسایل تقویت صوت استفاده می‌شده است. شکل ۶ ساختمان داخلی کریستال را نشان می‌دهد. صفحه دایره‌ای شکل دیسک کوارتز برای کار در فرکانس‌های بالا نازک‌تر است: شکل ۷ مدار داخلی کریستال را نشان می‌دهد.

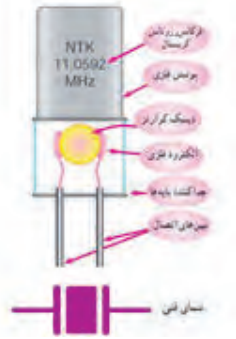

شکل ۶ ـ ساختمان داخلی کریستال

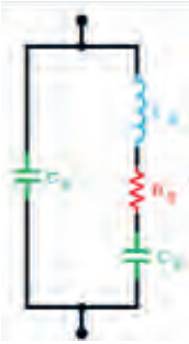

شکل ۷ ـ مدار داخلی کریستال

جدول مقایسه لامپ‌ها

تفاوت موجود در لامپ‌ها با توجه به میزان نوردهی، در جدول ۱ نشان داده شده است.

جدول ۱ ـ تفاوت لامپ‌های ال‌ای‌دی(LED) با سایر لامپ‌ها

انواع لامپ‌ها	کاربرد	طول عمر (h)	راندمان نوری lum /watt
لامپ‌های التهابی	منازل	۱۰۰۰	۱۰-۱۵
لامپ‌های کم مصرف	منازل و ادارات	۸۰۰۰	۴۵-۶۵
بخار سدیم پرفشار	روشنایی معابر، بزرگراه‌ها، خیابان‌های اصلی و میادین	۲۵۰۰۰	۶۰-۱۱۰
بخار جیوه پرفشار	روشنایی معابر، خیابان‌های فرعی، پارک‌ها، ساختمان‌های صنعتی	۲۰۰۰۰	۳۵-۶۰
متال‌هالید	سالن‌های ورزشی، استادیوم‌ها، مراکز خرید، پالایشگاه‌ها و ساختمان‌های بزرگ تجاری	۱۵۰۰۰	۷۵-۸۵
LED	محدودیت استفاده ندارد	۵۰۰۰۰	۷۵-۱۲۰

CarGeek.Live

CarGeek.Live

لامپ سیگنال (نشان‌دهنده)

در اکثر وسایل و لوازم الکتریکی و الکترونیکی وقتی دستگاه را روشن می‌کنید، هم‌زمان لامپی روشن می‌شود که نشان‌دهنده روشن بودن دستگاه است، این لامپ را لامپ سیگنال می‌گویند. جهت نمایش وجود یا عدم وجود جریان برق در مدارها از لامپ سیگنال استفاده می‌کنیم. لامپ‌های نشان‌دهنده یا لامپ‌های سیگنال در کلیه دستگاه‌های خانگی، اداری، صنعتی و تابلوهای توزیع و تابلو فرمان به کار می‌روند. این لامپ به عنوان لامپ خبر استفاده می‌شود و می‌تواند روشن بودن، خاموش بودن و یا معیوب بودن دستگاه را نشان دهد.

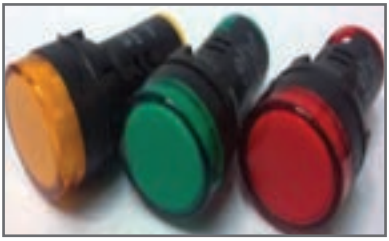

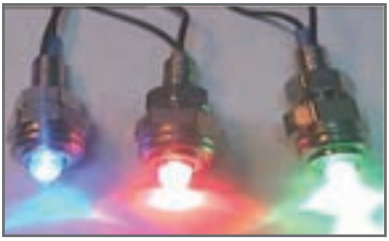

لامپ‌های مورد استفاده در مدار فرمان، یک لامپ کم قدرت (۱/۲ تا ۵ وات) است که با ولتاژهای مختلف از ۲۴ تا ۲۲۰ ولت کار می‌کند. این لامپ‌ها معمولاً در سه رنگ استاندارد قرمز، سبز و نارنجی ساخته می‌شوند. شکل ۸ تعدادی لامپ سیگنال را نشان می‌دهد.

شکل ۸ ـ لامپ سیگنال

- برای آشنایی کامل با کدگذاری خازن‌ها، در اینترنت عبارت capacitor code chart را جست‌وجو کنید. سایت‌های مرتبط با کدگذاری خازن‌ها در دسترس قرار می‌گیرند.
- خازن انواع مختلفی دارد و برای هر رنج مشخص از یک نوع خازن استفاده می‌شود.

= Type polarized	Pic	Cap Range
Ceramic	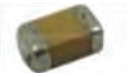	pF ـ µF
Mica (silver mica)	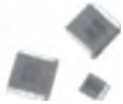	pF ـ nF
Plastic Film (polyethylene polystyrene)	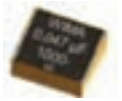	few µFs
Tantalum	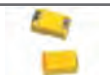	µFs
OSCON	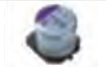	µFs
Aluminum Electrolytic	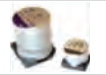	high µFs

شکل ۹ـ جدول کاربرد خازن

CarGeek.Live

CarGeek.Live

خواندن کد خازن الکترولیتی

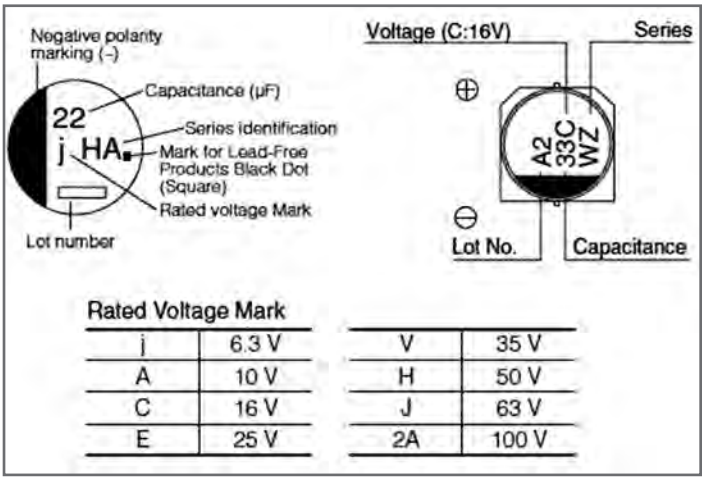

به‌طور کلی روی خازن‌ها قطب منفی یا مثبت، ظرفیت خازن، ولتاژ و اطلاعاتی در زمینه شرکت سازنده آن نوشته می‌شود. در شکل ۱۰ نمونه‌ای از این کدگذاری را مشاهده می‌کنید.

شکل ۱۰ ــ کدگذاری خازن‌های الکترولیتی

آی‌سی رگولاتور

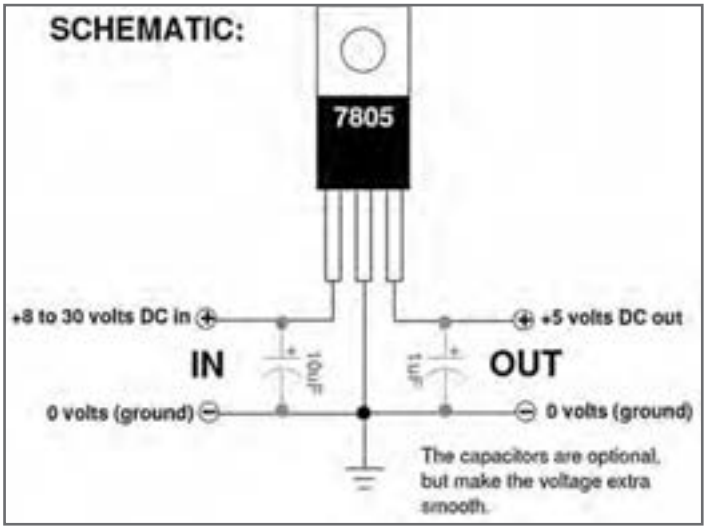

شکل ۱۱ برگه اطلاعات آی‌سی رگولاتور ۷۸۰۵

شکل۱۱ ــ یک نمونه از برگه اطلاعات آی‌سی رگولاتور

CarGeek.Live

CarGeek.Live

تایمر و اپتوکوپلر

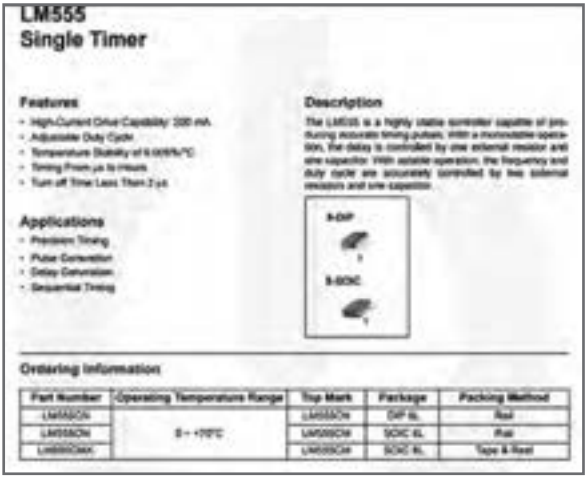

شکل ۱۲ یک نمونه برگه اطلاعات تایمر LM۵۵۵ را نشان می‌دهد.

LM555
Single Timer

Features

Applications

Description

Ordering Information

Part Number	Operating Temperature Range	Top Mark	Package	Packing Method
LM555CN	0 – +70°C	LM555CN	DIP 8L	Rail
LM555CM		LM555CM	SOIC 8L	Rail
LM555CMX		LM555CM	SOIC 8L	Tape & Reel

شکل ۱۲ ــ یک نمونه برگه اطلاعات تایمر LM۵۵۵

تفاوت بین رگولاتورهای ۷۸۰۵ و ۷۸L۰۵

۷۸۰۵ برای جریان‌های بالاتر، و ۷۸L۰۵ برای جریان‌های پایین‌تر استفاده می‌شود. به قسمتی از دیتاشیت این دو نوع رگولاتور در شکل‌های ۱۳ و ۱۴ دقت کنید.

چنانچه بخواهید از یک تقویت‌کننده صوتی استریو استفاده کنید، باید از آی‌سی‌های TDA۲۰۰۵ و TDA۲۰۰۷ استفاده نمایید. با جست‌وجو در سایت Alldatasheet.com دیتاشیت این آی‌سی‌ها را دانلود و سپس از مدارات موجود در آنها برای ساخت استفاده نمایید.

FEATURES

Output Current Up to 100mA

No External Components

Internal Thermal Overload Protection

internal Short-Circuit Limiting

Output Voltage of 5V, 6V, 8V, 9V, 10V, 12V, 15V, 18V, and 24V.

Moisture Sensitively Level 3

شکل ۱۳ــ برگه اطلاعات ۷۸L۰۵

Features

Output Current up to 1A

Output Voltages of 5, 6, 8, 9, 10, 12, 15, 18, 24V

Thermal Overload Protection

Short Circut Protection

Output Transistor Safe Operating Area Protection

شکل ۱۴ــ برگه اطلاعات ۷۸۰۵

CarGeek.Live

CarGeek.Live

انواع بسته‌بندی قطعات SMD

گاهی در زمینه بسته‌بندی آی‌سی‌های SMD به نام و اصطلاحی برخورد می‌کنیم که معنا و مفهوم آن را نمی‌دانیم. در این مرحله ما به شرح بیشتر این اصطلاحات و معرفی برخی از بسته‌بندی (پکیج ـ package)های پرکاربرد قطعات SMD می‌پردازیم.

پکیج‌های SMD انواع مختلفی دارند که هر یک از آنها منحصر به فرد در ابعاد، تعداد پین، نصب و استقرار است.

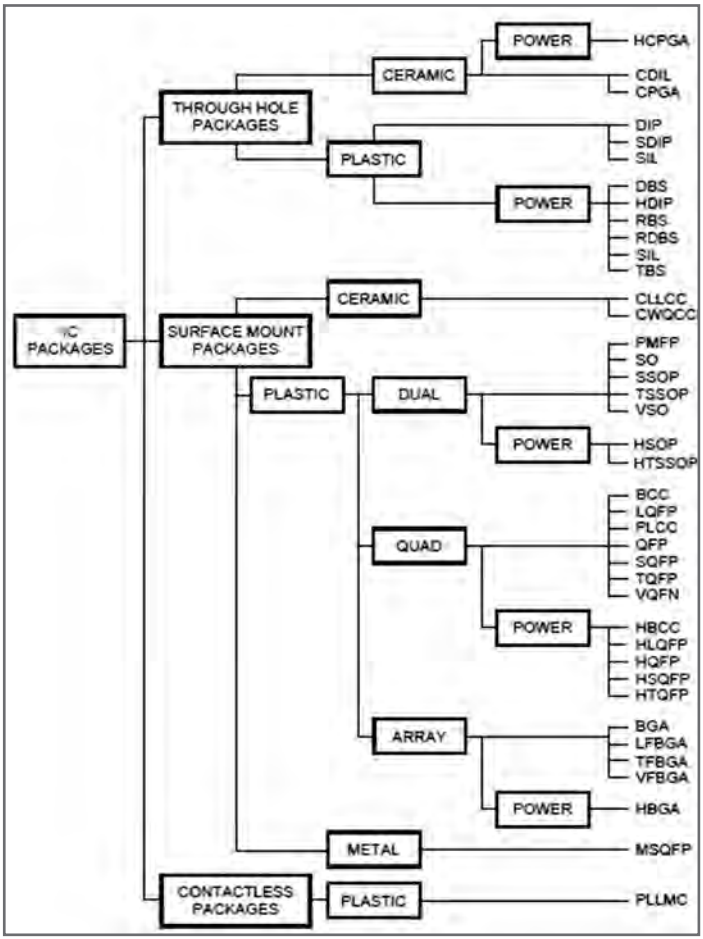

در شکل ۱۵ نمودار مربوط به انواع بسته‌بندی‌های SMD را ملاحظه می‌کنید.

شکل ۱۵ ـ نمودار انواع بسته‌بندی‌های SMD

CarGeek.Live

CarGeek.Live

علائم اختصاری معمولی و تجاری

در شکل ۱۶ علائم اختصاری مربوط به انواع بسته‌بندی قطعات SMD را مشاهده می‌کنید.

BCC: Bump Chip Carrier
BGA: Ball Grid Array; BGA graphic
BQFP: Bumpered Quad Flat Pack
CABGA/SSBGA: Chip Array/Small Scale Ball Grid Array
CBGA: Ceramic Ball Grid Array
CCGA: Ceramic Column Grid Array
CFP: Ceramic Flat Pack
CGA: Column Grid Array
CPGA: Ceramic Pin Grid Array
CQFP: Ceramic Quad Flat Pack
CSBGA: Cavity Down BGA
CSP BGA: Chip Scale Package BGA
TBD: Ceramic Lead_Less Chip Carrier
DFN: Dual Flat Pack, No Lead
DLCC: Dual Lead_Less Chip Carrier (Ceramic) DLCC Graphic
ETQFP: Extra Thin Quad Flat Package
FBGA: Fine-pitch Ball Grid Array
FCBGA: Flipchip BGA
FPGA: Fine Pitch Ball Grid Array
HSBGA: Heat Slug Ball Grid Array
JDIP: J_Leaded Dual In_Line J_Lead DIP Picture
JLCC: J_Leaded Chip Carrier (Ceramic) J_Lead Picture
LBGA: Low Profile Ball Grid Array
LCC: Leaded Chip Carrier LCC Graphic
LCC: Leaded Chip Carrier Un_formed LCC Graphic
LCCC: Leaded Ceramic Chip Carrier;
LFBGA: Low_Profile, Fine_Pitch Ball Grid Array
LGA: Land Grid Array LGA Graphic [Pins located on Mother board, not the device]
LLCC: Leadless Chip Carrier LLCC Graphic
LQFP: Low_profile Quad Flat pack

MCMBGA: Multi Chip Module Ball Grid Array
MCMCABGA: Multi Chip Module_Chip Array Ball Grid Array
MLCC: Micro Leadframe Chip Carrier
MLP: Micro Lead_frame Package
MQFP: Metric Quad Flat Pack
OBGA: Organic Ball Grid Array
PBGA: Plastic Ball Grid Array, BGA graphic
PLCC: Plastic Leaded Chip Carrier
PQFD: Plastic Quad Flat
PQFP: Plastic Quad Flat Pack
PSOP: Plastic Small_Outline Package PSOP graphic
QFN: Quad Flat No_Lead
QFP: Quad Flat pack QFP Graphics
QSOP: Quarter Size Outline Package
SBGA: Super BGA _ above 500 Pin count
SOIC: Small Outline IC
SOJ: Small_Outline Package [J_Lead]
SOLIC: Small Outline Large Integrated Circuit (Gull_Wing Lead Wide Body)
SSOP: Shrink Small_Outline Package
TBGA: Thin Ball Grid Array
TFBGA: Thin profile Fine_pitch Ball Grid Array
TQFP: Thin Quad Flat Pack TQFP Graphic
TSOP: Thin Small_Outline Package
TSSOP: Thin Shrink Small_Outline Package
TVSOP: Thin Very Small_Outline Package
UFBGA: Ultra FineLine BGA
VQFB: Very_thin Quad Flat Pack

شکل ۱۶ ـ علائم اختصاری قطعات معمولی و تجاری
SMD code

CarGeek.Live

CarGeek.Live

علائم اختصاری برای کاربردهای نظامی

در شکل ۱۷ علائم اختصاری مربوط به انواع بسته‌بندی قطعات **SMD** برای کاربردهای نظامی را ملاحظه می‌کنید.

MIL-STD-۱۸۳۹C – Electronic Component Case Outlines
MIL-HDBK-۹۱۰۰ – List of Case Outlines and Dimensions for Discrete Semiconductor Devices
MIL-M-۵۵۱۱۰C – Microcircuits, Packaging of
MIL-STD-۱۲۸۵C – Marking of Electrical and Electronic Parts
JEITA ED-۷۳۰۲C Name and code for integrated circuit packages Japan Electronics and Information Technology Industries Association (JEITA).

شکل ۱۷ــ علائم اختصاری قطعات SMD code برای کاربردهای نظامی

تشریح علائم اختصاری

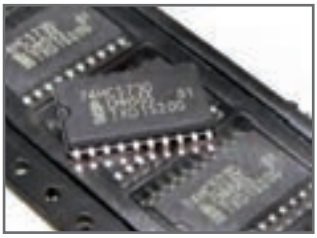

SOIC و SMD همان DIP هستند که نوع اتصالات آنها به‌صورت سطحی روی فیبر مدار چاپی می‌باشد،

این نوع پکیج‌ها به ساده‌ترین روش لحیم‌کاری می‌شوند. در پکیج‌های SMD هر پین معمولاً ۱/۲۷mm از یکدیگر فاصله دارند.

SSOP نوع کوچک‌تری از پکیج‌های SOIC هستند. پکیج‌های مشابه دیگر شامل TSOP و TSSOP است، (شکل ۱۸).

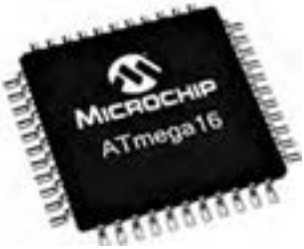

شکل ۱۸ ــ تصویر ظاهری انواع پکیج‌ها SOIC

بسته‌بندی‌های QFP پین‌ها در چهار طرف IC قرار گرفته‌اند. پین‌های هر طرف این نوع پکیج از ۸ تا ۷۰ پایه در هر طرف با فاصلهٔ هر دو پین در هر طرف از ۰/۴mm تا ۱mm است.

تصویر ظاهری بسته‌بندی‌های QFN شبیه به QFP است، (شکل ۱۹).

شکل ۱۹ــ تصویر ظاهری انواع پکیج‌های QFP

اتصالات در بسته‌بندی‌های QFN بسیار ظریف و نازک است. قسمت‌های اتصال این نوع پکیج روی لبه‌های پایینی IC قرار دارد.

پکیج‌های TQFN، VQFN و MLF کوچک‌ترین اندازه استاندارد بسته‌بندی در QFN هستند.

بسته‌بندی‌های DFN، DFNT پکیج‌هایی هستند که پین‌ها در دو طرف آن قرار می‌گیرد. بسیاری

CarGeek.Live

CarGeek.Live

از میکروپروسنسورها، سنسورها و سایر آی‌سی‌های مدرن و پیشرفته در پکیج‌های QFN و QFP تولید شده است، (شکل ۲۰).

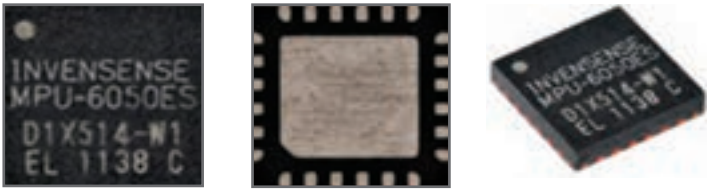

شکل ۲۰ــ تصویر ظاهری انواع پکیج‌های TDFN، DFN

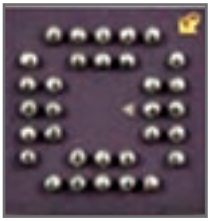

در نهایت برای ICهای پیشرفته پکیج‌های BGA وجود دارد که در آنها پین‌ها در دو ردیف در ابعاد بسیار ریز در زیر IC قرار گرفته است، (شکل ۲۱).

شکل ۲۱ ــ تصویر ظاهری انواع پکیج‌های BGA

■ مشخصات کابل کواکسیال

مشخصه‌های کابل‌های کواکسیال با توجه به ابعاد آن، فرق می‌کند. کارخانه سازنده کابل‌ها را در چهار دسته به RLCF، RAY، AHF و ALF تقسیم‌بندی کرده است. در جدول۲ برخی از مشخصات ساختاری و الکتریکی مربوط به کابل کواکسیال LF۴.۴/۱۱.ICU۲y را مشاهده می‌کنید. امپدانس این کابل ۵۰ اهم، قطر سیم مغزی آن ۴/۴ میلی‌متر و قطر عایق داخلی آن ۱۱/۱mm و قطر شیلد آن ۴/۱۱ میلی‌متر و قطر عایق خارجی آن ۱۵میلی‌متر است.

جدول ۲ــ افت توان در انواع قطعات آنتن مرکزی

Construction	ساختاری		شمارهٔ کابل
			ALF 4.4/11.1 Cu 2Y* 50Ω
Inner conductor: Outer diameter	هادی داخلی: قطر خارجی	(mm)	Copper wire 4.4
Insulation: Polyethylene foam	عایق: فوم پلی‌اتیلن	(mm)	11.1
Outer conductor: Copper foil	هادی خارجی: لایه مسی	(mm)	11.4
Jacket: Polyethylene, black	پوشش خارجی: پلی‌اتیلن مشکی	(mm)	15.0
Electrical properties	**خواص الکتریکی**		
Characteristic impedance	[illegible]	(Ω)	50 - 2
Realative propagation velocity	[illegible]	(%)	88
Capacity	[illegible]	(pF / m)	76
DC - resistance inner conductor	[illegible]	(Ω / Km)	1.2
DC - resistance outer conductor	[illegible]	(Ω / Km)	3.4
*این کابل‌ها با پوشش خارجی حفاظت شده در مقابل تنفه نیز ساخته می‌شوند.			

CarGeek.Live

CarGeek.Live

مشخصات تقویت‌کننده (Amplifier)

برخی مشخصات تقویت‌کننده مولتی باند در جدول ۳ آمده است.

جدول ۳

Multi band for UHF - VHF - VLF - FM	
UHF / VHF / VLF / FM	آمپلی‌فایر مولتی باند مرکزی
(F Connector)	با اتصال نوع F
CATV / MATV	سیستم‌های آنتن مرکزی ویدئو مرکزی

Specifications		مشخصات فنی
Type - No	AT 201 L	مدل
Inputs / Outputs	1 / 1	ورودی / خروجی
Frequency Range (MHz)	FM VLF VHF UHF 87- 47- 147- 470- 108 68 230 860	محدودهٔ فرکانس (مگاهرتز)
Gain(dB)	18 18 18 21	بهره (دسی‌بل)
Output level (dBmV/dBm/dBv)	103	سطح سیگنال خروجی
Main Operation(V-Ac)	220	راه‌انداز اصلی (ولت)
Power Consumption(w)	1.5	توان مصرفی (وات)

Specifications		مشخصات فنی
Type - No	AT 204 M	مدل
Inputs	1 2 3 4	ورودی
Frequency Range (MHz)	FM VLF VHF UHF 87- 47- 147- 470- 108 68 230 860	محدودهٔ فرکانس (مگاهرتز)
Gain(dB)	18 18 18 20	بهره (دسی‌بل)
Output level (dBmV/dBm/dBv)	106/103	سطح سیگنال خروجی
Noise Figure(dB)	<7	عدد نویز (دسی‌بل)
Main Operation(V-Ac)	220	راه‌انداز اصلی (ولت)
Power Consumption(w)	1.5	توان (وات)

مشخصات تقسیم‌کننده (Divider)

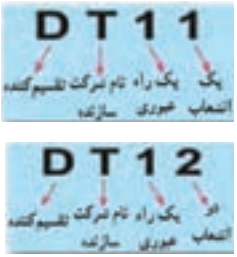

در تقسیم‌کننده‌ها، افت در مسیر عبوری و انشعابی متفاوت است. در جدول ۴ برخی مشخصات چند نمونه تقسیم‌کننده آمده است.

جدول ۴

Specifications		مشخصات فنی
Type - No.	DT 11 1way	مدل
Frequency Range	4 - 450 450 - 860	محدودهٔ فرکانس
Side Loss (dB)	9	افت انشعاب
Thru Loss (dB)	1.8 3.0	افت عبوری

Specifications		مشخصات فنی
Type - No.	DT 12 2way	مدل
Frequency Range	4 - 450 450 - 860	محدودهٔ فرکانس
Side Loss (dB)	8 - 10	افت انشعاب
Thru Loss (dB)	3.8 4.4	افت عبوری

Specifications		مشخصات فنی
Type - No.	DT 14 4way	مدل
Frequency Range	4 - 450 450 - 860	محدودهٔ فرکانس
Side Loss (dB)	10 - 12	افت انشعاب
Screening (dB)	> 75 > 85	محدودهٔ نمایش تصویر
Thru Loss (dB)	2.5 2.6	افت عبوری

CarGeek.Live

CarGeek.Live

مشخصات پریز (Socket)

هر پریز برای محدوده فرکانسی معینی به‌کار می‌رود و دارای مشخصات ویژه‌ای است.در جدول ۵ برخی مشخصات پریزها آورده شده است.

جدول ۵

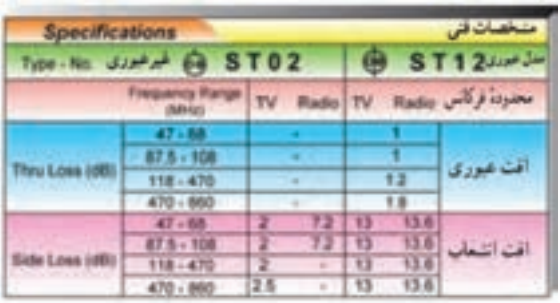

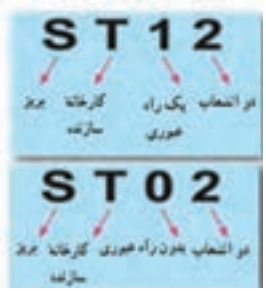

Specifications								مشخصات فنی
Type - No.		ST02			ST12			
	Frequency Range (MHz)	TV	Radio	TV	Radio			محدودهٔ فرکانس
Thru Loss (dB)	47 - 68	-		1				افت عبوری
	87.5 - 108	-		1				
	118 - 470	-		1.2				
	470 - 860	-		1.8				
Side Loss (dB)	47 - 68	2	7.2	13	13.6			افت انشعاب
	87.5 - 108	2	7.2	13	13.6			
	118 - 470	2	-	13	13.6			
	470 - 860	2.5	-	13	13.6			

انتخاب محل نصب بلندگو با توجه به کاربرد آن

بلندگو می‌تواند برای موسیقی، موسیقی زمینه و پیام‌رسانی مورد استفاده قرار گیرد. پاسخ فرکانسی بلندگو برای هر کاربُرد مطابق جدول ۶ است. این جدول مربوط به یک کمپانی تولیدکننده دستگاه‌های صوتی معتبر است. بدیهی است تولیدات سایر مؤسسات، مشخصات فنی متفاوتی دارد.

جدول ۶

ردیف	نوع کاربرد	محدوده فرکانسی	واحد
۱	پیام رسانی	۲۵۰ تا ۴۰۰۰	هرتز
۲	پخش موسیقی زمینه	۱۰۰ تا ۸۰۰۰	هرتز
۳	پخش موسیقی	۴۰ تا ۱۵۰۰۰	هرتز

CarGeek.Live

CarGeek.Live

ابعاد و تعداد سوراخ‌های برد بُرد

ابعاد برد بُرد را با توجه به تعداد سوراخ‌های طولی و عرضی مشخص می‌کنند. برای مثال یک برد بُرد ۶۵ × ۱۴ دارای ۶۵ سوراخ در طول و ۱۴ سوراخ در عرض است. این برد بُرد جمعاً ۹۱۰ سوراخ دارد. در شکل ۲۲ یک قطعه بِرد بُرد را ملاحظه می‌کنید. این برد بُرد جمعاً ۴۲۰ سوراخ دارد.
معمولاً سوراخ‌های طولی برد بُرد را با شماره و سوراخ‌های عرضی آن را با حروف F، G، H، I و J، B، C، D و E مشخص می‌کنند. همچنین در هر یک از قسمت‌های بالا و پایین و در طول بردبُرد دو ردیف سوراخ وجود دارد که با علامت مثبت و منفی مشخص شده است. در شکل ۲۳ ابعاد واقعی یک برد بُرد که در دست گرفته شده است را مشاهده می‌کنید.

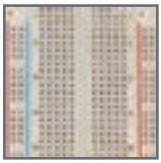

شکل ۲۲ـ بِرد بُرد و سوراخ‌های آن

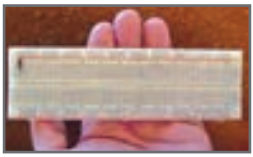

شکل ۲۳ـ اندازه واقعی بِرد بُرد

کار با مولتی متر

حوزه کار ولتاژ DC و AC

- حداکثر مقدار اندازه‌گیری 6V
- مقاومت دستگاه ۱ مگا اهم
- حفاظت در حوزهٔ کار ۴ میلی‌ولت، ۲۲ ولت AC و DC و در سایر حوزه‌های ۶ ولت AC و DC
- ولتاژ قابل اندازه‌گیری تا ۶ ولت

ولتاژ DC	حوزهٔ کار خودکار
حوزهٔ کار	دقت
4mV	۰/۵) درصد مقدار خوانده شده به علاوه یک رقم) ±
4V 4V 6V	۰/۸) درصد مقدار خوانده شده به‌علاوه یک رقم) ±

DC VOLTAGE : ---- Auto ranging

Range	Resolution	Accuracy
4V	1mV	±(8.0%rdg+1digits)
40V	10mV	
400V	100mV	
600V	1V	

حوزه کار ولتاژ AC

ولتاژ AC	حوزهٔ کار خودکار
حوزهٔ کار	دقت
4V 4V 4V 6V	۰/۱) درصد مقدار خوانده شده +۲ رقم) ±

AC VOLTAGE : ---- Auto ranging

Range	Resolution	Accuracy
4V	1mV	±(1.0%rdg+2digits)
40V	10mV	
400V	100mV	
600V	1V	

امپدانس ورودی: عبارت از اثرگذاری دستگاه روی مدار است.

محدوده کار

Measurement up to 600 v
Input impedance: 10M chm
Protection: 400mV range---- 220Vac/dc, others---600Vac/dc.
Frequency range: 40~500Hz
Response: average calibrated in rms of sin wave

CarGeek.Live

CarGeek.Live

شکل ظاهری دستگاه

با مراجعه به سایت‌های اینترنتی می‌توانید نمونه‌هایی از دستگاه مولتی‌متر دیجیتالی با تعداد ارقام ۵ یا ۶ رقم را بیابید. این مولتی‌مترها کاربردهای متنوعی دارند شکل ۲۴.

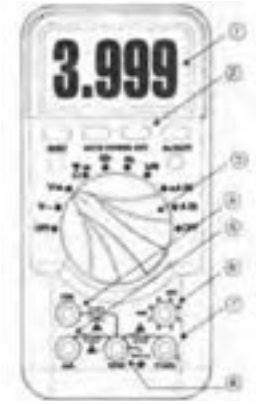

شکل ۲۴ـ شکل ظاهری دستگاه

مشخصات صفحه (پنل) دستگاه

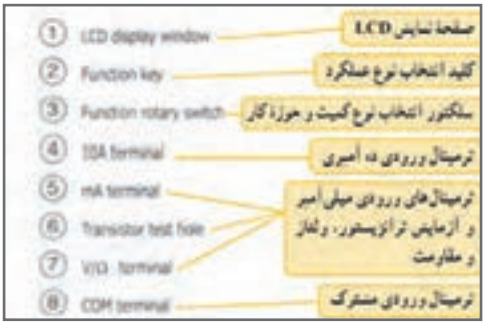

PANEL DESCRIPTION

دکمه‌های فشاری دستگاه: شکل ۲۵

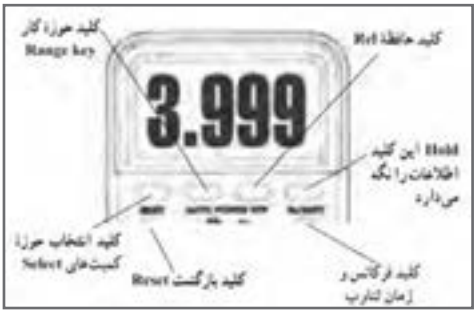

شکل ۲۵ـ دگمه‌های فشاری دستگاه

CarGeek.Live

CarGeek.Live

حالت‌های مختلف سلکتور دستگاه مولتی متر دیجیتال

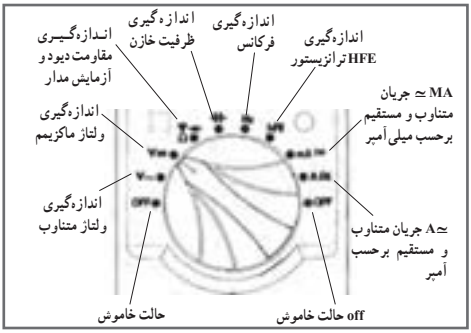

نکتهٔ مهم: تعداد دگمه‌ها، سلکتورها، ارقام نمایشگر و محدودهٔ کار انواع مولتی‌مترها با یکدیگر متفاوت است. بنابراین برای آشنایی با عملکرد دستگاه لازم است دستور کار یا راهنمای کار دستگاه را به‌طور دقیق مطالعه نمایید، شکل ۲۶.

شکل ۲۶ــ سلکتور مولتی متر دیجیتال

ورودی‌های مولتی‌متر دیجیتالی:
شکل ۲۷

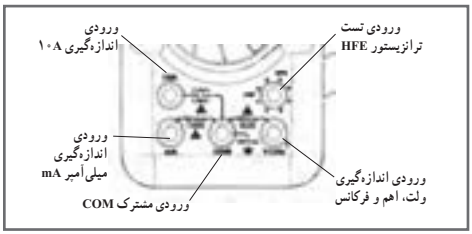

شکل ۲۷ــ ورودی‌های مولتی متر دیجیتالی

نمونه دیگری از دستگاه بوبین‌پیچ خودکار صنعتی

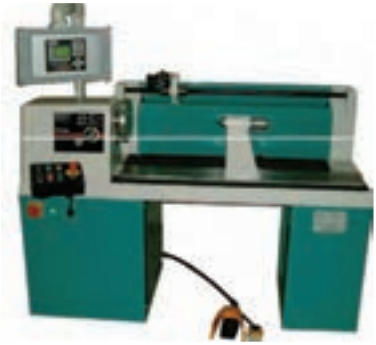

متن انگلیسی مربوط به دستگاه بوبین‌پیچ شکل ۲۸، ۲۹ و ۳۰ را به فارسی ترجمه کنید.

شکل ۲۸ــ نمونه‌ای از دستگاه بوبین‌پیچ

CarGeek.Live

CarGeek.Live

Machine Specification

Wire	0.01 - 12 mm
diameter	0.01 -
Pitch	20 mm
Coil diameter	500 mm
Winding	850 mm
Length	
Distance between centre	900 mm

Motor	2.2 Kw (1 phase 220V)	3.0Kw (3 phase 380V AC) up
Option	AC) up to 3000 rpm	to 3000 rpm
Speed	max 186 Nm	max 250 Nm
Torque		

Machine Construction

The machine is supplied with the following components fitted as standard;
1 -Winding spindle and faceplate
1 -Traversing wire guide system
1 -HD Wire guide arm and 2x standard pulleys
1 -Tailstock support
1 -Guard with safety interlock
1 -Foot pedal with speed control & brake release button
1 -PC CONTROL or PLC CONTROLER as described below

Color of the machine following specification of the customer in option Pc control
The PC controller is a powerful system and can be used for most coil winding applications, the various manual overrides allows full control over the winding operation.
Main features

- Quick and easy programming
- Programmed pitch can be adjusted during winding
- Jog facility (moving the traverse guide arm when the machine is in stopped)
- Winding limits (Left and Right) but can be adjusted during winding
- Flash ROM Memory (no battery backup required)

The PLC control system has been developed to provide a simple and easy operating system. The system has a good visual display used for entering data during programming and for a “Turns” display during running. The programmed data is entered via a keypad on the front of the controller.
Applications
The PLC controller is very simple to use and provides a system which can be quickly and easily adjusted during winding. The system is ideal for applications where the operator requires control during winding.
PLC Programmable settings

CarGeek.Live

CarGeek.Live

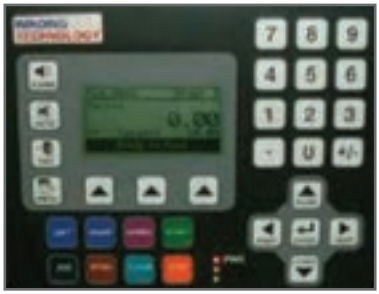

شکل۲۹ـ نمونه‌ای از صفحه کنترل دستگاه بوبین‌پیچ

A program is made up of a number of steps and for each step it is possible to enter the following data. A program can be built up by linking steps together

- Traverse position - left limit
- Width (winding width)
- Pitch
- Speed 0% – 100%
- Accel 0% – 100%
- Decel 0% – 100 %
- Number of Turns – here it is possible to enter a number of different stops (up to 30 stops)
- required

The PLC control system has been developed to provide a simple and easy operating system. The system has a good visual display used for entering data during programming and for a “Turns” display during running. The programmed data is entered via a keypad on the front of the controller.

Applications

The PLC controller is very simple to use and provides a system which can be quickly and easily adjusted during winding. The system is ideal for applications where the operator requires control during winding.

PLC Programmable settings

A program is made up of a number of steps and for each step it is possible to enter the following data. A program can be built up by linking steps together

- Traverse position - left limit
- Width (winding width)
- Pitch
- Speed 0% – 100%
- Accel 0% – 100%
- Decel 0% – 100 %

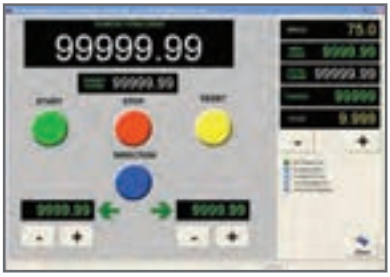

شکل ۳۰ ـ نمونه دیگری از دستگاه بوبین‌پیچ

CarGeek.Live

CarGeek.Live

- Number of Turns – here it is possible to enter a number of different stops (up to 30 stops)
- Start position of traverse. This relates to the start position for each of the stops that you program.

o Left limit
o Last position stopped
o Right limit

Our PC control system is one of the most user-friendly systems on the market today. The system uses a 15” colour touch screen display, programs are complied on easy to understand screens, turns counts, controls and critical information are displayed clearly during winding.

It is a fully programmable system with many manual override options which makes the system a very powerful and flexible winding control.

- screen
- Easily linked to a PC network for remote programming or data backup
- Assistance is available direct from WT via a preinstalled modem connection

Applications

The PC controller is a powerful system and can be used for most coil winding applications, the various manual overrides allows full control over the winding operation.

PC Programmable settings	Manual controls & overrides
Start position	· Unwind (reverses the motor and traverse direction)
Pitch (max 99.99mm)	· Pitch adjustment + / -
Number of turns (20 stops)	· Traverse - change direction switch
Ramp up / down speed	· Foot pedal speed control
Winding direction CW / CCW	· Traverse - Jog facility
Traverse limits	· Traverse – limit adjustment

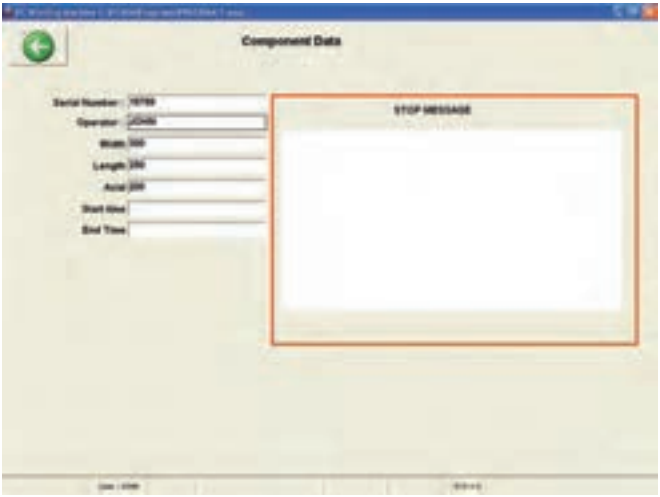

شکل ۳۱ـ نمونه‌ای از منوی دستگاه بوبین‌پیچ

CarGeek.Live

CarGeek.Live

We can offer a data logging system with the PCWM control system. The system can be set up to log critical details of the winding process.

Operator details (Name, time logged on / off)

- Component serial number. Entered manually or by using a bar code reader.
- Time taken to wind a coil.
- Tension logging every 1 second during winding. Note: requires an output from your existing tensioner. Additional hardware is also required to take a 0 - 10v signal from the tension unit and convert it onto the PC
- Coil dimensions: length, width and axial. Entered manually.

Each log file will be approx 200Kb in size (0.5 MB if tension logging is provided). The file format is CSV, this can be easily exported to another program such as Microsoft XL.

Optional Trapezoidal winding software

We can offer an optional software add on for the programming of trapezoidal windings.

The width of the coil can be programmed to increase or decrease at after “x” number of layers. This will allow you to program the following

- A standard pyramid shape
- An inverted pyramid shape

An angular shape. One side of the coil

- remains straight while the other side reduces or increases in width

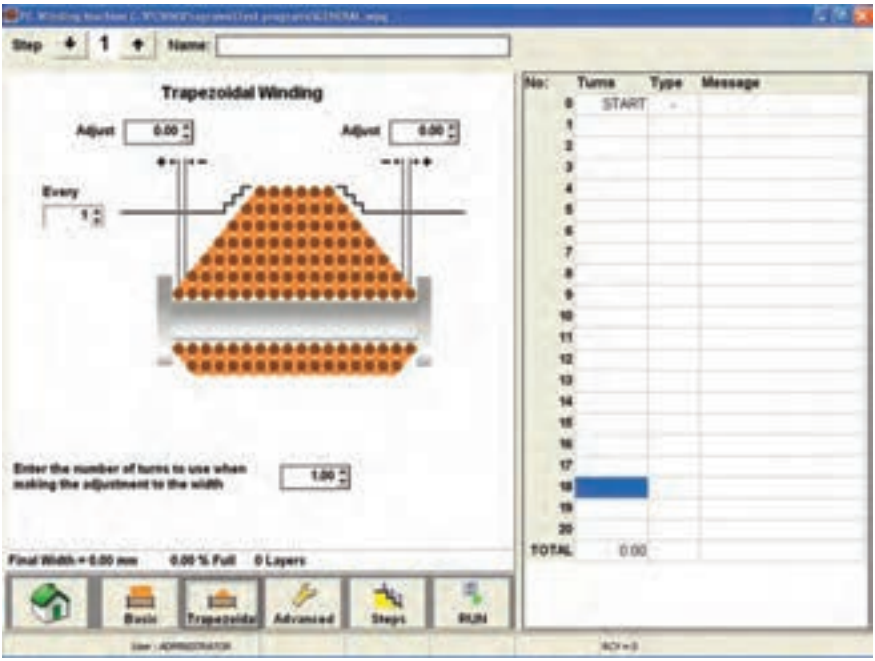

شکل ۳۲ـ نمونه دیگری از منوی دستگاه بوبین‌پیچ

CarGeek.Live

CarGeek.Live

دستگاه LCR متر

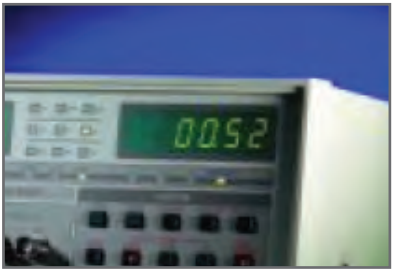

کاتالوگ دستگاه LCR متر را ترجمه کنید و اصول کار دستگاه را تشریح نمائید. راهنما و نمای ظاهری دستگاه را در شکل ۳۳ مشاهده می‌کنید.

شکل ۳۳ـ دستگاه LCR متر

LCR meters mod. 100 and 101 are the instruments capable of measuring the primary parameters of inductance (L), capacitance (C), Resistance (R), and the secondary parameters of dissipation factor (D) and quality factor (Q). The 101 has built in normal value setup function (Δ%), and is designed with maximum flexibility as well as operation convenience in mind. The simple front panel of model 100/101 LCR Meter requires less effort to operate. Its digital display and user friendly control allow test parameters and limits to be set easily.

The 100/101 LCR Meter is an economical, user friendly, general-purpose meter for production test of inductors, capacitors and other LCR components. The 100/101 performs the primary measurements of L, C, and R and the secondary measurements of D and Q, L, C, and R, which are done at the frequency of 120Hz or 1kHz with a basic accuracy of ±0.2%.

KEY FEATURES

- Basic Measurement Accuracy 0.2%
- Bias Voltage can be applied from 0V to 35VDC on the rear panel
- Large LED Display
- Easy to operate
- Guarded Four-Terminal Kelvin Connections to maintain Measurement Integrity
- Cost effective solution for LCR Testing
- Normal value setting for % display (101 only)
- Measurement auto-ranging or hold-range
- Series/Parallel circuit mode selectable

The accuracy of the secondary parameters for D or Q <1 is ±0.001 for Q (with R), ±0.01 for Q (with L), and ±0.0005 for D (with C). Refer to the specifications for the accuracy of D and Q when D or Q is >1. Bias Voltage can be applied to capacitors by connecting an external voltage source on the rear panel. Bias levels from 0V to 35VDC are attainable. Two testing signal levels (0.25V/1V), two testing frequencies (120Hz/1kHz), selectable series/parallel circuit modes and three measurement speeds enable you to create your own test conditions.

An internal zeroing function is provided and selectable from the front panel. Auto/Manual ranging is selectable for the five measurement ranges.
Connection to the device under test (DUT) is through 4 BNC terminals on the 100/101 front panel units. Various test fixtures are provided for different device under test to improve the measurement throughput and reliability.

CarGeek.Live

CarGeek.Live

SPECIFICATIONS		
Model	**100**	**101**
Measurement Parameter		
Primary Display	L,C,R	L,C,R, Δ%
Secondary Display	Q, D	
Test Signal Information		
Test Level	0.25V	0.25V / 1.0V
Test Frequency	120Hz, 1kHz, (100Hz optional)	
Frequency Accuracy	0.25%	
Output Impedance	Varies as range from 100,1kΩ,100kΩ	Varies as range from 100,1kΩ,100kΩ for 0.25V test level 100,100Ω,1kΩ,10kΩ,100kΩ for 1.0V test level
Display Range		
Primary Parameters	R : 0.0001Ω~99.999MΩ L : 0.1μH ~9999.9H C : 0.1pF ~9999F	
Secondary Parameters	Q : 0.0001 ~ 999.9 D : 0.0001 ~ 9.999	
Basic Accuracy	0.2%	
Measurement Speed (at 1 kHz)	2 Measurements/Second	
Display		
L, C, R	5-digits	
Q, D	Q, D 4 digits	
Equivalent Circuit	Series/Parallel	
External DC Bias Voltage	DC: 0 ~ 35V, Applied Current <200mA, Ripple <1mV peak to peak	
Correction Function	Zero	
General		
Operation Environment	Operating : 0°C ~ 50°C Storage : -45°C ~ 75°C Humidity : <85%RH Warm-Up Time : 15 minutes	
Power Consumption	45VA maximum	
Power Requirements	90Vac~125Vac or 190Vac~250Vac, 49Hz~62Hz	
Weight	Approx. 3.5 kg	
Dimension (W X H X D)	270 x 105 x 350 mm	
All specifications are subject to change without notice.		

عملکرد دکمه‌ها و سلکتورهای یک نمونه سیگنال ژنراتور

هدف از بیان شرح دکمه‌ها و سلکتورها صرفاً آشنا نمودن هنرجویان با مشخصات یک نمونه دستگاه سیگنال ژنراتور است. ضرورت دارد هنرجویان همواره با استفاده از راهنمای کاربرد دستگاه موجود در آزمایشگاه، چگونگی کاربرد آن را بیاموزند.

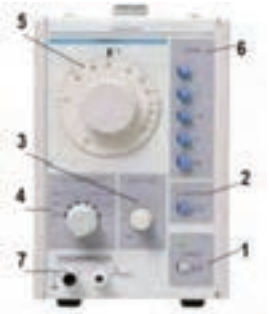

شکل ۳۴

دکمه‌ها، کلیدها و سلکتورهای یک نمونه دستگاه سیگنال ژنراتور مانند شکل ۳۴ شماره‌گذاری و عملکرد آنها شرح داده شده است. دکمه‌ها، کلیدها و سلکتورهای سایر دستگاه‌ها نیز شبیه همین دستگاه است. مطالب را به دقت مطالعه کنید تا بتوانید به‌راحتی با دستگاه کار کنید.

کلید خاموش ـ روشن OFF/ ON : توسط این کلید دستگاه را خاموش یا روشن می‌کنید.

CarGeek.Live

CarGeek.Live

شکل موج Waveform: توسط این کلید می‌توانید شکل موج مربعی یا سینوسی را انتخاب کنید.

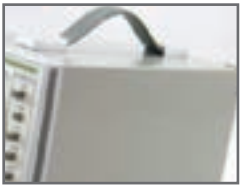

قسمتی از راهنمای کاربرد یک نمونه دستگاه سیگنال ژنراتور AF را به زبان اصلی ملاحظه می‌کنید (شکل۳۵). با مراجعه به فضای مجازی و درج نام، مدل و شماره مشخصات دستگاه موجود در آزمایشگاه یا دستگاه دیگر، فایل PDF آن را بارگیری کنید و سپس اقدام به ترجمه آن نمایید.

Wide Frequency Range
Low-Distortion, Flat Voltage Output
10 dB-Per-Step Attenuator
Synchronizing to External Signals
Rectangular Wave Output With Good Rise Time Characteristic

شکل ۳۵

دامنه Amplitude : این ولوم دامنه سیگنال خروجی را بین حداقل و حداکثر تنظیم می‌کند و با سلکتور دوار شماره ۴ در ارتباط است.

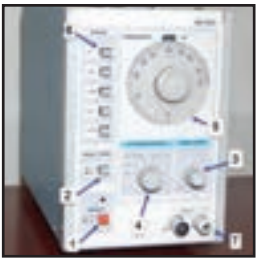

کاهش دهنده یا Attenuator : در شکل ۳۶ این کلید را مشاهده می‌کنید. این سلکتور دارای درجه‌بندی برحسب دسی‌بل (db) است. چنانچه کلید شماره ۴ روی صفر دسی‌بل (۰ db) باشد هیچ تضعیفی در دامنه تولید شده توسط سیگنال ژنراتور صورت نمی‌گیرد و سیگنال عیناً در خروجی ظاهر می‌شود. در صورتی که این سلکتور روی عدد ۱۰- قرار گیرد دامنه خروجی $\frac{۱}{۳}$ و اگر روی عدد ۲۰- قرار گیرد دامنه خروجی به اندازه $\frac{۱}{۱۰}$ ضعیف می‌شود. سایر حالات به شرح زیر است:

تضعیف با ضریب $\frac{۱}{۳۰}$ ~ ۳۰- db
تضعیف با ضریب $\frac{۱}{۱۰۰}$ ~ ۴۰- db
تضعیف با ضریب $\frac{۱}{۳۰۰}$ ~ ۵۰- db

علامت منفی نشان می‌دهد که سیگنال خروجی کاهش می‌یابد.

شکل ۳۶

صفحه مدرج انتخاب فرکانس: این دکمه به صورت ولوم کار می‌کند و روی آن یک صفحه مدرج قرار دارد. توسط این صفحه مدرج مقدار فرکانس بین ۱ تا ۱۰ انتخاب می‌شود. در شکل ۳۷ این صفحه مدرج را مشاهده می‌کنید.
با فانکشن ژنراتور موجود در نرم‌افزار مولتی‌سیم کارکنید و در صورت امکان این فعالیت را با هم‌گروهی یا یکی دیگر از هنرجویان اجرا کنید و در مورد کار هریک از کلیدها باهم گفتگو کنید.

CarGeek.Live

CarGeek.Live

این ضرایب برای دستگاه‌های مختلف متفاوت است ولی اغلب تضعیف $\frac{۱}{۳۰}$ و $\frac{۱}{۱۰}$ و $\frac{۱}{۱۰۰}$ متداول است و مورد استفاده قرار می‌گیرد.

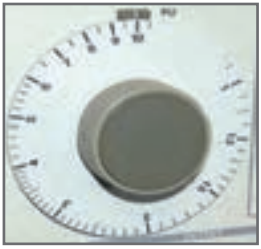

شکل ۳۷ ـ صفحه مدرج انتخاب فرکانس

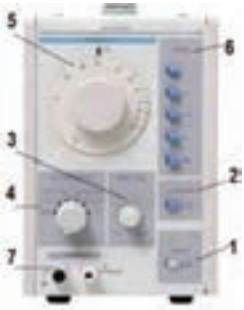

شکل ۳۸ ـ کلیدهای حوزه کار یا رنج فرکانس

کلیدهای انتخاب ضریب فرکانس (RANGE): مجموعه کلیدهای شماره ۶، ضریب فرکانس اعداد صفحه مدرج شماره ۵ را تعیین می‌کنند. این کلیدها را در شکل ۳۸ مشاهده می‌کنید. با ضرب عدد انتخاب‌شده توسط کلید شماره ۵ در عدد ضریب انتخاب شده روی کلید شماره ۶، مقدار فرکانس موج انتخابی به‌دست می‌آید.به عنوان مثال اگرکلید حوزه‌کار روی ۱۰۰۰ × و عدد صفحه مدرج ۳ انتخاب شده باشد، فرکانس خروجی دستگاه برابر:

HZ ۳۰۰۰ = ۳ × ۱۰۰۰یعنی ۳KHz خواهد بود.

تمرین پیشنهادی

اگر عدد روی صفحه مدرج ۶۵ انتخاب شود و کلید انتخاب ضریب فرکانس روی K ۱× باشد، فرکانس موج دستگاه روی چه عددی تنظیم شده است؟

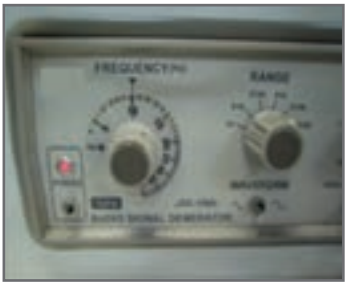

کلید حوزه کار (رنج) نمونه دیگر سیگنال ژنراتور را در شکل ۳۹ مشاهده می‌کنید. این ضرایب برای هر دستگاه متفاوت است.

شکل ۳۹ ـ کلیدهای حوزه کار یا رنج فرکانس

ترمینال خروجی (OUT PUT): از این پایانه می‌توان سیگنال خروجی را دریافت کرد. برای این مدل دستگاه حداکثر ولتاژ خروجی در حالتی‌که بار به آن اتصال ندارد حدود ۲۴ ولت پیک و مقاومت داخلی (امپدانس) آن ۶۰۰ اهم است. این مشخصات در راهنمای کاربرد دستگاه قید می‌شود.

CarGeek.Live

CarGeek.Live

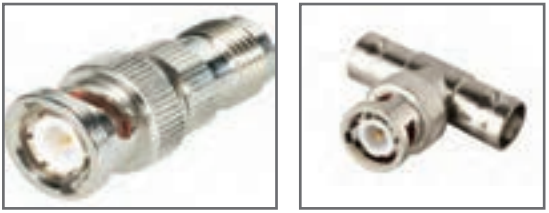

اتصال BNC : برای اتصال دستگاه‌ها به یکدیگر نیاز به انواع سیم‌ها و اتصالات BNC دارید. در شکل ۴۰ دو نوع اتصال BNC را ملاحظه می‌کنید. غالباً قسمت مادگی BNC روی دستگاه نصب می‌شود و قسمت نری آن به سیم رابط اتصال دارد.

شکل ۴۰

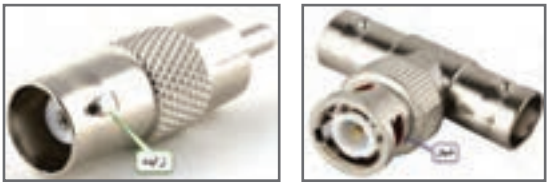

در کنار بدنه فیش BNC یک شیار کوچک وجود دارد که هنگام اتصال نری به مادگی باید این شیار در داخل زایده موجود در مادگی قرار گیرد. شکل ۴۱ شیار و زایده را در BNC نشان می‌دهد.

شکل ۴۱

آشنایی با یک نمونه سیگنال ژنراتور با شمارنده دیجیتالی

در شکل ۴۲ و ۴۳ صفحه (PANEL) جلو و پشت یک نمونه سیگنال ژنراتور با شمارنده دیجیتالی را مشاهده می‌کنید.

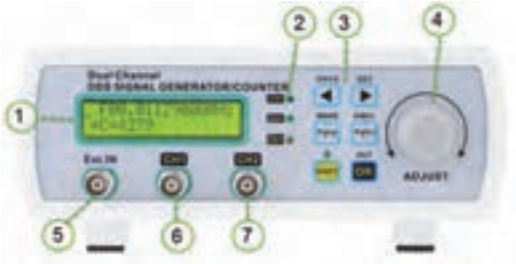

شکل ۴۲

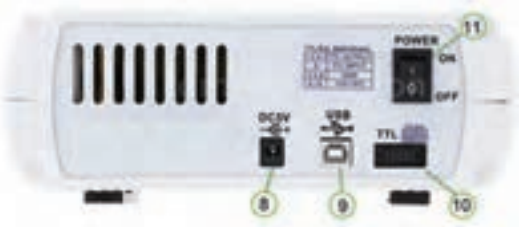

شکل ۴۳

CarGeek.Live

CarGeek.Live

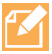

ترجمه کنید

جدول ۷ را که مربوط به عملکرد بخش‌های مختلف یک دستگاه سیگنال ژنراتور با فرکانس‌متر دیجیتالی و به زبان اصلی است به فارسی ترجمه کنید.

جدول۷

Explanation	Grade	Explanation	Grade
CH Output Interface	7	LCD	1
DC 5V Power Input	8	Status Indicator	2
USB Communication	9	Operation Buttons	3
TTL- Input/Output	10	Knob	4
Power Switch	11	Ex-In Input Interface	5
		CH1 Output Interface	6

در شکل‌های ۴۴ و ۴۵ قاب (پانل) جلو و پشت نمونه‌ای از سیگنال ژنراتور دیجیتالی را مشاهده می‌کنید. اطلاعات مربوط به عملکرد دکمه‌ها و ولوم‌ها به زبان اصلی آورده‌شده است. برای کسب اطلاعات بیشتر آن را در ساعات غیردرسی به زبان فارسی ترجمه‌کنید.

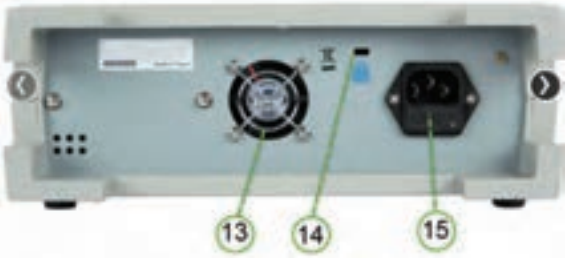

شکل ۴۴ ـ پانل پشت دستگاه

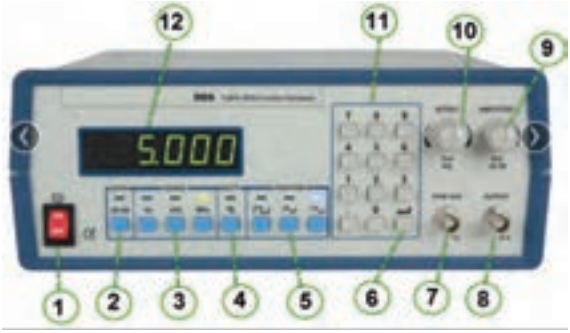

شکل ۴۵

CarGeek.Live

CarGeek.Live

1 POWER SWITCH

Turn power on and off.

2 ATTENUATE KEY

Attenuates the output signal by 20 dB.

3 FREQUENCY RANGE SELECTION BUTTON

Selects output frequency range (Hz, KHz, or MHz).

4 DUTY CYCLE KEY

Used to specify duty cycle of a square waveform.

5 FUNCTION SELECTOR BUTTON

Selects sine, square, or triangle waveform.

6 ENTER KEY

Used to confirm frequency or duty cycle entry.

7 SYNC OUTPUT

TTL level square signal output synchronous with frequency of MAIN OUTPUT. This output is independent of output level and DC offset controls.

8 MAIN OUTPUT

Waveform selected by FUNCTION SELECTOR BUTTONS at a specified frequency as well as the superimposed DC OFFSET voltage is available at this output.

9 AMPLITUDE KNOB

Controls the amplitude of the signal at the MAIN OUTPUT. pull knob to attenuate the signal by 20 dB. This can be combined whit ATTENUATE KEY for total of 40 dB attenuation.

10 DC OFFSET

Applies a DC offset to the main signal. pull knob to turn on. Clockwise rotation from center changes the DC offset in a positive direction, while counterclockwise rotation from center changes the DC offset in a negative direction

11 NUMBER PAD

Use these keys to set the frequency value or duty cycle %.

12 LED DISPLAY

Displays the set frequency.

13 DC FAN

40 mm fan for cooling purposes.

14 KENSINGTON SECURITY SLOT

For use with kensington locks to secure your product and prevent theft.

15 INPUT AC POWER SELECTOR AND FUSE

Power input socket and fuse comparment. Refer to arrow mark on fuse plug and mark on panel for selected input line voltage.

CarGeek.Live

CarGeek.Live

شرح عملکرد کلیدها و ولوم‌های یک نمونه فرکانس‌متر دیجیتالی

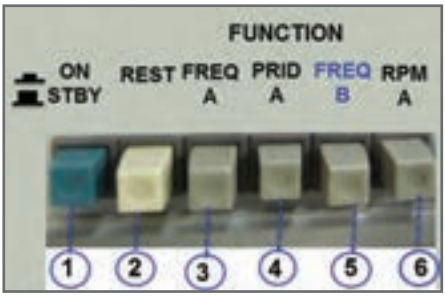

شکل ۴۶ـ برخی دکمه‌های فرکانس‌متر دیجیتالی

برای کارکردن با فرکانس‌متر دیجیتالی باید راهنمای کاربرد آن را مورد مطالعه قرار دهید. کار تعدادی از دکمه‌های یک نمونه از فرکانس‌متر که از زبان اصلی به فارسی برگردانده شده است به شرح زیر است (شکل ۴۶).

۱ دکمه روشن ـ خاموش (ON - OFF)
۲ Reset : با فشاردادن این دکمه، دستگاه به حالت پیش‌تنظیم اولیه برمی‌گردد.
۳ با فشار دادن این دکمه، فرکانس موج داده شده به ورودی A اندازه‌گیری می‌شود.
۴ با فشاردادن این دکمه، زمان تناوب موج داده شده به ورودی A اندازه‌گیری می‌شود.
۵ با فشار این دکمه، فرکانس موج داده شده به ورودی B اندازه‌گیری می‌شود.
۶ با فشار این دکمه، دستگاه به‌عنوان شمارنده عمل می‌کند.
۷ فیلتر پایین‌گذر (LPF): برای اندازه‌گیری فرکانس‌های کمتر از ۱۰۰ کیلوهرتز این دکمه فشرده می‌شود.
۸ کار دکمه تضعیف (ATT): در صورتی‌که این کلید آزاد باشد، ولتاژ ورودی عیناً وارد دستگاه می‌شود. چنانچه کلید را فشار دهیم، سیگنال ورودی با ضریب $\frac{1}{20}$ تضعیف شده و وارد دستگاه می‌شود.

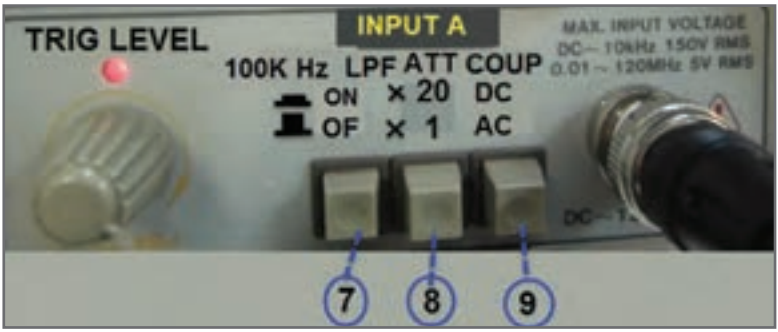

۹ کار دکمه COUP-DC-AC : اگر سیگنال مورد اندازه‌گیری دارای جزء DC باشد، باید این کلید را فشاردهیم تا در داخل قرارگیرد. اگر سیگنال مورد اندازه‌گیری فقط دارای جزء AC باشد، کلید در حالت بیرون قرارمی‌گیرد. شکل ۴۷ این کلیدها را نشان‌می‌دهد.

شکل ۴۷

CarGeek.Live

CarGeek.Live

فیلم

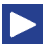

فیلم فرکانس‌متر موجود در نرم‌افزار مولتی‌سیم را در ساعات غیردرسی چندین بار ببینید و با کار دکمه‌های آن بیشتر آشنا شوید و اطلاعات مهم آن را به خاطر بسپارید. سعی‌کنید به صورت خودجوش با فرکانس‌متر موجود در نرم‌افزار مولتی‌سیم کارکنید.

لامپ اشعه کاتدیک

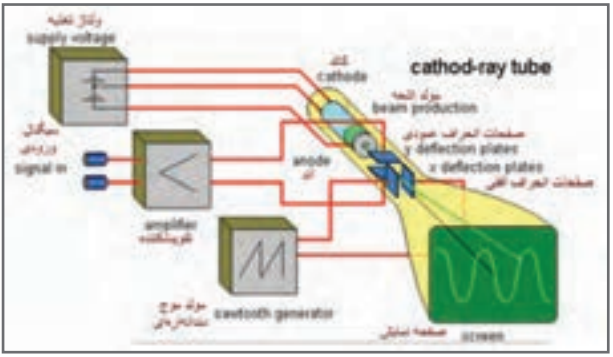

لامپ اشعه‌کاتدیک از سه قسمت اصلی، تفنگ‌الکترونی، حباب لامپ و صفحه حساس تشکیل‌شده است. کار تفنگ‌الکترونی، تولید اشعه الکترونی است. اشعه الکترونی تولید شده، توسط قسمت‌های شتاب‌دهنده و متمرکزکننده به‌صورت باریکه‌ای از الکترون درآمده و با سرعت به سمت صفحه نمایش حرکت می‌کند. الکترون‌ها توسط ولتاژ زیاد (High Voltage) شتاب می‌گیرند و به مواد فسفر سانس روی صفحه حساس برخورد می‌کنند. برخورد الکترون به صفحه حساس نقطه‌ای نورانی در وسط صفحه ایجاد می‌کند. برای رسم موج روی صفحه لازم است شعاع الکترونی توسط صفحات انحراف افقی و عمودی، منحرف شود. این عمل با اعمال ولتاژ به این صفحات انجام می‌گیرد. شکل ۴۸ بخش‌های مختلف لامپ اشعه‌کاتدیک و سایر بخش‌های اسیلوسکوپ را به‌صورت نمایی بلوکی نشان‌می‌دهد.

شکل۴۸ ـ نمایی از قسمت‌های اسیلوسکوپ

پروب اسیلوسکوپ (probe)

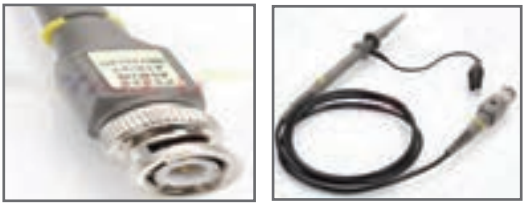

برای اتصال سیگنال الکتریکی به اسیلوسکوپ از پروب‌های مخصوص اسیلوسکوپ استفاده می‌کنند. در شکل ۴۹ یک نمونه از این پروب را ملاحظه می‌کنید.

شکل ۴۹

CarGeek.Live

CarGeek.Live

سیم رابط پروب از کابل کواکسیال (هم‌محور) است. لذا تأثیر پارازیت و نویز را روی پروب کاهش می‌دهد. نوک پروب مانند شکل ۵۰ به صورت گیره‌ای فنری است، به‌طوری‌که می‌توانید آن را به هر نقطه از مدار که زایده دارد متصل کنید. اگر پوشش پلاستیکی نوک پروب را برداریم نوک سوزنی آن ظاهر می‌شود. طرف دیگر پروب به BNC اتصال دارد. مشخصات فنی پروب در برگه اطلاعات آن داده می‌شود.

شرح عملکرد دکمه‌ها و ولوم‌ها و سلکتورهای یک نمونه اسیلوسکوپ

برای کار با اسیلوسکوپ و ظاهرنمودن موج پایدار روی صفحه نمایش آن، باید بتوانید به‌راحتی با دکمه‌ها و ولوم‌ها و سلکتورهای دستگاه کارکنید.لذا توصیه می‌شود مطالب مطرح‌شده را به دقت مطالعه کنید و در خلال کار با اسیلوسکوپ آنها را به‌کار بگیرید. دکمه‌ها و ولوم‌ها و سلکتورها یک نمونه اسیلوسکوپ مانند شکل ۵۱ شماره‌گذاری شده‌اند. صرفاً به منظور آشنایی هنرجویان به شرح عملکرد هر مورد می‌پردازیم. برای کار با اسیلوسکوپ لازم است حتماً از راهنمای کاربرد آن استفاده کنید.

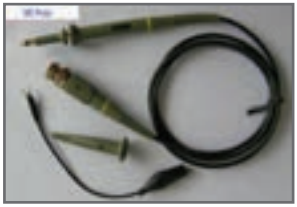

شکل ۵۰

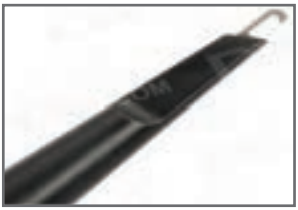

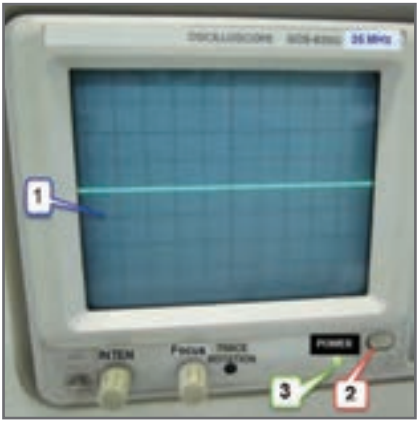

شکل ۵۱

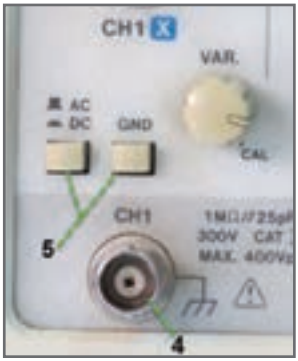

شکل ۵۲ ــ ورودی کانال ۱

۱ **صفحه‌نمایش (Display)**: صفحه نمایش محل ترسیم شکل‌موج‌ها است.

۲ **کلید روشن ــ خاموش(Power ON-OFF)**: با فشردن این کلید ولتاژ به دستگاه می‌رسد و LED (شماره ۳) را روشن می‌کند. به این‌ترتیب از برقراری جریان الکتریکی در دستگاه اطمینان حاصل می‌کنیم.

۳ **ترمینال ورودی کانال یک(CH-۱)**: این ترمینال به‌صورت BNC مادگی برای اتصال سیگنال ورودی است. شکل ۵۲ ورودی کانال ۱ را نشان می‌دهد.

CarGeek.Live

CarGeek.Live

فیلم

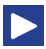

فیلم اسیلوسکوپ موجود در نرم‌افزار مولتی‌سیم را در ساعات غیردرسی چندین بار ببینید و با کار دکمه‌های آن بیشتر آشنا شوید و اطلاعات مهم آن را به خاطر بسپارید. سعی‌کنید به صورت خودجوش با اسیلوسکوپ موجود در نرم‌افزار مولتی‌سیم کارکنید و در صورت امکان این فعالیت را با هم‌گروهی یا یکی دیگر از هنرجویان اجرا کنید و در مورد کار هریک از کلیدها باهم گفت‌وگو کنید.

۴ **کلید AC-DC-GND** : این کلید مسیر سیگنال ورودی را به مدارهای اسیلوسکوپ تعیین می‌کند. اگر کلید در حالت DC قرارداده شود، سیگنال ورودی به‌طور مستقیم وارد اسیلوسکوپ می‌شود. به‌عبارت دیگر اگر سیگنال ورودی DC باشد یا جزء DC داشته باشد، مستقیماً وارد اسیلوسکوپ شده و روی صفحه نمایش ظاهر می‌شود. شکل ۵۳ مدار این‌بخش را نشان می‌دهد. اگر کلید AC-DC-GND در وضعیت AC قرارگیرد، در مسیر ورودی مدار اسیلوسکوپ یک خازن قرار می‌گیرد. این خازن مانع عبور جریان DC به ورودی اسیلوسکوپ می‌شود. در این حالت فقط سیگنال AC وارد مدار شده و روی صفحه نمایش ظاهر می‌شود. چنانچه کلید در وضعیت مشترک با زمین(GND) قرارگیرد، ارتباط ترمینال ورودی با مدار داخلی اسیلوسکوپ قطع می‌شود و سیگنال ورودی نمی‌تواند وارد مدار داخلی اسیلوسکوپ شود.

۵ **ولتاژ مربعی کالیبره**: از طریق این پین فلزی (زایده) می‌توان ولتاژ مربعی کالیبره‌شده با دامنه $۲V_{PP}$ و فرکانس ۱KHZ را دریافت کرد. از این سیگنال می‌توان برای تست صحت عملکرد دستگاه و تنظیم آن استفاده‌کرد. شکل ۵۴ مکان پین فلزی را روی اسیلوسکوپ نشان می‌دهد.

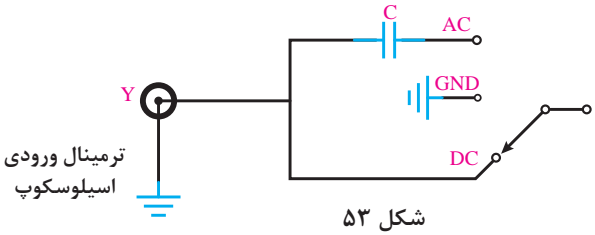

شکل ۵۳

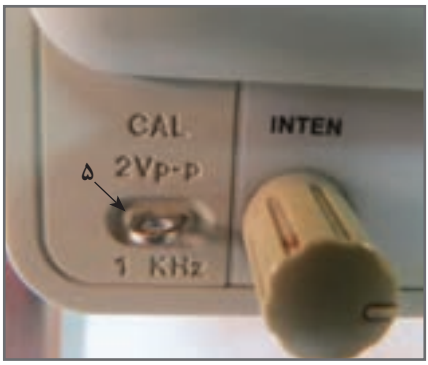

شکل ۵۴ ــ مکان پین فلزی

CarGeek.Live

CarGeek.Live

۶ **ولوم روشنائی (INTEN)**: به کمک این ولوم می‌توان نور اشعه را روی صفحه نمایش تنظیم کرد.

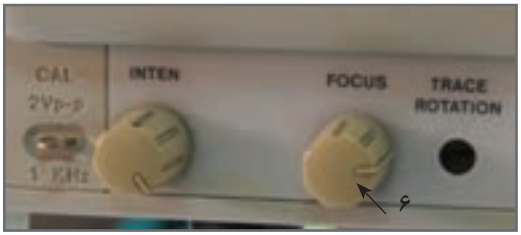

۷ **ولوم کانونی (FOCUS)**: به کمک این ولوم می‌توان اشعه را تا حد ممکن کانونی کرد. اشعه باید فوق‌العاده باریک (SHARP) باشد. شکل ۵۵ این ولوم‌ها را نشان می‌دهد.

شکل ۵۵ ـ ولوم کانونی

۸ **پتانسیومتر تنظیم خط روشن (Trace Rotation)**: با این پتانسیومتر می‌توان خط روشن را دقیقاً به موازات خط افقی مدرج روی صفحه حساس تنظیم کرد. چنانچه مانند شکل الف ـ ۵۶ این خط تنظیم نباشد می‌توان به کمک یک پیچ‌گوشتی ظریف و کوچک تنظیم را انجام داد شکل ب ـ ۵۶.

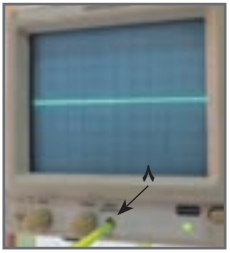

الف

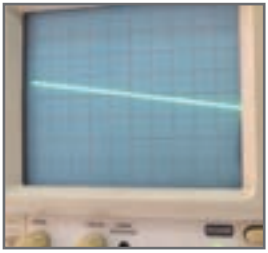

ب

شکل ۵۶

۹ **ولوم موقعیت عمودی (Position)** :

با این ولوم محل اشعه در جهت عمودی تنظیم می‌شود.

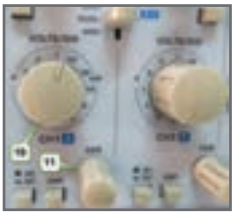

شکل ۵۷

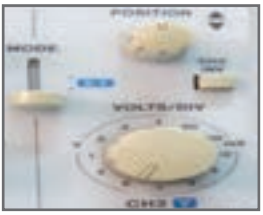

شکل ۵۸

۱۰ **کلید سلکتور**: این سلکتور مربوط به تقسیم‌بندی ولتاژ در جهت قائم است. هنگامی که این سلکتور روی یکی از تقسیمات مثلاً ۵۰ MV/DIV قرار می‌گیرد، هریک از خانه‌های تقسیم‌بندی عمودی روی صفحه‌نمایش به‌منزلهٔ ۵۰ میلی‌ولت است.

CarGeek.Live

CarGeek.Live

۱۱ ولوم تغییرات برای کالیبره کردن(VAR=VARIABLE): این ولوم برای کالیبره‌کردن دستگاه (CAL) به‌کار می‌رود یعنی اگر آن را در خلاف حرکت عقربه‌های ساعت بچرخانیم، درجه‌بندی از تنظیم خارج می‌شود. اندازه‌گیری صحیح زمانی صورت می‌گیرد که این ولوم تا به انتها در جهت عقربه‌های ساعت گردانده شود.
شکل ۵۷ موقعیت این ولوم را روی صفحه اسیلوسکوپ نشان می‌دهد.

فیلم

فیلم عملکرد دکمه‌ها و ولوم‌های اسیلوسکوپ واقعی را در ساعات غیردرسی چندین بار ببینید و با کار دکمه‌های آن بیشتر آشنا شوید و اطلاعات مهم آن را به خاطر بسپارید تا بتوانید موج مربعی کالیبره را روی صفحه نمایش آن ظاهرکنید و کمیت‌های آن را اندازه بگیرید.

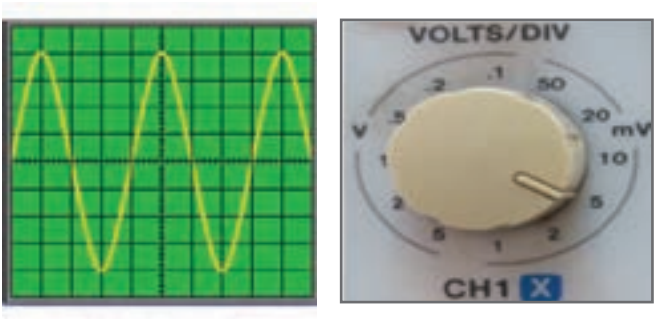

تمرین

با توجه به کلید Volt/DIV و موج ظاهرشده روی صفحه نمایش شکل ۵۹ دامنه قله تا قله (Peak To Peak) موج را محاسبه کنید. ولت‌مترAC چند ولت را نشان می‌دهد؟

شکل ۵۹ ــ کلید Volt/DIV و موج روی صفحه‌نمایش

$$Vpp = (\text{تعداد خانه‌های عمودی قله‌تا قله}) \times (\text{عدد کلیدسلکتور})$$

$$Vpp = ۸ \times ۵ = ۴۰ \text{ m Volt}$$

$$Veff = \frac{VPP}{۲\sqrt{۲}} = \frac{۴۰}{۲/۸۲} = ۱۴/۱۸ \text{ m Volt}$$

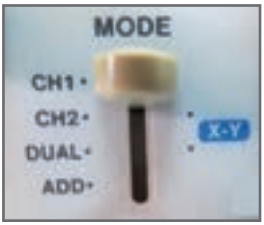

شکل ۶۰

کلید MODE: روی صفحه جلویی (پانل) اسیلوسکوپ‌های دو کاناله کلیدی (مانند شکل ۶۰) برای نمایش سیگنال یک کانال یا سیگنال هردو کانال به‌طور هم‌زمان وجود دارد که به شرح عملکرد وضعیت‌های این کلیدها می‌پردازیم.

CarGeek.Live

CarGeek.Live

CH۱ : اگر کلید در این حالت قرارگیرد، فقط سیگنال اعمال‌شده به کانال ۱(X) روی صفحه ظاهر می‌شود و کانال ۲ قطع است.
CH۲: درصورت قرارگرفتن کلید در این حالت، فقط سیگنال اعمال‌شده به کانال ۲(Y) روی صفحه حساس ظاهر می‌شود و کانال ۱ قطع است.

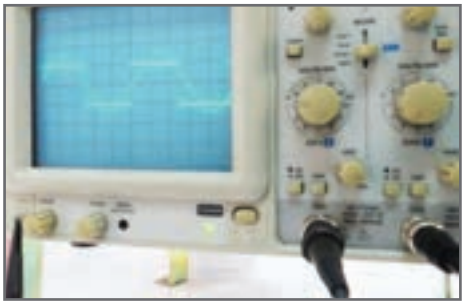

DUAL: با قرارگرفتن کلید در این حالت، هر دو سیگنال اعمال شده به کانال ۱ و ۲ به‌طور هم‌زمان نشان داده می‌شوند. شکل ۶۱ دو موج سینوسی و مربعی را روی صفحه نمایش نشان‌می‌دهد.

شکل۶۱ ــ موج سینوسی و مربعی روی صفحه نمایش

ADD: در این حالت، دو سیگنال کانال ۱ و ۲ که روی صفحه حساس ظاهر شده‌اند با یکدیگر جمع لحظه‌ای می‌شوند.

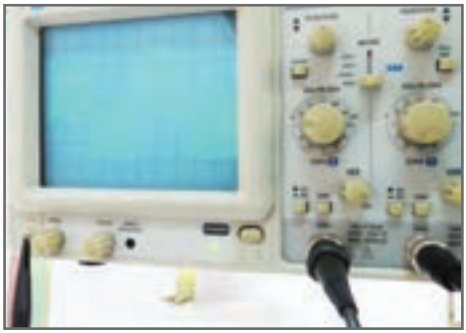

شکل ۶۲ جمع لحظه‌ای دو سیگنال مربعی و سینوسی را پس از فشردن کلید ADD نشان می‌دهد.

شکل ۶۲ ــ جمع لحظه‌ای دو موج

فیلم

فیلم اندازه‌گیری ولتاژ DC را در ساعات غیر درسی چندین بار ببینید و اطلاعات مهم آن‌را به خاطر بسپارید تا بتوانید موج DC را روی صفحه‌نمایش ظاهرکنید و کمیت آن را اندازه بگیرید.

CarGeek.Live

CarGeek.Live

CHOP : اگر کلید در حالت CHOP باشد، سیگنال کانال ۱ و سیگنال کانال ۲ به طور هم‌زمان به‌صورت شکل‌موج‌های قطعه‌قطعه شده (Chopping) روی صفحه حساس ظاهرمی‌شوند.

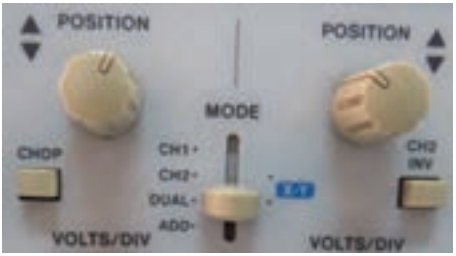

CH۲ Inv: با فشردن این کلید سیگنال مربوط به کانال ۲ که روی صفحه حساس ظاهرشده است ۱۸۰ درجه اختلاف فاز می‌یابد و معکوس می‌شود. شکل ۶۳ این کلیدها را نشان می‌دهد.

شکل ۶۳ـ کلید معکوس‌کننده فاز کانال ۲

فیلم

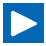

فیلم ظاهر نمودن موج سینوسی و اندازه‌گیری کمیت‌های آن را در ساعات غیردرسی چندین بار ببینید و اطلاعات مهم آن را به خاطر بسپارید تا بتوانید موج را روی صفحه‌نمایش ظاهر کنید و کمیت‌های آن را به‌درستی اندازه بگیرید.

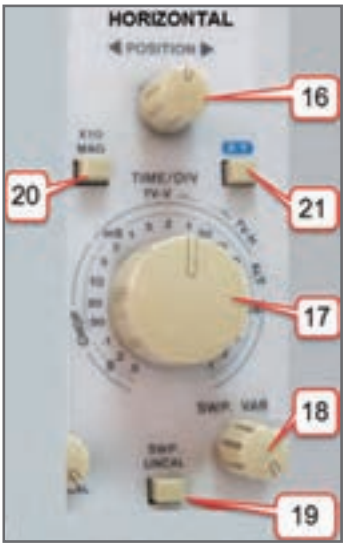

بخش افقی: در شکل ۶۴ ولوم‌ها و کلیدهای کنترل قسمت افقی اسیلوسکوپ (Horizontal) را مشاهده می‌کنید. عملکرد هر کلید و ولوم به‌این شرح است.
ولوم موقعیت افقی (Position◀▶): با این ولوم محل اشعه در جهت افقی تنظیم می‌شود.

کلید زمان‌بر قسمت (*Time / DIV*): این کلید مربوط به تقسیم‌بندی زمان در جهت افقی است. هنگامی‌که سلکتور ***Time / DIV*** روی یکی از تقسیمات، مثلاً ۰/۵ میلی‌ثانیه قرارمی‌گیرد، هر یک از تقسیمات صفحه نمایش در جهت افقی معادل ۰/۵ میلی‌ثانیه است. یعنی اگر یک سیکل موج در جهت افقی به اندازه ۴ خانه منحرف شود، زمان تناوب T = ۴ ×۰/۵ =۲ ms است.

ولوم تغییرات زمان برای کالیبره کردن (SWP.VAR):
این ولوم برای کالیبره‌کردن زمان به‌کار می‌رود و بایدتابه انتهادر جهت عقربه‌های ساعت چرخانده شود تااندازه‌گیری زمان به‌طور صحیح صورت‌گیرد.

شکل ۶۴ـ کلیدها و ولوم های بخش افقی

CarGeek.Live

CarGeek.Live

فیلم

فیلم مربوط به ظاهر نمودن دو موج سینوسی را به‌طور هم‌زمان روی صفحه نمایش اسیلوسکوپ چندین‌بار ببینید و دقت‌کنید چه کلیدها و دکمه‌های جدیدی در این مرحله مورد استفاده قرار گرفته‌اند.

تمرین

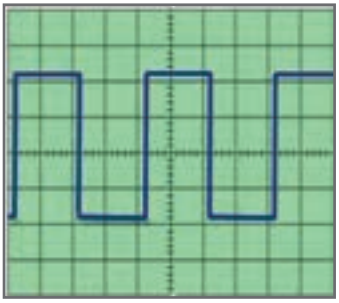

با توجه به کلید ***Time / DIV*** و موج مربعی شکل ۸۴ ، زمان تناوب و فرکانس موج را محاسبه کنید.

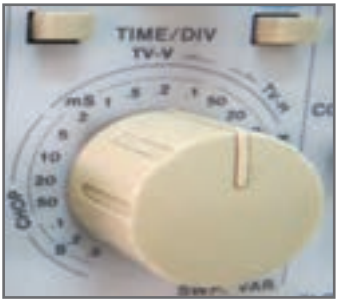

شکل ۶۵

$T =$ (عدد کلید سلکتور TIME / DIV) × (تعداد خانه‌های افقی یک سیکل)

$$T = ۴ \times ۰/۲ = ۰/۸ \text{ msec}$$

$$F = \frac{۱}{T} = \frac{۱}{۸ \times ۱۰^{-۴}} = \frac{۱۰۰۰۰}{۸} = ۱۲۵۰ \text{ Hz}$$

کلید SWP.UNCAL: وقتی این کلید فشرده‌شود، زمان جاروب افقی کمتر از مقدار واقعی نشان‌داده می‌شود. زمان جاروب افقی وقتی صحیح است که این کلید فشرده نشود.

MAGx : وقتی این کلید فشرده‌شود، زمان تناوب موج ۱۰ برابر بزرگ‌تر می‌شود.

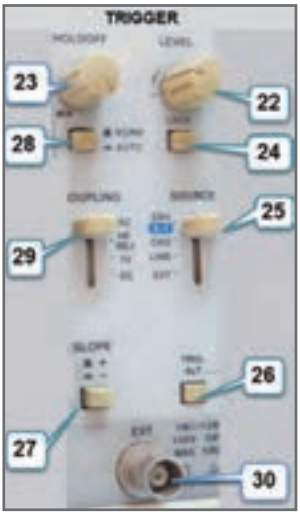

کلیدهای منابع تریگر (Trigger): تریگردر لغت آتش‌کردن یا تحریک‌کردن معنی شده است. زمانی سیگنال روی صفحه اسیلوسکوپ به‌صورت ثابت ظاهر می‌شود که موج قسمت عمودی (موج ورودی کانال ۱یا کانال ۲) با موجی که در داخل اسیلوسکوپ به صفحات انحراف افقی اعمال می‌شود (موج دندانه اره‌ای یا **RAMP**) هم‌زمان باشد. این حالت زمانی اتفاق می‌افتد که کلیدها و ولوم‌های مدار هم‌زمانی یا تریگر به درستی تنظیم شده باشند. در شکل ۶۶ کلیدها و ولوم‌های این بخش را ملاحظه می‌کنید.

شکل ۶۶

CarGeek.Live

CarGeek.Live

LEVEL : از این ولوم برای ایجاد موجی هماهنگ و پایدار روی صفحه نمایش استفاده می‌شود. اگر موج روی صفحه نمایش درجهت افقی حرکت دارد و ثابت نیست، به کمک این ولوم می‌توان موج را ثابت نگه داشت.
در ضمن شروع حرکت موج با شیب مثبت (به‌سمت بالا) و یا با شیب منفی (به سمت پایین) توسط این ولوم تنظیم می‌شود. شکل ۶۷ ولوم **LEVEL** و شکل ۶۸ شروع موج با سطح مثبت را نشان می‌دهد.

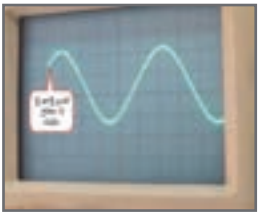

شکل ۶۸

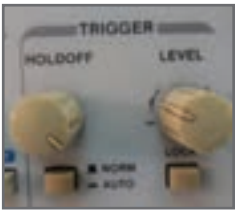

شکل ۶۷

HOLDOFF : وقتی شکل موج سیگنال جمع شده و ولوم LEVEL به تنهایی نمی‌تواند موج را روی صفحه پایدارکند، از این ولوم استفاده می‌شود.
LOCK : با فشردن این کلید، ولوم LEVEL قفل‌می‌شود و عمل نمی‌کند لذا تنظیم دستی سطح تریگرانجام نمی‌گیرد و سطح تریگر به‌طور خودکار در مقدار مطلوب نگه داشته می‌شود.

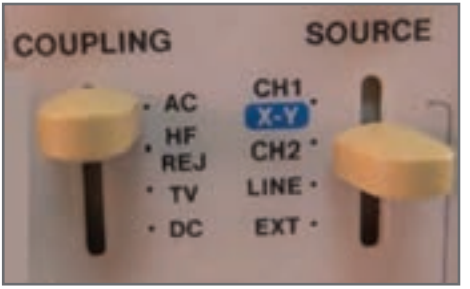

SOURCE : برای هماهنگی بین موج صفحات انحراف افقی (موج دندانه اره‌ای یا RAMP) با موجی که می‌خواهیم روی صفحه نمایش به صورت پایدار ظاهرشود، باید فرمان هماهنگی با انتخاب وضعیت‌های صحیح کلید SOURCE صورت‌گیرد. با انتخاب صحیح،سطح تریگر به‌طور خودکار در مقدار مطلوب نگه داشته می‌شود. شکل ۶۹ وضعیت‌های کلید SOURCE را نشان می‌دهد.

شکل ۶۹ــ وضعیت‌های کلید Source

CH_1: با استفاده از این حالت، هم‌زمانی با سیگنال کانال ۱ انجام می‌گیرد.
CH_2: با استفاده از این حالت، هم‌زمانی با سیگنال کانال ۲ انجام می‌گیرد.
LINE: اگر بخواهیم سیگنال مدارهایی را که با برق‌شهر کار می‌کنند، روی صفحه نمایش پایدار کنیم، بهتر است کلید Source Trigger را در حالت LINE قرار دهیم. در این حالت از ترانسفورماتورتغذیه اصلی اسیلوسکوپ ولتاژی به قسمت مدار تریگر اعمال می‌شود.

CarGeek.Live

CarGeek.Live

EXT: وقتی کلید منبع تریگر در حالت EXT (خارجی = EXTERNAL) قرار می‌گیرد، منبع تریگر داخلی (موج دندانه اره‌ای صفحات انحراف افقی) قطع می‌شود و باید از طریق ترمینال نشان داده شده در شکل شماره ۷۰ سیگنال تریگر را به اسیلوسکوپ اعمال‌کنیم.

TRIG ALT: وقتی کلید MODE روی DUAL یا ADD قراردارد و کلید SOURCE روی CH-۱ یاCH-۲ قرارداده می‌شود، باید دکمهTRIG ALT را بفشاریم. در این حالت عمل هماهنگی به تناوب با کانال ۱ و کانال ۲ انجام می‌گیرد و موج‌ها به‌صورت پایدار روی صفحه نمایش ظاهر می‌شوند. شکل ۷۱ موقعیت کلید TRIG ALT را روی اسیلوسکوپ نشان‌می‌دهد.

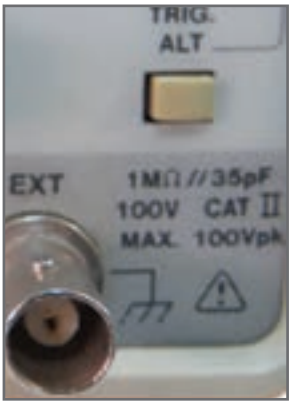

شکل ۷۱

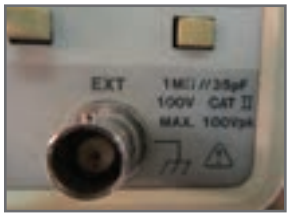

شکل ۷۰

SLOPE +/– : این دکمه شیب سیگنال تریگر را در عمل هماهنگی انتخاب می‌کند. (+): زمانی‌که سیگنال تریگر شیب مثبت را طی‌می‌کند، عمل هماهنگی اتفاق می‌افتد. (–) : زمانی‌که سیگنال تریگر شیب منفی را طی‌می‌کند، عمل هماهنگی اتفاق می‌افتد. لذا انتخاب + ، سیگنال روی صفحه حساس را مانند شکل ۷۲ با شیب مثبت و انتخاب – ، سیگنال روی صفحه حساس را مانند شکل ۷۳ با شیب منفی ظاهر می‌کند.

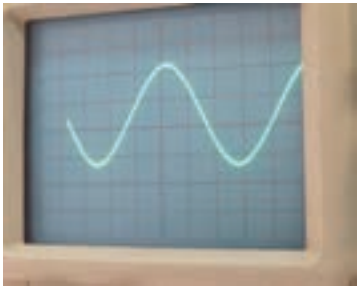

شکل ۷۳

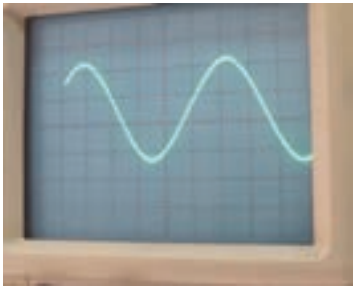

شکل ۷۲

NORM-AUTO : در مدارهای الکترونیکی اسیلوسکوپ، قسمتی وجوددارد که می‌تواندوجود یا عدم وجود سیگنال ورودی را تشخیص دهد. اگر این کلید در حالت AUTO باشد، همواره سیگنال روی صفحه حساس وجود دارد. حتی اگر سیگنال به ورودی CH-۱ یا CH-۲ وصل

CarGeek.Live

CarGeek.Live

نباشد، جاروب افقی به صورت متناوب انجام می‌گیرد و یک خط افقی روی صفحه نمایش ظاهر می‌شود. اگر کلید روی حالت NORM قرارگیرد، زمانی سیگنال روی صفحه حساس نقش می‌بندد که اولاً سیگنال ورودی وجود داشته باشد، ثانیاً موج تریگر (موج دندانه‌ارهای صفحات انحراف افقی) هماهنگ باشد. در غیر این‌صورت هیچ موجی روی صفحه نمایش ظاهر نمی‌شود.

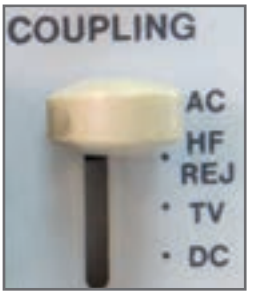

COUPLING: این کلید شیوه اتصال(کوپلینگ) بین منبع سیگنال تریگر و مدار تریگر را انتخاب می‌کند. شکل ۷۴ وضعیت‌های کلید COUPLING را نشان‌می‌دهد.

AC : کوپلاژ AC

DC : کوپلاژ DC

شکل ۷۴ـ وضعیت‌های کلید کوپلینگ

HF-REJ: دراین حالت مؤلفه فرکانس بالای مزاحم در موج ورودی که روی موج اصلی سوارند و مانع عمل تریگر می‌شوند، حذف‌شده و سپس عمل تریگر انجام می‌گیرد.

TV: در این حالت عمل تریگر توسط سیگنال‌هایی از بخش‌های افقی و عمودی تلویزیون صورت می‌گیرد.

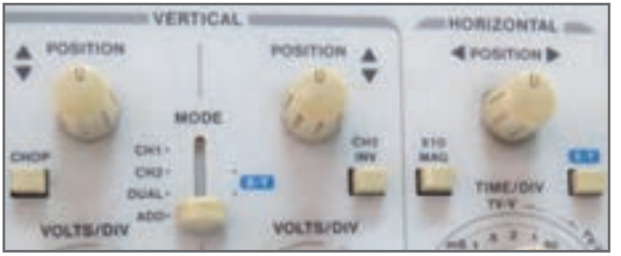

کلید در وضعیت Y_X : یکی دیگر از کلیدهای نسبتاً پُرکاربرد در اسیلوسکوپ، وضعیت Y_X است (شکل۷۵). در صورتی‌که کلید در این وضعیت قرارگیرد، ارتباط موج دندانه‌ارهای با صفحات انحراف افقی قطع می‌شود و محور زمان در اسیلوسکوپ تشکیل نمی‌شود. در این حالت سیگنال‌های اعمال‌شده به کانال ۱(X) و کانال ۲(y) به‌طور مستقیم به صفحات انحراف افقی و قائم متصل می‌شوند. از حالت y_x می‌توان برای نمایش منحنی مشخصه ولت آمپر عناصر نیمه‌هادی مانند دیود و ترانزیستور و تعیین اختلاف‌فاز بین دو موج و برخی موارد دیگر استفاده کرد.

شکل ۷۵ـ موقعیت کلید y_x

CarGeek.Live

CarGeek.Live

دستگاه‌های اندازه‌گیری توان و ضریب توان

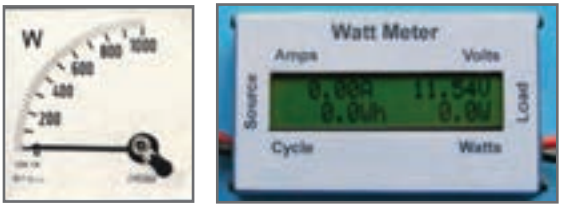

وات متر: وات متر دستگاهی است که توان را اندازه می‌گیرد. در شکل ۷۶ دو نوع وات متر آنالوگ و دیجیتال را مشاهده می‌کنید.

الف ـ دیجیتالی　　ب - عقربه‌ای

شکل ۷۶ ـ دو نوع وات‌متر

علامت‌های فنی وات‌متر در مدارها به صورت شکل ۷۷ است. روی وات متر چهار ترمینال وجود دارد که دو ترمینال آن با نام (I) است که به صورت سری با جریان مصرف‌کننده قرار می‌گیرد و جریان مدار را اندازه می‌گیرد. دو ترمینال دیگر به نام U یا (V) است به‌صورت موازی با دو سر مصرف‌کننده قرار می‌گیرد و ولتاژ دوسر آن را اندازه‌گیری می‌کند. وات‌مترهای دیجیتالی علاوه بر توان مورد اندازه‌گیری، جریان و ولتاژ مصرف‌کننده را نیز نشان می‌دهند.
شکل ۷۸ چگونگی اتصال وات متر به شبکه برق شهر و مصرف‌کننده را نشان می‌دهد.

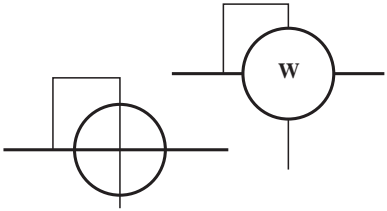

شکل ۷۷ ـ علامت‌های فنی وات‌متر

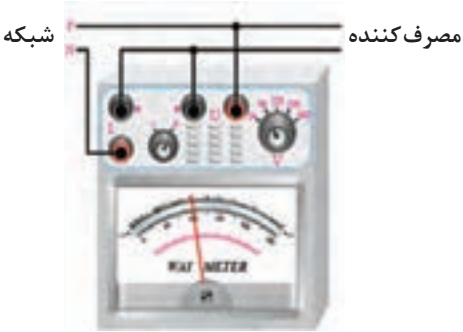

شکل ۷۸ ـ نحوه اتصال وات‌متر به شبکه برق شهر و مصرف‌کننده

CarGeek.Live

CarGeek.Live

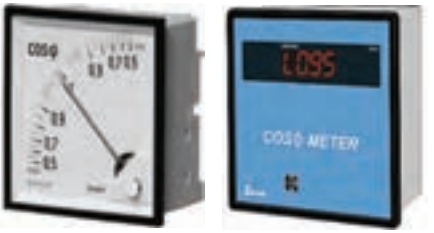

شکل ۷۹ ــ دو نوع کسینوس فی‌متر

کسینوس فی‌متر (φ متر)

کسینوس فی یا ضریب قدرت توسط دستگاه کسینوس فی‌متر اندازه‌گیری می‌شود. در شکل ۷۹ دو نمونه کسینوس فی‌متر را مشاهده می‌کنید.

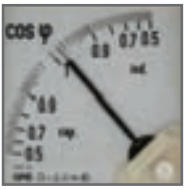

کسینوس فی‌متر در مدارهای تک فاز و سه فاز به کار می‌رود. کسینوس فی‌مترهای معمولی که برای نصب روی تابلو استفاده می‌شوند، معمولاً برای ولتاژهای ۱۱۰،۲۲۰،۳۸۰،۵۰۰ ولت و جریان ۵ و ۱ آمپر ساخته می‌شوند. در صورتی که بار فقط سلفی یا خازنی باشد از کسینوس فی‌متر با صفحه مدرج یک طرفه و در صورتی که بار به هر دو صورت سلفی و خازنی باشد از صفحه مدرج دو طرفه یا دوار استفاده می‌شود. شکل ۸۰ کسینوس فی متر دو طرفه را نشان می‌دهد.

علامت سلفی (اندوکتیو IND) و علامت خازنی (کاپاسیتیو CAP)روی صفحه مدرج درج شده است. اگر عقربه به طرف IND حرکت کند، مصرف‌کننده سلفی است و در صورتی‌که عقربه به طرف CAP حرکت کند مصرف‌کننده خازنی است. کسینوس فی‌متر مانند وات‌متر به مدار وصل می‌شود.

شکل ۸۰ ــ کسینوس‌فی‌متر دوطرفه

وارمتر(VARمتر) : وارمتر دستگاهی است که توان راکتیو (غیرمفید) را اندازه می‌گیرد. ترمینال‌های وارمتر مانند پایانه‌های وات‌متر است. در شکل ۸۱ سه نوع وارمتر را مشاهده می‌کنید. نوع انبری (کلمپی) نشان‌داده‌شده در شکل ۸۱ توانایی اندازه‌گیری توان تا حدود ۲ کیلو وات و جریان صفر تا ۶۰۰/۲۰۰ آمپر و ولتاژ DC ۲۰۰ ولت و ولتاژ AC ۶۰۰ ولت را دارد.

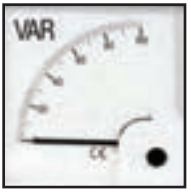

الف ــ عقربه‌ای

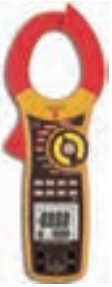

ب ــ انبری

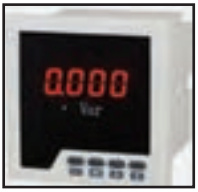

پ ــ دیجیتالی

شکل ۸۱ ــ سه‌نوع وارمتر

CarGeek.Live

CarGeek.Live

نصب و راه‌اندازی سامانه‌های هوشمند کنترل ساختمان

راه‌اندازی ماژول دماسنج دیجیتالی WX-۱۰۱W

تنظیم دمای ترموستات: با فشار دادن کلیدهای «+» (بالا) و «-» (پایین) می‌توانید دمایی که می‌خواهید ترموستات نسبت به آن واکنش نشان دهد را تنظیم کنید، پس از تنظیم مقدار دما، برای ذخیره اطلاعات آن باید یک بار کلید «SET» را فشار دهید.

تنظیم پارامترهای کنترلی: با فشار دادن کلید «SET» وارد منوی تنظیمات ماژول می‌شوید. تنظیمات ماژول WX-۱۰۱W دارای چهار پارامتر F-۱ تا F-۴ است که با کلیدهای «+» و «-» می‌توانید پارامتر مورد نظر را انتخاب کنید. سپس با فشار دادن کلید «SET» مقدار آن را ویرایش کنید. هنگام ویرایش هر پارامتر مجددا می‌توانید با کلیدهای «+» و «-» مقدار پارامتر را تغییر دهید، در نهایت با کلید «SET» مقدار پارامتر ذخیره می‌شود. در جدول ۸ تنظیم پارامترها نشان داده شده است.

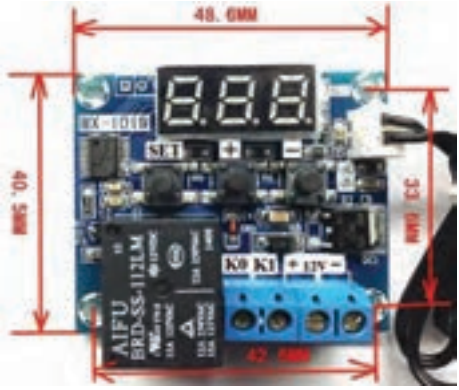

شکل ۸۲ ــ ماژول WX-۱۰۱W

جدول ۸ ــ تنظیم پارامترهای ماژول WX-۱۰۱W

کد تنظیمات	مشخصات کد تنظیمات	محدوده	مقدار پیش‌فرض
F-۱	سرمایشی (CC) / گرمایشی(HH)	HH/CC	HH
F-۲	اختلاف دمای آغاز به کار (دمای واکنش)	۰/۱ °C الی ۲۰ °C	۲
F-۳	پارامتر کالیبراسیون	-۵ °C الی +۵ °C	صفر
F-۴	تأخیر آغاز به کار (تأخیر واکنش)	صفر الی ۱۰ دقیقه	صفر
حفاظت خودکار	حفاظت در مقابل دمای بالا (خارج از محدوده)	بیش از ۱۲۰ °C	خودکار
نمایش اختلال	EO	حسگر اتصال باز	خودکار
نمایش اختلال	— —	حسگر اتصال کوتاه	خودکار

CarGeek.Live

CarGeek.Live

تنظیم پارامتر F_۱ (گرمایشی/سرمایشی)

پارامتر F-۱ مشخص کننده عملکرد کلی ماژول است، این ماژول دارای دو حالت «HH» و «CC» است، که می‌توان با توجه به عملکرد مورد نظر یکی از آنها را انتخاب کرد.

- اگر حالت «HH» انتخاب شود، ماژول در حالت گرمایشی عمل می‌کند. در این حالت اگر دمای محیط از دمای تنظیم شده پایین‌تر برود، رله متصل شده و دستگاه گرمایشی شروع به کار می‌کند.
- اگر حالت «CC» انتخاب شود، ماژول در حالت سرمایشی عمل می‌کند. در این حالت اگر دمای محیط از دمای تنظیم شده بالاتر برود، رله متصل شده و دستگاه سرمایشی شروع به کار می‌کند.

تنظیم پارامتر F_۲ (اختلاف دمای آغاز به کار)

این پارامتر نشان می‌دهد که پس از رسیدن دمای محیط به دمای تنظیم شده و فعال شدن رله، دمای محیط چقدر باید تغییر کند تا رله خاموش شود.

فرض کنید دمای ترموستات در ۲۴°C درجه سانتیگراد و پارامتر F-۲ روی ۶°C تنظیم شده باشد. هر گاه دمای محیط بخواهد از ۲۴°C بیشتر شود، رله فعال شده و وسیله سرمایشی را روشن می‌کند. در نتیجه دمای محیط کاهش می‌یابد. چون پارامتر F-۲ روی ۲۴°C تنظیم شده، بنابراین هر گاه دمای محیط بخواهد از ۱۸°C کمتر شود (۱۸=۶-۲۴)، رله غیر فعال شده و وسیله سرمایشی را خاموش می‌کند.

تنظیم پارامتر F_۳ (پارامتر کالیبراسیون)

اگر دمای نشان داده شده توسط ماژول با دمای یک دماسنج دقیق اختلاف داشته باشد، می‌توانید با تنظیم این پارامتر، دماسنج ماژول را تنظیم (کالیبره) کنید.

تنظیم پارامتر F_۴ (تأخیر آغاز به کار)

با تنظیم این پارامتر هنگامی که دمای محیط در محدوده واکنش قرار می‌گیرد، رله با تأخیر زمانی ایجاد شده روشن می‌شود.

بازنشانی تنظیم‌های کارخانه (Reset Factory): اگر کلید «SET» را به مدت ۳ ثانیه نگه دارید و رها کنید، تنظیم‌های کارخانه به‌طور خودکار بازنشانی می‌شود.

سامانه حفاظت خودکار: این ماژول دارای سامانه‌ای جهت محافظت خودکار در برابر خروج دما از محدوده مجاز است. همچنین در صورت اتصال کوتاه شدن یا بازشدن حسگر، پیغامی بر روی نمایشگر نشان داده می‌شود.

برنامه نرم‌افزاری کنترل هوشمند روشنایی با ماژول HC-SR۵۰۱

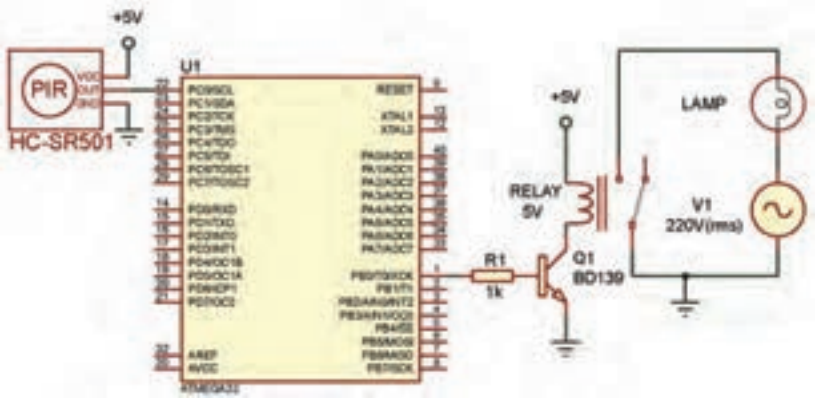

شکل ۸۳ـ نقشه الکترونیکی اتصال ماژول HC-SR۵۰۱ به میکروکنترلر

CarGeek.Live

CarGeek.Live

در این مدار هرگاه فردی از مقابل حسگر PIR عبور کند، خروجی این حسگر در سطح منطقی یک قرار می‌گیرد و در نتیجه میکروکنترلر به رله فرمان داده و لامپ L۱ روشن می‌شود. پس از اینکه خروجی حسگر در سطح منطقی صفر قرار گرفت، لامپ خاموش می‌شود.

برنامه نرم‌افزار کد ویژن برای این مدار به‌صورت زیر است:

```
#include <mega۸.h>
#include <delay.h>
void main (void)
{
DDRC.۰=۰; // configuring PortC pin ۰ as input
DDRB.۰=۱; // configuring PortB pin ۰ as output
PORTB.۰=۰; // Lamp off
While(۱)
{
if(PINC.۰==۱) // check for sensor pin PC.۰ using bit
{
PORTB.۰=۱; // Lamp on
}
else
{
PORTB.۰=۰; // Lamp off
}
}
}
```

برنامه نرم‌افزاری کنترل کننده هوشمند دما با میکروکنترلر AVR و حسگر دمای LM۳۵

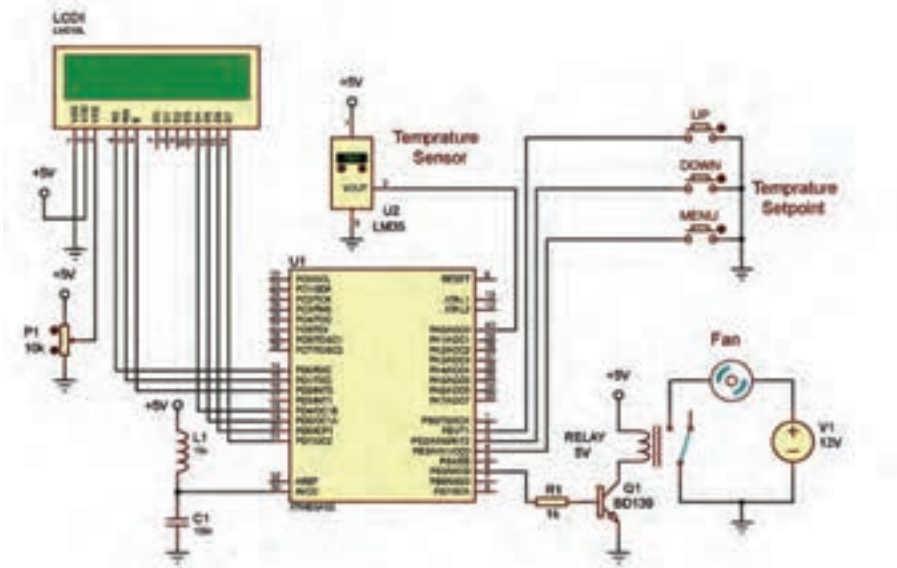

شکل ۸۴ ـ نقشه الکترونیکی کنترل‌کننده هوشمند دما با میکروکنترلر AVR و حسگر دمای LM۳۵

CarGeek.Live

CarGeek.Live

برنامه نرم‌افزار کدویژن برای مدارشکل ۸۴ به‌صورت زیر است:

```
#include <mega۳۲.h>
#include <stdio.h>
#include <delay.h>
#include <alcd.h>
int a,t,tmax=۲۵,tmin=۲۰,menu=۰;
char s[۲۰];
void main(void)
{

while (۱)
 {
 if(PINB.۳==۰)
 {
 delay_ms(۳۰);
 menu++;
 if(menu==۳) {menu=۰;lcd_clear();}
 while(PINB.۳==۰);
 delay_ms(۳۰);
 }

 if(menu==۱)
 {
 lcd_clear();
 sprintf(s,"TMIN=٪۰۲d",tmin);
 lcd_gotoxy(۰,۰);
 lcd_puts(s);
 if(PINB.۱==۰&&tmin<۵۰)
 {
 tmin++;
 }
 if(PINB.۲==۰&&tmin>۰)
 {
 tmin--;
 }
 delay_ms(۵۰۰);
 goto end;

 }

 if(menu==۲)
 {
 lcd_clear();
 sprintf(s,"TMAX=٪۰۲d",tmax);
 lcd_gotoxy(۰,۰);
 lcd_puts(s);
```

ادامه در ستون مقابل

```
 if(PINB.۱==۰&&tmax<۵۰)
 {
 tmax++;
 }
 if(PINB.۲==۰&&tmax>۰)
 {

 tmax--;

 }
 delay_ms(۵۰۰);
 goto end;
 }

 if(tmin>=tmax)
 {
 lcd_clear();
 delay_ms(۵۰);
 lcd_putsf("ERROR");
 lcd_gotoxy(۰,۱);
 lcd_putsf("TMIN>=TMAX");
 delay_ms(۵۰);
 goto end;
 }

 a=read_adc(۰);
 t=a/۲.۰۴۶;

 sprintf(s,"T=٪۰۲d",t);
 lcd_gotoxy(۰,۰);
 lcd_puts(s);

 sprintf(s,"TMIN=٪۰۲d
 TMAX=٪۰۲d",tmin,tmax);
 lcd_gotoxy(۰,۱);
 lcd_puts(s);

 if(t>=tmax)
 PORTB.۵=۱;
 if(t<=tmin)
 PORTB.۵=۱;

 delay_ms(۱۰۰۰);
 end:
 }
 }
```


CarGeek.Live

CarGeek.Live

■ اگر دمایی که حسگر LM۳۵ اندازه‌گیری می‌کند به حد بالایی دما یعنی TMAX برسد، میکرو به رله فرمان داده و دستگاه خنک‌کننده را روشن می‌کند و اگر دمای محیط به حد پایین دمای تنظیم شده یعنی TMIN برسد، دستگاه خنک‌کننده خاموش می‌شود.

■ در این برنامه، به طور پیش فرض حد بالای دما (TMAX) برابر ۲۵°C و حد پایین دما (TMIN) برابر ۲۰°C در نظر گرفته شده است. البته به کمک شستی‌های MENU، UP و DOWN می‌توانیم حد بالا و پایین دما را به دلخواه تغییر دهیم.

■ شستی‌های MENU، UP و DOWN به‌ترتیب به پایه‌های PB۱، PB۲ و PB۳ وصل هستند. در تنظیم پورت‌های میکروکنترلر باید توجه داشت که این پایه‌ها در تنظیمات wizard نرم‌افزار به‌صورت ورودی و Pull up تنظیم شوند.

■ در تنظیمات wizard نرم‌افزار کدویژن، ولتاژ مرجع برای ADC از پایه AVCC انتخاب شده است و مبدل آنالوگ به دیجیتال به‌صورت ۱۰ بیتی در نظر گرفته شده است.

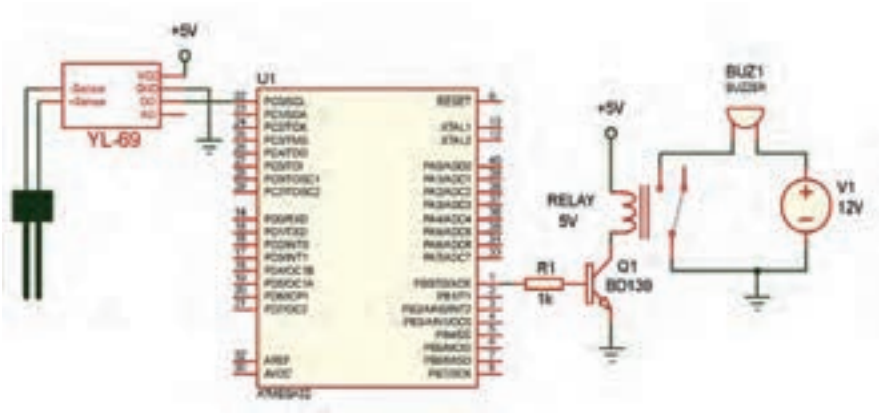

شکل۸۵ــ نقشه الکترونیکی سامانه آبیاری هوشمند با میکروکنترلر AVR و ماژول رطوبت‌سنج YL-۶۹

CarGeek.Live

CarGeek.Live

برنامه نرم‌افزاری سامانه آبیاری هوشمند با میکروکنترلر AVR و ماژول رطوبت سنج YL-۶۹

در این مدار در صورتی که میزان رطوبت خاک گلدان از مقدار تنظیم شده توسط پتانسیومتر ماژول YL-۶۹ کمتر باشد، خروجی دیجیتال ماژول ($D_۰$) در سطح منطقی یک قرار گرفته و میکرو به رله فرمان می‌دهد. در نتیجه بیزر به صدا در آمده و هشدار می‌دهد.
پس از آبیاری، خروجی دیجیتال ماژول در سطح صفر قرار می‌گیرد. در نتیجه رله قطع شده و بیزر خاموش می‌شود.
برنامه نرم‌افزار کدویژن برای این مدار به‌صورت زیر است:

```
#include <mega۸.h>
#include <delay.h>
void main (void)
{
DDRC.۰=۰; // configuring PortC pin ۰ as input
DDRB.۰=۱; // configuring PortB pin ۰ as output
PORTB.۰=۰; // Buzzer OFF
While(۱)
{
if(PINC.۰==۱) // check for YL-۶۹ module pin PC.۰ using bit
{
PORTB.۰=۱; // Buzzer on
}
else
{
PORTB.۰=۰; // Buzzer off
}
}
}
```


CarGeek.Live

CarGeek.Live

HDZ Series – IR PTZ Dome Cameras

HDZ302LIW/HDZ302LIK

Outdoor PTZ IR Ultra Low Light IP Cameras

The latest HDZ PTZ is a great addition to Honeywell's family of IP-based products. The High definition, True Day/Night WDR IR PTZ cameras provide extremely crisp video with up to 2 million effective pixels and 30x optical zoom models for continuous surveillance in both outdoor and indoor applications.

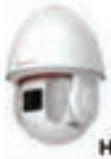

HD

HDZ302LIK

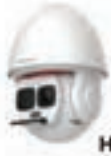

HD

HDZ302LIW

Superior Image Quality

- Full HD 1080p resolution, 25/30 fps image with a 1/1.9 in. 2 MP sensor
- True WDR 120 dB ensures glare-free images
- True Day/Night provides vivid colour images by day and clear black-and-white images at night with ICR
- Excellent low-light performance with 3D noise reduction, saving storage and bandwidth together with H.264 High Profile codec

Flexible Surveillance Solution

- 6.0-180 mm, F1.6-F4.8, 30x optical zoom lens with 360° continuous rotation for the flexibility to clearly view the target area with desired width and depth
- H.264 and MJPEG codec, triple stream support
- IR LEDs provide up to 150 m (492') HDZ302LIW, or 200 m (656') HDZ302LIK, of illumination in dimly lit or nighttime scenes (depending on scene reflectance)
- Smart IR technology provides even distribution of IR
- Waterproof (IP67) and IK10 vandal resistant camera housing (IK10 only for HDZ302LIK models)
- -40°C to 70°C (-40°F to 158°F) working temperature
- ONVIF Profile S compliant
- Security features include individual signed certificates and data encryption
- Cameras can be retrofitted on many existing DVR/NVR installations without requiring additional storage

Easy to Install and Use

- Built-in High PoE (Power over Ethernet) eliminates separate power supply and associated wiring; 24 V AC input where PoE power is unavailable
- Remote configuration, motorized zoom adjustments and auto focus through web client or from the NVR

Onboard Video Storage

- Supports up to 128 GB microSDHC (Class 10) card for local video storage when network is interrupted. Card not included.

FEATURES AND BENEFITS

The combination of the latest digital technology and advanced video processing makes HDZ ideally suited for large-scale surveillance in cities, roadways, airports, government facilities, schools and campuses, industrial environments and anywhere detailed surveillance is essential.

- IR distance, depending on scene reflectance:
  - HDZ302LIW: up to 150 m (492')
  - HDZ302LIK: up to 200 m (656')
- Ultra-low light performance
- 6.0-180 mm, F1.6-F4.8, 30x optical zoom lens
- 1/1.9 in. progressive scan image sensor
- Multiple, selectable compression formats (H.264/MJPEG)
- Excellent low light performance with down to 0 lux IRW (with IR LEDs on)
- Up to triple stream support
- Up to 25/30 fps at 1080p. Up to 50/60 fps at 720p
- True WDR 120 dB
- Auto tracking
- Rugged outdoor housing with IP67 Ingress protection and IK10 vandal resistance (only IK10 on HDZ302LIK)
- Electronic image stabilizer (EIS)
- On board camera storage: up to 128 GB micro SD card (not included)
- ONVIF profile S compliant
- Wiper (only HDZ302LIW models)

CarGeek.Live

CarGeek.Live

Outdoor PTZ IR Ultra Low Light IP Cameras

HDZ302LIW/HDZ302LIK

SPECIFICATIONS

	HDZ302LIW	HDZ302LIK
ELECTRICAL		
POWER SOURCE	24 VAC ± 25%, 3A and High PoE (Class 5)	
AC FREQUENCY	50/60 Hz	
POWER CONSUMPTION	24 W, 32 W (IR On)	24 W, 38 W (IR On)
MECHANICAL		
DIMENSIONS	Ø9.45 in. x 15 in. (Ø240 mm x 382 mm)	
PRODUCT WEIGHT	13.9 lb (6.3 kg)	
PACKAGE WEIGHT	18.5 lb (8.4kg)	
CONSTRUCTION MATERIAL	Aluminum	
CONSTRUCTION COLOUR	RAL9003 (White)	
WIPER MATERIAL	Silicone rubber	
ENVIRONMENTAL		
TEMPERATURE	-40°C to 70°C (-40°F to 158°F)	
RELATIVE HUMIDITY	Less than 90%, non-condensing	
WATERPROOF STANDARD	IP67 standard	
IMPACT RATING	NA	IK10
WIPER	Yes	No
IP SPECIFICATIONS		
VIDEO COMPRESSION	H.264 / MJPEG / MPEG4	
VIDEO STREAMING	Primary Stream: 1080p @ 30 fps/720p @ 60 fps Second Stream: D1/CIF @ 30 fps Third Stream: 720p/D1/CIF @ 30 fps	
VIDEO RESOLUTION	Up to 1920x1080p	

CarGeek.Live

CarGeek.Live

Outdoor PTZ IR Ultra Low Light IP Cameras

HDZ302LIW/HDZ302LIK

The camera can be configured to automatically detect and respond to events such as motion in the scene, alarm inputs, network failure, and/or camera tampering. Automated responses include: sending a notification through email, FTP, and/or HTTP; sending a still image of the event through email and/or FTP; and recording a video clip of the event to a configured microSDHC card. Setup can be done through a web client or from an NVR.

DIMENSIONS

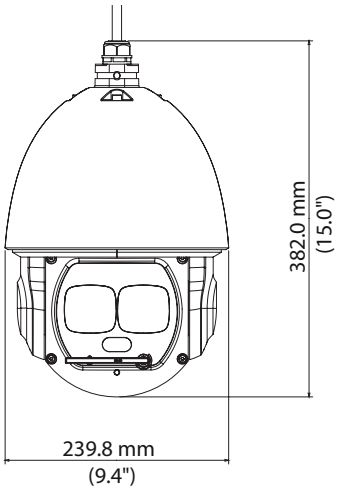

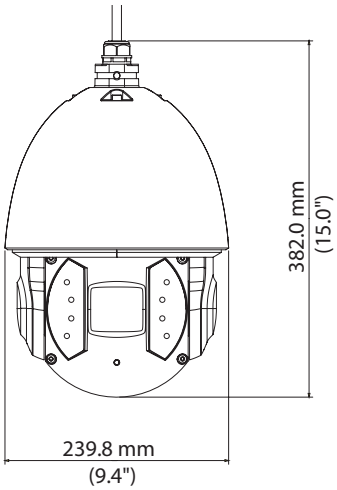

CarGeek.Live

CarGeek.Live

	HDZ302LIW	HDZ302LIK
CAMERA		
IMAGE SENSOR	1/1.9 in. Sony Progressive CMOS	
OPTICAL ZOOM	30x	
DIGITAL ZOOM	16x	
NUMBER OF PIXELS (H X V)	1920x1080 (1080p)	
SHUTTER WDR	120 dB	
S/N RATIO	> 50 dB (AGC Off)	
MINIMUM ILLUMINATION	0.005 lux colour/0.0005 lux B/W @ F1.6; 0 lux IR On	
IR LIGHT CONTROL	On (Zoom priority/Manual)/Off	
IR DISTANCE	Up to 150 m (492')	Up to 200 m (656')
FOCAL LENGTH	6 mm – 180 mm	
MAX APERTURE	F1.6 – F4.8	
FOCUS MODE	Manual/Auto/Semi-auto	
ANGLE OF VIEW	H: 51.2° – 2.3°	
WHITE BALANCE	Auto/Indoor/Outdoor/ATW/Manual	
AGC (GAIN CONTROL)	Auto (Max gain limit settings for Auto)/Manual	
IRIS CONTROL	Auto/Manual	
ELECTRONIC SHUTTER	1/1 to 1/30,000 sec	
BACKLIGHT COMPENSATION	BLC/HLC/WDR	
ELECTRONIC IMAGE STABILIZATION	On/Off	
DEFOG	On/Off	
DAY/NIGHT	Auto/Colour/BW	

CarGeek.Live

CarGeek.Live

DVR User Manual

The guide is tailored for H.264-100 FPS /120 FPS 4-channel digital video recorder.

All rights reserved.

CHAPTER 2 Panel Function

Please make sure DVR is powered off before you connect the DVR with other equipment.

Do not hot plug in!

2.1 Check the Accessories

When you receive the machine, please check accessories and make sure you have all the parts.

Normally, accessories include: a mouse, a power cable, a CD-ROM with 'Network Client' software and some screws for installing HDD.

You could use screwdriver and some screws to fix the HDD into DVR. The DVR can connect one HDD only.

2.2 Front Panel & Interface Terminals

The buttons on the Front Panel please refer to the entity. There might be slightly difference from below figures. You could contrast below figure to the entity for realizing the function of every button.

The Front Panel and interface terminal is shown as Fig2.1 Front Panel.

CarGeek.Live

CarGeek.Live

contrast below figure and the entity for realizing the function of every interface.

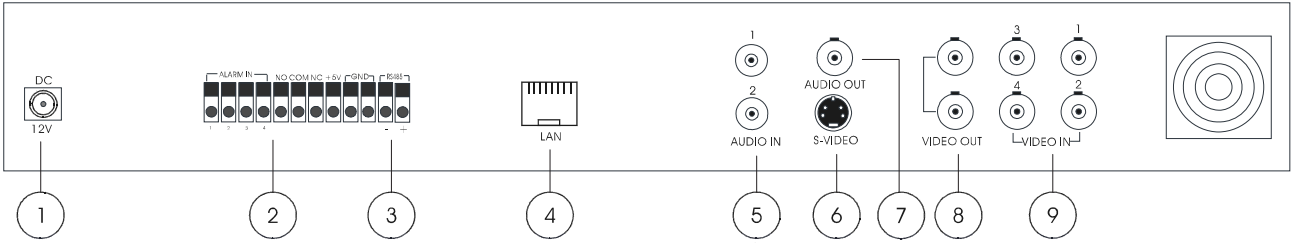

The Back Panel and interface terminal is shown as Fig2.2 Back Panel.

1	Power plug	2	Alarm in/alarm out
3	RS485	4	LAN port
5	Audio in 1-2	6	S-video output
7	Audio output	8	Video output
9	Video in 1-4		

Fig2.2 Back Panel

2.4 Remote Controller Introduction

2.4.1 Use Remote Controller

***Notice**: Please note that Remote Controller is not a standard part of this DVR. Your package might not include it.*

Steps of using the Remote Controller are described as below:

STEP1 Put the battery into the Remote Controller.

1. Open the battery cover of the Remote Controller.
2. Put into two AAA batteries whose model is 7 and make sure that they are not inserted upside down.
3. Put back the battery cover.

STEP2 Check the followings if the Remote Controller does not work.

- Whether the battery's anode and cathode are in the correct position or not.
- Whether the power of the battery is ran out or not.
- Whether there is barrier between the Remote Controller and DVR or not.

CarGeek.Live

CarGeek.Live

– Whether there are some signals which transmitted by other devices disturbing the Remote Controller or not.

***Notice**: If the possibilities above are excluded, please contact with vendor to change the Remote Controller.*

2.4.2 Facie of Remote Controller

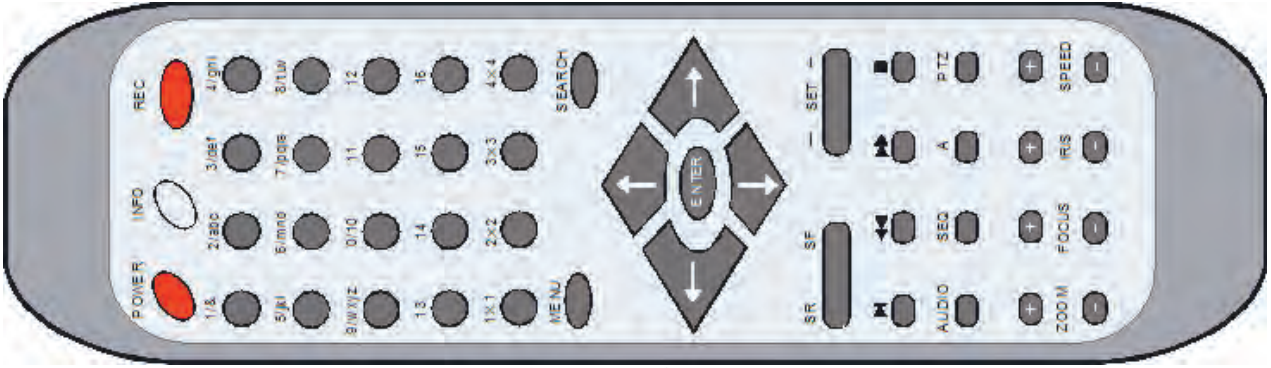

Fig2.3 Remote Controller

The entire facie of the Remote Controller is shown in Fig2.3 Remote Controller.

All buttons on the Remote Controller describes as below table. You could use "**A**" button on the Remote Controller to switch the input mode.

Button	Name	Description
POWER	POWER	Power Button Press the button to shutdown the DVR.
REC	REC	Record Button If the DVR does not record, press the button to start recording. If the DVR is recording, press the button to stop recording.
INFO	INFO	Information Button Press the button to display state information of the DVR on the screen.

CarGeek.Live

CarGeek.Live

Button	Name	Description
	1-16	Number Buttons These number buttons are used for selecting channels and other functions.
1×1	1X1	Full-screen display mode Press the button to display the picture of single channel.
2×2	2X2	Four-screen display mode Press the button to display the picture of four channels. Press "**1X1**" button in four-screen display mode to enter the channel 1.
3×3	3X3	Nine-screen display mode Press the button to display the picture of nine channels. Press "**1X1**" button in nine-screen display mode to enter the channel 1.
4×4	4X4	Sixteen-screen display mode Press the button to display the picture of sixteen channels. Press "**1X1**" button in sixteen-screen display mode to enter the channel 1.
MENU	MENU	Menu button Press the button to enter the main menu (referred Fig3.2 Main Menu). Otherwise press the button to return the previous menu or exit the menu.
SEARCH	SEARCH	Search button Press the button to enter to recording search page.
	Upward	Up button Press the button to upward move the cursor.
	Leftward	Left button Press the button to leftward move the cursor.
	Rightward	Right button Press the button to rightward move the cursor.
	Downward	Down button Press the button to downward move the cursor.
SR SF	SR SF	Play for single frame button Press the left SR to go back by single frame. Press the right SF to go forward by single frame.
— SET +	-SET+	Switch for channel button Press the button to switch the channel one by one. "**-**" is used to display next bigger number channel, and "**+**" is used to display next smaller number channel. You also can switch the channel by pressing number buttons.
	Play	Play and Pause button Press the button to play record. Press the button once again to pause record.

CarGeek.Live

Button	Name	Description
	Fast backward	Fast reverse button Press the button to backward play the record. There are three backward multiple to choose: 2X, 4X, 8X.
	Fast forward	Fast forward button Press the button to forward play the record. There are three forward multiple to choose: 2X, 4X, 8X.
	Stop	Stop button: Press the button to stop playing record.
AUDIO	Audio switch	Audio switch button Press the button to switch the audio of the channel.
SEQ	SEQ	Sequence Button Press the button to make DVR display channels in turn.
A	A	A Button Press the button to switch the mode of font form.
PTZ	PTZ	PTZ button Press the button to enter the PTZ mode.
ZOOM	Zoom+/-	Zoom button Control the Fast Speed Dome to zoom-in and zoom out.
FOCUS	FOCUS+/-	FOCUS button Control the focus of the Fast Speed Dome.
IRIS	IRIS+/-	Aperture button Control the input lightness of theFast Speed Dome.

CarGeek.Live
CarGeek.Live

CarGeek.Live

Button	Name	Description
+ SPEED −	SPEED+/-	SPEED- button Control the rotational speed of the Fast Speed Dome.

The following table shows all letters which number buttons correspond.

Number Button	Corresponding Letter	Number Button	Corresponding Letter
1	().@<>	2	ABC/abc
3	DEF/def	4	GHI/ghi
5	JKL/jkl	6	MNO/mno
7	PQRS/pqrs	8	TUV/tuv
9	WXYZ/wxyz		

CarGeek.Live

CarGeek.Live

CHAPTER 3 Basic Operation Guide

3.1 How to Start DVR

***Notice**: Before you power on the machine, please make sure the power input of DVR is eligible for local power supply.*

If the power indicator light is off, please do as the following to start DVR:

STEP1 Connect DVR to AC adaptor and plug in.
STEP2 Turn on the DVR.
STEP3 Wait for DVR to initialize.
After the DVR is powered on, 'STARTING……' appears on the screen, which indicates DVR is initializing. When 'WELCOME' is displayed, you have been in live display mode. You could press "**Menu**" button to enter the Main Menu.

The symbols which are displayed on the screen are explained as following table.

Symbol	Meaning	Symbol	Meaning
LIVE	Live state	REC	Manual record
A	Sensor record	M	Motion record
DISK	Ratio of using HDD	V-LOSS	Video loss

3.2 Main Menu Setting

Steps of entering the Main Menu are described as below:

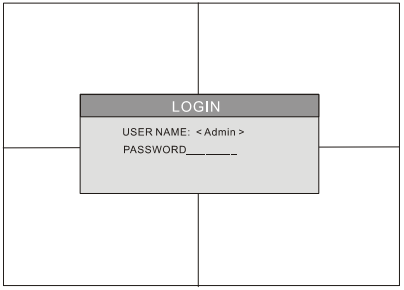

Fig3.1 Login

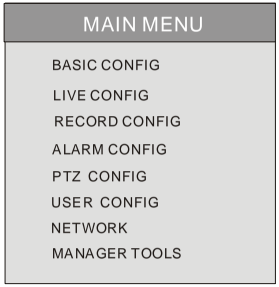

Fig3.2 Main Menu

STEP1 Press "**Menu**" button and input username and password (referred Fig3.1 Login), you will see the Main Menu

CarGeek.Live

CarGeek.Live

(referred Fig3.2 Main Menu).

STEP2 Press "**Up**", "**Down**", "**Right**" and "**Left**" buttons to move cursor, selection highlighted by yellow.

STEP3 Press "**Enter**" key to enter the sub-menu. And press "**Menu**" key to get back to Main Menu when you use the front panel to operate.

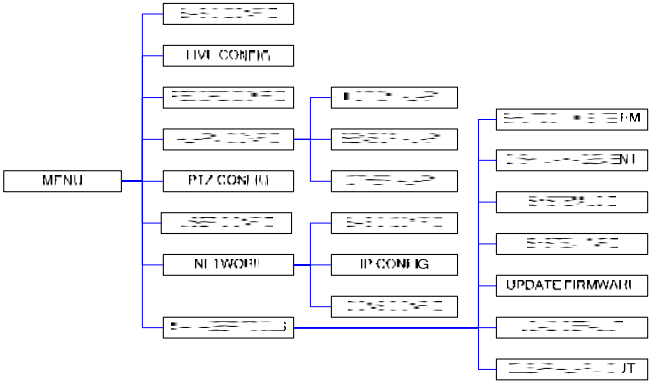

The structure of the main menu is shown in Fig3.3.

CarGeek.Live

Fig3.3 Structure of Main Menu

3.2.1 Basic Configuration

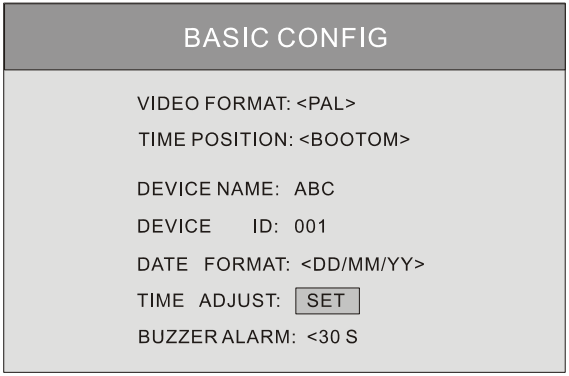

Fig3.4 Basic Configuration

Basic Configuration menu is shown as **Fig3.4 Basic** Configuration.

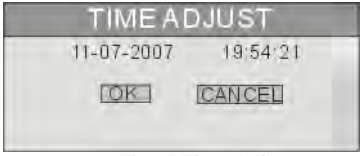

Fig3.5 Time Adjust

1. VIDEO FORMAT

After you enter the Basic Configuration menu, you need to set the video format. There are two options to choose: NTSC and PAL.

STEP1 Press "**Up**", "**Down**", "**Left**" and "**Right**" buttons to move the cursor manually.
STEP2 Press "**Enter**" key to change the video format.

2. TIME POSITION

You could set position of displaying time. There are three options to choose:

- TOP: Time is displayed on top of the screen.
- BOTTOM: Time is displayed at the bottom of the screen.
- NO: Do not display time on the screen.

3. DVR NAME

CarGeek.Live
CarGeek.Live

CarGeek.Live

پنل پرینتر بدون صفحه نمایش

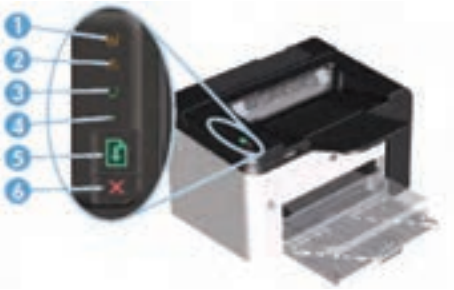

شکل ۸۶ یک نمونه پرینتر لیزری که فاقد صفحه نمایش می‌باشد را نشان داده است. چراغ‌های این پنل مطابق جدول ۹ شرح داده شده است.

جدول ۹

۱	اخطار تونر
۲	چراغ اخطار
۳	آماده بودن دستگاه
۴	مشغول بودن دستگاه
۵	کلید پرینت یا استارت
۶	کلید توقف یا Cancel

شکل ۸۶ـ نمای پنل یک پرینتر لیزری

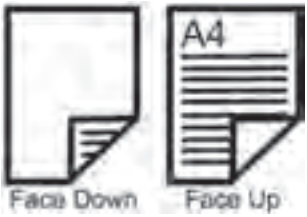

طریقه قرار دادن سند در ADF: نحوه قرار گرفتن سند در سینی ADF معمولاً روی سینی به صورت شماتیک نشان داده می‌شود. Face Up یعنی نوشته‌ها رو به بالا باشند و Face down یعنی نوشته‌ها رو به پایین باشند.

شکل ۸۷ـ جهت قرار گرفتن سند در سینی ورودی

محتویات دفترچه راهنمای اصلی

بخشی از محتویات دفترچه راهنمای اصلی دستگاه عموماً شامل موارد زیر می باشد:

اطلاعات ایمنی

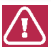

در این بخش نکات مربوط به ایمنی و اخطارهایی در خصوص ولتاژ مورد نیاز دستگاه برای روشن کردن آن، محافظت از چشم هنگام باز کردن درب داخلی دستگاه‌های لیزری، داغ بودن بخش پخت دستگاه و سنگینی دستگاه داده شده است. به‌عنوان مثال در مورد حمل و نقل دستگاه به مواردی مانند زیر اشاره می‌شود:

۱ دستگاه خاموش شود.

۲ کابل برق از پریز جدا شود.

۳ قطعات جانبی اختیاری مانند سینی‌ها و کاست‌های کاغذ اضافی از دستگاه جدا شوند.

CarGeek.Live

CarGeek.Live

آشنایی با دستگاه

در این بخش معمولاً اطلاعات کاملی از مشخصات دستگاه داده می‌شود. این اطلاعات عموماً شامل موارد زیر می‌باشد:

۱ معرفی منابع اینترنتی برای دانلود درایور و دریافت پشتیبانی و رجیستر نمودن سریال دستگاه.

۲ تشریح مکان مناسب و فضای مورد نیاز جهت نصب دستگاه.

اطلاعات تکمیلی دستگاه

در این بخش چگونگی نصب قطعات انتخابی و اختیاری شرح داده می‌شود. به‌عنوان مثال کارت حافظه، برد یا کاست اضافی. این قطعات داخل کارتن دستگاه نیست و به‌صورت جداگانه با دستگاه فروخته می‌شوند. لزوماً همه دستگاه‌ها این قطعات اضافی را ندارند.

روش‌های استفاده بهینه از دستگاه

در این بخش شرح داده می‌شود که چگونه از کاغذهای یک بار استفاده شده دوباره استفاده شود و یا اینکه تنظیمات دستگاه برای POWER SAVER توضیح داده می‌شود تا در استفاده انرژی صرفه‌جویی گردد. همچنین در خصوص استفاده دوباره از مخزن‌های مواد مصرفی و چگونگی مراحل این‌کار توضیح داده می‌شود.

■ جدول سایز کاغذ

جدول ۱۰ چند نمونه سایز کاغذ را نمایش می‌دهد.

جدول ۱۰

Legal Size (۲۱.۵۹ *۳۵.۵۶ cm)
Letter Size (۲۱.۵۹ * ۲۷.۹۴ cm)
A۳ Size (۲۹.۷ * ۴۲ cm)
A۴ Size (۲۱ * ۲۹.۷ cm)
A۵ Size (۱۴.۸۵ * ۲۱ cm)

طریقه قرار گرفتن اسناد در سینی ورودی کاغذ در دو جهت می باشد.

جهت قرار گرفتن سند در سینی ورودی

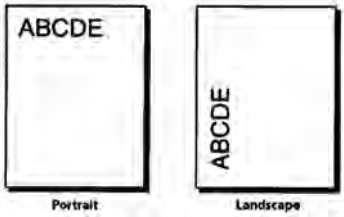

۱ Portrait: سند از طول در سینی ورودی گذاشته می شود و بیشتر برای اسکن اسناد سایز A۴ در اسکنرهای سایز A۳ جهت بالا بردن سرعت اسکن از طریق کم شدن میزان حرکت کاغذ در سیستم تصویربرداری استفاده می شود.

۲ Landscape: سند از عرض در سینی ورودی گذاشته می شود،شکل ۸۸.

شکل ۸۸ ـ جهت قرار گرفتن سند در سینی ورودی

CarGeek.Live

CarGeek.Live

وضوح و عمق تصویر اسکنرها

■ **Dpi (Dot per inch)** چیست؟

Dpi مقیاس اندازه‌گیری دقت اسکنر است که توسط تعدادی از سنسورهای موجود در یک سطر (جهت X نرخ نمونه‌برداری) از CCD با دقت مضاعف موتور Stepper (جهت Y نرخ نمونه برداری) مشخص می‌گردد.

مدل‌های مختلف اسکنر دارای دقت وضوح تصویر و شفافیت متفاوتی می‌باشند. اکثر اسکنرهای مسطح دارای حداقل وضوح تصویر ۳۰۰ dpi × ۳۰۰ dpi می‌باشند که حداقل استاندارد لازم برای اسکنرها به حساب می‌آید. dpi در اسکنرها با تعداد سنسورهای موجود در هر سطر و هر ستون از CCD اندازه‌گیری می‌شود.

■ دقت موتور در حرکت نیز بر کیفیت نهایی دستگاه مؤثر است. شفافیت و وضوح تصویر به لنز و کیفیت منبع روشنایی اسکنر نیز بستگی دارد. اسکنرهای مجهز به لامپ زنون، کیفیت و وضوحی بیشتر را در مقایسه با اسکنرهای فلورسنتی نتیجه می‌دهند.

■ عمق تصویر در واقع پروسه‌ای است که توسط نرم‌افزار اضافه می‌شود. در این پروسه، پیکسل‌های اضافی توسط نرم‌افزار، مابین پیکسل‌های واقعی اسکن‌شده قرار داده می‌شود. این پیکسل‌های اضافه به‌طور متوسط در بین تک‌تک پیکسل‌های قبلی قرار می‌گیرند. برای مثال اگر رزولوشن سخت‌افزاری یک اسکنر ۳۰۰×۳۰۰ باشد و عمق تصویر ۶۰۰×۶۰۰، نرم‌افزار مربوطه این قابلیت را دارد که در کنار نقاط سطرها و ستون‌های اسکن‌شده توسط دستگاه، یک پیکسل اضافه کند.

■ خصوصیت دیگری که بر کیفیت اسکنرها مؤثر است عمق بیت یا Bit depth است که با Color depth یا عمق رنگ نیز شناخته می‌شود. این مقدار، نمایانگر عددی است که تعداد رنگ‌های قابل درک توسط اسکنر مربوطه را مشخص می‌کند. حداقل عدد لازم برای ایجاد تمام رنگ‌ها در یک اسکنر ۲۴ بیت است. تمامی اسکنرهای رنگی بازار حداقل از این عدد جهت دریافت و ذخیره تصاویر با رنگ واقعی برخوردار هستند. در برخی مدل‌ها نیز عمق رنگ‌های ۳۰ و ۳۶ مشاهده می‌شود.

کار عملی پیشنهادی

آشنایی با قطعات بخش فکس دستگاه‌های چهارکاره

هدف: کسب مهارت شناسایی اجزاء و تشریح عملکرد قطعات بخش فکس دستگاه چهارکاره لیزری

مواد و ابزار مورد نیاز: دستگاه چهارکاره لیزری، دفترچه راهنمای سرویس دستگاه، رایانه، اینترنت، لوازم التحریر.

مراحل کار:

۱ دستگاه چهارکاره موجود در کارگاه را بررسی نمایید. آیا دارای گوشی است؟

۲ با توجه به دفترچه راهنمای سرویس دستگاه جای برد تلفن دستگاه را مشخص کنید. **نکته:** با شناسایی محل نصب سیم تلفن خط به دستگاه می‌توانید جای برد را مشخص کنید.

۳ روی پنل دستگاه چه کلیدهایی برای بخش فکس تعبیه شده است. نام آنها و عملکرد هر کدام را بنویسید.

.....

.....

CarGeek.Live

CarGeek.Live

PC FAX: این قابلیت به ما اجازه می‌دهد که فکس‌های دریافتی خود را بدون پرینت از فکس در کامپیوتر خود ذخیره مشاهده و ذخیره کنیم و در صورت نیاز از آن پرینت بگیریم. به این ترتیب از هر فکس دریافتی که دوست داشته باشیم در صورت نیاز پرینت می‌گیریم و بقیه را در کامپیوتر خود ذخیره می‌کنیم. در هنگام ارسال هم می‌توانید بدون پرینت گرفتن از فایلی که می‌خواهید فکس کنید آن را مستقیماً از کامپیوتر با کیفیت عالی ارسال کنید. بدین شکل هم در مصرف کارتریج و تونر دستگاه خود صرفه‌جویی کرده‌اید و هم در مصرف کاغذ، از طرفی هم می‌توانید تمام اسناد خود را به شکل فایل در کامپیوتر نگهداری و بایگانی کنید و هر وقت که لازم بود از آنها پرینت بگیرید یا به آنها رجوع کنید.

فعالیت پیشنهادی

با مراجعه به رسانه‌های معتبر در مورد PC FAX جست‌وجو کرده و گزارشی تهیه کنید و آن را در کارگاه ارائه دهید.

راهنمای ساده کار با دستگاه فکس

نحوه دریافت فکس به‌صورت دستی:

۱ پس از برداشتن گوشی مخاطب اعلام می‌دارد که دستگاه فکس خود را جهت دریافت فکس استارت نمایید.
۲ دکمه استارت دستگاه را می‌زنیم. روی نمایشگر پیام ۱ـ ارسال و ۲ـ دریافت ظاهر می‌شود.
۳ عدد ۲ را زده و ENTER را فشار می‌دهیم.
۴ گاهی پس از زدن کلید استارت بدون پرسش دستگاه به حالت دریافت می‌رود.

نحوه ارسال فکس:

۱ سند را در ADF قرار می‌دهیم.
۲ از طریق گوشی یا کلید بلندگو، شماره مقصد را می‌گیریم.
۳ اگر دستگاه طرف مقابل روی حالت دریافت اتوماتیک تنظیم شده باشد، پس از شنیدن بوق فکس کلید استارت دستگاه را می‌زنیم.
۴ در صورتی که طرف مقابل تلفن را پاسخ دادند، درخواست می‌کنیم که کلید استارت دستگاه فکس خود را بزنند و پس از شنیدن بوق فکس، کلید استارت را می‌زنیم.

عیب‌یابی دستگاه: هنگام مراجعه برای تعمیر یک دستگاه چهارکاره انجام مراحل زیر به‌عنوان پیش نیاز، پیشنهاد می‌گردد:

۱ گرفتن شرح حال مشکل دستگاه از کاربر(User) دستگاه.
۲ توجه به پیغام روی صفحه نمایش کمک زیادی برای عیب‌یابی سریع می‌کند.
۳ قبل از باز کردن دستگاه، دفترچه یا فایل راهنمای سرویس دستگاه را تهیه نمایید.
۴ ابزار مناسب برای تست و بازکردن دستگاه را از قبل، پیش‌بینی و تهیه کنید.

عیب‌یابی در بخش چاپ:

۱ از یک سند با کیفیت بالا، یک کپی بگیرید.

CarGeek.Live

CarGeek.Live

در حالت تست کپی هم بخش پرینت دستگاه چک می‌شود هم بخش اسکنر دستگاه.
۲ در صورت خوب نبودن کیفیت خروجی ایراد می‌تواند از بخش چاپ، یا بخش اسکنر باشد.
۳ برای عیب‌یابی دقیق‌تر می‌توانیم یک پرینت از کامپیوتر بفرستیم و کیفیت آن را با کپی مقایسه کنیم. در صورت بالا بودن کیفیت پرینت ارسالی از رایانه مشخص می‌گردد که ایراد در بخش اسکنر است.
۴ در این حالت بخش اسکنر سرویس و بررسی می‌گردد.

نکات زیر را هنگام عیب‌یابی در نظر بگیرید:
۱ در صورت داشتن چاپ و پرینت سیاه در اولین مرحله مواد مصرفی، شامل کارتریج و درام یونیت را تعویض نمایید.
۲ در صورت گرفتن چاپ سفید، ممکن است پودر تونر در کارتریج تمام شده باشد. پس ابتدا مواد مصرفی را تعویض نمایید.
۳ در صورت کشیدن کاغذ به‌صورت چندتایی، ابتدا کشوی کاغذ را باز کرده، کاغذها را به‌صورت دسته‌ای برگ بزنید و مجدداً مرتب کنید و نگهدارنده‌های داخل کاست را تنظیم نمایید.

عیب‌یابی بخش فکس:
در صورت عدم ارسال و دریافت فکس، موارد زیر را بررسی کنید:
۱ وصل بودن خط تلفن را بررسی نمایید.
۲ سیم‌های خط و گوشی را چک کنید که به سوکت درست وصل شده باشد و جابه‌جا نباشد.
۳ اشکالاتی مانند عدم تنظیم سایز کاغذ و دیگر مشکلات در بخش چاپ می‌تواند مانع دریافت فکس شود.
۴ نویز روی خط تلفن نیز می‌تواند از عوامل عدم دریافت فکس باشد.
۵ مشکلات مکانیکی بخش اسکنر، از قبیل ضعیف‌بودن قطعات کششی ADF می‌تواند مانع ارسال فکس شود.

عیب‌یابی الکترونیکی

روشن نشدن دستگاه
۱ در صورت روشن نشدن دستگاه ابتدا کابل و پریز برق را چک کنید.
۲ در صورت سالم بودن کابل و داشتن ولتاژ در پریز برق، برد منبع تغذیه (Power) را از دستگاه جدا کرده و با اهم‌متر بررسی نمایید.
۳ معمولاً در ورودی فیوز ۳٫۱۵ آمپری وجود دارد که در اثر نوسان برق می‌سوزد و با تعویض فیوز مشکل برطرف می‌شود. قطعات سوخته معمولاً سیاه شده و مشخص هستند.
۴ ممکن است روشن نشدن دستگاه به برق اصلی یا برد پنل و صفحه نمایش دستگاه مربوط باشد که نیاز به بررسی بیشتر دارد.

سوختن برد فکس
در صورت زدن سیم خط تلفن به برق برد فکس می‌سوزد.
در این حالت قطعاتی مانند فیوزها، دیودها و مقاومت‌ها می‌سوزند که باید تعویض شوند.

CarGeek.Live

CarGeek.Live

جدول ۱۱ـ مقایسه مشخصات دستگاه‌های فکس CANON,BROTHER

مدل دستگاه	BROTHER FAX ـ۲۸۴۰	CANON L۱۷۰
سرعت مودم	۳۳/۶ kbps	۳۳/۶ kbps
حافظه شماره‌گیری	۲۰۰	۱۰۰
سرعت چاپ	۲۰PPM	۱۸PPM
پرینتر	دارد	دارد
سرعت کپی	۲۰CPM	۱۲CPM
ظرفیت کاست	۲۵۰	۱۵۰
ظرفیت ADF	۱۰۰برگ	۳۰برگ
PC FAX	دارد	ندارد
گوشی	دارد	دارد
ظرفیت کارتریج	۱۲۰۰/۲۶۰۰	۲۱۰۰
ظرفیت درام	۱۲,۰۰۰	۲۱۰۰
مدت زمان گارانتی	۳ سال	۱ سال
کاست	داخل دستگاه	خارج دستگاه
کاست تک برگی	دارد	ندارد
وزن دستگاه	۷/۹ Kg	۸/۸ Kg
قیمت دستگاه (تومان)	xxxxxxxxx	----------
قیمت کارتریج فابریک (تومان)	xxxxxxx	----------

CarGeek.Live

CarGeek.Live

مقایسه مشخصات دستگاه‌های فکس ××××××××

مدل دستگاه		BROTHER MFC _L۲۷۰۰DW	BROTHER FAX _۲۸۴۰
فکس	سرعت مودم	۳۳/۶ kbps	۳۳/۶ kbps
	دریافت فکس دابلکس	دارد ـ اتوماتیک	ندارد
	کلید حافظه سریع	۸ کلید	۲۲ کلید
	ارسال گروهی	۲۰ گروه	۸ گروه
	حافظه شماره‌گیری	۲۰۰	۲۰۰
	Broadcasting	۲۵۸	—
	حافظه دریافت فکس	۴۰۰ صفحه	۴۰۰ صفحه
	سرعت چاپ	۲۶PPM	۲۰PPM
پرینتر		دارد ـ دابلکس اتوماتیک	
کپی	سرعت کپی	۲۶PPM	۲۰PPM
	کیفیت کپی	۶۰۰*۶۰۰dpi	۱۲۰۰*۶۰۰dpi
	تکرار کپی	۹۹	۹۹
اسکنر		دارد ـ رنگی	ندارد
PC FACX		دارد	ندارد
گوشی		ندارد	دارد
مواد مصرفی	ظرفیت کارتریج	۱۲۰۰_۲۴۰۰ برگ	۱۲۰۰_۲۶۰۰ برگ
	ظرفیت درام	۳ سال	۳ سال
مدت زمان گارانتی		۳ سال	۳ سال
قیمت (ریال)*		xxxxxxxxx	xxxxxxxxx

راه‌اندازی و تعمیر سامانه‌های هوشمند تلفیقی

الگوی انتخابی: تعمیرات نرم‌افزاری و سخت‌افزاری لپ‌تاپ

علائم خرابی در لپ‌تاپ:

- **خرابی شارژر**: روشن نشدن دستگاه، شارژ نشدن دستگاه، خاموش شدن دستگاه بعد از مدت زمان کمی
- **خرابی باتری**: روشن نشدن دستگاه حتی به همراه شارژر، شارژ نشدن دستگاه، خاموش شدن دستگاه بعد از زمان کمی
- **خرابی ODD**: نصب نشدن ویندوز، نخواندن و یا کند خواندن DVD، CD، بوت نشدن دستگاه توسط ODD، هنگ دستگاه

CarGeek.Live

CarGeek.Live

- **خرابی HDD:** نصب نشدن ویندوز، از بین رفتن اطلاعات، سرعت پایین در بوت دستگاه، بوت نشدن دستگاه، هنگ دستگاه در مرحله اول بوت ریست لحظه‌ای دستگاه
- **خرابی Wifi:** متصل نشدن به اینترنت، پیدا نکردن بوق تلفن و تصویر نداشتن دستگاه
- **خرابی Keyboard:** عمل نکردن تمامی کلیدها و یا عده‌ای از آنها جدا شدن یک کلید از صفحه، ایراد ظاهری در کلیدها به‌خاطر ضربه و یا حرارت
- **خرابی LCD:** سوختگی پیکسل، ایجاد خط سیاه، شکستگی کامل و نداشتن نور
- **خرابی LED:** شکستگی کامل، روشن شدن لامپ و نداشتن Data
- **خرابی مادربرد:** نصب نشدن ویندوز، روشن نشدن دستگاه، شارژ نشدن دستگاه، خاموش شدن دستگاه، کند شدن شدید دستگاه، عمل نکردن کلیدها، تصویر نداشتن دستگاه، ایجاد تصویر تنها در خروجی مانیتور، پرش تصویر و به‌هم ریختگی رنگ تصویر
- **خرابی RAM:** نصب نشدن ویندوز، اشکال در نصب نرم‌افزارها و تصویر نداشتن دستگاه

تجهیزات اضافی تبلت:

علاوه بر باتری و CPU، اجزای دیگر در یک تبلت معمولی وجود دارند که عبارت‌اند از:

- شتاب سنج
- پردازنده‌های گرافیک
- Wifi یا تراشه‌های تلفن همراه و آنتن
- بلندگو
- حسگر دوربین، لنز و تراشه‌ها
- ژیروسکوپ
- حافظه مبتنی بر فلش
- پورت USB و منبع تغذیه
- تراشه کنترل‌کننده صفحه نمایش لمسی

شتاب‌سنج و ژیروسکوپ به تبلت در تعیین جهت تبلت کمک می‌کند تا نمایشگر گرافیک آن تصاویر را به‌صورت افقی یا عمودی نشان بدهد.
پردازشگر گرافیک یا GPU برای تولید تصاویر مستقل عمل می‌کند.
Wifi یا تراشه‌های تلفن همراه به شما امکان اتصال به شبکه‌های رایانه‌ای را می‌دهد.
تبلت‌ها ممکن است دارای گیرنده بلوتوث هم باشند.
در تبلت به دلیل کمبود فضا فن وجود ندارد.

صفحه لمسی: صفحات لمسی که بین تعمیرکاران به تاچ (touch) معروف است، دارای فناوری جدیدی می‌باشد که در کل به دو بخش مقاومتی و لمسی خازنی تقسیم‌بندی می‌شوند. در صفحات مقاومتی، دو لایه نازک به فاصله بسیار کم روی همدیگر قرار دارند و این دولایه هیچ‌گونه تماسی با هم ندارند. در فناوری لمسی خازنی، شبکه‌ای بسیار نازک از الکترودها به‌صورت رشته‌هایی در ردیف‌های عمودی و افقی قرار گرفته‌اند و در هر نقطه‌ای که همپوشانی صورت بگیرد، یک خازن تشکیل خواهد شد و باعث تغییر ولتاژ شده و از این طریق، فرمان صادر خواهد شد.

دوربین‌ها: امروزه اکثر تبلت‌ها و گوشی‌های تلفن همراه یک الی سه دوربین برای تصویربرداری و عکاسی و کاربردهای دیگر مثل پرداخت قبض از طریق بارکد و QR code خوان دارند. یکی از موارد بسیار مهم برای خریدار و کاربر تبلت و گوشی‌های تلفن همراه، کیفیت دوربین‌ها می‌باشد که این کیفیت براساس تعداد پیکسل‌های آن دوربین‌ها سنجیده می‌شوند. به‌طور کلی یک دوربین از حسگر، لنز، دیافراگم و نرم‌افزار تشکیل شده است.

CarGeek.Live

CarGeek.Live

فصل ۵

ایمنی، بهداشت و ارگونومی

CarGeek.Live

CarGeek.Live

علائم ایمنی

رنگ‌های ایمنی				
رنگ	قرمز	زرد	سبز	آبی
معنی	ایست، ممنوع	احتیاط احتمال خطر	بدون خطر، کمک‌های اولیه	علائم پیشنهادی راهنمایی
رنگ زمینه	سفید	سیاه	سفید	سفید
رنگ علائم	سفید	سیاه	سفید	سفید
مثال‌های کاربردی	علائم ایست، اضطراری، خاموش، علائم ممنوع، مواد آتش‌نشانی	اشاره و تذکر خطر (مثلاً آتش، انفجار، تابش)، اشاره و تذکر موانع (مثلاً گودال و برآمدگی)	مشخصه راه نجات و خروجی اضطراری، کمک‌های اولیه و ایستگاه‌های نجات	موظف به استفاده از تجهیزات ایمنی شخصی، محل کیوسک

علائم پیشنهادی

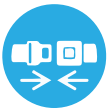	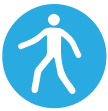	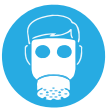	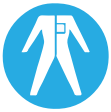	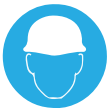	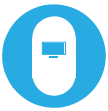	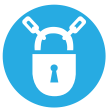
باید از کمربند ایمنی استفاده شود	عابرپیاده باید از این مسیر استفاده کند	باید از ماسک ایمنی استفاده شود	باید از لباس ایمنی استفاده شود	باید از کلاه ایمنی استفاده شود	باید از ماسک جوشکاری استفاده شود	باید قفل شود
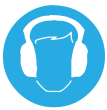	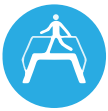	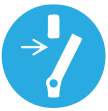	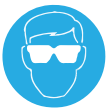	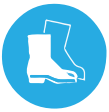	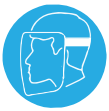	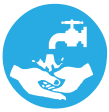
باید از گوشی محافظ استفاده شود	باید از پل استفاده‌شود	قبل از شروع به کار قطع کنید	باید از عینک حفاظتی استفاده شود	باید کفش ایمنی بپوشید	باید از ماسک محافظ استفاده شود	باید همه دست‌ها شسته شود

علائم نجات در مسیرهای فرار و خروجی‌های اضطراری

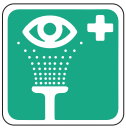	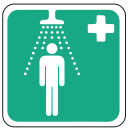	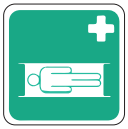	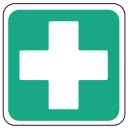	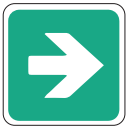
تجهیزات شستشوی چشم	دوش اضطراری	برانکارد	کمک‌های اولیه	اطلاعات‌مسیرکمک‌های اولیه،مسیرهای فرار و خروجی‌های اضطراری
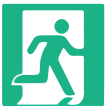	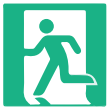	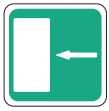	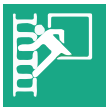	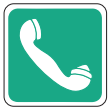
خروجی اضطراری/ مسیر فرار			پنجره اضطراری خروج نردبان فرار	تلفن اضطراری

CarGeek.Live

CarGeek.Live

علائم ایمنی حریق و علائم اضافی					
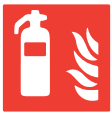	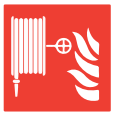	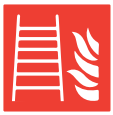	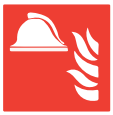	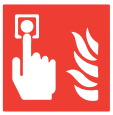	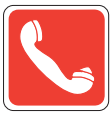
کپسول آتش‌نشانی	قرقره شیلنگ آتش‌نشانی	نردبان اضطراری حریق	کلاه آتش‌نشانی	کلید هشدار حریق	تلفن اضطراری حریق

علائم ممنوع					
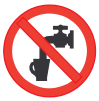	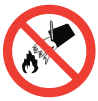	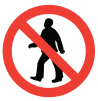	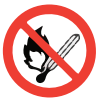	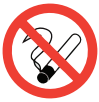	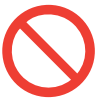
این آب خوردنی نیست	خاموش کردن با آب ممنوع	عبور عابر پیاده ممنوع	کبریت، شعله و سیگار کشیدن ممنوع	سیگار کشیدن ممنوع	ممنوع
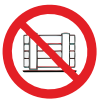	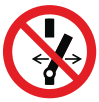	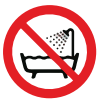	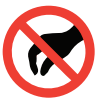	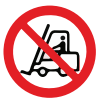	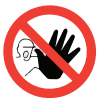
گذاشتن یا انبار کردن ممنوع	وصل کردن ممنوع	کاربرد این دستگاه‌ها در وان حمام، دوش یا ظرف‌شویی ممنوع	دست زدن و تماس ممنوع	برای وسایل نقلیه بالابر ممنوع	ورود افراد متفرقه ممنوع
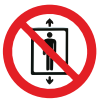	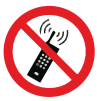	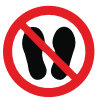	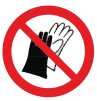	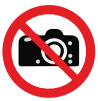	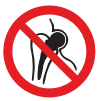
حمل نفر ممنوع	استفاده از تلفن همراه ممنوع	ورود به محوطه ممنوع	پوشیدن دستکش ممنوع	عکس‌برداری ممنوع	ممنوعیت دسترسی برای افرادی که در بدن ایمپلنت‌های فلزی دارند

CarGeek.Live

CarGeek.Live

علائم هشدار					
هشدار، مواد رادیواکتیو یاپرتو یونیزه‌کننده	هشدار، مواد خورنده	هشدار، مواد سمی	هشدار نسبت به مواد منفجره	هشدار نسبت به مواد آتش‌زا	هشدار قبل از نقطه خطر
هشدار، مواد آتش‌زا	هشدار، تابش لیزری	هشدار، لبه‌های برنده	هشدار، ولتاژ الکتریکی خطرناک	هشدار، رفت و آمد بالابر	هشدار، بارهای آویزان و معلق
هشدار، سرما	هشدار، خطر مرگ	هشدار، خطوط سقوط	هشدار، نسبت به زمین خوردن و گیر کردن	هشدار، میدان مغناطیسی	هشدار، پرتوهای غیریونی‌کننده و الکترومغناطیس
هشدار، خطر پرس شدن	هشدار، خطر سرخوردن	هشدار، آسیب‌دیدگی دست	هشدار، خطر باتری	هشدار، کپسول‌های گاز	هشدار، سطوح داغ

CarGeek.Live

CarGeek.Live

لوزی خطر

قرمز

خطرات آتش‌سوزی نقطه اشتعال

۴ـ زیر ۷۳ درجه فارنهایت
۳ـ زیر ۱۰۰ درجه فارنهایت
۲ـ زیر ۲۰۰درجه فارنهایت
۱ـ بالای ۲۰۰ درجه فارنهایت
۰ـ نمی‌سوزد

آبی

واکنش‌پذیر

۴ـ مرگبار
۳ـ خیلی خطرناک
۲ـ خطرناک
۱ـ باخطر کم
۰ـ نرمال

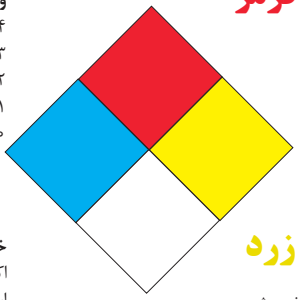

زرد

واکنش‌پذیری

۴ـ ممکن است منفجر شود
۳ـ ممکن است در اثر حرارت و شوک منفجر شود
۲ـ تغییرات شیمیایی شدید
۱ـ در اثر استفاده از حرارت ناپایدار می‌گردد
۰ـ پایدار است

سفید

خطرات خاص

اکسید کننده OX
اسیدی ACID
قلیایی ALK
خورنده COR

تشریح راهنمای لوزی خطر

بهداشت	قابلیت اشتعال	واکنش‌پذیری
نحوه حفاظت	**قابلیت سوختن**	**قابلیت آزاد کردن انرژی**
۴ـ حفاظت کامل و استفاده از دستگاه‌های تنفسی	۴- قابلیت اشتعال بالا	۴ـ ممکن است تحت شرایط عادی منفجر شود
۳ـ حفاظت کامل و استفاده از دستگاه‌های تنفسی	۳- تحت شرایط معمولی مشتعل می‌گردد	۳ـ ممکن است در اثر حرارت و شوک منفجر شود
۲- از دستگاه تنفسی همراه ماسک کامل صورت استفاده گردد	۲- با حرارت ملایم مشتعل می‌گردد	۲- تغییرات شیمیایی شدید می‌دهد ولی منفجر نمی‌شود
۱ـ بایستی از دستگاه تنفسی استفاده گردد	۱- وقتی حرارت ببیند و گرم شود مشتعل می‌گردد	۱ـ در اثر استفاده از حرارت ناپایدار می‌گردد
۰ـ وسیله خاصی مورد نیاز نمی‌باشد	۰ـ مشتعل نمی‌شود	۰ـ در حالت عادی پایدار است

مقایسهٔ انواع کلاس‌های آتش

جدول مقایسهٔ انواع کلاس‌های آتش

نوع حریق	اروپایی
جامدات قابل اشتعال (مواد خشک)	Class A
مایعات قابل اشتعال	Class B
گازهای قابل اشتعال	Class C
وسایل الکتریکی (برقی)	Class F/D
فلزات قابل اشتعال	Class D
روغن آشپزی	Class F

CarGeek.Live

CarGeek.Live

روش‌های متفاوت اطفای حریق

خاموش‌کننده توصیه شده	مواد	طبقه‌بندی آتش‌سوزی‌ها
خاموش کننده‌های نوع آبی پودری چند منظوره هالون CO_2 خاموش کننده‌های پودری چندمنظوره خاموش‌کننده‌های نوع آبی خاموش‌کننده‌های CO_2 خاموش‌کننده‌های هالون خاموش‌کننده‌های پودری خاموش‌کننده‌های چندمنظوره	موادی که از سطح می‌سوزند مانند: چوب، کاغذ، پارچه موادی که از عمق می‌سوزند مانند: چوب، زغال سنگ، پارچه موادی که در اثر حریق شکل خود را از دست می‌دهند مانند: لاستیک نرم، پلاستیک نرم	**دسته A** جامدات احتراق‌پذیر به جز فلزات
خاموش‌کننده‌های پودری خاموش‌کننده‌های کف‌شیمیایی‌وکف‌مکانیکی خاموش‌کننده‌های پودری و CO_2 خاموش‌کننده هالون خاموش‌کننده‌های AFFF	نفت، بنزین، رنگ، لاک، روغن و غیره (غیر قابل حل در آب) مایعات سنگین مانند قیر و آسفالت و گریس الکل، کتون‌ها و غیره (قابل حل در آب)	**دسته B** مایعات قابل اشتعال
خاموش‌کننده‌های پودری خاموش‌کننده‌های CO_2 خاموش‌کننده‌های هالون	گازها یا موادی که اگر با آب ترکیب شوند تولید گاز قابل اشتعال می‌نماید مانند: کاربید	**دسته C** گازهای قابل اشتعال
خاموش‌کننده‌های CO_2 خاموش‌کننده‌های هالون	کلید و پریز برق، تلفن، رایانه، ترانسفورماتورها	**دسته D** تجهیزات برقی
خاموش‌کننده‌های پودر خشک	منیزیم، سدیم، پتاسیم، آلومینیم	**دسته E** فلزات قابل اشتعال

میزان شدت نور در محیط‌های کار (لوکس)

ردیف	فعالیت کاری	لوکس
۱	فضاهای عمومی با محیط تاریک	۲۰_۵۰
۲	گذرگاه‌ها و راهروهای کارهای موقت	۵۰_۱۰۰
۳	فضاهای کاری برای کارهایی که گاهاً انجام می‌شود.	۱۰۰_۲۰۰
۴	کارهایی که معمولاً با کنتراست بالا یا بر روی قطعه بزرگ انجام می‌شود.	۲۰۰_۵۰۰
۵	کارهایی که معمولاً با کنتراست متوسط یا بر روی قطعه کوچک انجام می‌شود.	۵۰۰_۱۰۰۰
۶	کارهایی که معمولاً با کنتراست پایین یا برروی قطعه کوچک انجام می‌شود.	۱۰۰۰_۲۰۰۰
۷	کارهایی که معمولاً با کنتراست پایین یا برروی قطعات ریز و یا تکرار زیاد انجام می‌شود.	۲۰۰۰_۵۰۰۰
۸	انجام کارهای ممتد و طولانی با دقت بالا	۵۰۰۰_۱۰۰۰۰
۹	انجام کارهای خیلی خاص با کنتراست بسیار پایین	۱۰۰۰۰_۲۰۰۰۰

CarGeek.Live

CarGeek.Live

میزان خطر و احتمال وقوع آن برحسب مسیر جریان برق

مسیر جریان	میزان خطر مرگ	احتمال وقوع
از سر به اندام‌های دیگر	خیلی زیاد (مرگبار)	خیلی کم
از یک دست به دست دیگر	زیاد	متوسط
از دست به پا	خیلی زیاد	زیاد
از یک پا به یک دست	کم	کم

زمان تست هیدرو استاتیک خاموش‌کننده‌ها

ردیف	نوع خاموش‌کننده آتش‌نشانی	دورهٔ زمان تست (سال)
۱	خاموش کننده آب و گاز تحت فشار و یا حاوی ترکیبات ضد یخ	۵
۲	خاموش‌کننده حاوی AFFF یا FFFP	۵
۳	خاموش‌کننده پودری یا سیلندر فولادی	۵
۴	خاموش‌کننده کربن‌دی‌اکسید	۵
۵	خاموش‌کننده حاوی پودر تر شیمیایی	۵
۶	خاموش‌کننده‌های حاوی پودر خشک شیمیایی با سیلندرهای آلومینیم و یا برنجی	۱۲
۷	خاموش‌کننده‌های حاوی پودر خشک شیمیایی با سیلندرهای فولادی ریخته‌گری و مواد هالوژنه	۱۲
۸	خاموش‌کننده‌های حاوی پودر و دارای بالن (کارتریج) یا سیلندرهای فولادی ریخته‌گری شده	۱۲

CarGeek.Live

CarGeek.Live

علائم و کدهای بازیافت مواد مختلف

امروزه بازیافت به عنوان یکی از پارامترهای مؤثر بر طراحی محصولات محسوب می‌گردد و به خصوص در مباحثی همچون طراحی و توسعهٔ پایدار توجه به بازیافت از اهمیت ویژه‌ای برخوردار است.
یکی از عواملی که می‌تواند پس از استفاده از محصول، به سهولت تفکیک زباله در مبدأ کمک نماید علائم بازیافت مندرج بر روی بدنه کالا است که نوع جنس محصول را بیان می‌دارد که در ذیل، به بیان برخی از متداول‌ترین آنها اشاره شده است.

کد	توضیحات
01 PET	پلی اتیلن‌تری فتالات
03 PVC	پلی وینیل کلراید
05 PP	پلی پروپیلن
07 O	سایر پلاستیک‌ها که عمدتاً شامل اکریلیک‌ها، فایبرگلاس، پلی‌آمید و ملامین (اوره فرمالدئید) هستند
20 PAP	مقوا
22 PAP	کاغذ

کد	توضیحات
02 PE-HD	پلی اتیلن با چگالی بالا
04 PE-LD	پلی اتیلن با چگالی پایین
06 PS	پلی استایرن
کدهای ۸ تا ۱۴ به ترتیب مربوط به باتری‌های سرب ـ اسیدی، قلیایی، نیکل کادمیوم، نیکل متال هیدرید، لیتیوم، اکسید نقره، و زینک کربن (باتری‌های قلمی معمولی) است.	
21 PAP	کاغذهای ممزوج با سایر مواد، کاغذ روزنامه، پاکت نامه و غیره
40 FE	آهن

CarGeek.Live

CarGeek.Live

کد	توضیحات
60 TEX	پارچه
61 TEX	کنف
70 GL	شیشه ممزوج
71 GL	شیشه بدون رنگ شفاف
کدهای ۶۰ تا ۶۹ به طور کلی مربوط به انواع پارچه‌ها است	

کد	توضیحات
72 GL	شیشه رنگی (معمولاً سبز) کدهای ۷۰تا ۷۹ مربوط به انواع شیشه‌ها است
84 C/PAP	کاغذ یا مقوای ممزوج با پلاستیک یا آلومینیوم
41 ALU	آلومینیوم
50 FOR	چوب
51	چوب پنبه

CarGeek.Live

CarGeek.Live

کدها

کدها عبارت‌اند از:

۱ **PETE پلاستیک کد ۱:** پلی اتیلن ترفتالات، قابل بازیافت‌ترین و معمول‌ترین پلاستیک است که به عنوان بطری‌های آب، نوشابه و ظرف‌های یک‌بار مصرف و غیره استفاده می‌شود. محکم و در برابر گرما مقاوم است و با بازیافت به بطری‌های آب، ساک، لباس، کفش، روکش مبل، فیبرهای پلی استر و غیره تبدیل می‌شود.

۲ **HDPE پلاستیک کد۲:** پلی‌اتیلن با غلظت بالا که به‌راحتی و به سرعت بازیافت می‌شود. پلاستیک نوع خشک است، اما زود شکل می‌گیرد و معمولاً در قوطی شوینده‌ها، بطری‌های شیر، قوطی آب‌میوه، کیسه‌های زباله و غیره به‌کار می‌رود، با بازیافت به لوله‌های پلاستیکی، قوطی شوینده‌ها، خودکار، نیمکت و غیره تبدیل می‌شود.

۳ **PVC پلاستیک کد ۳:** پلی وینیل کلورایدِ سخت بازیافت می‌شود. با آنکه محیط زیست و سلامت افراد را به خطر می‌اندازد، هنوز در همه جا در لوله‌ها، میزها، اسباب‌بازی و بسته‌بندی و غیره به چشم می‌خورد، PVC بازیافت شده به عنوان کف‌پوش، سرعت‌گیر، پنل و گل پخش‌کن ماشین استفاده می‌شود.

۴ **LDPE پلاستیک کد ۴:** پلی اتیلن با غلظت پایین است. ویژگی آن قابل انعطاف بودنش است. معمولاً در نخ‌های شیرینی، بسته‌بندی، قوطی‌های فشاری، کاورهای خشکشویی به‌کار می‌رود. بعد از بازیافت به عنوان بسته‌های حمل نامه، سطل‌های زباله، سیم‌بند و غیره استفاده می‌شود.

۵ **pp پلاستیک کد ۵:** پلی‌پروپیلن با غلظت پایین و در برابر حرارت فوق‌العاده مقاوم است. به عنوان نی، درهای بطری و قوطی استفاده می‌شود. PP بازیافت شده در چراغ راهنمایی و رانندگی، پارو، جای پارک دوچرخه و قفسه‌های کشویی کاربرد دارد.

۶ **PS پلاستیک کد ۶:** پلی استایرن که فوم معروف است، در ظروف یک‌بار مصرف دردار و غیره به‌کار می‌رود. فوق‌العاده سبک ولی حجیم است. PS به دلیل آنکه گرما را زیاد منتقل نمی‌کند، کاربرد زیادی دارد. با آنکه این ماده جزو برنامه‌های بازیافت شهرداری‌ها نیست، اما می‌تواند به عایق‌های حرارتی، شانه‌های تخم‌مرغ، خط‌کش و ظروف پلاستیکی تبدیل شود.

۷ **سایر موارد پلاستیک کد ۷:** سایر پلاستیک‌ها مانند پلی اورتان می‌توانند ترکیبی از پلاستیک‌های فوق باشند. جزو بازیافت نیستند، محصولات با کد ۷ می‌توانند هرچیز از زین دوچرخه گرفته تا ظرف‌های ۵ گالنی را شامل شوند. بسیاری از بازیافت‌کنندگان، پلاستیک با این کد را قبول نمی‌کنند، اما رزین این پلاستیک‌ها قابل تبدیل به الوارهای پلاستیکی و مواد سفارشی هستند.

CarGeek.Live

CarGeek.Live

دقت و توجه به هنگام حمل بار

نکات ایمنی حمل با جرثقیل	
اطمینان از تحمل بار توسط زنجیر یا تسمه	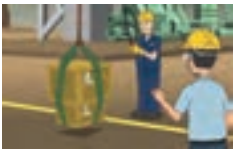
اطمینان از محکم بودن تسمه یا زنجیر	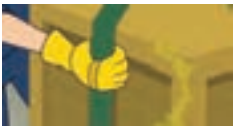
دقت و توجه در نحوه صحیح انتقال بار	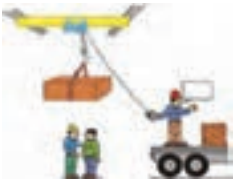

جدول مقادیر مجاز حد تماس شغلی صدا

مدت مواجهه در روز		تراز فشار صوت به dBA
۲۴	ساعت	۸۰
۱۶	ساعت	۸۲
۸	ساعت	۸۵
۴	ساعت	۸۸
۲	ساعت	۹۱
۱	ساعت	۹۴
۳۰	دقیقه	۹۷
۱۵	دقیقه	۱۰۰

CarGeek.Live

CarGeek.Live

جدول حدود مجاز مواجهه مواد شیمیایی

نام علمی ماده شیمیایی	وزن مولکولی	حد مجاز مواجهه شغلی		نمادها	مبنای تعیین حد مجاز مواجهه
		TWA	STEL/C		
سرب و ترکیبات معدنی آن Lead and inorganic compounds as Pb	۲۰۷/۲۰ متفاوت	۰/۵۰ mg/m^3	-	BEL؛A۳	اختلالات سیستم اعصاب محیطی و مرکزی؛ اثرات خونی
کرومات سرب؛ Lead chromate as Pb	۳۲۳/۲۲	۰/۵۰ mg/m^3 ۰/۰۱۲ mg/m^3	- -	BEL؛ A۲ A۲	آسیب سیستم تولیدمثل در مردان و اثرات ناقص‌زایی؛ انقباض عروق
لیندان Lindane	۲۹۰/۸۵	۰/۵ mg/m^3	-	پوست؛ A۳	آسیب کبدی؛ اختلال سیستم اعصاب مرکزی
هیدرید لیتیم Lithium hydride	۷/۹۵	۰/۰۲۵ mg/m^3	-	-	تحریک قسمت فوقانی تنفسی؛ پوست و چشم
هیدروکسید لیتیم Lithium hydroxide	۲۳/۹۵	-	۱ mg/m^3	-	-

جدول تجهیزات حفاظت از گوش

نوع گوشی	مشخصات و ویژگی	
حفاظ روگوشی (Ear muff)	این نوع گوشی‌ها کاملاً لالهٔ گوش را می‌پوشانند.	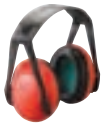
حفاظ توگوشی (Ear plugs)	این نوع گوشی‌های حفاظتی در داخل کانال گوش قرار می‌گیرند، آنها به صورت یکبار مصرف و چندبار مصرف در بازار عرضه می‌شوند.	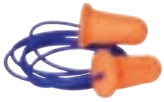
حفاظ‌های توأم یا ترکیبی (Semi-insert)	ترکیبی از حفاظ روگوشی و توگوشی است. این نوع گوشی‌ها مانند حفاظ توگوشی در داخل کانال گوش قرار می‌گیرند، با این تفاوت که انتهای هر یک از توگوشی‌های چپ و راست، با استفاده از یک پیشانی بند سفت و سخت، به یکدیگر اتصال دارند.	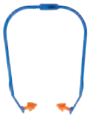
کلاه محافظ (Helmet ear muffs)	برای برخی مشاغل که ممکن است به سر نیز صدمات مکانیکی وارد کند و همچنین برای کنترل انتقال صوت از طریق جمجمه به گوش داخلی و حفاظت بافت مغز در برابر صدمات موج صوتی، گروهی از حفاظ‌های شنوایی را به صورت کلاه محافظ عرضه نموده‌اند.	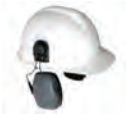

CarGeek.Live

CarGeek.Live

جدول شاخص هوای پاک

شاخص کیفیت هوا	سطح اهمیت بهداشتی	رنگ‌ها
وقتی که شاخص کیفیت هوا در گستره زیر است:	کیفیت هوا را این‌گونه توصیف می‌کنیم:	و با رنگ زیر نمایش می‌دهیم:
۰-۵۰	خوب	سبز
۵۱-۱۰۰	متوسط	زرد
۱۰۱-۱۵۰	ناسالم برای گروه‌های حساس	نارنجی
۱۵۱-۲۰۰	ناسالم	قرمز
۲۰۱-۳۰۰	خیلی ناسالم	بنفش
بالاتر از ۳۰۰	خطرناک	خرمایی

آلاینده‌ها	دوره ارزیابی	استاندارد کیفیت هوا (ثانویه)		استاندارد کیفیت هوا (اولیه)	
Co	Max غلظت میانگین ۸ ساعته	۹	ppm	۹	ppm
$So_۲$	میانگین ۲۴ ساعته	۰/۱۴	ppm	۱/۰	ppm
HC (NMHC)	میانگین ۳ ساعته(صبح ۹-۶)	۰/۲۴	ppm	۰/۲۴	ppm
$No_۲$	میانگین سالانه	۰/۰۵	ppm	۰/۰۵	ppm
PM	میانگین ۲۴ ساعته	۲۶۰	$\mu gr/m^۳$	۱۵۰	$\mu gr/m^۳$

CarGeek.Live

CarGeek.Live

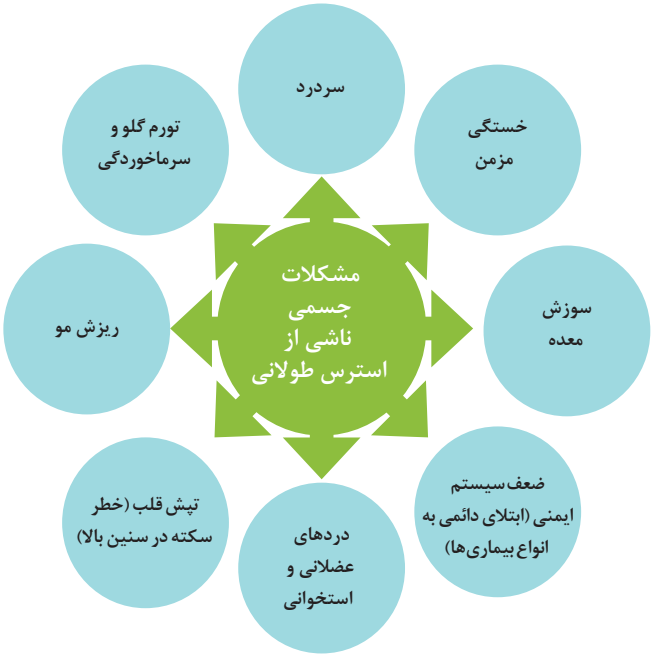

اثرات فیزیکی استرس بر بدن

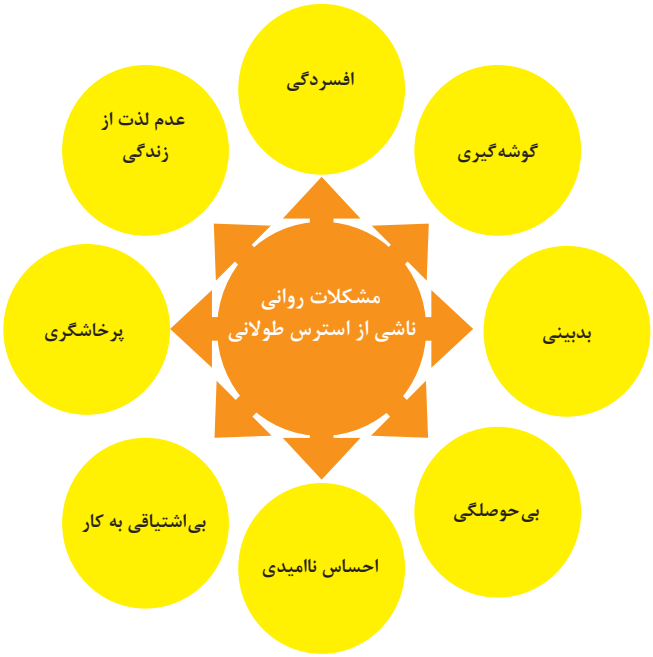

اثرات روانی استرس بر بدن

CarGeek.Live

CarGeek.Live

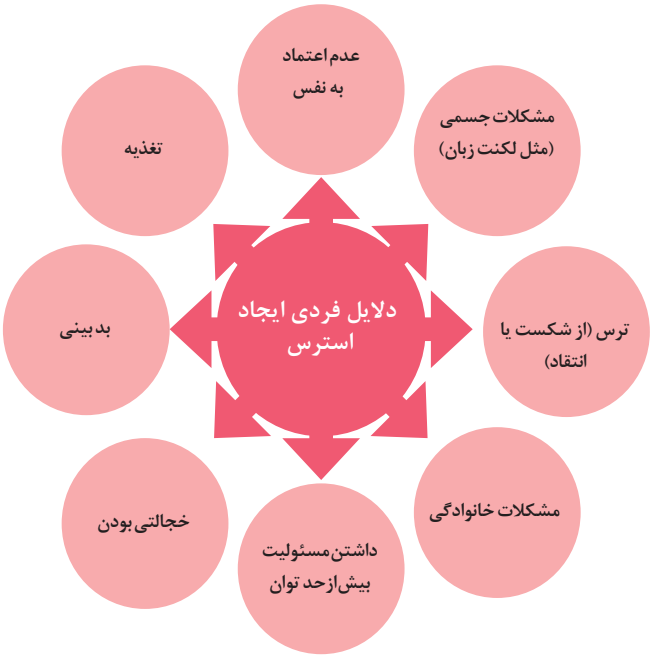

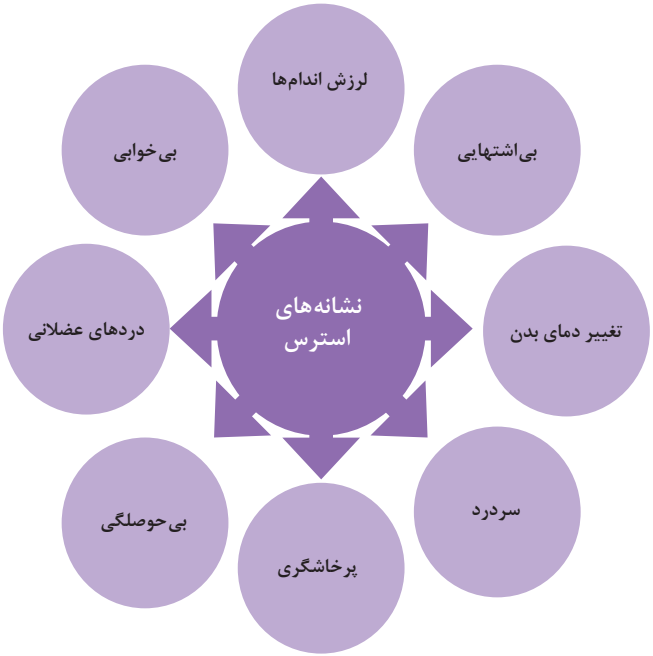

CarGeek.Live

CarGeek.Live

ارگونومی: به‌کارگیری علم درباره انسان در طراحی محیط کار است و سبب بالا رفتن سطح ایمنی، بهداشت، تطبیق کار با انسان بر اساس ابعاد بدنی فرد و در نهایت رضایت شغلی و بهبود بهره‌وری می‌شود.

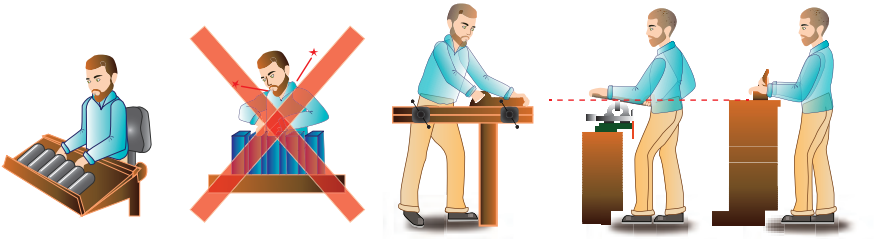

الف ـ کار سبک ب ـ کار سنگین

انجام بیشتر کارها در سطح آرنج راحت‌تر است

در کارهای نشسته، ارتفاع سطح کار باید در حدود آرنج باشد.

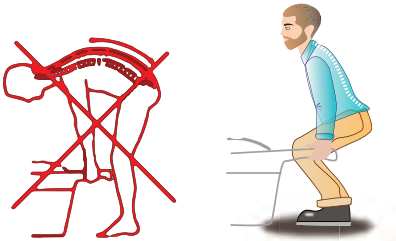

اثر وضعیّت بدن(پشت خم‌شده) روی ستون فقرات

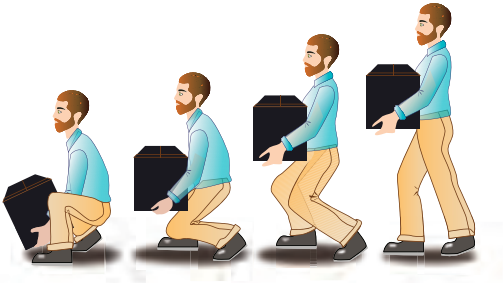

جابه‌جایی و گذاشتن اجسام (به وضعیت سر،کمر، دست،زانو و پا توجه کنید)

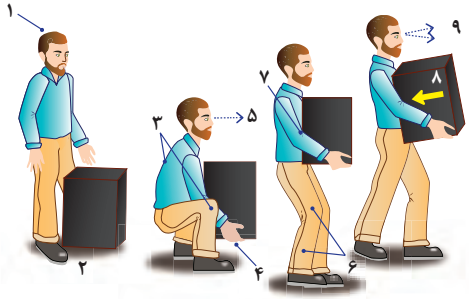

بلندکردن و جابه‌جایی اجسام (به وضعیت سر،کمر، دست،زانو و پا توجه کنید)

CarGeek.Live

CarGeek.Live

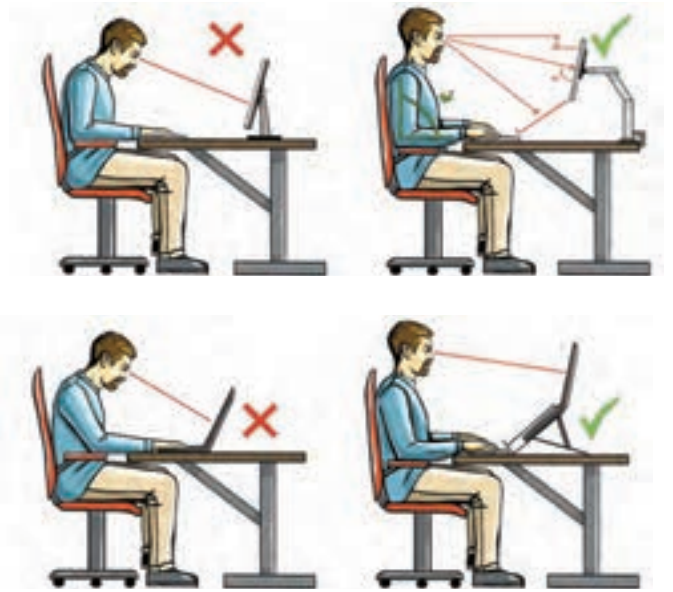

وضعیت صحیح بدن هنگام کار با رایانه

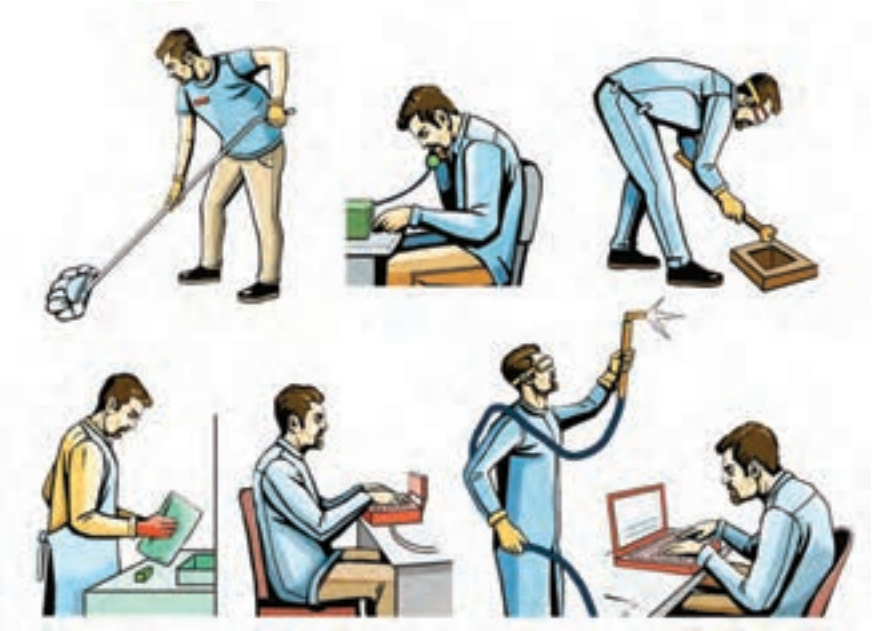

وضعیت‌های ناصحیح کاری

CarGeek.Live

CarGeek.Live

حدود مجاز توصیه‌شده در خصوص نیروی کشیدن و هل دادن بار در راستای افقی		
شرایط	نیروهایی که نباید از آن تجاوز کرد (بر حسب کیلوگرم)	مثال‌هایی از نوع کار
الف) وضعیت ایستاده ۱ـ تمام بدن در کار دخالت دارد	۲۳ کیلوگرم نیرو	حمل بار با فرغون
۲ـ عضلات اصلی دست و شانه دست‌ها کاملاً کشیده شده‌اند	۱۱ کیلوگرم نیرو	خم شدن بر روی یک مانع برای حرکت یک شیء یا هل دادن یک شیء در ارتفاع بالاتر از شانه
ب) زانو زدن	۱۹ کیلوگرم نیرو	برداشتن یا جابه‌جا کردن یک قطعه از دستگاه هنگام تعمیر و نگهداری جابه‌جاکردن اشیا در محیط‌های کاری سربسته نظیر تونل‌ها یا کانال‌های بزرگ
ج) در حالت نشسته	۱۳ کیلوگرم نیرو	کارکردن با یک فرم عمودی نظیر دستگیره‌های کنترل در ماشین‌آلات سنگین، برداشتن و گذاشتن سینی‌های با محصول بر روی نوار نقاله

حدود مجاز توصیه شده در خصوص نیروی کشیدن و هل دادن بار در راستای عمودی		
شرایط	نیروهایی که نباید از آن تجاوز کرد (بر حسب کیلوگرم)	مثال‌هایی از نوع کار
کشیدن اجسام به سمت پایین در ارتفاع بالای سر	۵۵ کیلوگرم نیرو ۶۰ کیلوگرم نیرو	کارکردن یا سیستم کنترل گرفتن قلاب نظیر دستگیره ایمنی یا کنترل دستی به‌کار انداختن یک جرثقیل زنجیری گیره‌های برقی، سطح‌گیره قطری کمتر از ۵ سانتی‌متر باشد.
کشیدن به سمت پایین تا ارتفاع شانه	۲۲ کیلوگرم نیرو	به‌کار انداختن کنترل، گرفتن قلاب
کشیدن به سمت بالا ۲۵ cm (۱۰ in) بالای سطح زمین ارتفاع آرنج ارتفاع شانه	۲۷ کیلوگرم نیرو ۱۵ کیلوگرم نیرو ۷/۵ کیلوگرم نیرو	بلند کردن یک شیء با یک دست بلند کردن در یا درپوش
فشار دادن به سمت پایین تا ارتفاع آرنج	۲۹ کیلوگرم نیرو	بسته‌بندی کردن باربندی، مهر و موم کردن بسته‌ها
فشار دادن به سمت بالا تا ارتفاع شانه	۲۰ کیلوگرم نیرو	بلند کردن یک گوشه یا انتهای شیء نظیر یک لوله یا تیر آهن، بلند کردن یک شیء تا قسمت بالای تخته

ایمنی

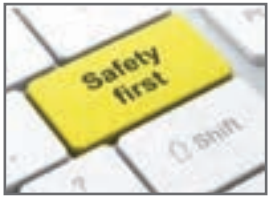

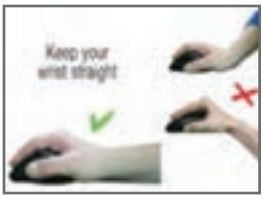

گام اول برای اجرای هر کاری رعایت و اجرای نکات ایمنی است.

CarGeek.Live

CarGeek.Live

رعایت نظم ومقررات

- پوشیدن لباس کار، حس تملک و علاقه را نسبت به محیط در فرد ایجاد می‌کند و هنگام کار مانع از کثیف شدن لباس‌های شما می‌شود.
- تشکیل گروه‌های کاری باعث ایجاد مهارت در کار جمعی، برنامه‌ریزی صحیح و ارتباط مؤثر با دیگران می‌شود.
- ارشد کارگاه در هر هفته تغییر می‌کند، با این هدف، حس مسئولیت‌پذیری، رشد مهارت مدیریتی، هدایت گروه و مهارت اعتماد به نفس در همه تقویت می‌شود.
- توزیع اقلام مورد نیاز بین گروه‌ها، بررسی دقیق میزهای کار، تعیین وسایل معیوب و گزارش آن به مربیان، از وظایف مهمی است که به ارشد دوره‌ای کارگاه واگذار می‌شود.
- یک شهروند مسئول در همه‌جا به نکات ایمنی توجه می‌کند و آنها را اجرا می‌نماید.
- یکی از نکات ایمنی که باعث حفاظت جان اعضای خانواده می‌شود، نصب فیوزهای FU و FI است. آیا شما در این ارتباط یک شهروند مسئول هستید؟

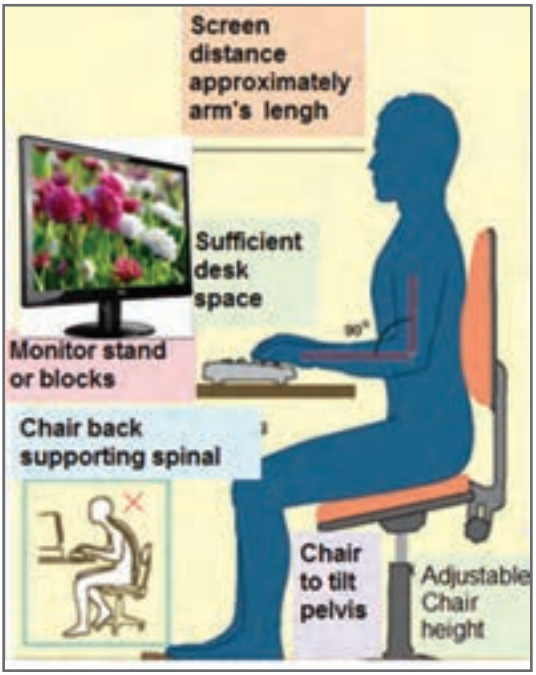

تمرین ترجمه: اطلاعاتی که به انگلیسی نوشته شده است را به فارسی ترجمه‌کنید و به هنگام کار با رایانه آن را به‌کار ببرید.

زیست‌محیطی

به مواد زاید و دورریز توجه کنید. برخی از مواد مانند پلاستیک، فلز و کاغذ قابل بازیافت هستند. چه موادی را می‌توان بدون تغییر، چند یا چندین بار استفاده کرد.

CarGeek.Live

CarGeek.Live

CarGeek.Live

CarGeek.Live

فصل ۶

شایستگی های غیر فنی

۱ شایستگی‌های غیر فنی ۱
۲ شایستگی‌های غیر فنی ۲

CarGeek.Live

CarGeek.Live

شایستگی‌های غیر فنی ۱

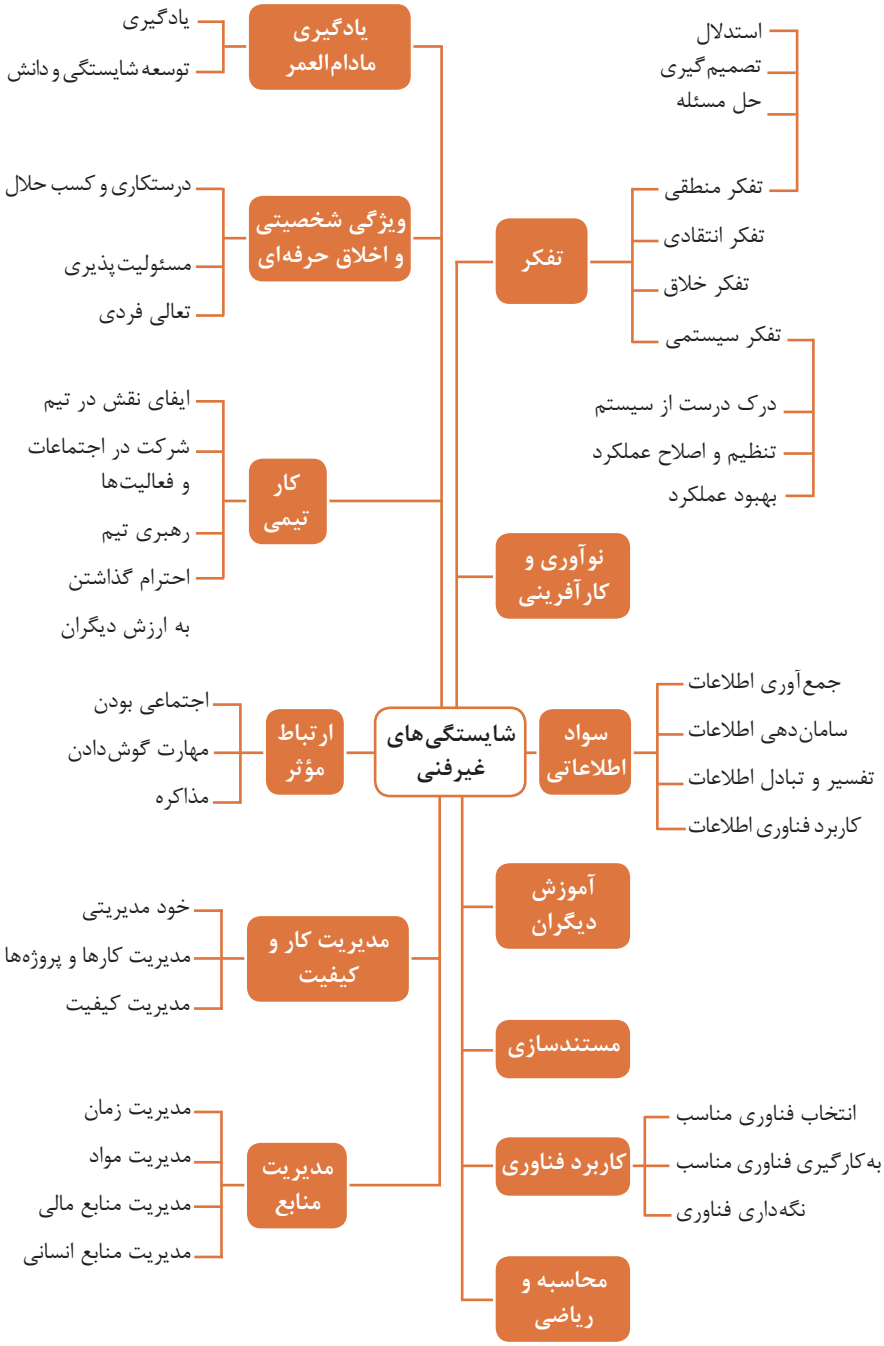

CarGeek.Live

CarGeek.Live

کارنامک

[نام و نام خانوادگی کارجو]

تلفن تماس: [۰۹۱۲۳۳۳....]

رایانامه: [youremail@adomain.ext]

متولد: [سال]

ساکن: [شهر] ـ [محدوده]

سوابق تحصیلی

کاردانی [نام رشته تحصیلی] ـ دانشگاه [نام دانشگاه] [تاریخ شروع دوره] الی [تاریخ دانش‌آموختگی]

- [اختیاری: ذکر مختصر دروس اصلی گذرانده شده یا تحقیقات انجام شده ...]
- [اختیاری: معدل]

دیپلم [نام رشته تحصیلی] ـ هنرستان [نام هنرستان]

- [اختیاری: ذکر مختصر دروس اصلی گذرانده شده یا تحقیقات انجام شده ...]
- [اختیاری: معدل]

سوابق حرفه‌ای

[سمت] ـ [نام شرکت، مؤسسه یا سازمان] ـ [شهر]

- [توضیح مختصر مسئولیت‌های کاری ...]
- [توضیح مختصر کارها و اقدامات انجام شده در یک الی دو خط ...] [ماه و سال شروع کار] الی [ماه و سال اتمام کار]

[سمت] ـ [نام شرکت، مؤسسه یا سازمان] ـ [شهر]

- [توضیح مختصر مسئولیت‌های کاری ...]
- [توضیح مختصر کارها و اقدامات انجام شده در یک الی دو خط ...] [ماه و سال شروع کار] الی [ماه و سال اتمام کار]

مهارت‌ها

مهارت‌های نرم‌افزاری

- [ذکر نام نرم‌افزار در هر خط و تشریح میزان آشنایی ...]

آشنایی با زبان‌های خارجی

- [ذکر نام زبان مربوطه ضمن مشخص نمودن میزان آشنایی در زمینه محاوره و مکاتبه ...]

سایر مهارت‌ها

- [ذکر سایر مهارت‌ها مانند تخصص‌های فنی، مهارت‌های فردی و غیره و...]

CarGeek.Live

CarGeek.Live

نمونه نامه درخواست شغل

مدیر محترم .....
شرکت الف
موضوع: درخواست استخدام

با سلام و احترام،
بدین‌وسیله پیرو درج آگهی استخدام آن شرکت در نشریه ..... مورخ ..... جهت همکاری در بخش ..... آن شرکت، به پیوست مشخصات و سوابق شغلی خود (کارنامک) خود را برای اعلام آمادگی جهت همکاری تقدیم می‌دارم.
امیدوارم ویژگی‌های اینجانب از جمله، تحصیل در رشته ..... و گذراندن دوره‌های ..... و داشتن مهارت‌های ارتباطی قوی، اعتماد به نفس بالا و اشتیاق به یادگیری مداوم و به روز نمودن اطلاعات شغلی مورد توجه آن مدیریت محترم قرار گیرد و فرصتی را فراهم سازد تا بتوانم انتظارات و خدمات مورد نظر آن شرکت را برآورده سازم.
ضمن آرزوی توفیق و بهروزی برای جنابعالی، از وقتی که به بررسی کارنامک اینجانب اختصاص می‌دهید سپاسگزارم و آمادگی خود را جهت حضور در آن شرکت برای ارائه سایر اطلاعاتی که لازم باشد و آشنایی بیشتر اعلام می‌دارم.

با تشکر و احترام
نام و نام خانوادگی
امضا

CarGeek.Live

CarGeek.Live

نمونه قرارداد کار

این قرارداد به موجب ماده (۱۰) قانون کار جمهوری اسلامی ایران و تبصره (۳) الحاقی به ماده (۷) قانون کار موضوع بند (الف) ماده (۸) قانون رفع برخی از موانع تولید و سرمایه‌گذاری صنعتی ـ مصوب ۱۳۸۷/۸/۲۵ مجمع تشخیص مصلحت نظام بین کارفرما / نماینده قانونی کارفرما و کارگر منعقد می‌شود.

۱ مشخصات طرفین:

کارفرما/نماینده قانونی کارفرما

آقای/خانم/ شرکت ..... فرزند ..... شماره شناسنامه/ شماره ثبت .....

به نشانی: .....

کارگر

آقای/خانم ..... فرزند ..... متولد..... شماره شناسنامه.....

شماره ملی ..... میزان تحصیلات ..... نوع و میزان مهارت.....

به نشانی: .....

۲ نوع قرارداد: دائم موقت کارمعین

۳ نوع کار یا حرفه یا حجم کار یا وظیفه‌ای که کارگر به آن اشتغال می‌یابد:

.....

۴ محل انجام کار: .....

۵ تاریخ انعقاد قرارداد: .....

۶ مدت قرارداد: .....

۷ ساعات کار: .....

میزان ساعات کار و ساعت شروع و پایان آن با توافق طرفین تعیین می‌گردد. ساعات کار نمی‌تواند بیش از میزان مندرج در قانون کار تعیین شود لیکن کمتر از آن مجاز است.

۸ حق‌السعی:

الف) مزد ثابت/ مبنا/ روزانه/ ساعتی ..... ریال (حقوق ماهانه: ..... ریال)

ب) پاداش افزایش تولید و یا بهره‌وری ..... ریال که طبق توافق طرفین قابل پرداخت است.

ج) سایر مزایا .....

۹ حقوق و مزایای کارگر: به‌صورت هفتگی/ ماهانه به حساب شماره ..... نزد بانک ..... شعبه ..... توسط کارفرما یا نماینده قانونی وی پرداخت می‌گردد.

۱۰ بیمه: به موجب ماده (۱۴۸) قانون کار، کارفرما مکلف است کارگر را نزد سازمان تأمین اجتماعی و یا سایر دستگاه‌های بیمه‌گر بیمه نماید.

۱۱ عیدی و پاداش سالانه: به موجب ماده واحده قانون مربوط به تعیین عیدی و پاداش سالانه کارگران شاغل در کارگاه‌های مشمول قانون کار ـ مصوب ۱۳۷۰/۱۲/۶ مجلس شورای اسلامی، به ازای یک سال کار معادل شصت روز مزد ثابت/مبنا (تا سقف نود روز حداقل مزد روزانه قانونی

CarGeek.Live

CarGeek.Live

کارگران) به عنوان عیدی و پاداش سالانه به کارگر پرداخت می‌شود. برای کار کمتر از یک سال، میزان عیدی و پاداش و سقف مربوط به نسبت محاسبه خواهد شد.

۱۲ **حق سنوات و یا مزایای پایان کار:** به هنگام فسخ یا خاتمه قرارداد کار حق سنوات، مطابق قانون و مصوبه مورخ ۸۷/۸/۲۵ مجمع تشخیص مصلحت نظام به نسبت کارکرد کارگر پرداخت می‌شود.

۱۳ **شرایط فسخ قرارداد:** این قرارداد در موارد ذیل، هر یک از طرفین قابل فسخ است.
فسخ قرارداد ..... روز قبل به طرف مقابل کتباً اعلام می‌شود.

.....

.....

.....

۱۴ سایر موضوعات مندرج در قانون کار و مقررات تبعی از جمله مرخصی استحقاقی، کمک‌هزینه مسکن و کمک‌هزینه عائله‌مندی نسبت به این قرارداد اعمال خواهد شد.

۱۵ این قرارداد در چهار نسخه تنظیم‌می‌شودکه یک نسخه نزد کارفرما، یک نسخه نزد کارگر،یک نسخه به تشکل کارگری(در صورت وجود) و یک نسخه نیز توسط کارفرما از طریق نامه الکترونیکی یا اینترنت و یا سایر طرق به اداره کار و امور اجتماعی محل تحویل می‌شود.

محل امضای کارفرما **محل امضای کارگر**

CarGeek.Live

CarGeek.Live

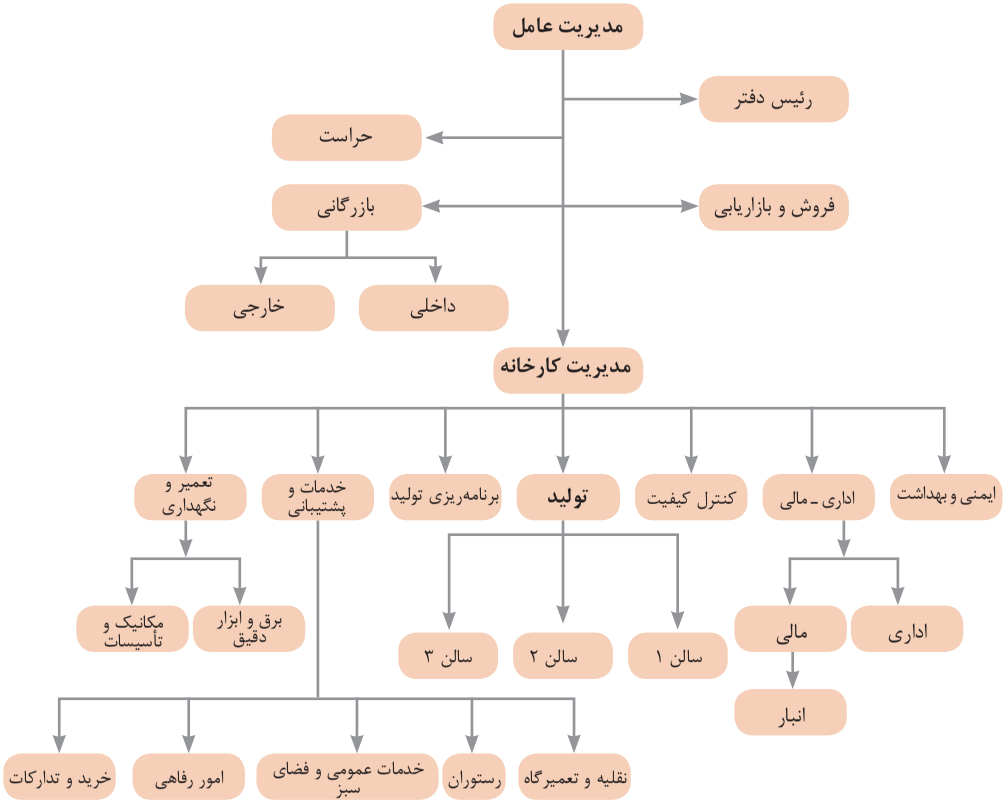

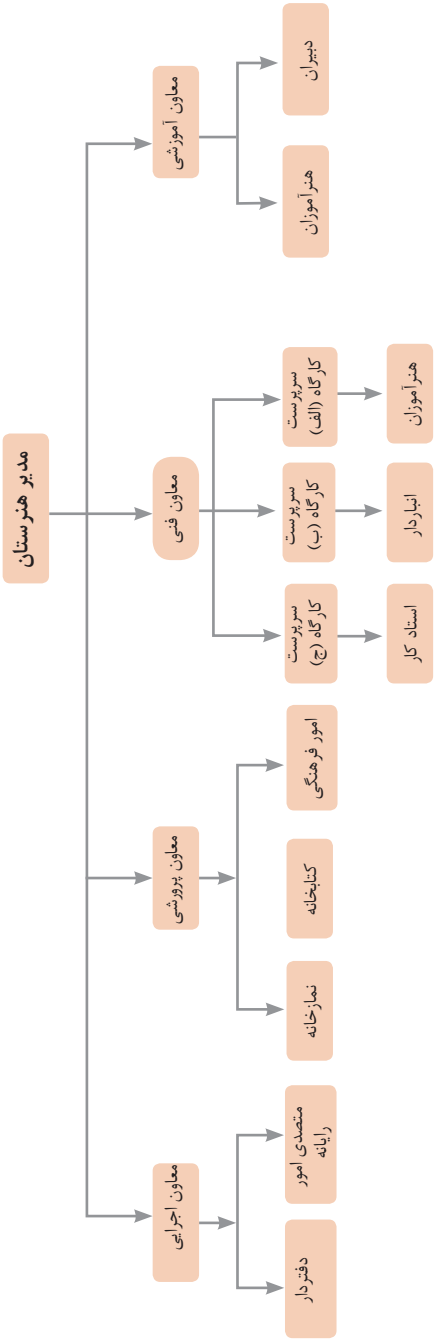

نمونه‌ای از ارتباطات واحدهای یک کارخانه

CarGeek.Live

CarGeek.Live

CarGeek.Live

CarGeek.Live

اصول حل مسئله ابداعی (TRIZ)

۱ - جداسازی	۲- استخراج	۳- کیفیت موضعی	۴ - نامتقارن سازی	۵ - ترکیب و ادغام
۶ - چند کاربردی	۷ - تودرتو بودن	۸- جبران وزن	۹ - مقابله پیشاپیش	۱۰ - اقدام پیشاپیش
۱۱-حفاظت پیشاپیش	۱۲ - هم‌سطح سازی	۱۳ - تغییر جهت	۱۴ - انحنا دادن	۱۵- پویایی
۱۶- کمی کمتر، کمی بیشتر	۱۷ - حرکت به بعدی جدید	۱۸- لرزش و نوسان	۱۹ - عمل دوره‌ای	۲۰ - تداوم کار مفید
۲۱- حمله سریع	۲۲-تبدیل ضرر به‌سود	۲۳- بازخورد	۲۴- واسطه تراشی	۲۵-خدمت‌دهی به‌خود
۲۶- کپی کردن	۲۷- یکبار مصرفی	۲۸- تعویض سیستم	۲۹-ساختاربادی‌یامایع	۳۰-پوسته‌وپرده‌نازک
۳۱ - مواد متخلخل	۳۲- تعویض رنگ	۳۳- همـــجنس و همگن‌سازی	۳۴-ردکردن‌وبازسازی	۳۵- تغییر ویژگی
۳۶ - تغییر حالت	۳۷- انبساط حرارتی	۳۸ - اکسیدکننده قوی	۳۹ - محیط بی‌اثر	۴۰ - مواد مرکب

CarGeek.Live

CarGeek.Live

متغیرها در حل مسئله ابداعی

۱	وزن جسم متحرک	۲۱	قدرت یا توان
۲	وزن جسم ساکن	۲۲	تلفات انرژی
۳	طول جسم متحرک	۲۳	ضایعات مواد
۴	طول جسم ساکن	۲۴	اتلاف اطلاعات
۵	مساحت جسم متحرک	۲۵	تلفات زمان
۶	مساحت جسم ساکن	۲۶	مقدار مواد
۷	اندازه و حجم جسم متحرک	۲۷	قابلیت اطمینان
۸	اندازه و حجم جسم ساکن	۲۸	دقت اندازه‌گیری
۹	سرعت	۲۹	دقت ساخت
۱۰	نیرو	۳۰	عوامل زیان‌بار خارجی مؤثر بر جسم
۱۱	تنش / فشار	۳۱	اثرات داخلی زیان‌بار
۱۲	شکل	۳۲	سهولت ساخت یا تولید
۱۳	ثبات و پایداری جسم	۳۳	سهولت استفاده
۱۴	استحکام	۳۴	سهولت تعمیر
۱۵	دوام جسم متحرک	۳۵	قابلیت سازگاری
۱۶	دوام جسم غیرمتحرک	۳۶	پیچیدگی وسیله یا ابزار
۱۷	دما	۳۷	پیچیدگی کنترل یا دشواری عیب‌یابی
۱۸	روشنایی	۳۸	سطح خودکار بودن (اتوماسیون)
۱۹	انرژی مصرفی جسم متحرک	۳۹	بهره‌وری
۲۰	انرژی مصرفی جسم ساکن		

تکنیک خلاقیت اسکمپر

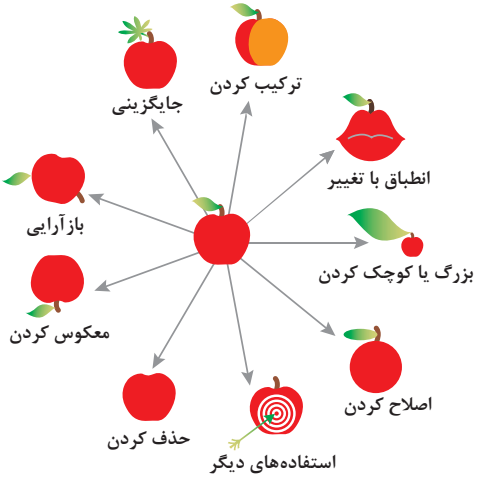

CarGeek.Live

CarGeek.Live

مدل ایجاد تفکر انتقادی

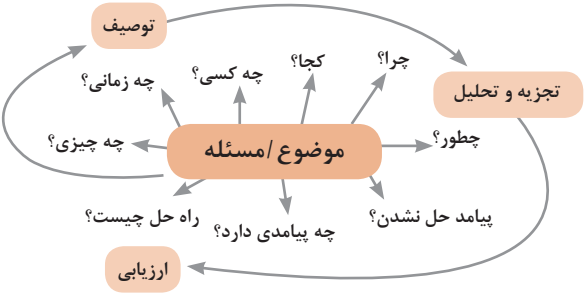

فعالیت‌های پیشبرد، ترویج و توسعه فروش

پیشبرد فروش

پیشبردفروش‌ویژه‌مشتریان	پیشبرد فروش تجاری	پیشبرد رده‌فروشان
نمونه‌های رایگان	مسابقه و برنامه‌های انگیزشی	محیط داخلی فروشگاه
کوپن	تخفیف‌های تجاری	تبلیغات نمایشی
امتیازهای ویژه	پوسترها و استندها	استندها در محل خرید
مسابقه‌ها و قرعه‌کشی‌ها	برنامه‌های آموزشی	تخفیف قیمتی
بازپرداخت و استرداد وجه	نمایشگاه‌های تجاری	مارک‌گذاری خصوصی
بسته‌های پاداش	تبلیغات مشترک	فروش آنلاین
تخفیف قیمتی		
چند کالا به یک قیمت		
برنامه‌های وفاداری		

الف) مدل کسب‌وکار

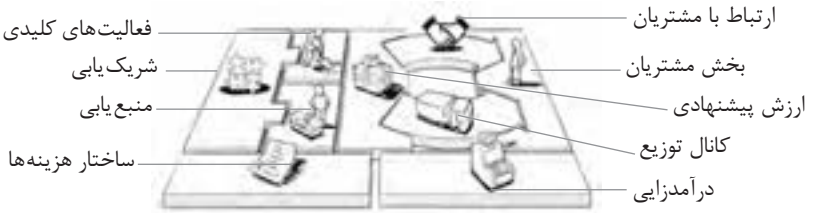

CarGeek.Live

CarGeek.Live

ب) بوم کسب‌وکار

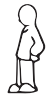

بخش مشتریان

برای چه افرادی ارزش آفرینی می‌کنیم؟

مهم‌ترین مشتریان ما چه افرادی هستند؟

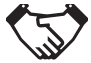

ارتباط با مشتریان

مشتریان مختلف انتظار برقراری و حفظ چه نوع رابطه‌ای را از ما دارند؟

کدام‌یک از آنها برقرار شده است؟

این روابط چگونه با کل اجزای مدل کسب‌وکار ما تلفیق می‌شوند؟

هزینه آنها چقدر است؟

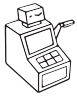

درآمدزایی

مشتریان ما به چه بهایی واقعاً پول می‌دهند؟ آنها در حال حاضر چه بهایی می‌پردازند؟ آنها در حال حاضر چگونه بها را می‌پردازند؟ آنها ترجیح می‌دهند که چگونه بپردازند؟ هر جریان درآمد چگونه به درآمد کل کمک می‌کند؟

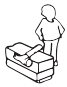

منبع یابی

منابع اصلی برای ارزش پیشنهادی، کانال توزیع، ارتباط با مشتری و درآمدزایی چه هستند؟

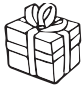

ارزش پیشنهادی

چه ارزشی به مشتریانمان ارائه می‌دهیم؟ کدام‌یک از مسائل مشتریانمان را حل می‌کنیم؟ بستهٔ پیشنهادی ما (محصولات و خدمات) به مشتریان مختلف چیست؟ کدام‌یک از نیازهای مشتریان را برطرف می‌کنیم؟

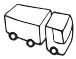

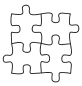

کانال توزیع

از طریق چه کانال‌هایی می‌توانیم به بخش مشتریان دسترسی پیدا کنیم؟ در حال حاضر چگونه به آنها دسترسی داریم؟

کانال‌های ما چطور یکپارچه شده‌اند؟

عملکرد کدام‌یک بهتراست؟

پرهزینه‌ترین کانال‌ها کدام‌اند؟

چطور آنها را با نیازهای مشتریان هماهنگ می‌کنیم؟

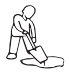

شریک یابی

شرکای کلیدی و تأمین‌کنندگان کلیدی ما چه کسانی هستند؟

منابع اصلی به‌دست آمده از شرکایمان کدام‌اند؟

فعالیت‌های اصلی انجام‌شده توسط شرکایمان کدام‌اند؟

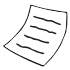

فعالیت‌های کلیدی

فعالیت‌های اصلی برای ارزش پیشنهادی، کانال توزیع، ارتباط با مشتری و درآمدزایی چه هستند؟

ساختار هزینه‌ها

مهم‌ترین هزینه‌های اصلی ما در مدل کسب‌وکار کدام‌اند؟

گران‌ترین منابع اصلی ما کدام‌اند؟ گران‌ترین فعالیت‌های اصلی ما کدام‌اند؟

ویژگی‌های کارآفرین

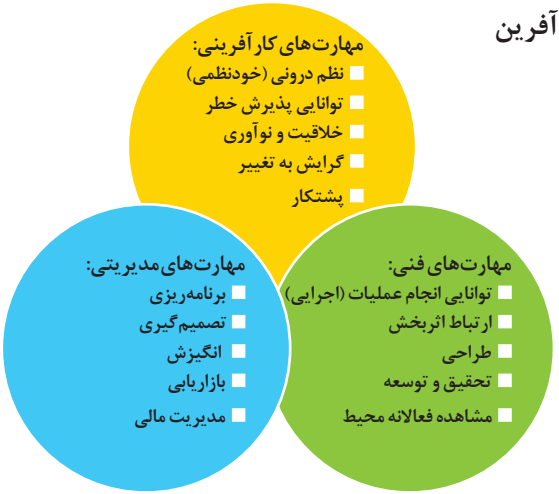

CarGeek.Live

CarGeek.Live

مراحل ثبت‌کردن و ایجاد یک شرکت دانش‌بنیان

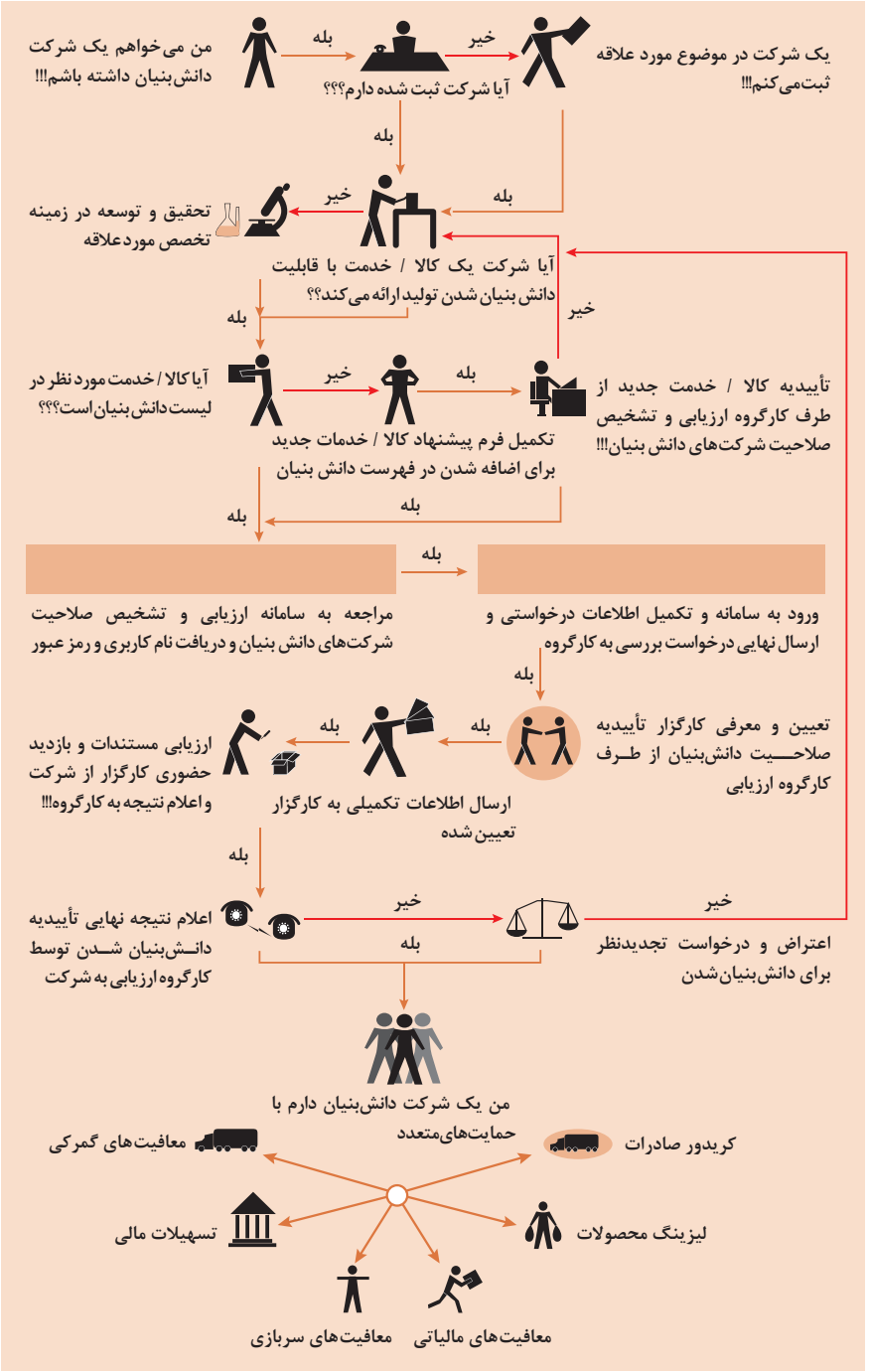

CarGeek.Live

CarGeek.Live

انواع معاملات رقابتی

روش مناقصه

روشی است که در آن سازمان‌های عمومی، خرید کالا یا خدمت موردنیاز خود را به رقابت و مسابقه می‌گذارند و با اشخاص حقوقی یا حقیقی که کمترین قیمت یا مناسب‌ترین شرایط را پیشنهاد می‌کنند، معامله می‌نمایند.

روش مزایده

یکی دیگر از روش‌های پیش‌بینی‌شده در قانون محاسبات عمومی، روش مزایده است که برای انعقاد پیمان‌های عمومی می‌باشد.

مزایده ترتیبی است که در آن اداره و سازمان، فروش کالاها و خدمات یا هر دو را از طریق درج آگهی در روزنامه کثیرالانتشار و یا روزنامه رسمی کشور به رقابت عمومی می‌گذارد و قرارداد را با شخصی که بیشترین بها را پیشنهاد می‌کند، منعقد می‌سازد.

مراحل دریافت پروانه کسب

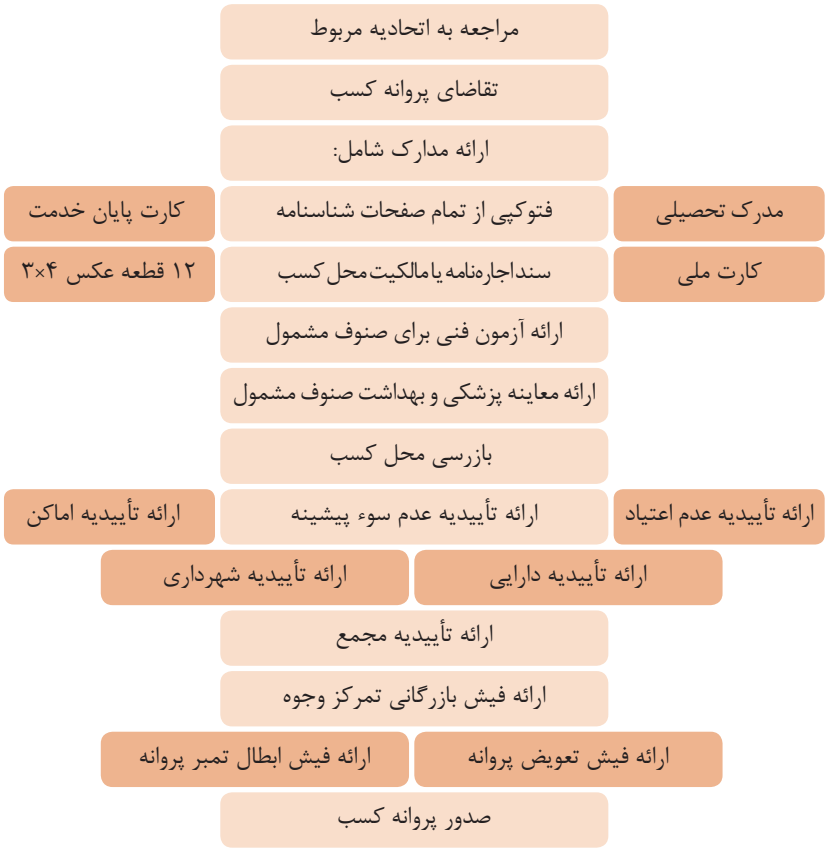

CarGeek.Live

CarGeek.Live

اسناد تجاری

تعریف سفته

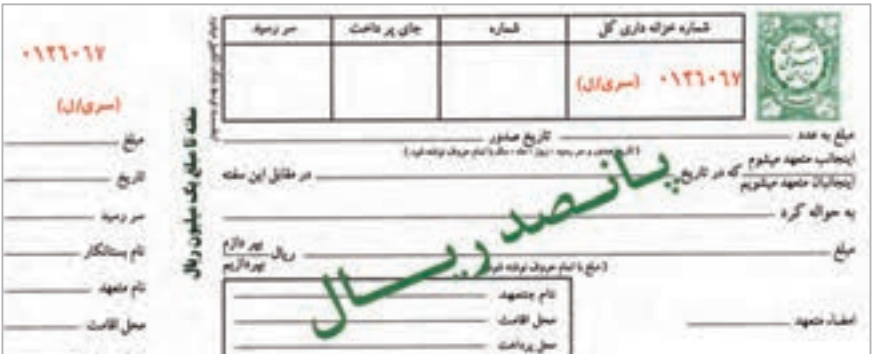

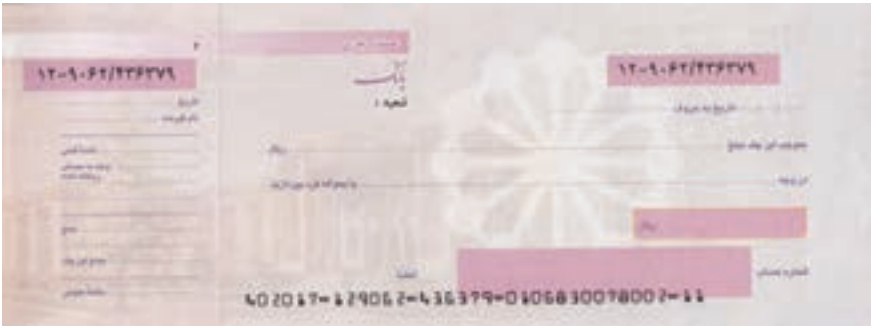

سفته یا سند طلب از نظر لغوی چیزی است که کسی برحسب آن از دیگری به رسم عاریت یا قرض بگیرد و در شهری دیگر یا مدتی بعد، آن را مسترد دارد.
قانون تجارت ایران، سفته را به طریق زیر تعریف نموده است:
«سفته سندی است که به موجب آن امضاکننده تعهد می‌کند مبلغی در موعد معین یا عندالمطالبه در وجه حامل یا شخص معینی و یا به حواله‌کرد آن شخص کارسازی نماید». (مفاد ماده ۳۰۷)

چک

چک نوشته‌ای است که به موجب آن صادرکننده وجوهی را که نزد محال‌علیه دارد کلاً یا بعضاً مسترد یا به دیگری واگذار نماید.
در چک باید محل و تاریخ صدور قید شده و به امضای صادرکننده برسد چک نباید وعده داشته باشد.
چک ممکن است در وجه حامل یا شخص معین یا به حواله‌کرد باشد ـ ممکن است به دیگری منتقل شود.
وجه چک باید به محض ارائه کارسازی شود.
اگر چک در وجه حامل باشد کسی که وجه چک را دریافت می‌کند باید ظهر (پشت) آن را امضا یا مهر نماید.

CarGeek.Live

CarGeek.Live

- بیمه در مواجهه با خطرات، باعث اطمینان و آرامش در زندگی فردی و اجتماعی و اقتصادی می‌شود.
- بیمه، انتقال بار زیان‌های مالی بر شانه‌های شخص دیگر برای ایجاد اطمینان خاطر است.
- بیمه امکانی است که سازمان‌های تأمین اجتماعی برای کارگران و کلیه افراد شاغل فراهم آورده است تا از آنان در حین کار، بیکاری، از کار افتادگی، بازنشستگی و فوت (خانواده متوفی) حمایت مالی کند.
- کارفرما بنا بر قانون، موظف است قسمتی از دستمزد کارگر را تحت عنوان بیمه و مالیات از حقوق وی کسر و به حساب بیمه و اداره مالیات واریز نماید.
- حق بیمه اجباری توسط کارگر (سهم ۷ درصد) و کارفرما (سهم ۲۳ درصد) پرداخت می شود.
- در بیمه خویش فرما، کارگر خود می تواند با پرداخت مستقیم حق بیمه، از مزایای آن بهره مند شود.
- مالیات به دستمزدهایی که از مقدار مشخصی کمتر باشند، تعلق نمی‌گیرد. حداکثر دستمزدی که به آن مالیات تعلق نمی‌گیرد، ابتدای هر سال توسط دولت تعیین می‌شود.

انواع بیمه در محیط کار

الف: بیمه اجباری: شامل بیمه درمانی، بیمه بازنشستگی، بیمه بیکاری و از کار افتادگی، بیمه فوت

ب: بیمه‌های اختیاری: شامل بیمه حوادث، بیمه تکمیلی و ...

- در حالت کلی بیمه به دو نوع اجتماعی و بازرگانی تقسیم می‌گردد. معمولاً بیمه اجتماعی، اجباری است و بیمه بازرگانی، اختیاری می‌باشد. بیمه بازرگانی با توجه به نوع خطر به دو بخش بیمه زندگی و بیمه‌های غیر زندگی تقسیم می‌شوند.

عقود اسلامی

اسلام برای همه وجوه زندگی قوانینی دارد. وجود اقتصاد اسلامی مؤید این مطلب است که در حوزه اقتصاد معیشت و تأمین رفاه هم روش‌های خاصی موجود است که باید به آنها پرداخت، بانکداری اسلامی و عقود اسلامی از آن دسته هستند.

در بینش اسلامی، دریافت و پرداخت بهره، تحریم شده است، بنابراین عملیات بانکداری باید بدون بهره انجام شود و اسلام روش‌هایی را برای جایگزین‌کردن بهره پیشنهاد می‌کند که از آن جمله می‌توان از عقود اسلامی نام برد.

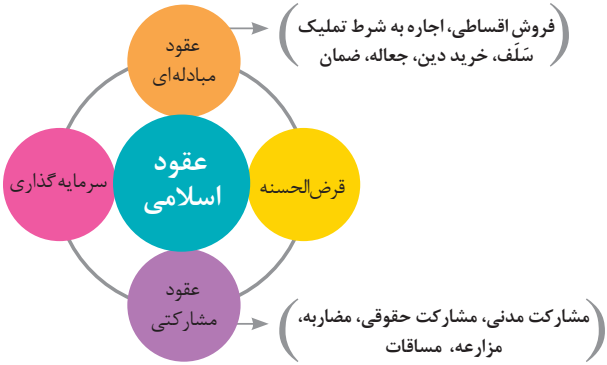

به‌طورکلی عقود اسلامی در نظام بانکی به چهار گروه تقسیم می‌شوند که عبارت‌اند از:

CarGeek.Live

CarGeek.Live

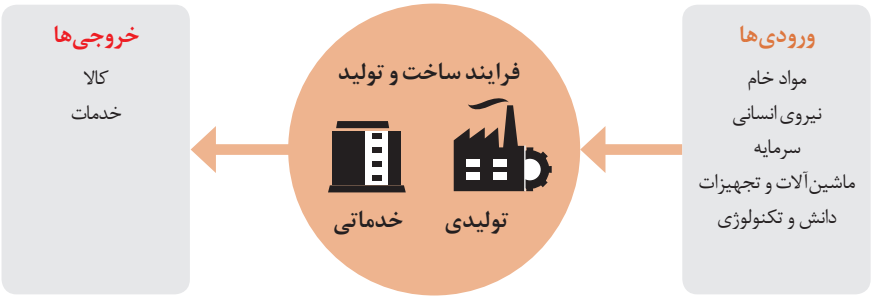

علائم مورد استفاده در نمودار جریان فرایند

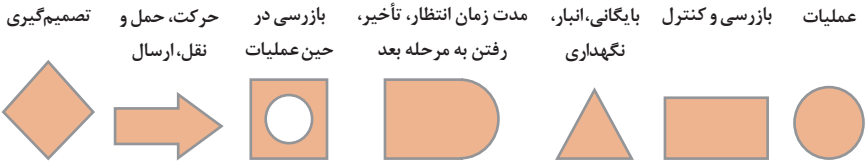

سیستم‌های تولید

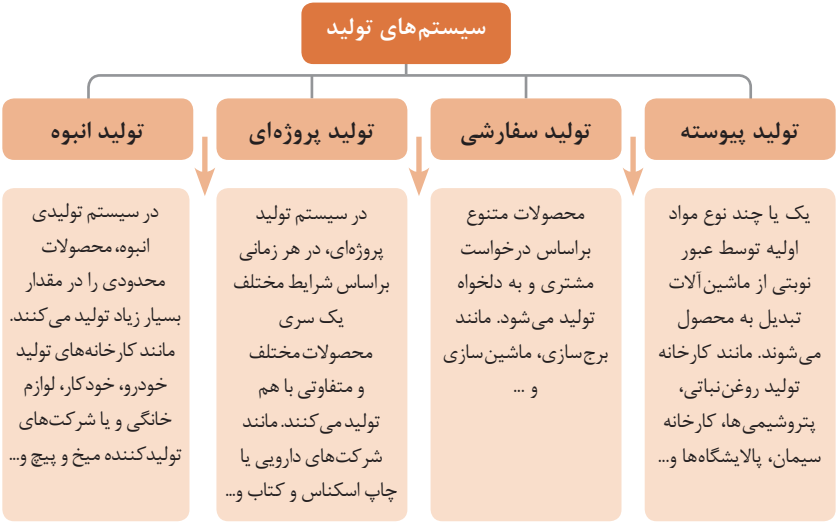

CarGeek.Live

CarGeek.Live

منابع تولید

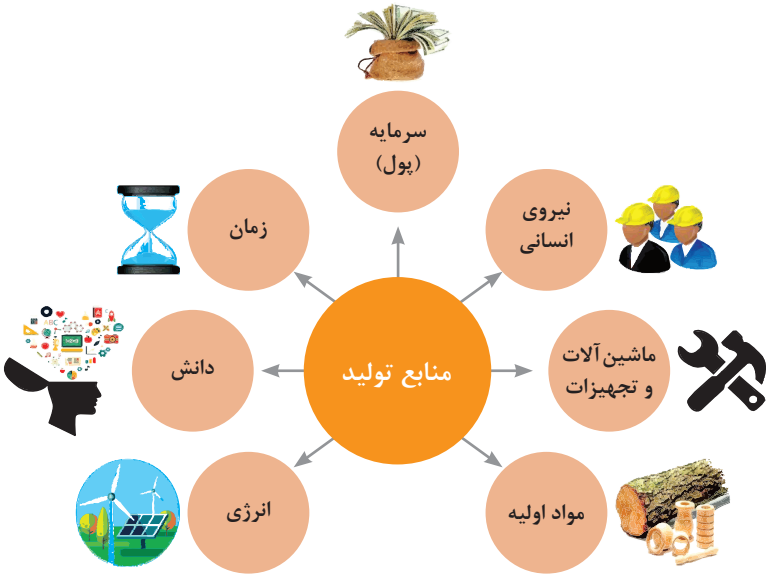

انواع مدیریت در تولید

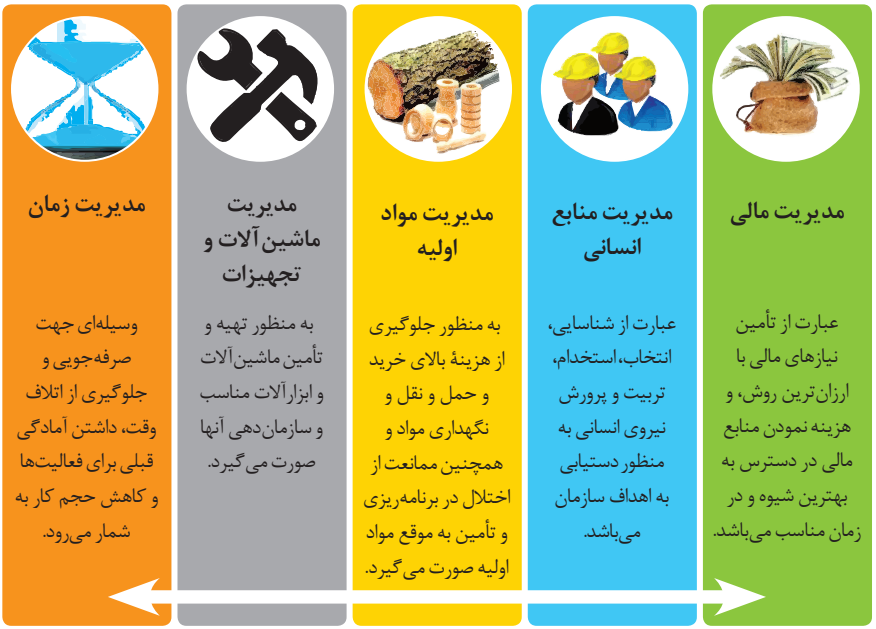

CarGeek.Live

CarGeek.Live

مدیریت زمان با ماتریس «فوری ـ مهم»

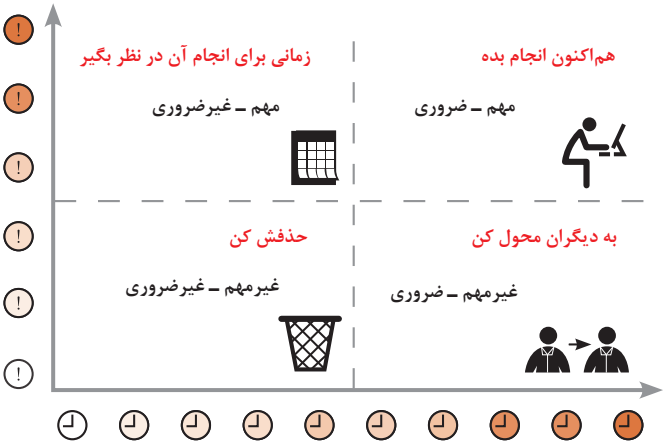

مراحل توسعه محصول جدید

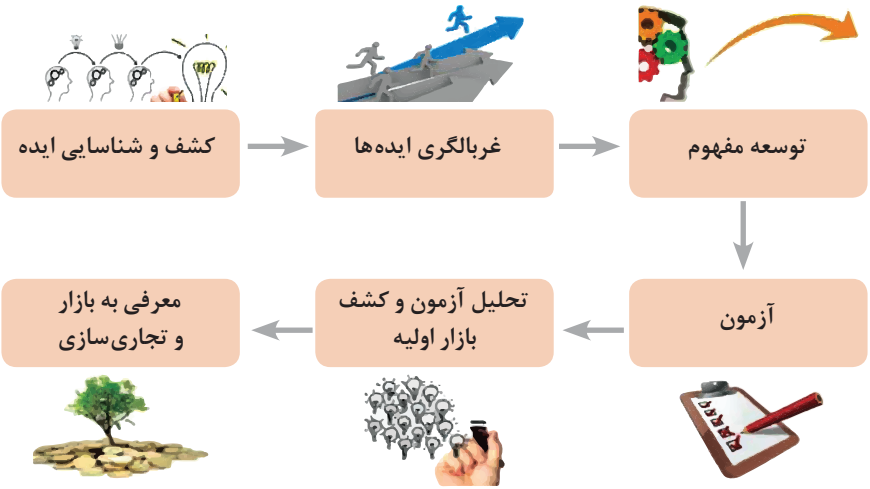

CarGeek.Live

CarGeek.Live

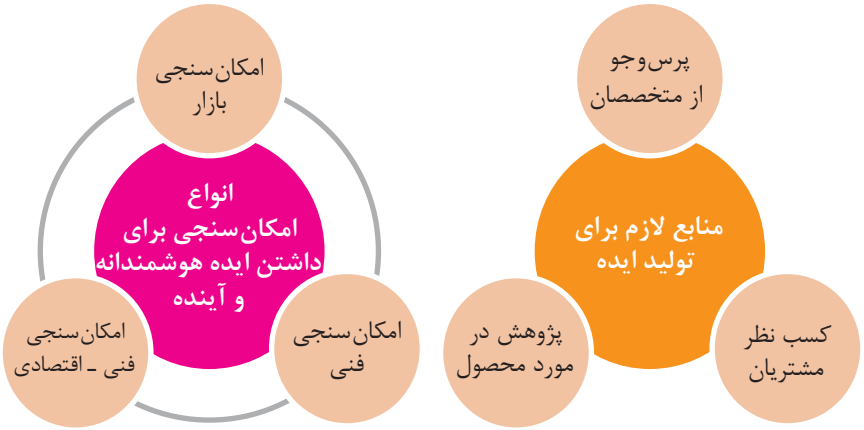

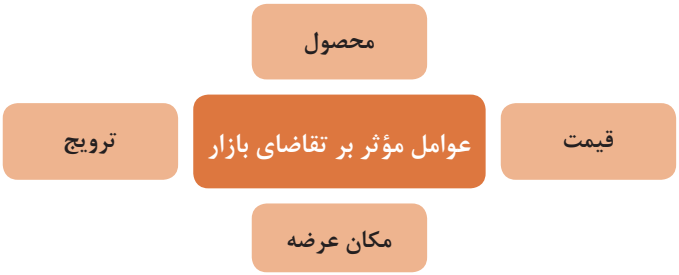

مفهوم کیفیت از دو دیدگاه

دیدگاه تولیدکننده

کیفیت نوع طراحی فرایند تولید، سطح عملکرد تجهیزات و فناوری ماشین‌آلات، آموزش و نظارت کارکنان و روش‌های کنترل کیفی

دیدگاه مشتری

مشخصه‌های کیفیت کالا
مشخصه‌های کیفیت خدمات

ساختار کلی نمودار علت و معلول یا استخوان ماهی

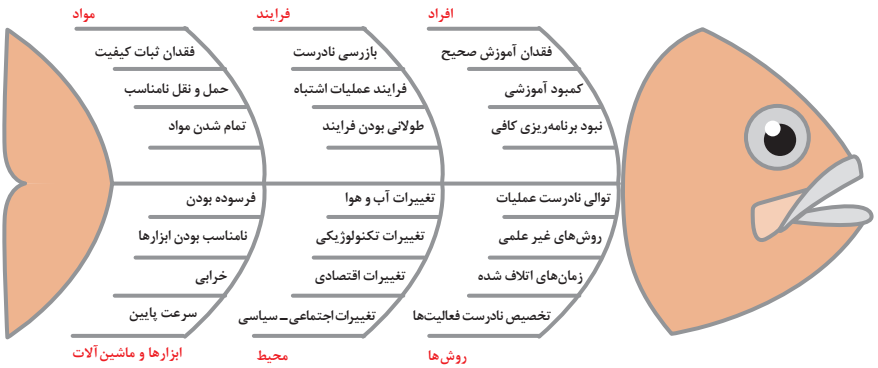

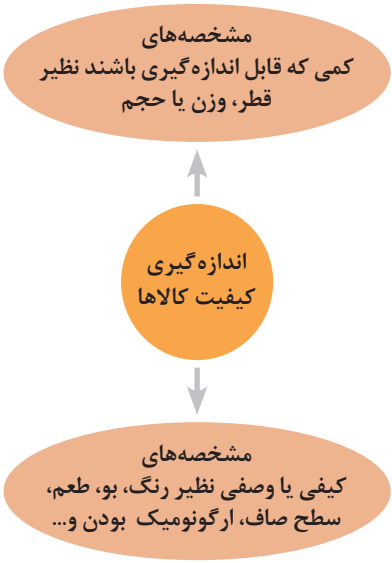

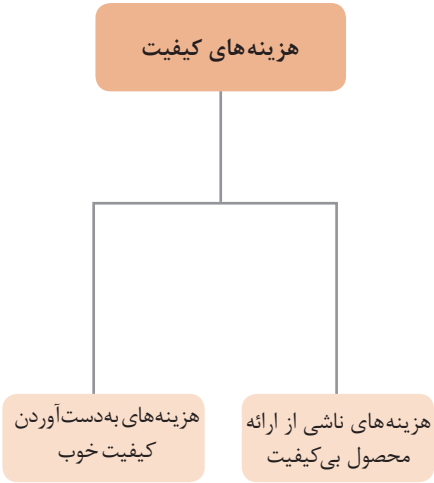

CarGeek.Live

CarGeek.Live

مراحل انجام فرایند مدیریت پروژه

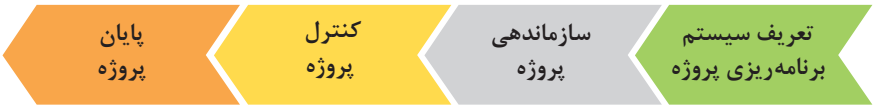

چرخه انجام کار

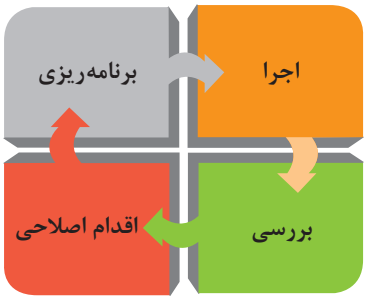

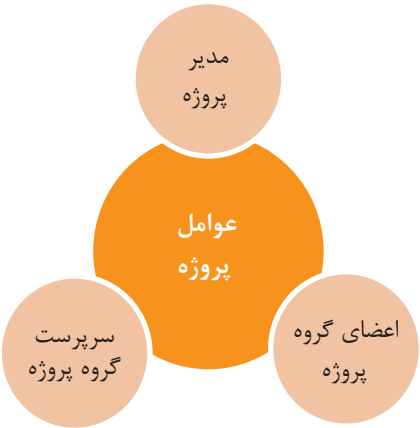

CarGeek.Live

CarGeek.Live

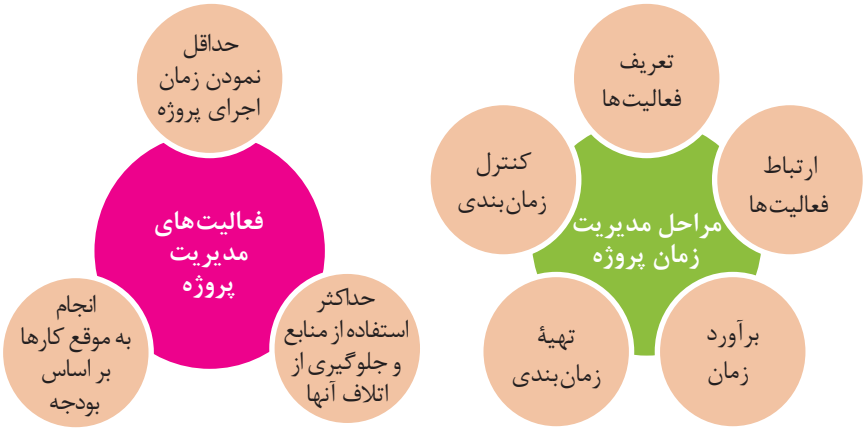

مراحل مدیریت هزینه پروژه

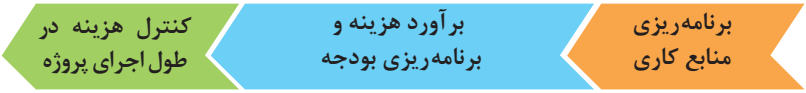

کاربرد فناوری‌های نوین

اولویت‌های علم و فناوری براساس سند جامع علمی کشور

- **اولویت‌های الف در فناوری:** فناوری هوافضا، فناوری ارتباطات و اطلاعات، فناوری هسته‌ای، فناوری نانو و میکرو، فناوری‌های نفت و گاز، فناوری زیستی، فناوری زیست‌محیطی، فناوری فرهنگی و نرم
- **اولویت‌های ب در فناوری:** لیزر، فوتونیک، زیست‌حسگرها، حسگرهای شیمیایی، مکاترونیک، خودکارسازی و روباتیک، نیم‌رساناها، کشتی‌سازی، مواد نوترکیب، بسپارها (پلیمرها)، حفظ و ذخایر ژنی، اکتشاف و استخراج مواد معدنی، پیش‌بینی و مقابله با زلزله و سیل و پدافند غیرعامل
- **اولویت‌های ج در فناوری:** اپتوالکترونیک، کاتالیست‌ها، مهندسی پزشکی، آلیاژهای فلزی، مواد مغناطیسی، سازه‌های دریایی، حمل و نقل ریلی، ترافیک و شهرسازی، مصالح ساختمانی سبک و مقاوم، احیای مراتع و جنگل‌ها و بهره‌برداری از آنها، فناوری بومی

منحنی پیشرفت فناوری از شروع تا پایان

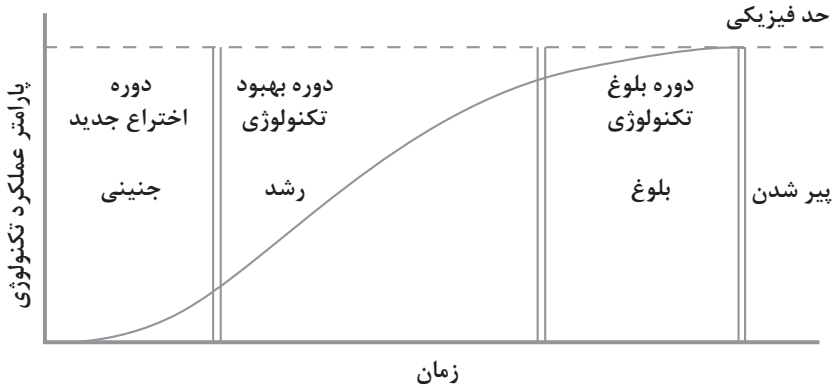

CarGeek.Live

CarGeek.Live

تجسمی از فناوری‌ها در آینده نزدیک

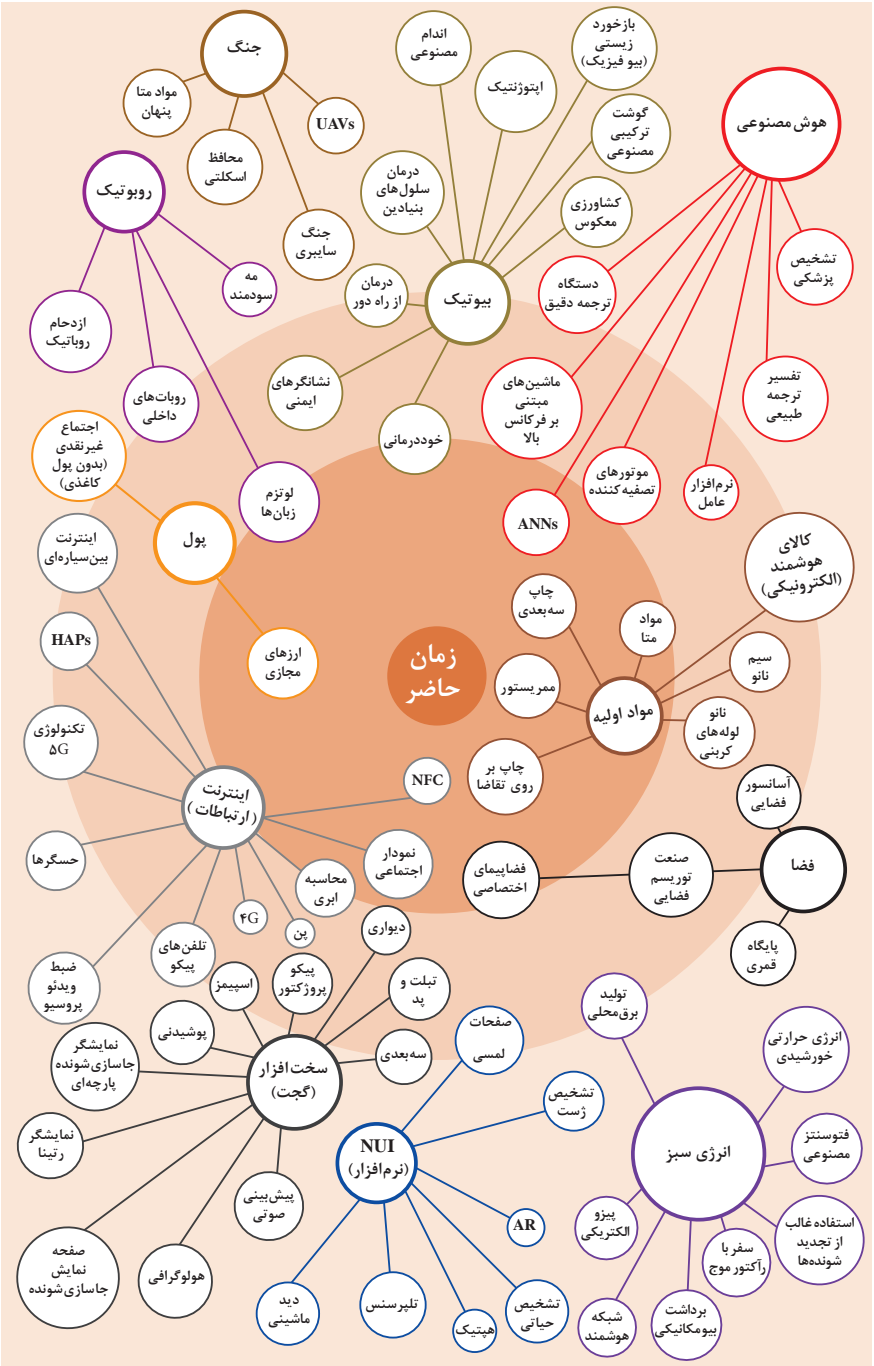

CarGeek.Live

CarGeek.Live

چرخه عمر محصول

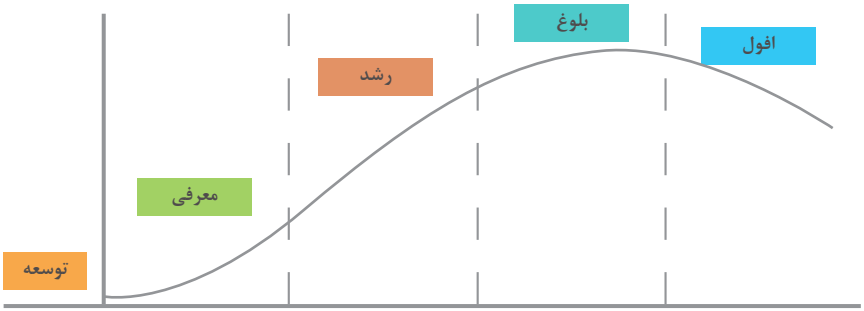

افول
تحلیل اطلاعات در رابطه با رقبا، ویژگی‌های مورد انتظار برای اضافه شدن به محصول برای کاهش سرعت افول و...

بلوغ
تحلیل اطلاعات مشتریان برای نگه‌داشتن بیشتر محصول در رقابت، تبلیغات، بازاریابی، کشف بازارهای جدید

رشد
تحلیل اطلاعات بازخوردهای مشتریان، اثربخشی تبلیغات، پیشنهادات تشویقی

معرفی
تحلیل اطلاعات مورد نیاز برای تبلیغات و معرفی محصول، تفاوت با رقبا، ویژگی‌های جدید

توسعه
تحلیل اطلاعات مربوط به نیازهای مشتریان آتی محصول، ویژگی‌های موجود و...

سطوح مختلف کسب و کار در دنیای دیجیتالی

سطح ۵
انجام فعالیت‌های کسب‌وکار به‌صورت الکترونیکی

سطح ۴
پردازش خودکار سفارشات و انجام فعالیت‌های دیگر به‌صورت الکترونیکی

سطح ۳
انجام خرید و فروش (سفارش و دریافت و پرداخت وجه) در وب‌سایت

سطح ۲
دریافت سفارش از طریق وب‌سایت

سطح ۱
ارائه اطلاعات از طریق وب‌سایت و ارسال ایمیل

CarGeek.Live

CarGeek.Live

ویژگی‌های کلان داده‌ها

اندازه	وجود حجم انبوهی از داده‌های تولید شده و ذخیره شده
تنوع	گوناگونی و تنوع زیاد داده‌های موجود
سرعت تولید	سرعت تولید کلان داده‌ها بسیار بالاست
ناپایداری	بسیاری از داده‌های کلان در لحظه ایجاد شده و از بین می‌روند که مشکلات ذخیره‌سازی را به همراه دارد
درستی	کیفیت و کامل بودن کلان داده می‌تواند بر نوع تحلیل‌ها تأثیرگذار باشد

کاربرد فناوری نانو

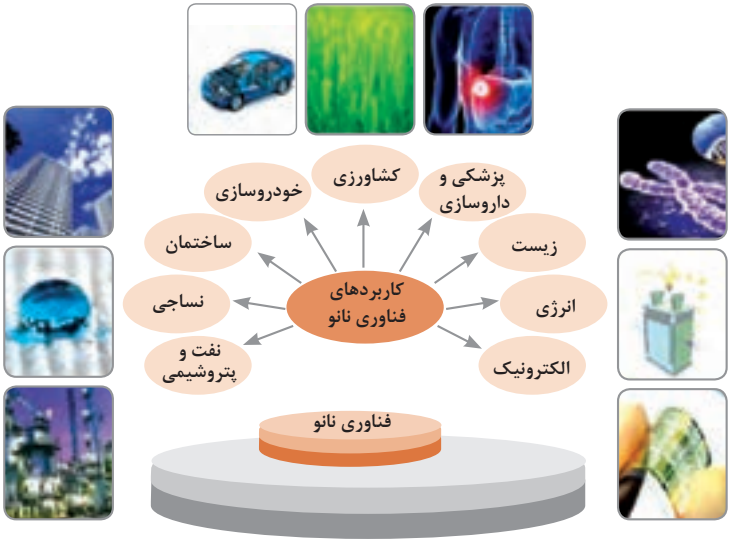

CarGeek.Live

CarGeek.Live

اخلاق حرفه‌ای

در انجام کارها به‌صورت شایسته بایستی به خدا، خود، خلق و خلقت همزمان توجه داشت و در انجام آنها باید علم، عمل، ایمان، تفکر و اخلاق را همراه کرد.

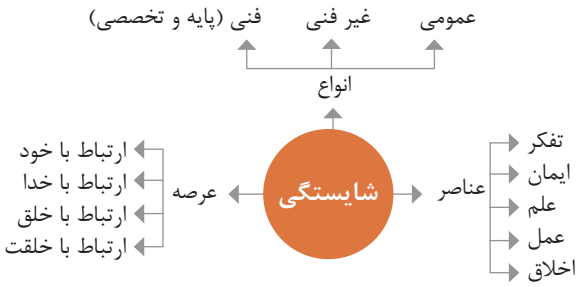

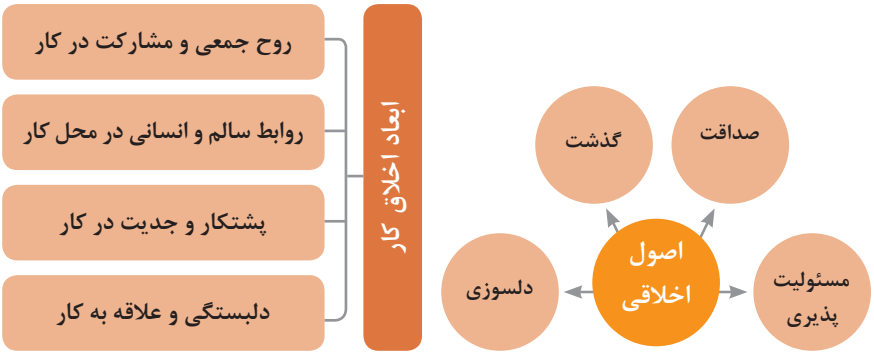

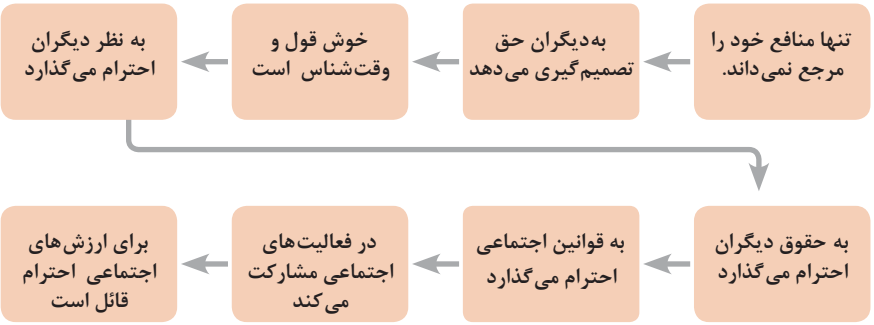

ویژگی رفتار احترام آمیز

CarGeek.Live

CarGeek.Live

دلسوز و رحیم هستند

رویکرد حمایتی دارند

به احساسات دیگران توجه می‌کنند

مشکلات دیگران را مشکل خود می‌دانند

در مصائب و مشکلات دیگران شریک می‌شوند

ویژگی افرادی که در حرفه شان خیرخواه هستند

برخی از کلیدهای زندگی شغلی و حرفه ای

۱ عبادت ده جزء دارد که نه جزء آن در کسب حلال است.
۲ کسی که در راه کسب روزی حلال برای خانواده اش بکوشد، مجاهد در راه خداست.
۳ بهترین درآمدها سود حاصل از معامله نیکو و پاک است.
۴ پاکیزه‌ترین مالی که انسان صرف می‌کند، آن است که از دسترنج خودش باشد.
۵ امانت‌داری، بی نیازی می آورد و خیانت، فقر می‌آورد.
۶ بهره‌آور ساختن مال از ایمان است.
۷ هرکس میانه روی و قناعت پیشه کند نعمتش پایدار شود.
۸ در ترازوی عمل چیزی سنگین‌تر از خُلق نیکو نیست.
۹ اشتغال به حرفه‌ای همراه با عفت نفس، از ثروت همراه با ناپاکی بهتر است.
۱۰ کسی که می‌خواهد کسبش پاک باشد، در داد و ستد فریب ندهد.
۱۱ هر صنعتگری برای درآمد زایی نیازمند سه خصلت است: مهارت و تخصص در کار، ادای امانت در کار و علاقمندی به صاحب کار.
۱۲ هر کس ریخت و پاش و اسراف کند، خداوند او را فقیر کند.
۱۳ زمانی که قومی کم فروشی کنند، خداوند آنان را با قحطی و کمبود محصولات عذاب می‌کند.
۱۴ به راستی خدای متعال دوست دارد هر یک از شما هر گاه کاری می‌کند آن را محکم و استوار کند.
۱۵ تجارت در وطن مایه سعادتمندی مرد است.

CarGeek.Live

CarGeek.Live

در شغل و حرفه

به عنوان عضوی از نیروی کار ماهر کشور در پیشگاه خداوند متعال که دانای آشکار و نهان است؛ متعهد می شوم :

- مسئولیت‌پذیری، درست‌کاری، امانت‌داری، گذشت، انصاف و بهره‌وری در تمام امور شغلی و حرفه‌ای را سرلوحه کارهای خود قرار دهم.
- کار خود را با تفکر، ایمان، علم، عمل و اخلاق در عرصه های ارتباط با خود، خدا، خلق و خلقت به‌صورت شایسته انجام دهم.
- در تعالی حرفه ای، یادگیری مداوم ، مهارت افزایی و کسب شایستگی و ارتقای صلاحیت‌های حرفه‌ای خویش کوشا باشم.
- مصالح افراد، مشتریان و جامعه را در انجام وظایف شغلی و حرفه ای بر منافع خود مقدم بدارم.
- با همت بلند و پشتکار برای کسب روزی حلال و تولید ثروت از طریق آن تلاش نمایم.
- از بطالت، بیکاری، اسراف، ربا، کم فروشی، گران فروشی و زیاده خواهی پرهیز کنم.
- در انجام وظایف شغلی و حرفه‌ای ، آنچه برای خود می پسندم، برای دیگران هم بپسندم و آنچه برای خود نمی پسندم برای دیگران نیز نپسندم.
- از کار، تولید، کالا، سرمایه و خدمات کشور خود در انجام وظایف شغلی و حرفه ای حمایت کنم.
- برای مخلوقات هستی، محیط زیست و منابع طبیعی کشورم ارزش قائل شوم و در حفظ آن بکوشم.
- از حیا و عفت، آراستگی ظاهری و پوشیدن لباس مناسب برخوردار باشم.
- همواره در حفظ و ارتقاء سلامت و بهداشت خود و دیگران در محیط کار تلاش نمایم.
- در انجام وظایف شغلی و حرفه‌ای در تمامی سطوح ، حقوق مالکیت معنوی و مادی اشخاص ، شرکت‌ها و بنگاه‌های تولیدی و خدماتی را رعایت کرده و بر اساس قانون عمل نمایم.

و از خداوند متعال می‌خواهم در پیمودن این راه بزرگ، بینش مرا افزون، اراده‌ام را راسخ و گام‌هایم را استوار گرداند.

CarGeek.Live

CarGeek.Live

جدول عناوین دروس شایستگی‌های مشترک و پودمان‌های آنها		
پایه	درس	پودمان‌ها
۱۰	آب، خاک، گیاه- گروه کشاورزی و غذا	خاک
		خواص شیمیایی و بهسازی خاک
		خواص آب
		منابع آب
		کشت و نگهداری گیاهان
۱۰	ارتباط مؤثر-گروه بهداشت و سلامت	اهمیت، اهداف و عناصر ارتباط
		ارتباط مؤثر با خود و مهارت‌های ارتباطی
		ارتباط مؤثر با خدا، خلقت و جامعه
		ارتباط مؤثر در کسب و کار
		اهمیت و کار کردن زبان بدن و فنون مذاکره
۱۰	ارتباط مؤثر-گروه خدمات	اهمیت، اهداف و عناصر ارتباط
		ارتباط مؤثر با خود و مهارت‌های ارتباطی
		ارتباط مؤثر با خدا، خلقت و جامعه
		ارتباط مؤثر در کسب و کار
		اهمیت و کار کردن زبان بدن و فنون مذاکره
۱۰	نقشه‌کشی فنی رایانه‌ای- گروه برق و رایانه	ترسیم با دست آزاد
		تجزیه و تحلیل نما و حجم
		ترسیم سه‌نما و حجم
		ترسیم با رایانه
		نقشه‌کشی رایانه‌ای
۱۰	نقشه‌کشی فنی رایانه‌ای-گروه مکانیک	نقشه‌خوانی
		ترسیم نقشه
		نقشه‌برداری از روی قطعه
		کنترل کیفیت نقشه
		ترسیم پروژه با رایانه
۱۰	نقشه‌کشی فنی رایانه‌ای-گروه مواد و فراوری	نقشه‌خوانی
		ترسیم نقشه
		نقشه‌برداری از روی قطعه
		کنترل کیفیت نقشه
		ترسیم پروژه با رایانه

CarGeek.Live

CarGeek.Live

جدول عناوین دروس شایستگی‌های مشترک و پودمان‌های آنها		
پایه	درس	پودمان‌ها
۱۰	نقشه‌کشی فنی رایانه‌ای- معماری و ساختمان	ترسیم فنی و هندسی
		نقشه‌های ساختمانی
		ترسیم های سه بعدی
		خروجی دوبعدی از فضای سه بعدی
		کنترل کیفیت نقشه و ارائهٔ پروژه
۱۰	طراحی و زبان بصری- گروه هنر	خلق‌هنری، زبان بصری و هنر طراحی
		طراحی ابزار دیدن و خلق اثر هنری
		نقطه، خط و طراحی خطی
		سطح، شکل و حجم، به کارگیری اصول ترکیب‌بندی در خلق آثار هنری
		نور و سایه در هنرهای بصری، رنگ و کاربرد آن در هنر

جدول عناوین دروس شایستگی‌های پایه و پودمان‌های آنها		
پایه	درس	پودمان‌ها
۱۰	ریاضی ۱	حل مسائل به کمک رابطه بین کمیت های متناسب
		کاربرد درصد در حل مسائل زندگی روزمره
		مدل‌سازی برخی وضعیت ها به کمک معادله درجه دوم
		تفسیر توان رسانی به توان عددهای گویا به کمک ریشه گیری
		مدل‌سازی و حل مسائل به کمک نسبت های مثلثاتی یک زاویه

جدول عناوین دروس شایستگی‌های پایه و پودمان‌های آنها		
پایه	درس	پودمان‌ها
۱۱	ریاضی ۲	به کارگیری تابع در مدل‌سازی و حل مسائل
		مدل‌سازی و حل مسائل مرتبط با معادله ها و نامعادله ها
		مدل‌سازی و حل مسائل به کمک نسبت های مثلثاتی زاویه دلخواه
		حل مسائل مرتبط با لگاریتم ها
		تحلیل وضعیت‌ها به کمک مفاهیم آماری

CarGeek.Live

CarGeek.Live

۱۲	ریاضی ۳	به کارگیری برخی تابع‌ها در زندگی روزمره
		تحلیل وضعیت ها به کمک مفهوم حد
		مقایسه حدهای یک طرفه و دو طرفه و پیوستگی تابع‌ها
		تحلیل وضعیت ها به کمک مفهوم مشتق
		به کارگیری مشتق در تعیین رفتار تابع ها
۱۰	فیزیک	به کارگیری مفاهیم، کمیت ها و ابزار اندازه گیری
		تحلیل انواع حرکت و کاربرد قوانین نیرو در زندگی روزمره
		مقایسه حالت های ماده و محاسبه فشار در شاره ها
		تحلیل تغییرات دما و محاسبه گرمای مبادله شده
		تحلیل جریان الکتریکی و محاسبه مقاومت الکتریکی در مدارهای الکتریکی
۱۱	شیمی	به‌کارگیری مفاهیم پایه شیمی در زندگی
		تحلیل فرایندهای شیمیایی
		مقایسه محلول ها و کلویید ها
		به کارگیری مفاهیم الکتروشیمی در زندگی
		به کارگیری ترکیب های کربن دار در زندگی

جدول عناوین دروس شایستگی‌های پایه و پودمان‌های آنها

پایه	درس	پودمان‌ها
۱۰	زیست شناسی	تجزیه و تحلیل انواع ترکیبات شیمیایی موجودات زنده
		بررسی ساختار ویروس ها، باکتری ها، آغازیان و قارچ ها
		معرفی و چگونگی رده بندی جانوران
		معرفی و چگونگی رده بندی گیاهان
		تعیین عوامل مؤثر بر بهبود کیفیت محیط زیست

CarGeek.Live

CarGeek.Live

جدول عناوین دروس شایستگی‌های غیرفنی و پودمان‌های آنها		
پایه	درس	پودمان‌ها
۱۰	الزامات محیط کار	تحلیل محیط کار و برقراری ارتباطات انسانی
		تحلیل عملکرد فناوری در محیط‌کار
		به کارگیری قوانین در محیط کار
		به کارگیری ایمنی و بهداشت در محیط‌کار
		مهارت کاریابی
۱۱	کاربرد فناوری های نوین	به کارگیری سواد فناورانه
		تحلیل فناوری اطلاعات و ارتباطات
		تجزیه و تحلیل فناوری های همگرا و به کارگیری مواد نوترکیب
		به کارگیری انرژی های تجدید پذیر
		تجزیه و تحلیل فرایند ایده تا محصول
۱۱	مدیریت تولید	تولید و مدیریت تولید
		مدیریت منابع تولید
		توسعه محصول جدید
		مدیریت کیفیت
		مدیریت پروژه
۱۱	کارگاه نوآوری و کارآفرینی	حل خلاقانه مسائل
		نوآوری و تجاری‌سازی محصول
		طراحی کسب و کار
		بازاریابی و فروش
		ایجاد کسب و کار نوآورانه
۱۲	اخلاق حرفه‌ای	امانت‌داری
		مسئولیت‌پذیری
		درستکاری
		رعایت انصاف
		بهره‌وری

CarGeek.Live

CarGeek.Live

زندگی دانشمندان

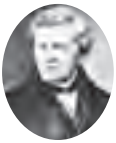

George Simon Ohm (1787-1854)

جرج سیمون اهم، در ۱۸ سالگی معلم ریاضی شد و پس از گرفتن دکترای ریاضی، استاد دانشگاه شهر کلن شد و به تدریس پرداخت.

اهم با استفاده از تشابهی که میان گرما و الکتریسیته کشف کرد به اندازه‌گیری شدت جریان الکتریکی پرداخت و قانونی را ارائه داد که امروزه به نام قانون «اهم» معروف است. انجمن سلطنتی انگلستان بزرگ‌ترین نشان علمی‌خود را به پاس کشف این قانون به او اهدا کرد. واحد مقاومت الکتریکی نیز به احترام او اهم (ohm) نامیده می‌شود.
اهم چنین دریافت که اگر ولتاژ منبع تغذیه را ثابت نگه داریم و مقدار مقاومت مدار را افزایش دهیم جریان مدار کاهش می‌یابد.

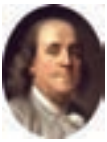

بنیامین فرانکلین (Benjamin Franklin) مخترع برق‌گیر و عینک دوکانونی، (متولد ۱۷۰۶ م)

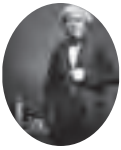

Michael Faraday (1791-1867)

میشل فارادی (۱۸۶۷-۱۷۹۱) شیمی‌دان و فیزیک‌دان انگلیسی که ظرفیت خازن به نام او ثبت شده است.

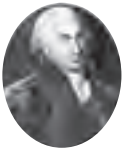

چارل آگوستَن دو کولُن
(به فرانسوی Charles-Augustin de Coulomb) تولد۱۴ ژوئن ۱۷۳۶ در آنگولم فرانسه - درگذشت ۲۳ اوت ۱۸۰۶ در پاریس- فیزیک‌دان

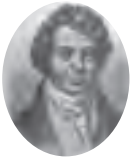

Andre Marie Amper (1775-1836)

آندره ماری آمپر، اولین کسی بود که دستگاه اندازه‌گیری جریان الکتریکی را ساخت. واحد جریان الکتریکی به احترام او به نام «آمپر» و نماد (A) نامیده شده است.

CarGeek.Live

CarGeek.Live

مصرف کننده‌های انرژی الکتریکی

مصرف‌کننده‌های انرژی الکتریکی در انتهای مسیر تولید، انتقال و توزیع انرژی الکتریکی قرار دارند. مصرف‌کننده‌های انرژی الکتریکی عبارت‌اند از :

- بخش مصارف خانگی
- بخش مصارف صنعتی و تجاری
- بخش مصارف کشاورزی
- بخش مصارف عمومی شامل مراکز فرهنگی هنری، تفریحی

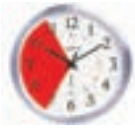

انرژی الکتریکی در این بخش‌ها درتجهیزات زیر مصرف می‌شود:

- موتورهای الکتریکی مثل یخچال‌ها، کولرها، پمپ‌های صنعتی و آب
- روشنایی مثل لامپ LED، لامپ CFL و فلورسنت
- گرمازا مثل سماور برقی، پلوپز برقی و المنت‌ها و نظایر آن

زمان اوج مصرف انرژی الکتریکی

به ساعاتی که مصرف انرژی الکتریکی در کل کشور زیاد باشد، ساعت اوج[1] مصرف انرژی الکتریکی گفته می‌شود. اوج مصرف روزانه شبکه سراسری انرژی الکتریکی به زمان غروب آفتاب، تاریک شدن هوا و وسایل مصرف‌کننده‌های روشنایی بستگی دارد. در این زمان در بخش تجاری و خانگی مصرف‌کننده دیگری نظیر یخچال و فریزر و تلویزیون هم‌زمان با مصرف کننده‌های روشنایی مورد استفاده قرار می‌گیرند. ساعات اوج مصرف روزانه انرژی الکتریکی در کشور ما در تابستان بین ساعات ۱۹ تا ۲۳ و در زمستان بین ساعات ۱۸ تا ۲۲ است. همچنین در بعضی از فصل‌های سال (تابستان) مصرف انرژی الکتریکی نسبت به سایر فصول سال به دلیل اضافه شدن وسایل سرمایشی نظیر کولر بیشتر است که به آن اوج مصرف فصلی می‌گویند. در شکل زیر، پیک مصرف برق کشور (برحسب مگاوات) در تیرماه سال‌های ۱۳۹۲و۱۳۹۳ نشان داده شده است.

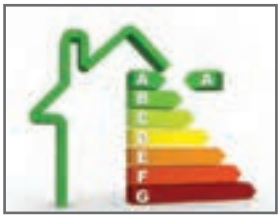

آشنایی با برچسب انرژی

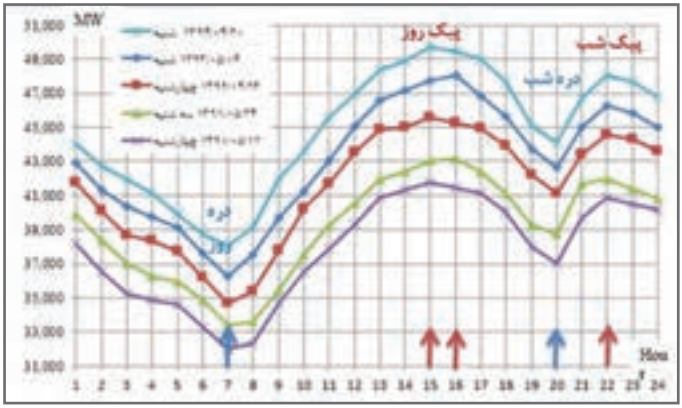

اوج مصرف برق در تیرماه

۱- Peak

CarGeek.Live

CarGeek.Live

همه مردم به دنبال تهیه بهترین وسیله برقی جهت استفاده در زندگی روزمره هستند. در عصر تکنولوژی تنوع بسیاری در نوع و کیفیت محصولات برقی در بازار وجود دارد. این تنوع در تعداد قابل ملاحظه‌ای روبه افزایش است. بنابراین انتخاب و خرید وسایل برقی، اطمینان از بازدهی و میزان مصرف انرژی دستگاه‌های مورد نظر برای مصرف‌کنندگان دارای اهمیت و ضرورت بسیاری است. ایجاد اطمینان از کیفیت محصول ازطریق آزمایش لوازم برقی و تعیین رتبه کارایی آنها در آزمایشگاه ملی صرفه‌جویی انرژی انجام شده و در آنجا نیز نصب برچسب انرژی انجام می‌شود.

برچسب انرژی امروزه در اغلب کشورهای جهان وجود دارد و مصرف‌کنندگان را با میزان مصرف انرژی هریک از وسایل خانگی انرژی‌بر، آشنا می‌کند. همچنین اطلاعات مشترک در همه وسایل اطلاعات اختصاصی مرتبط به هر وسیله انرژی بر را در اختیار مصرف‌کنندگان قرار می‌دهد. مصرف‌کننده می‌تواند با توجه به این اطلاعات در هنگام خرید، دستگاهی را انتخاب کند که در مقایسه با سایر مدل‌های مشابه دارای مصرف انرژی کمتر و بازدهی بیشتری باشد. برچسب انرژی از قسمت‌های مختلفی تشکیل شده است که هر قسمت نمایانگر اطلاعاتی است.

■ بخش‌های مختلف برچسب انرژی

سه بخش اولیه برچسب که در تمامی وسایل انرژی‌بر خانگی مشترک است به ترتیب نمایانگر علامت تجاری، نام کارخانه سازنده و مدل دستگاه می‌باشد. بخش چهارم برچسب انرژی به وسیله هفت حرف لاتین از A تا G در هفت طیف رنگی درجه‌بندی شده است که هریک از حروف و یا رنگ‌ها معرف درجه‌ای از مصرف انرژی و کارایی دستگاه است. حرف A نشانگر کمترین مصرف انرژی و بیشترین بازدهی دستگاه و حرف G نشانگر بیشترین مصرف انرژی و کمترین بازدهی دستگاه است. بنابراین هرچه رتبه برچسب دستگاه بیشتر باشد کارایی آن نسبت به میزان انرژی که مصرف می‌کند بیشتر است. بخش پنجم، نمایانگر مصرف انرژی دستگاه و سایر بخش‌ها بیانگر اطلاعات اختصاصی در مورد هریک از وسایل است. به طور مثال این بخش در ماشین لباسشویی نشانگر میزان قدرت پاک‌کنندگی، قدرت خشک‌کن، ظرفیت و میزان مصرف آب و در یخچال نیز نشانگر حجم قسمت یخچال و فریزر دستگاه می‌باشد و آخرین بخش برچسب انرژی در تمامی

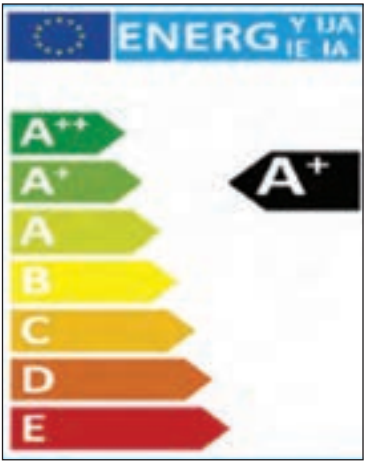

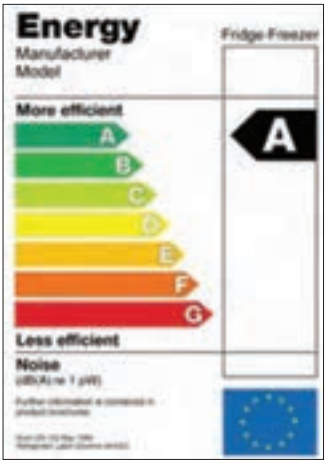

برچسب انرژی بازده انرژی A

CarGeek.Live

CarGeek.Live

وسایل علامت مؤسسه استاندارد را نشان می‌دهد. استفاده از برچسب انرژی مزایای گوناگونی برای مصرف‌کنندگان این گونه وسایل دارد.

۱ انتخاب درست و آگاهانه مردم در هنگام خرید وسایل برقی خانگی

۲ آشنا ساختن مصرف‌کنندگان یا میزان کارایی و بازدهی وسایل برقی خانگی

۳ بهینه‌سازی و کاهش مصرف انرژی

۴ کاهش هزینه انرژی مصرفی در خانواده‌ها

۵ کاهش آلودگی محیط زیست

۶ ارائه اطلاعات اختصاصی ویژه هر وسیله برقی

با توجه به اهمیت و ارزش انرژی از سال ۲۰۱۰ میلادی، درجه‌بندی برچسب انرژی از A به A^{+++} ارتقا داده شده است.

مصرف انرژی یخچال فریزر با ظرفیت یکسان و رتبه‌های متفاوت

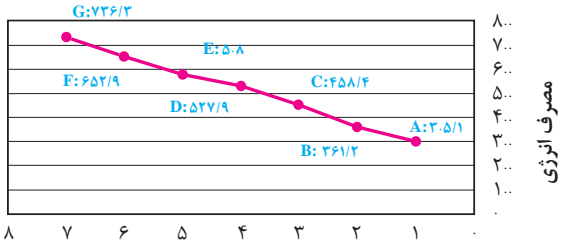

مصرف انرژی فریزر با ظرفیت یکسان و رتبه‌های متفاوت

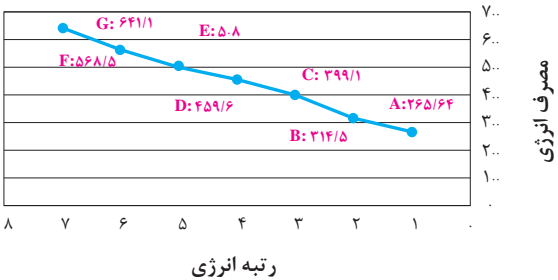

مقایسه برچسب انرژی

CarGeek.Live

CarGeek.Live

در شکل زیر مقایسه دو نوع برچسب را مشاهده می‌کنید.

متغیرها	برچسب انرژی قدیمی اروپا و استاندارد ملّی	برچسب انرژی جدید بر اساس دستورالعمل اروپا و استاندارد ملّی
شاخص بازده	شاخص بازده انرژی(درصد)= مصرف سالانه دستگاه / مصرف انرژی استاندارد سالانه	$EEI=\frac{AEc}{SAEc}\times 100$ AEc مصرف انرژی سالیانه وسیله برودتی SAEc مصرف انرژی سالیانه استاندارد وسیله برودتی
بازه‌های رتبه مصرف	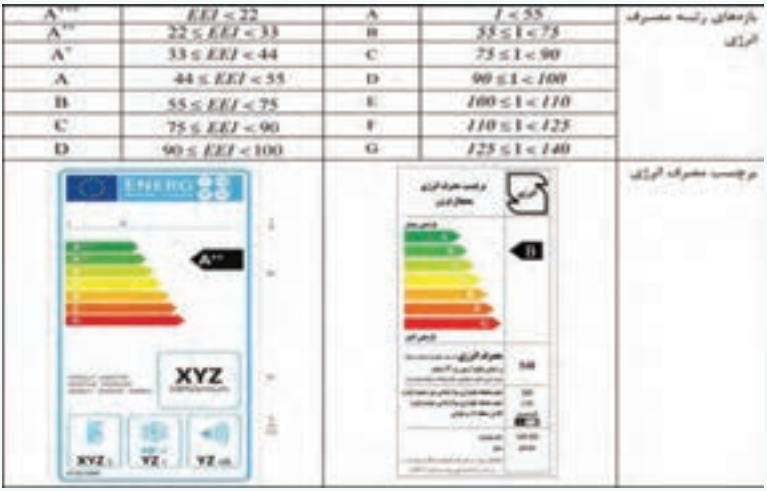	

A^{+++}	$EEI < 22$	A	$I < 55$
A^{++}	$22 \le EEI < 33$	B	$55 \le I < 75$
A^{+}	$33 \le EEI < 44$	C	$75 \le I < 90$
A	$44 \le EEI < 55$	D	$90 \le I < 100$
B	$55 \le EEI < 75$	E	$100 \le I < 110$
C	$75 \le EEI < 90$	F	$110 \le I < 125$
D	$90 \le EEI < 100$	G	$125 \le I < 140$

معرفی پایگاه اینترنتی:

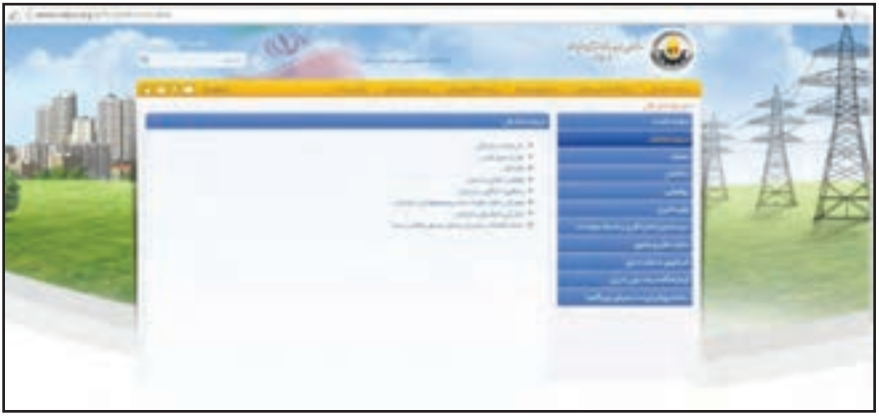

در پایگاه اینترنتی سازمان بهره‌وری انرژی ایران«سابا» http://www.saba.org.ir/ می‌توانید مطالعات بیشتری درمورد مصرف‌کننده‌های الکتریکی و لوازم خانگی برقی و برچسب انرژی داشته باشید (شکل زیر).

CarGeek.Live

CarGeek.Live

نکات ایمنی و صرفه‌جویی در مصرف برق

سؤال۱ـ برای جمع‌آوری قطعات شکسته یک لامپ کم‌مصرف چه موارد ایمنی باید رعایت شود؟ مراحل و نحوه جمع‌آوری قطعات لامپ را تشریح کنید. آیا در ایران، مرکزی برای بازیافت این نوع لامپ‌ها وجود دارد؟

سؤال۲

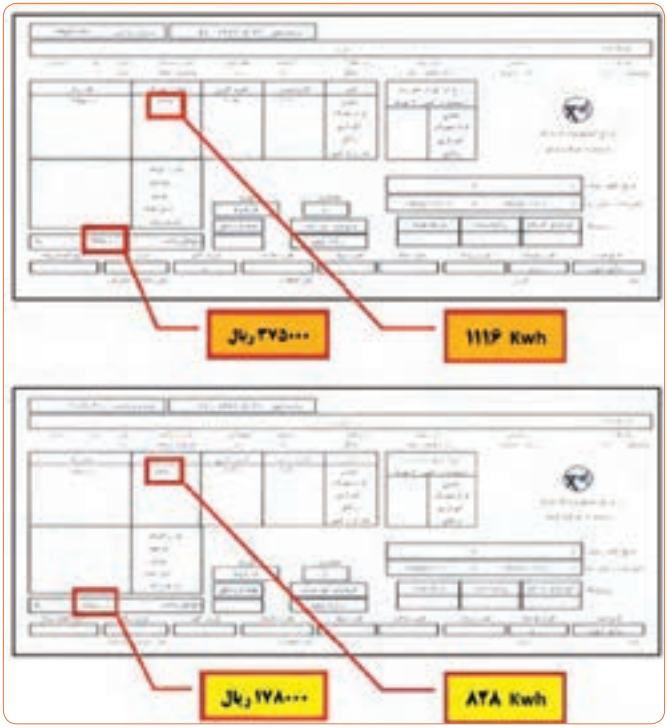

ـ شکل زیر مربوط به قبض برق یک آپارتمان در دو بازه دوماهه است. روشنایی این آپارتمان در یک فاصله دوماهه از لامپ ۱۰۰ وات رشته‌ای و دو ماه بعدی از لامپ ۲۰ وات کم‌مصرف استفاده کرده است. میزان مصرف انرژی و برق‌بها در این دو زمان چه تفاوتی دارد؟ چرا؟

مدیریت هوشمند ساختمان (BMS)

■ ساختمان هوشمند

ساختمان هوشمند بنایی است که در آن از آخرین فناوری‌ها استفاده شده باشد.

در ساختمان هوشمند دسترسی و کنترل تمامی امکانات موجود در آن از راه‌های سیستم کنترل مرکزی، امواج رادیویی و کنترل از راه دور میسر می‌شود و شما قادر به کنترل هوشمند تمامی دستگاه‌های موجود در ساختمان و آگاهی از وضعیت کارکرد آنها هستید.

در یک ساختمان هوشمند با بهره گرفتن از امکانات سخت‌افزاری و نرم‌افزاری فناوری مدرن این امکان را می‌توان فراهم آورد تا بتوان اجزا و تجهیزات مختلف را به‌طور خودکار کنترل کرد و

CarGeek.Live

CarGeek.Live

از این شرایط در جهت بهبود کیفی شرایط زیستی استفاده کرد؛ برای مثال این سیستم به‌صورت خودکار با روشن و خاموش‌کردن سیستم‌های تهویه، هوای مناسب و مطبوعی را برای ساکنین به وجود می‌آورد و این حالت در راستای کاهش مصرف انرژی و بهینه‌سازی مصرف سوخت در ساختمان (مبحث نوزدهم ـ مقررات ملی ساختمان) خواهد بود.

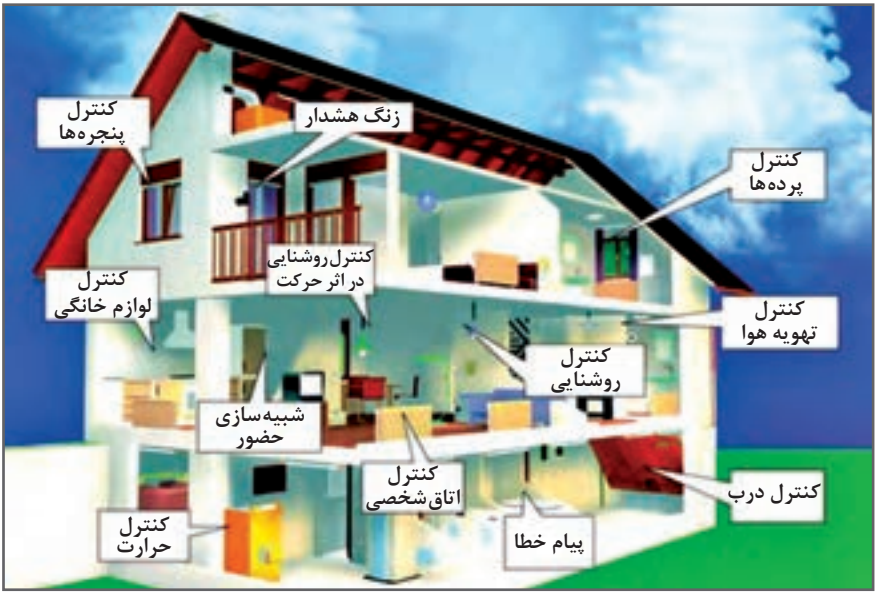

بیشترین مصرف انرژی در ساختمان توسط سیستم روشنایی صورت می گیرد که با هوشمندسازی این سیستم می‌توان از اتلاف انرژی تا حد زیادی جلوگیری کرد. این عمل با ترکیب روشنایی روز و روشنایی مصنوعی به بهترین نحو و خاموش کردن چراغ‌ها در زمان بدون مصرف به وجود می‌آید. شکل زیر مدیریت هوشمند در یک ساختمان را نشان می‌دهد.

مدیریت هوشمند در یک ساختمان

مدیریت مصرف انرژی در ساختمان هوشمند تأثیر بسزایی در صرفه‌جویی مصرف انرژی دارد. وابسته کردن نور و سیستم تهویه به حضور شخص و برنامه‌ریزی بهینه دمای اتاق‌ها در ساعات مختلف شبانه‌روز از مصادیق مدیریت مصرف انرژی هستند.
جلوگیری از تابش مستقیم نور آفتاب به داخل ساختمان در تابستان توسط کنترل اتوماتیک پرده و کرکره، سبب صرفه‌جویی در مصرف انرژی الکتریکی برای دستگاه‌های سرمایشی می‌شود.
سیستم‌های روشنایی، ایمنی، در و پنجره، پرده، کرکره و سایه‌بان، گرمایشی، سرمایشی و تهویه مطبوع، صوتی، تصویری، آیفون تصویری، آبیاری خودکار، کنترل تأسیسات استخر، سونا و جکوزی و سیستم‌های ارتباطی (تلفن، پیام‌گیر، تلفن سانترال و اینترنت) و وسایل الکتریکی از مهم‌ترین وسایل و تجهیزات قابل کنترل در ساختمان‌های هوشمند هستند.

CarGeek.Live

CarGeek.Live

در ساختمان هوشمند با بررسی نیازهای مختلف ساختمان سیستم کنترلی مورد نیاز برای ساختمان طراحی و ساخته می‌شود. به‌طور کلی نیازهای یک ساختمان عبارت‌اند از:

■ روشنایی

یکی از عمده‌ترین کنترل‌های مورد نیاز ساختمان‌های هوشمند، کنترل روشنایی فضا است که با ایجاد روشنایی متناسب با محیط و نوع فعالیت، موجب ایجاد آرامش افراد و محیط خواهد شد. روشن و خاموش کردن لامپ‌ها و تنظیم میزان روشنایی آنها در کنار سایر اقدامات پیش‌بینی شده مثل تنظیم پرده‌ها با توجه به نور محیط، تنظیم سایه‌بان‌های پنجره با توجه به آب و هوا و کنترل سیستم روشنایی اضطراری موجب صرفه‌جویی در مصرف انرژی می‌شود.

■ تهویه

از کنترل‌های مورد نیاز ساختمان‌های هوشمند، مناسب‌سازی هوای داخل و صرفه‌جویی در انرژی مصرفی سیستم‌های گرمایشی و سرمایشی ساختمان می‌باشد که با اعمال تنظیمات مناسب و کنترل دمای محیط، میزان اکسیژن، رطوبت و فشار می‌توان از تهویه مناسب بهره‌مند شد.
نمونه‌گیری وضعیت آب و هوای (دما، وضعیت جوّی و میزان باد) فضاهای اطراف ساختمان به عنوان ورودی و تنظیم رطوبت محیط، فشار و اکسیژن هوای ساختمان به عنوان خروجی سیستم بوده و با روشن خاموش کردن وسایلی مانند هواسازها، فن‌کوئل، اسپلیت و کولر صورت می‌گیرد.

■ ایمنی

کنترل سیستم ایمنی در ساختمان‌های هوشمند جهت محافظت از سلامتی افراد و ساختمان در مقابل خطرات احتمالی صورت می‌گیرد. این سیستم به کنترل مشخصه‌های اتفاقات غیرمترقبه از قبیل آتش‌سوزی، آب‌گرفتگی، نشت گاز و سایر موارد می‌پردازد و با آگاه‌سازی افراد ذیربط و انجام اقدامات لازم، مانع ایجاد خسارت می‌شود.
از وظایف این بخش، کنترل سیستم اعلام حریق و اطفای آن، کنترل دود و آب گرفتگی،کنترل نشت گاز، تشخیص مواد شیمیایی و نظایر آن است که در صورت وقوع حادثه با آتش‌نشانی و پلیس و مراکز مربوطه تماس برقرار نموده و هم‌زمان با انجام اقدامات لازم مانند باز کردن و بستن درهای اضطراری سبب کاهش خسارت می‌شود.

■ تردد

از دیگر وظایف سیستم هوشمند ساختمان، کنترل تردد افراد مجاز ساختمان و جلوگیری از ورود افراد غیرمجاز است. کنترل وضعیت باز و بسته بودن درها و تشخیص تردد از طریق اثر انگشت، صفحه کلید، کارت و غیره، آیفون تصویری و ذخیره تصویر مراجعه‌کنندگان و دوربین‌های مداربسته صورت می‌گیرد که شبیه‌سازی حضور در منزل یکی از این سیستم‌ها است.

■ خدمات رفاهی

اگرچه در حال حاضر، این دسته از خدمات، تجملی بوده و برای سرگرمی، آسایش و رفاه حال

CarGeek.Live

CarGeek.Live

ساکنین ارائه می‌شوند. چنین به نظر می‌رسد که در آینده‌ای نه چندان دور به عنوان مجموعه‌ای از خدمات، مورد استفاده عمومی قرار گیرد. به‌همین دلیل در حال حاضر این خدمات در تمام ساختمان‌های هوشمند دیده نمی‌شوند و اکثراً در منازل و مکان‌های شخصی ملاحظه می‌شوند.

■ انواع خدمات رفاهی

توزیع سیستم‌های رسانه‌ای مثل اینترنت، تلویزیون.
کنترل وسایل آشپزخانه مانند مایکروفر، فر، چای‌ساز وگاز
کنترل سیستم‌های صوتی و تصویری با قابلیت کنترل در هر فضایی از جمله تعویض منبع صوتی یا تصویری، تنظیم شدت صدا و تغییر در فرکانس صدا (صدای زیر و بم).
روشن‌کردن پکیج، تعیین حرارت و اطلاع‌رسانی دمای مطلوب
تنظیم شرایط کاری آبگرمکن، یخچال (دما و حتی سفارش مواد مصرفی)، ماشین لباس‌شویی و گاز

■ تأسیساتی

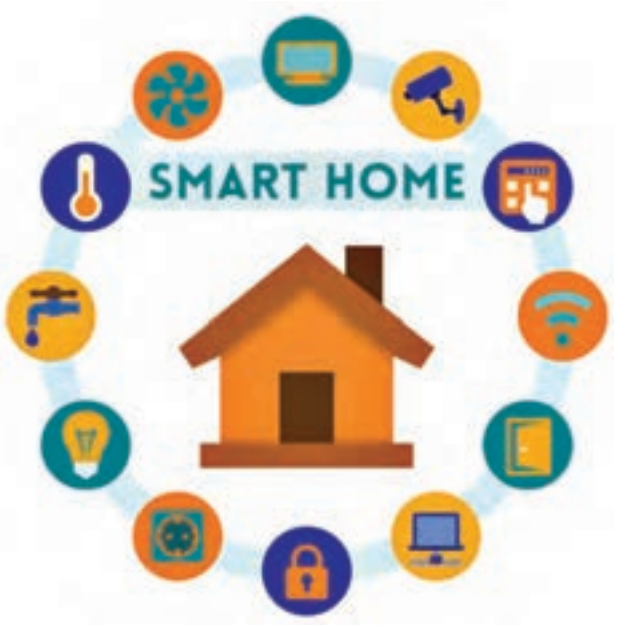

سیستم هوشمند مدیریت می‌تواند سایر تجهیزات و تأسیسات ساختمان مانند آبیاری خودکار، باز کردن و بستن درب ورودی و پارکینگ و پمپ آب را کنترل و برنامه‌ریزی کند. شکل زیر بخش‌هایی که در یک ساختمان به‌صورت هوشمند می‌تواند مدیریت شود را با نماد نشان می‌دهد.

مدیریت هوشمند در یک ساختمان

CarGeek.Live

CarGeek.Live

فهرست پودمان‌ها، کارها و مراحل کار درس «عرضه تخصصی قطعات الکتریکی و الکترونیکی»		
پودمان	کار	مراحل کار
M۰۱ قطعه شناسی	۰۱۰۱ شایستگی آزمایش قطعات الکتریکی و الکترونیکی	اندازه‌گیری مقاومت‌های ثابت
		اندازه‌گیری مقاومت‌های متغیر
		اندازه‌گیری ظرفیت خازن‌های ثابت و متغیر
		اندازه‌گیری ضریب خودالقایی
	۰۱۰۷ شایستگی پیچیدن سیم پیچ یا بوبین	تشریح ساختمان بوبین
		محاسبه یک نوع بوبین
		پیچیدن یک نوع بوبین با هسته هوا
		بوبین با هسته آهنی و فریت
M۰۲ کمیت‌های پایه الکتریکی	۰۱۰۳ شایستگی اندازه‌گیری کمیت‌های موج	تشریح ولتاژهای AC و DC
		منابع و کاربردهای ولتاژ AC و DC
		اندازه‌گیری ولتاژهای AC و DC به وسیله مولتی‌متر
		استفاده از نرم‌افزار در اندازه‌گیری کمیت‌ها
M۰۳ موج و کمیت‌های آن	۰۱۰۵ شایستگی کار با دستگاه‌های اندازه‌گیری برای تعیین کمیت‌های موج	تشریح و ترسیم انواع شکل موج
		دستگاه‌های مولد انواع موج
		کار با اسیلوسکوپ
		اندازه‌گیری مشخصات شکل موج با اسیلوسکوپ
		استفاده از نرم‌افزارهای مرتبط برای بندهای ۱ تا ۴
M۰۴ توان و ضریب توان	۰۱۰۴ شایستگی کار با دستگاه‌های اندازه‌گیری برای تعیین توان و ضریب توان	تشریح مفاهیم توان و ضریب قدرت
		اندازه‌گیری توان
		اندازه‌گیری ضریب قدرت و اصلاح آن با نرم‌افزار
M۰۵ معرفی قطعات و نقشه‌خوانی با نرم‌افزار	۰۳۰۱ شایستگی خواندن نقشه‌های الکترونیکی ساده	قطعات مجزا (discrete)
		قطعات مجتمع ساده
		تشریح بخش‌های مختلف نقشه (به صورت بلوک دیاگرام)
		خواندن علائم اختصاصی نقشه
	۰۳۰۳ شایستگی نصب نرم‌افزارهای الکترونیکی	معرفی نرم‌افزارهای مرتبط
		انتخاب نرم‌افزار مناسب
		نصب و راه‌اندازی نرم‌افزار

CarGeek.Live

CarGeek.Live

فهرست پودمان‌ها، کارها و مراحل کار درس "طراحی و ساخت مدارچاپی"(بهمن ۹۶)		
پودمان	کار	مراحل کار
M۰۶ لحیم‌کاری قطعات گسسته	۰۲۰۲ شایستگی مونتاژ و دمونتاژ قطعات مجزا (discrete)	اصول لحیم‌کاری
		ساخت سیم‌های رابط و سوکت
		دمونتاژ
		نصب یا مونتاژ (Mountage) قطعات
M۰۷ مدارهای کاربردی الکتریکی ساده	۰۲۰۷ شایستگی دریل‌کاری و سیم‌کشی	انواع سیم‌بندی و اتصال انواع سوکت‌ها
		انتخاب وسایل مناسب برای دریل‌کاری
		مدار کلیدهای یک‌پل، دوپل، پریز و لامپ‌های کم‌مصرف
		مدارهای دیمر، فتوسل، در بازکن تصویری و کولر
M۰۸ مدارهای الکترونیکی ساده	۰۱۰۲ شایستگی آزمایش قطعات نیمه‌هادی	آزمایش دیود و استخراج اطلاعات از برگه اطلاعاتی
		آزمایش دیود نوردهنده
		کاربرد دیود به عنوان یکسوساز
		رگولاتور زنری و آی‌سی‌های رگولاتور
		سایر کاربردهای دیود
		آزمایش سلول خورشیدی
	۰۱۰۶ شایستگی کار با ترانزیستور در مدارهای کاربردی	تعیین پایه‌ها و آزمایش صحت ترانزیستور
		تغذیه ترانزیستور
		انواع آرایش تقویت‌کننده‌ها
		آی سی آمپلی فایر صوت
		مدار کاربردی ترانزیستور با سنسورها
M۰۹ طراحی مدار چاپی و شبیه‌سازی	۰۳۰۴ شایستگی ترسیم نقشه مدار چاپی با دست	اصول طراحی و تهیه مدار چاپی (ساده)
		تهیه طرح مدار چاپی بادست
		روش‌های انتقال طرح مدار چاپی
	۰۳۰۶ شایستگی شبیه‌سازی و ترسیم مدار چاپی با نرم‌افزار	معرفی نرم‌افزار شبیه‌سازی
		تهیه طرح مدارچاپی با نرم‌افزار
		تبدیل نقشه فنی به مدار چاپی در نرم‌افزار به‌صورت دستی
		تبدیل نقشه فنی به مدارچاپی در نرم‌افزار به‌صورت خودکار
M۱۰ ساخت پروژه ساده	۰۲۰۹ مونتاژ یک نمونه برد ساده کاربردی الکترونیکی	۱ـ آماده‌سازی برد مدار چاپی و قطعات مورد نیاز
		۲ـ مونتاژ قطعات روی برد
		۳ـ تمیزکاری برد مونتاژ شده
		۴ـ راه‌اندازی برد

CarGeek.Live

CarGeek.Live

فهرست پودمان، واحدهای یادگیری و مراحل کار درس «ساخت پروژه (برد الکترونیکی دستگاه)» پایه یازدهم رشته الکترونیک (۱ـ۱۱)		
نام و شماره پودمان	نام و شماره واحدهای یادگیری	نام و شماره مراحل کار
M۱۱ کار با نرم‌افزار طراحی مدار چپی	واحد یادگیری ۰۳۰۷ شایستگی کار با نرم‌افزارهای پیشرفته طراحی مدار چاپی	۱ـ معرفی نرم‌افزارهای تجاری ۲ـ نصب و راه‌اندازی نرم‌افزار ۳ـ کار با نرم‌افزار ۴ـ طراحی یک نمونه مدار چاپی (تمرینی)
M۱۲ طراحی مدار چاپی با نرم‌افزار پیشرفته	واحد یادگیری ۰۴۰۳ شایستگی طراحی پروژه کاربردی با آی‌سی آنالوگ	۱ـ انتخاب پروژه آنالوگ ۲ـ عملکرد پروژه و تشریح مدار ۳ـ طراحی مدار چاپی پروژه
	واحد یادگیری ۰۴۰۵ شایستگی چاپ و آماده‌سازی طرح رو و پشت مدارچاپی، مونتاژ و راه‌اندازی مدار	۱ـ آماده‌سازی طرح رو و پشت مدار چاپی آنالوگ ۲ـ آماده‌سازی و ذخیره فایل ۳ـ انتقال و چاپ طرح، روی فیبر مدار چاپی
M۱۳ پروژه کاربردی آنالوگ	واحد یادگیری ۰۴۰۱ شایستگی مونتاژ پروژه کاربردی آنالوگ	۱ـ آماده‌سازی ابزار، مواد و تجهیزات ۲ـ اسیدکاری برد پروژه آنالوگ ۳ـ سوراخ‌کاری برد ۴ـ بررسی و انطباق قطعات با نقشه پروژه ۵ـ آزمایش صحت قطعات ۶ـ مونتاژ قطعات روی برد
	واحد یادگیری ۰۴۰۹ شایستگی راه‌اندازی و عیب‌یابی پروژه آنالوگ	۱ـ اعمال ولتاژ تغذیه به مدار ۲ـ بررسی ولتاژها و سیگنال‌های نقاط آزمایش ۳ـ عیب‌یابی پروژه ۴ـ راه‌اندازی پروژه ۵ـ قرار دادن برد پروژه داخل جعبه دستگاه
M۱۴ پروژه مخابراتی	واحد یادگیری ۰۴۰۶ شایستگی ساخت پروژه کاربردی مخابراتی	۱ـ انتخاب پروژه ۲ـ تشریح مدار پروژه ۳ـ طراحی مدار چاپی ۴ـ چاپ طرح رو و پشت فیبر ۵ـ مونتاژ و راه‌اندازی مدار
M۱۵ پروژه الکترونیک صنعتی	واحد یادگیری ۰۴۰۷ شایستگی ساخت پروژه کاربردی الکترونیک‌صنعتی	۱ـ انتخاب پروژه ۲ـ تشریح عملکرد قطعات الکترونیک صنعتی ۳ـ تشریح مدار پروژه ۴ـ طراحی مدار چاپی ۵ـ چاپ طرح رو و پشت فیبر ۶ـ مونتاژ و راه‌اندازی مدار
	واحد یادگیری ۰۲۰۵ شایستگی تنظیم گزارش‌کار و مستندسازی	۱ـ تنظیم گزارش‌کار برای هریک از فعالیت‌ها ۲ـ تکمیل جداول مربوط به ترسیم نمودارها برای هریک از فعالیت‌ها ۳ـ تهیه و تکمیل فهرست وارسی برای تعیین کیفیت محصول تولید شده ۴ـ ثبت اطلاعات در رایانه و تنظیم مستندات

CarGeek.Live

CarGeek.Live

فهرست پودمان، واحدهای یادگیری و مراحل کار درس «مونتاژ و دمونتاژ SMD و مستندسازی» پایه یازدهم رشته الکترونیک (۲ـ۱۱)		
نام و شماره پودمان	نام و شماره واحدهای یادگیری	نام و شماره مراحل کار
M۱۶ دمونتاژ قطعات SMD	واحد یادگیری ۰۲۰۱ شایستگی کار با ابزار و دستگاه‌های SMD	۱ـ شرح استانداردهای حاکم بر قطعات SMD ۲ـ خواندن مشخصات قطعات SMD ۳ـ تشریح عملکرد ابزار و دستگاه‌های استاندارد مرتبط با قطعات SMD
	واحد یادگیری ۰۲۰۸ شایستگی پیاده‌سازی قطعات SMD	۱ـ شرح چگونگی انتخاب ابزار و مواد مناسب برای پیاده‌سازی قطعات SMD ۲ـ دمونتاژ قطعات SMD از روی برد اوراقی ۳ـ تمیزکاری برد بر اساس استانداردهای تعریف شده
M۱۷ مونتاژ قطعات SMD	واحد یادگیری ۰۲۰۳ شایستگی نصب قطعات SMD	۱ـ تشریح انواع روش‌های چگونگی مونتاژ قطعات SMD ۲ـ مونتاژ قطعات SMD به‌صورت استاندارد روی برد اوراقی ۳ـ تمیزکاری برد بر اساس استانداردهای تعریف شده
M۱۸ دیجیتال و کاربرد آن	واحد یادگیری ۰۵۰۵ شایستگی کار با دروازه‌های منطقی	۱ـ تشریح عملکرد دروازه‌های منطقی پایه ۲ـ تشریح مدارهای ترکیبی ۳ـ تشریح مدارهای ترتیبی
	واحد یادگیری ۰۷۰۵ شایستگی کار با مدارهای کاربردی دیجیتالی	۱ـ بستن مدارهای کاربردی ترکیبی ۲ـ بستن مدارهای کاربردی ترتیبی ۳ـ شرح یک نمونه آی‌سی با FPGA برنامه‌ریزی شده
M۱۹ میکروکنترلرها	واحد یادگیری ۰۵۰۷ شایستگی کار با میکروکنترلر و چگونگی برنامه‌ریزی آن	۱ـ معرفی خانواده میکروکنترلرها و شرح عملکرد آنها ۲ـ سیر تکاملی خانواده میکروکنترلرها ۳ـ تشریح برنامه‌نویسی برای میکروکنترلر
	واحد یادگیری ۰۷۰۷ شایستگی کار با مدارهای کاربردی با میکروکنترلر	۱ـ انتخاب میکروکنترلر مناسب (AVR,ARM) ۲ـ برنامه‌نویسی میکروکنترلر(دو نمونه برنامه ساده) ۳ـ استفاده از پروگرامر برای برنامه‌ریزی میکروکنترلر ۴ـ استفاده از میکروکنترلر برنامه‌ریزی شده در مدار
M۲۰ مشاوره، سرویس و خدمات	واحد یادگیری ۰۷۰۸ شایستگی ارائه مشاوره، سرویس‌های مختلف و مستندسازی	۱ـ تهیه فهرست وارسی (چک لیست) برای تنظیم مستندات ۲ـ تکمیل فرم‌های مختلف ثبت اطلاعات ۳ـ ثبت اطلاعات در رایانه ـ تنظیم مستندات ۴ـ ارائه فاکتور و اخذ رضایت‌نامه از کاربر

CarGeek.Live

CarGeek.Live

فهرست پودمان‌ها، کارها و مراحل کار درس «نصب و سرویس دستگاه‌های الکترونیکی خانگی»		
M۲۱ سرویس دستگاه‌های الکترونیکی خانگی	۰۵۰۱ شایستگی بازکردن، بستن و راه‌اندازی مجدد دستگاه‌های خانگی	مطالعه دفترچه راهنما و آماده‌سازی ابزار
		آزمایش اولیه دستگاه
		تعیین محل، نوع پیچ‌ها، خارها، بازکردن، تمیزکردن و سرویس دستگاه
		سوار کردن اجزای و بستن دستگاه
		آزمایش صحت عملکرد دستگاه
M۲۲ نصب و راه‌اندازی سامانه‌های هوشمند کنترل ساختمان	۰۵۰۲ شایستگی نصب و راه‌اندازی سامانه‌های کنترل خانگی	انتخاب تجهیزات و لوازم خانگی جهت کنترل هوشمند
		تعیین روش‌های کنترل تجهیزات و لوازم خانگی
		انتخاب قطعات و اجزا مورد نیاز مطابق با روش کنترل
		نصب، راه‌اندازی، رفع عیب درصورت بروز در زمان نصب و تنظیم مستندات
		معرفی و کار با فناوری‌های پیشرفته
M۲۳ نصب و راه‌اندازی سامانه‌های هوشمند حفاظتی و ایمنی	۰۵۰۳ شایستگی نصب و راه‌اندازی سامانه‌های کنترل حفاظتی	انتخاب سامانه‌های کنترل حفاظتی و ایمنی
		تعیین حسگرهای موردنیاز و چگونگی اتصال آن به کنترلر
		انتخاب و اجرای روش مناسب
		نصب، راه‌اندازی، رفع عیب و تنظیم مستندات
		معرفی و کار با روش‌های تلفیقی کنترل و حفاظت
M۲۴ نصب و راه‌اندازی سامانه‌های مخابراتی خانگی	۰۵۰۴ شایستگی نصب و راه‌اندازی آنتن مرکزی	عملکرد و مشخصات فنی انواع آنتن‌ها و خطوط انتقال
		عملکرد اجزاء و قطعات انواع آنتن
		طراحی و نصب آنتن مرکزی
		تنظیمات و راه‌اندازی آنتن مرکزی
	۰۵۰۶ شایستگی نصب و راه‌اندازی سامانه‌های صوتی و تصویری	آموزش فرایند نصب و راه‌اندازی سینمای خانگی (از طریق نمایش فیلم و بازدید)
		آموزش فرایند نصب و راه‌اندازی تلویزیون مدرن صوتی و تصویری (از طریق نمایش فیلم و بازدید)
		نصب و راه‌اندازی تلفن‌های الکترونیکی رومیزی
عیب‌یابی و تعمیر دستگاه‌های خانگیM۲۵	۰۵۰۸ شایستگی عیب‌یابی، تعمیر و راه‌اندازی لوازم خانگی	معرفی روش‌های عیب‌یابی، تشخیص و رفع عیب
		باز کردن و تعمیر دستگاه
		بستن و راه‌اندازی دستگاه

CarGeek.Live

CarGeek.Live

فهرست پودمان‌ها، کارها و مراحل کار درس «نصب و سرویس دستگاه‌های الکترونیکی اداری و صنعتی»		
پودمان	کار	مراحل کار
M۲۶ سرویس و نگهداری دستگاه‌های پرینتر و اسکنر	۷۰۱ـ شایستگی نصب و راه‌اندازی پرینتر و اسکنر	مطالعه دفترچه راهنما و آشنایی با عملکرد و کار با دستگاه پرینتر و اسکنر
		نصب و راه‌اندازی پرینتر لیزری
		نصب و راه‌اندازی اسکنر
		اجزای تشکیل‌دهنده پرینتر و اسکنر و بررسی عملکرد آن
		سرویس و نگهداری
M۲۷ نصب، راه‌اندازی و کار با دستگاه چهارکاره (MFP) لیزری	۷۰۲ـ شایستگی نصب، راه‌اندازی و کار با دستگاه MFP لیزری	نصب و راه اندازی یک دستگاه MFP لیزری
		کار با بخش‌های کپی و فکس دستگاه
		اجزای بخش کپی دستگاه و بررسی عملکرد آن
		اجزای بخش فکس دستگاه و بررسی عملکرد آن
M۲۸ تعمیر دستگاه MFP لیزری	۷۰۳ـ شایستگی سرویس و تعمیر نرم‌افزاری و سخت‌افزاری دستگاه چهارکاره لیزری (MFP)	سرویس و نگهداری
		تشخیص و رفع ایراد نرم افزاری
		تشخیص و رفع ایراد سخت افزاری
M۲۹ نصب و راه‌اندازی شبکه رایانه‌ای	۷۰۴ـ شایستگی نصب و راه‌اندازی یک شبکه کوچک	طراحی و برآورد هزینه
		تهیه ابزار و قطعات
		نصب و راه‌اندازی
		تنظیمات و رفع عیب
M۳۰ راه‌اندازی و تعمیر سامانه‌های هوشمند تلفیقی (نیمه‌تجویزی) الگوی انتخابی: تعمیرات نرم‌افزاری و سخت‌افزاری لپ‌تاپ	۷۰۶ـ شایستگی تعمیرات نرم‌افزاری و سخت‌افزاری لپ تاپ	نصب ویندوز و درایورهای لپ‌تاپ
		باز کردن و تعمیر لپ‌تاپ
		بستن و راه‌اندازی لپ‌تاپ
		بازکردن و بستن تبلت

*پودمان‌های نیمه تجویزی پیشنهادی (با توجه به نیاز و شرایط اقلیمی می‌تواند جایگزین پودمان ۵ شود):

۱ راه‌اندازی و تعمیر لپ‌تاپ و تبلت
۲ راه‌اندازی و تعمیر سامانه‌های الکترونیکی پله برقی (یا آسانسور)
۳ راه‌اندازی و تعمیر سامانه‌های الکترونیکی درب‌های کشویی
۴ راه‌اندازی و تعمیر سامانه‌های الکترونیکی درب پارکینگ
۵ راه‌اندازی و تعمیر ربات (صنعتی)
۶ راه‌اندازی و تعمیر سامانه‌های تابلو روان
۷ راه‌اندازی و تعمیر سامانه‌های صوتی و تصویری خودرو
۸ راه‌اندازی و تعمیر سامانه‌های حفاظتی خودرو
۹ فیبر نوری

CarGeek.Live

CarGeek.Live

فهرست پودمان‌ها، کارها و مراحل کار درس «دانش فنی پایه»		
پودمان	کار	مراحل کار
M۳۱ ـ کلیات، کمیت‌ها و مفاهیم الکتریکی	کسب شایستگی در به‌کارگیری تجارب حاصل از پیشرفت علم الکترونیک و شناخت مشاغل مرتبط با آن	تشریح تاریخچه مختصری درباره رشته الکترونیک، ذکر نام دانشمندان رشته الکترونیک و معرفی اختراعات و فعالیت‌های علمی آنها
		بیان ضرورت آموزش رشته الکترونیک و توصیف مشاغل و وظایف شاغلین در رشته الکترونیک و ضرورت آموزش آن رشته
		شیوه‌های حفاظت از محیط‌زیست در معرفی شایستگی‌های غیرفنی مرتبط با رشته الکترونیک
		معرفی مشاغل قابل احراز برای هنرآموزان رشته الکترونیک
	کسب شایستگی در به‌کارگیری کمیت‌ها، مفاهیم و قوانین الکتریسیته	تشخیص و تفکیک استانداردها و یکاهای بین‌المللی و تبدیل یکاها (واحدها) به یکدیگر
		تشریح قوانین حاکم بر مدارهای الکتریکی
		انجام محاسبات در مدارهای الکتریکی ساده و اجرای نرم‌افزاری آن
M۳۲ ـ مدارهای الکتریکی DC	کسب شایستگی در حل مدارهای مقاومتی و قوانین حاکم بر آن	حل مدارهای مقاومتی سری ـ موازی و ترکیبی و اجرای نرم‌افزاری
		تشریح تعاریف و اصطلاحات مربوط به مدارهای الکتریکی
		حل مدارهای الکتریکی مقاومتی با استفاده از قوانین کیرشهف و اجرای نرم‌افزاری
	کسب شایستگی در تحلیل رفتار پیل، باتری، سلف و خازن	تشریح پیل و باتری و تفاوت آنها با هم و تشخیص چگونگی اتصال پیل‌ها و محاسبه مقاومت داخلی آنها و اجرای نرم‌افزاری
		تشریح تعاریف و مفاهیم مغناطیس
		تشریح کاربردهای مغناطیس
		تحلیل عملکرد سلف و خازن در جریان مستقیم و اجرای محاسبات و نرم‌افزاری
		تشریح ویژگی‌ها و قوانین سری و موازی در مدارهای DC خازنی

CarGeek.Live

CarGeek.Live

M۳۳ ـ مدارهای الکتریکی AC	کسب شایستگی در تحلیل رفتار سلف در جریان متناوب	تحلیل مقاومت و سلف در جریان متناوب و تشریح مقاومت القایی
		اتصال سلف به‌صورت سری و موازی و اجرای نرم‌افزاری
		تشریح القای متقابل
	کسب شایستگی در تحلیل رفتار خازن در جریان متناوب	تحلیل خازن در جریان متناوب
		اتصال خازن به‌صورت سری و موازی و اجرای نرم‌افزاری
		چگونگی محاسبه مقاومت خازنی معادل
M۳۴ ـ کار و توان الکتریکی	کسب شایستگی در محاسبات مربوط به انرژی و توان در مدارهای الکتریکی	تشریح و محاسبه کار الکتریکی با استفاده از کمیّت‌های مربوطه
		تشریح و محاسبه توان الکتریکی با استفاده از معادلات توان
		محاسبه ضریب بهره (راندمان الکتریکی) و برق مصرفی
	کسب شایستگی در شناخت و کاربرد انواع انرژی‌های نو و جایگزینی آنها با انرژی‌های متداول	معرفی و توصیف انرژی‌های نو
		تشریح انرژی خورشیدی و کاربرد پانل‌های آن
		تشریح انرژی‌های باد، زمین‌گرمایی، زیست توده و آبی
M۳۵ ـ الکترونیک و کاربرد آن	کسب شایستگی در شناخت رفتار و عملکرد دیود در مدارهای الکترونیکی	تشریح عملکرد نیمه‌هادی‌ها، بررسی ساختار اتمی آنها و استفاده از برگه اطلاعات
		تحلیل منحنی مشخصه ولت‌آمپر دیود در بایاس مستقیم و معکوس
		تحلیل مدارهای کاربردی دیودی و تشخیص چگونگی نام‌گذاری دیودها
	کسب شایستگی در شناخت رفتار و عملکرد ترانزیستور در مدارهای الکترونیکی	تشریح ساختمان ترانزیستور و بررسی عملکرد آن با استفاده از برگه اطلاعات
		تحلیل ترانزیستور درحالت قطع، اشباع و فعال
		تشریح انواع کاربرد ترانزیستور، شناسایی دو نمونه آسی آمپلی‌فایر و تشخیص چگونگی نام‌گذاری ترانزیستورها

CarGeek.Live

CarGeek.Live

فهرست پودمان‌ها، کارها و مراحل کار درس «دانش فنی تخصصی»		
پودمان	کار	مراحل کار
کسب اطلاعات فنی M۳۶	کسب شایستگی در ترجمه متون ساده فنی و راهنمای کاربر دستگاه‌های الکترونیکی	تشریح قوانین حاکم بر ترجمه متون فنی انگلیسی
		استخراج واژگان و ترجمه یک نمونه متن الکتریکی ساده
		ترجمه قسمتی از راهنمای کاربرد یک نمونه دستگاه الکترونیکی خانگی یا اداری
		ارزشیابی، رفع اشکال و اصلاح ترجمه‌های هنرجویان
	کسب شایستگی در استخراج و ترجمه قسمت‌هایی از برگه‌های اطلاعات قطعات الکترونیکی	ترجمه قسمتی از برگه اطلاعات قطعات الکترونیکی
		ترجمه قسمتی از برگه اطلاعات یک کنترلر سامانه‌های خانگی (مانند روشنایی)
		ترجمه قسمتی از برگه اطلاعات یک کنترلر سامانه‌های حفاظتی و ایمنی
		ارزشیابی و رفع اشکال و اصلاح ترجمه‌های هنرجویان
برنامه‌نویسی میکروکنترلر M۳۷	کسب شایستگی در طراحی الگوریتم (فلوچارت) مدار پروژه ساده الکترونیکی	طراحی الگوریتم برنامه (فلوچارت) و علائم استاندارد طراحی
		انواع داده، متغیر و عملگرها در زبان C
		ساختار کلی برنامه‌نویسی به زبان C
		نوشتن چند برنامه ساده با دستورهای حلقه، شرطی و حلقه شرطی در زبان C
	کسب شایستگی دربرنامه‌نویسی به زبان C (یا هر زبان به روز دیگر) و تحلیل برنامه‌های آماده پروژه‌های الکترونیکی	تشریح برنامه به زبان C برای مدار الکترونیکی با چند LED
		تحلیل برنامه نوشته شده برای شمارنده صعودی و نزولی با کلید
		تحلیل برنامه نوشته شده برای قفل رمز
		تشریح برنامه به زبان C برای سامانه‌های کنترلی نور، دما و سامانه‌های دیگر
تحلیل مدارهای دیجیتال M۳۸	کسب شایستگی در به کارگیری قوانین جبر بول و نقشه کارنو (به‌صورت محاسباتی و نرم‌افزاری)	یادآوری گیت های منطقی و شرح قوانین جبر بول
		ساده‌سازی توابع منطقی با دو و سه متغیر با استفاده از قوانین جبر بول
		شرح نقشه کارنو و ساده‌سازی توابع منطقی با دو متغیر و بررسی صحت توابع ساده شده با دو و سه متغیر با نرم‌افزار
		شرح نقشه کارنو و ساده سازی توابع منطقی با سه متغیر و بررسی صحت توابع ساده شده با چهار متغیر با نرم‌افزار
	کسب شایستگی در طراحی مدارهای دیجیتالی و اجرای توابع آن	شرح طراحی مدارترکیبی با دیکدر و مالتی‌پلکسر، اجرای تابع با دیکدر و مالتی پلکسر و بررسی صحت آن با نرم‌افزار
		شرح عملکرد انواع حافظه و شمارنده‌ها و اجرای آن با نرم‌افزار
		تشریح مدار مبدل دیجیتال به آنالوگ و آنالوگ به دیجیتال
		اجرای مدار مبدل دیجیتال به آنالوگ و آنالوگ به دیجیتال با نرم‌افزار

CarGeek.Live

CarGeek.Live

محاسبه مقادیر DC در مدارهای الکترونیکی M۳۹	کسب شایستگی در به کارگیری قوانین کیرشهف در تحلیل و محاسبات مدارهای الکترونیکی	تشریح روش‌های حل مدارهای مقاومتی یک حلقه‌ای و دوحلقه‌ای و حل مدار یک حلقه‌ای با یک و چند دیود و اجرای آن با نرم‌افزار
		شرح اجزای مدار ترانزیستوری یک طبقه و دو طبقه
		حل مدار ترانزیستوری یک طبقه و دو طبقه و اجرای آن با نرم‌افزار
		رفع اشکال و ارزشیابی
	کسب شایستگی در به کارگیری قوانین تونن و نورتن و تبدیلات مربوطه و تطابق در مدارهای الکترونیکی ساده	تشریح مدار معادل تونن و نورتن
		حل تمرین مدار معادل تونن، نورتن، ارزشیابی و اجرای آن با نرم‌افزار
		تبدیل تونن به نورتن و برعکس و اجرای آن با نرم‌افزار
		تطابق در مدارهای تقویت‌کننده و حل مسئله‌های مرتبط و اجرای نرم‌افزاری
محاسبه مقادیر AC در مدارهای الکترونیکی M۴۰	کسب شایستگی در تحلیل انواع فیلترها، نوسان‌سازها و اجرای محاسبات ساده مدارهای تک‌فاز و سه‌فاز	تشریح مدار RC و RL و کاربرد آنها به‌عنوان فیلتر و اجرای نرم‌افزاری
		تشریح مدار RLC سری به‌عنوان فیلتر عبور باند و RLC موازی به عنوان فیلتر حذف باند و انجام محاسبات مربوطه و اجرای نرم‌افزاری
		تشریح مدار تک‌فاز، سه‌فاز و محاسبه کمیت‌های آن
		تشریح جریان‌ها و ولتاژها در مدار سه‌فاز مثلث و ستاره سه‌فاز با بار متعادل مقاومتی و اجرای نرم‌افزاری
	کسب شایستگی در تحلیل مدار معادل AC تقویت‌کننده‌های یک‌طبقه و دو طبقه	ترسیم مدار معادل DC و AC تقویت‌کننده CE و اجرای نرم‌افزاری
		محاسبه کمیت‌های تقویت‌کننده CE یک طبقه و دو طبقه در AC و اجرای نرم‌افزاری
		اصول نوسان‌سازی و تحلیل مدار نوسان‌ساز RC انتقال فاز ، RC پل وین و محاسبه فرکانس نوسان‌ساز و اجرای نرم‌افزاری
		تحلیل مدار نوسان‌ساز LC (هارتلی)، LC (کولپیتس)، کریستالی و محاسبه فرکانس نوسان‌ساز LC و اجرای نرم‌افزاری

CarGeek.Live

CarGeek.Live

معیارهای ارزشیابی

ارزشیابی براساس معیارهایی صورت می‌گیرد که این معیارها تعیین‌کننده میزان شایستگی شما در انجام کار است. شایستگی‌های پایه، فنی و غیرفنی(NT= Non Technical) شامل مواردی مانند ایمنی، بهداشت، توجهات زیست‌محیطی و نگرش است که باید در هنگام اجرای کار مورد توجه قرار گیرد. در جداول زیر معیارهای مختلف را مشاهده می‌کنید که در ارزشیابی مورد توجه قرار می‌گیرد.

جدول‌های شاخص‌های ارزشیابی، ایمنی، بهداشت و شایستگی‌های غیرفنی (NT) و فنی

شاخص‌های امتیازدهی ایمنی، بهداشت و شایستگی‌های غیرفنی (NT)			
ردیف	معیارهای ارزشیابی	امتیاز	امتیاز کسب‌شده
۱	بهداشت فردی شامل لباس کار تمیز و داشتن اتیکت نام	۲۰	
۲	مراقبت انگشتان دست هنگام روکش‌برداری (استفاده از دستکش)	۲۰	
۳	مسئولیت‌پذیری در حفظ و مراقبت از میکرومتر و سایر لوازم	۱۵	
۴	کار ایمن با میکرومتر با توجه به راهنمای کاربرد	۱۵	
۵	مشارکت فعال در گروه جهت اجرای مراحل اندازه‌گیری	۱۵	
۶	توجه به بازیافت مواد دورریز مانند سیم مسی	۱۵	

نمون‌برگ ارزشیابی شایستگی‌های فنی			
ردیف	شاخص‌های امتیازدهی	امتیاز	امتیاز کسب‌شده
۱	استفاده از دفترچه راهنمای دستگاه	۱۰	
۲	تشریح عملکرد	۱۰	
۳	اجرای صحیح فرایند کار (مشاهده)	۱۵	
۴	روکش‌برداری صحیح (مشاهده)	۱۵	
۵	اندازه‌گیری صحیح قطر سیم‌ها (مشاهده)	۲۰	
۶	مقایسه مقادیر اندازه‌گیری شده با جدول	۱۵	
۷	تنظیم گزارش کار (مشاهده)	۱۵	
۸	جمع امتیازها	۱۰۰	
۹	ایمنی و بهداشتی و NT	۱۰۰	

CarGeek.Live

CarGeek.Live

نمون‌برگ ارزشیابی شایستگی‌های فنی

ردیف	شاخص‌ها	امتیاز پیشنهادی	امتیاز
۱	داشتن نقشه کار	۲۰	
۲	اجرای صحیح فرایند کار (مشاهده)	۲۰	
۳	ابعاد صحیح (مشاهده محصول)	۲۰	
۴	تمیزی کار (مشاهده محصول)	۱۵	
۵	استحکام (مشاهده محصول)	۲۵	
۶	جمع امتیازها	۱۰۰	
۷	ایمنی و بهداشت و NT	۱۰۰	

ارزشیابی نهایی

ارزشیابی مشابه موارد گذشته بر اساس استاندارد عملکرد کار انجام می‌شود. این نمون‌برگ‌های ارزشیابی را بررسی کنید و بر اساس موارد خواسته‌شده خود را آماده کنید.

CarGeek.Live

CarGeek.Live

نمونه‌ای از ریز نمرات دروس شایستگی‌های فنی و غیرفنی پایه یازدهم ـ رشته:

نوع درس	کد و نام درس	شماره	نام پودمان	مستمر	شایستگی	نمره کل پودمان	نتیجه
شایستگی فنی	.....- کارگاه ۱۱-۱	۱					
		۲					
		۳					
		۴					
		۵					
شایستگی فنی	.....- کارگاه ۱۱-۲	۱					
		۲					
		۳					
		۴					
		۵					
شایستگی غیرفنی	۸۸۲۲۰- کارگاه نوآوری و کارآفرینی	۱	حل خلاقانه مسائل				
		۲	نوآوری و تجاری‌سازی محصول				
		۳	طراحی کسب و کار				
		۴	بازاریابی و فروش				
		۵	ایجاد کسب و کار نوآورانه				
شایستگی غیرفنی	۸۸۲۳۰- مدیریت‌تولید	۱	تولید و مدیریت تولید				
		۲	مدیریت منابع				
		۳	توسعه محصول جدید				
		۴	مدیریت کیفیت				
		۵	مدیریت پروژه				
شایستگی غیرفنی	۸۸۲۴۰- کاربرد فناوری‌های نوین	۱	سواد فناورانه				
		۲	فناوری ارتباطات و اطلاعات				
		۳	به‌کارگیری چرخه ایده تا محصول				
		۴	کاربرد انرژی‌های نو				
		۵	فناوری‌های همگرا- به‌کارگیری مواد نوترکیب				

CarGeek.Live

CarGeek.Live

کارنامه دروس شایستگی‌های فنی و غیرفنی پایه یازدهم
ـ شاخه فنی و حرفه‌ای رشته:

کد درس	نام درس (شایستگی فنی و غیر فنی)	واحد / ساعت	نمره نهایی
.....	کارگاه ۱۱-۱	۸	
.....	کارگاه ۱۱-۲	۸	
۸۸۲۲۰	کارگاه نوآوری و کارآفرینی	۳	
۸۸۲۳۰ ۸۸۲۴۰	مدیریت تولید کاربرد فناوری‌های نوین	۲	

پودمان					نمره سالانه	نتیجه	ملاحظه
۱	۲	۳	۴	۵			

CarGeek.Live

جدول مواد درسی و ساعات تدریس هفتگی دوره دوم متوسطه ـ شاخه فنی و حرفه‌ای

رشته تحصیلی: الکترونیک		کد رشته تحصیلی: ۰۷۱۴۱۰		گروه تحصیلی: برق و رایانه		کد گروه:۱	زمینه: صنعت
ردیف	دامنه محتوایی	پایه ۱۰		پایه ۱۱		پایه ۱۲	
		نام درس	ساعت	نام درس	ساعت	نام درس	ساعت
۱	تربیت دینی و اخلاقی	تعلیمات دینی (دین، قرآن و اخلاق)۱	۲	تعلیمات دینی (دینی، قرآن و اخلاق)۲	۲	تعلیمات دینی (دینی، قرآن و اخلاق) ۳	۲
		عربی، زبان قرآن ۱	۱	عربی، زبان قرآن ۲	۱	عربی، زبان قرآن ۳	۱
۲	زبان و ادبیات فارسی	فارسی ۱	۲	فارسی۲	۲	فارسی ۳	۲
۳	زبان‌های خارجی	زبان خارجی ۱	۲	زبان خارجی ۲	۲	...	...
۴	خوشه دروس: مطالعات اجتماعی	جغرافیای عمومی و استان‌شناسی	۲	علوم اجتماعی	۲	تاریخ معاصر	۲
۵	خوشه دروس: انسان و سلامت	تربیت بدنی۱	۲	تربیت بدنی ۲	۲	تربیت بدنی ۳	۲
		...	...	انسان و محیط‌زیست	۲	سلامت و بهداشت	۲
				...	...	آمادگی دفاعی	۳
۶	خوشه دروس:انسان و مهارت‌های زندگی	...	...	درس انتخابی (۱ـ هنر ۲ـ تفکر و سواد رسانه‌ای)	۲	مدیریت خانواده و سبک زندگی	۲
۷	خوشه دروس: شایستگی‌های غیر فنی	الزامات محیط کار	۲	کارگاه نوآوری و کارآفرینی	۳	اخلاق حرفه‌ای	۲
		...	...	درس انتخابی (۱ـ کاربرد فناوری‌های نوین ۲ـ مدیریت تولید)	۲	...	...
۸	خوشه دروس: شایستگی‌های پایه فنی (ریاضی، فیزیک، شیمی، زیست‌شناسی)	ریاضی۱	۲	ریاضی ۲	۲	ریاضی ۳	۲
		فیزیک	۲	شیمی	۲	...	...
۹	خوشه دروس: شایستگی‌های فنی	عرضه تخصصی قطعات الکتریکی و الکترونیکی	۸	ساخت پروژه (برد الکترونیکی دستگاه)	۸	نصب و سرویس دستگاه‌های الکترونکی خانگی	۸
		طراحی و ساخت مدار چاپی	۸	مونتاژ و دمونتاژ قطعات اس ام دی و مستندسازی	۸	نصب و سرویس‌دستگاه‌های الکترونیکی اداری و صنعتی	۸
		دانش فنی پایه	۳	...	...	دانش فنی تخصصی	۴
		نقشه کشی فنی رایانه‌ای	۴	...	...	کارآموزی	تجمیعی*
جمع			۴۰	جمع	۴۰	جمع	۴۰
۱۰	برنامه ویژه مدرسه	زمینه سازی برای اجرای بند ۵ـ۵ سند تحول بنیادین و بند ۲ـ۱۳ برنامه درسی ملی مشتمل بر عناوینی مانند: پژوهش و ارائه خلاقانه (سمینار)، یادگیری پروژه محور و آموزش مهارت تأمین معاش حلال (سالانه ۵۰ تا ۱۰۰ ساعت)					

۱ دروس ۸ ساعته خوشه شایستگی‌های فنی پایه‌های دهم و یازدهم صرفاً تا پایان سال تحصیلی ۹۷ـ۹۶ با رعایت ترتیب به صورت متوالی در طول سال اجرا می‌شود.

۲ مدت زمان آموزش نیم سال دوم به ازای نیم سال اول جهت کسب شایستگی اختصاص می‌یابد.

کارآموزی متناسب با رشته ۲۴۰ـ۱۲۰ ساعت اجرا می‌شود.

CarGeek.Live
CarGeek.Live

CarGeek.Live

منابع و مأخذ

۱ برنامه درسی رشته الکترونیک ـ شورای برنامه‌ریزی الکترونیک ـ دفتر تألیف کتاب‌های درسی فنی و حرفه‌ای و کاردانش ۱۳۹۳.

۲ راهنمای برنامه درسی رشته الکترونیک ـ شورای برنامه‌ریزی الکترونیک ـ دفتر تألیف کتاب‌های درسی فنی و حرفه‌ای و کاردانش ۱۳۹۳.

۳ اصول الکترونیک، گروب، ترجمه، احمد ریاضی، سیدمحمود صموتی، محمود همتایی، دانشکده شهید شمسی‌پور.

۴ فلویدتوماس، اصول و مبانی مدارهای الکتریکی، مترجم مهرداد عابدی، انتشارات جهاد دانشگاهی، دانشگاه امیرکبیر.

۵ اندرسن چارلز، دوره جامع برق و الکترونیک، مترجم محمدرضا محمدی‌فر، انتشارات سپهر

۶ اصول مقدماتی الکتریسیته، مؤلف غلامعلی‌سرابی.

۷ مبانی برق کد۳۵۸/۱۸ مؤلفان فریدون قیطرانی، عین‌اله احمدی ـ حسین مظفری ـ محمود همتایی ـ مسعود تجلی‌پور، انتشارات شرکت چاپ و نشر کتاب‌های درسی ایران، ۱۳۹۴.

۸ مبانی الکتریسیته، کد۶۰۴/۷ مؤلف شهرام خدادادی، انتشارات شرکت چاپ و نشر کتاب‌های درسی ایران، ۱۳۹۴.

۹ الکترونیک عمومی، مؤلفان ابوالقاسم جاریانی، فتح‌اله نظریان، محمود همتایی ـ سیدمحمود صموتی ـ شهرام نصیری‌سوادکوهی ۱۳۹۴.

۱۰ آزمایشگاه مجازی کد ۳۵۸/۳، مؤلفان مهین ظریفیان‌جولایی ـ سیدمحمود صموتی ـ محمودشبانی ـ سیدعلی صموتی، شرکت چاپ و نشر کتاب‌های درسی ایران، ۱۳۹۴.

۱۱ الکترونیک پایه، کد۶۰۹/۱۷، مؤلفان فتح اله‌نظریان ـ سید محمود صموتی ـ شهرام نصیری سوادکوهی ـ فرشته داودی لعل‌آبادی ـ سهیلا ذوالفقاری، شرکت چاپ و نشرکتاب‌های درسی ایران، ۱۳۹۴.

۱۲ الکترونیک عمومی، کد۴۹۰/۵، مؤلفان سید محمود صموتی ـ شهرام نصیری سوادکوهی ـ یداله رضازاده ـ غلامحسین نصری ـ فتح‌اله نظریان، شرکت چاپ و نشر کتاب‌های درسی ایران، ۱۳۹۴.

۱۳ شبکه‌های رایانه‌ای ۴۵۱/۴ ـ آرشین خوش‌رو،... ـ دفتر تألیف کتاب‌های درسی فنی و حرفه‌ای و کاردانش، ۱۳۹۱.

CarGeek.Live

CarGeek.Live

۱۴ Advance CCTV and what it means to your operation - Kelvin Loresch and Aoc - Movoe - URS Electronic - 2011
۱۵ CCTV 3rd Edition, vlado, Elsevier, 2014
۱۶ Home Automation wiring -James Gerhart - MCGraw - Hill, 2014
۱۷ Printer Troubleshooting Pocket reference- by Stephen Bigelow - 1st Edition - 2009 - McGraw Hill
۱۸ Troubleshooting and Repairing Computer Printers - by Stephen Bigelow -2nd Edition 1996 - McGraw Hill
۱۹ Modern Laser Printer: Introduction and Troubleshooting - by Manohar Lotia - 2002 - Publisher: BPB
۲۰ Printer Introduction, Servicing & Troubleshooting - by Manohar Lotia - Publisher: BPB Publications - 2007
۲۱ Troubleshooting and Repairing Major Appliances - by Eric Kleinert
۲۲ Computer Networks: Principles, Technologies and Protocols for Network Design 1st Edition - by Natalia Olifer, Victor Olifer - Publisher: Wiley; 1 edition - 2005
۲۳ Simulation in Computer Network Design and Modeling: Use and Analysis - Al-Bahadili, HusseinI publisher GI Global;- 1 edition -2012
۲۴ Practical computer network analysis and design - by James D. McCabe -Morgan Kaufmann Publishers -1998.
۲۵ A Practical Introduction to Computer Networking and Cybersecurity 2nd Edition By Bongsik Shin - Publisher: Montezuma 2nd edition - 2014
۲۶ Troubleshooting a Scanner - byer guide
۲۷ Scanner. Service Manual - different brands
۲۸ سایت‌های اینترنتی برگه‌های اطلاعات (Data sheet)، کتاب اطلاعات (Data book) و دستینه(Hand book)

CarGeek.Live